تم تحميل هذا الملف من موقع المناهج الكويتية

almanahj.com/kw

موقع المناهج الكويتية

الملف وسائل ومراجعات وأوراق عمل على الوحدة الحادية عشر

روابط مواقع التواصل الاجتماعي بحسب الصف الثاني

روابط مواد الصف الثاني على تلغرام

التربية الاسلامية	اللغة العربية	اللغة الانجليزية	الرياضيات

المزيد من الملفات بحسب الصف الثاني والمادة رياضيات في الفصل الأول

1	التقريب الى اقرب عشرة في مادة الرياضيات
2	التقريب الى اقرب عشرة في مادة الرياضيات4
3	ورقة عمل في مادة الرياضيات
4	ورقة عمل المكعبات 1في مادة الرياضقات
5	ورقة عمل مقارنة في مادة الرياضيات

وزارة التربية
الإدارة العامة لمنطقة الأحمدي التعليمية
مدرسة هدية الابتدائية بنين

• وسائل الوحدة (١١).

للصف الثاني

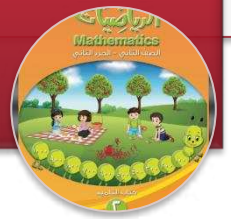

إعداد
• المعلمة : نورة المطيري .

إشراف
• رئيسة القسم : شيمه المطيري

موقع المناهج الكويتية
almanahj.com/kw

موقع
المناهج الكويتية
almanahj.com/kw

• ساعة كاملة - (ربع / نصف) ساعة

بند (١١-١)

اكتب الوقت الذي تدل عليه الساعة

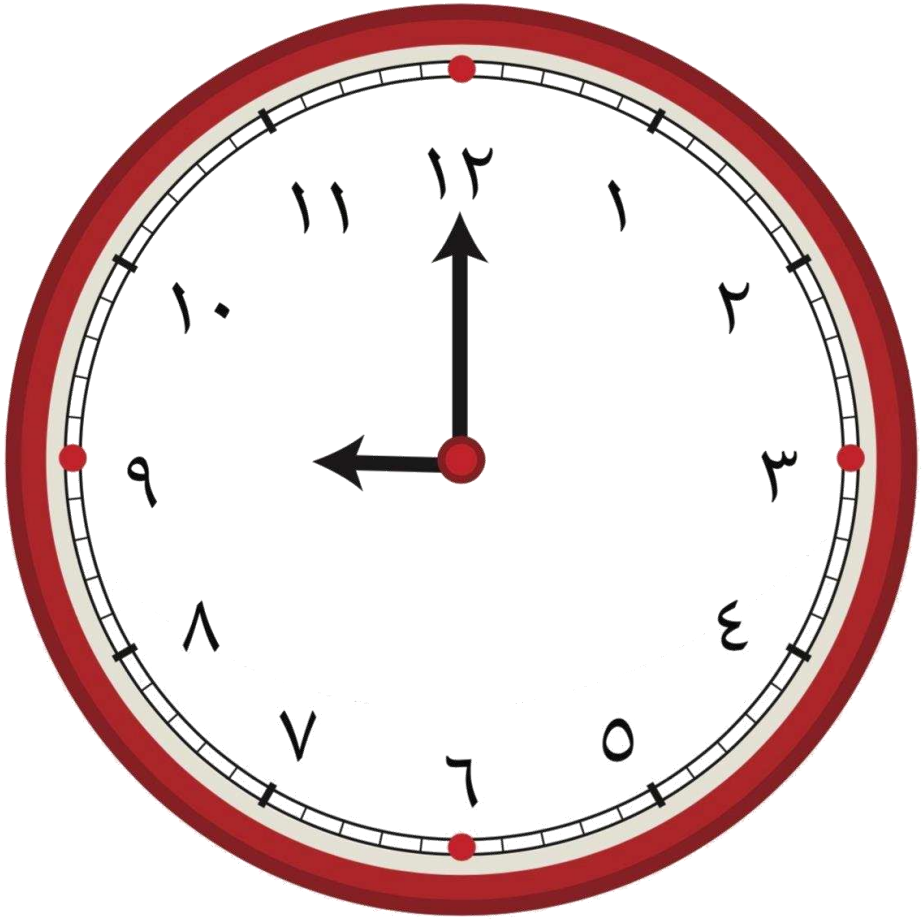

موقع
المناهج الكويتية
almanahj.com/kw

الساعة _____

اكتب الوقت الذي تدل عليه الساعة

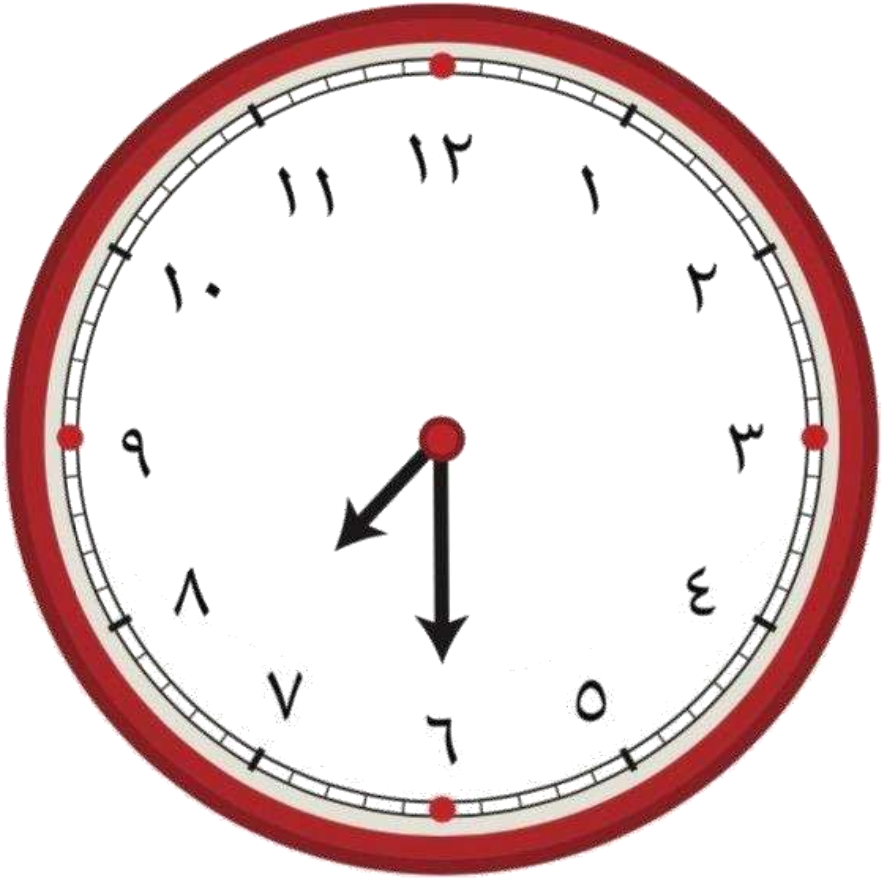

موقع
المناهج الكويتية
almanahj.com/kw

الساعة ___ و النصف

اكتب الوقت الذي تدل عليه الساعة

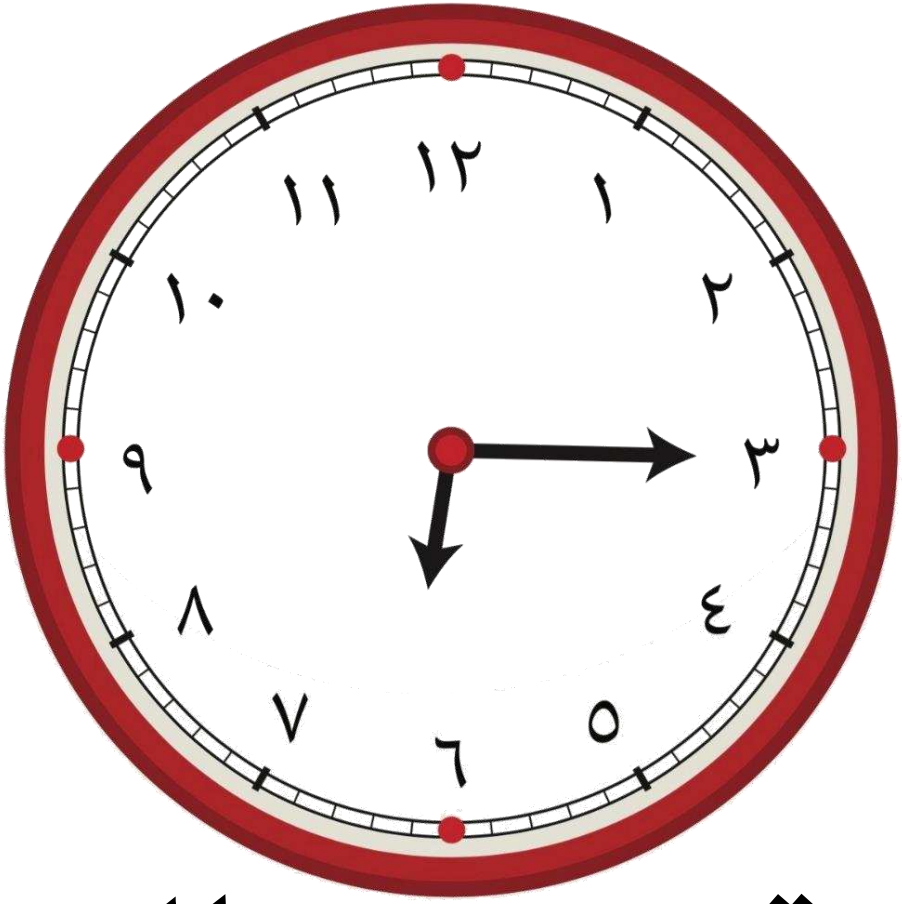

موقع
المناهج الكويتية
almanahj.com/kw

الساعة ـــــ و الربع

حوط الإجابة الصحيحة

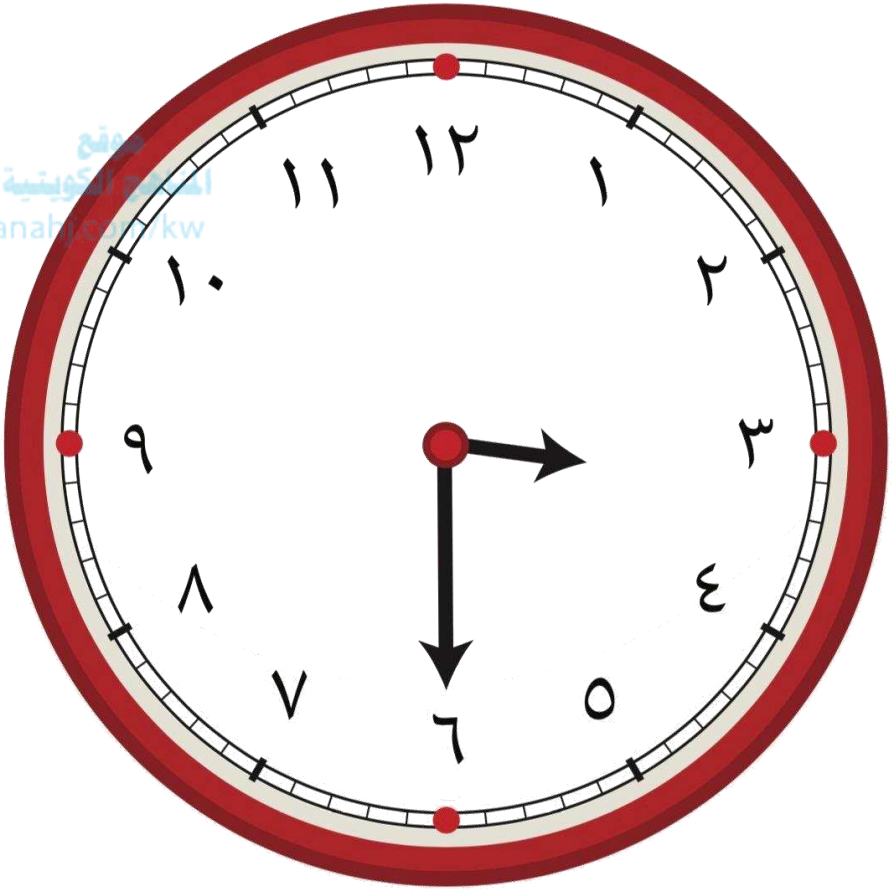

تشير الساعة إلى الثالثة و _____ .

موقع المناهج الكويتية
almanahj.com/kw

النصف

الربع

حوط الإجابة الصحيحة

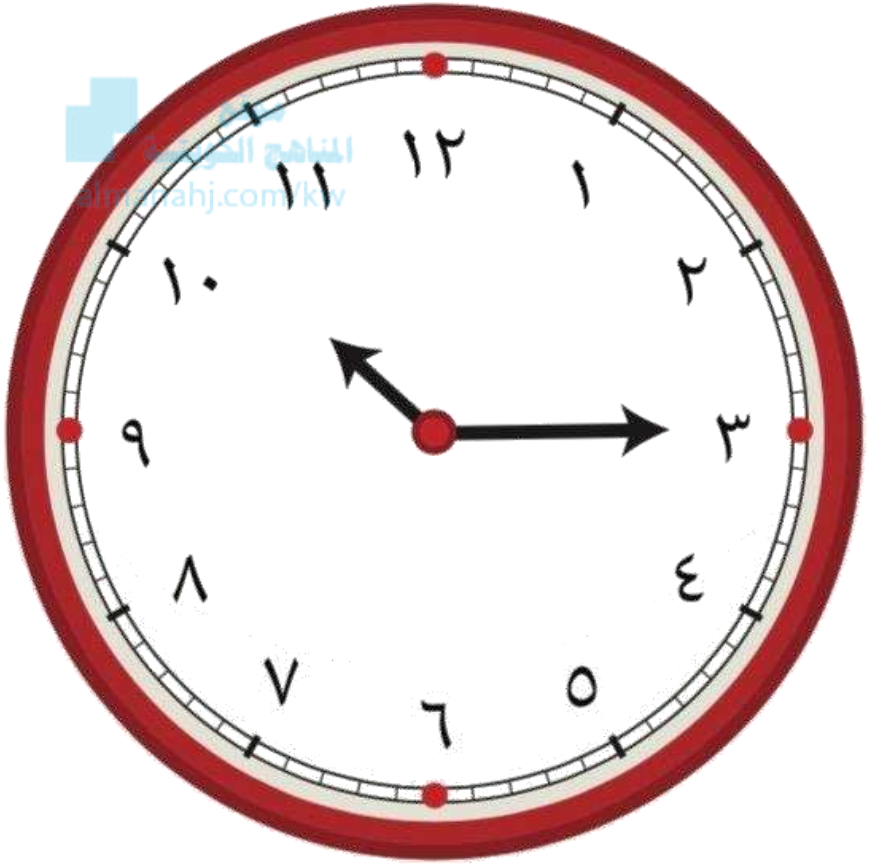

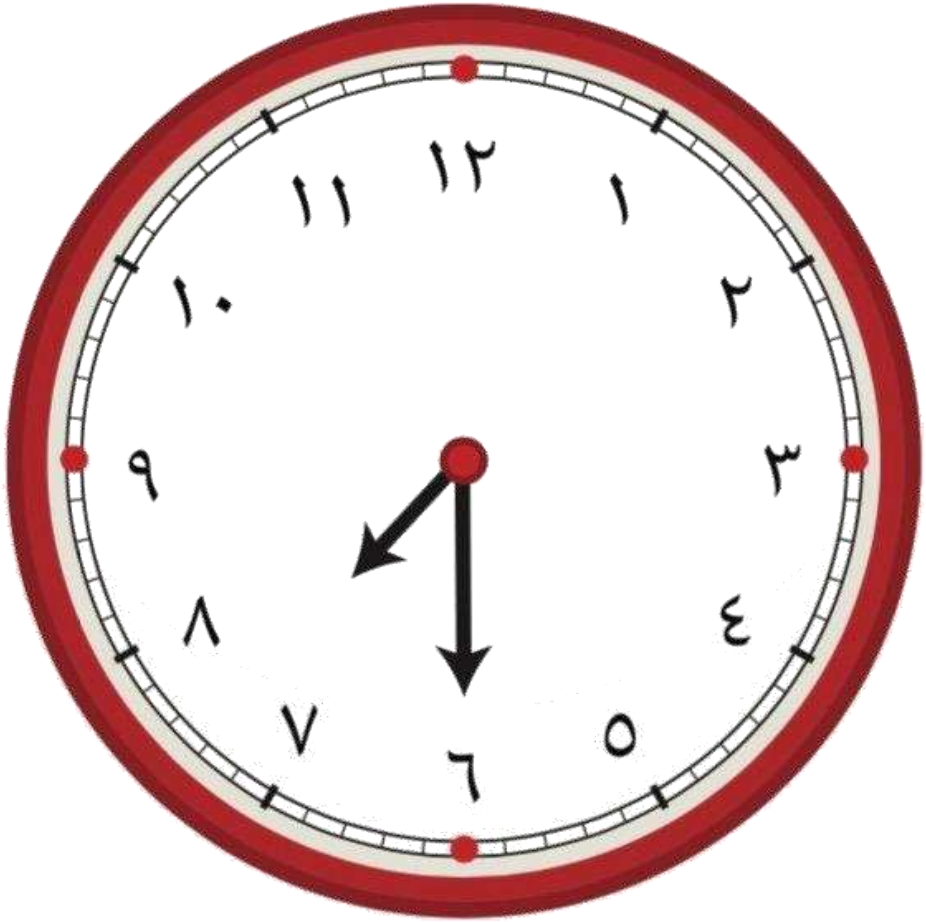

الساعة الآن العاشرة و الربع .

صل نموذج الساعة بالوقت المناسب لها

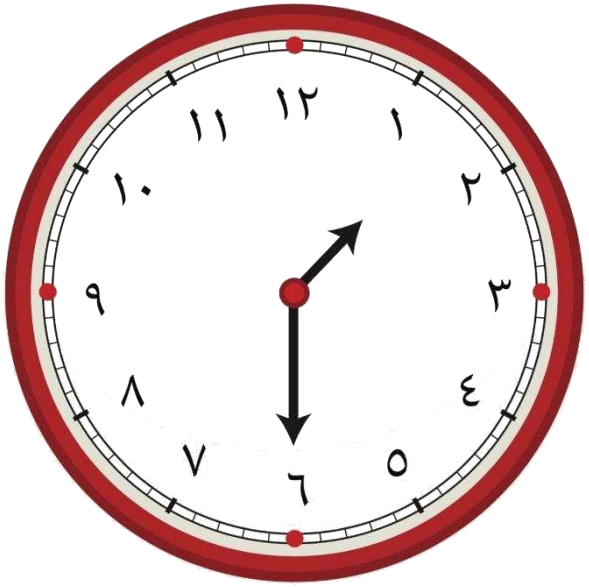

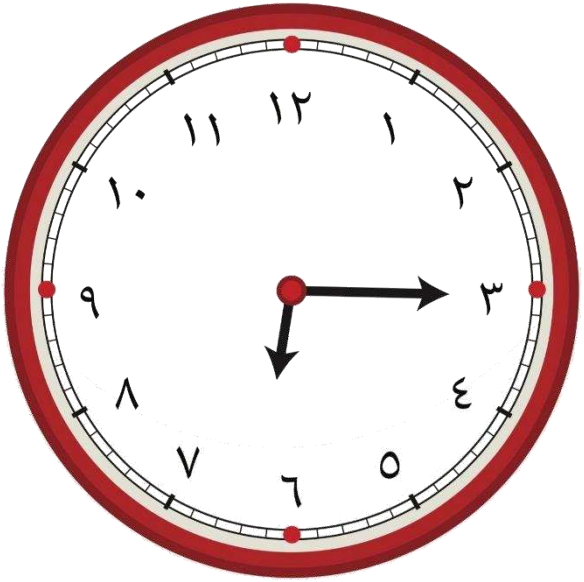

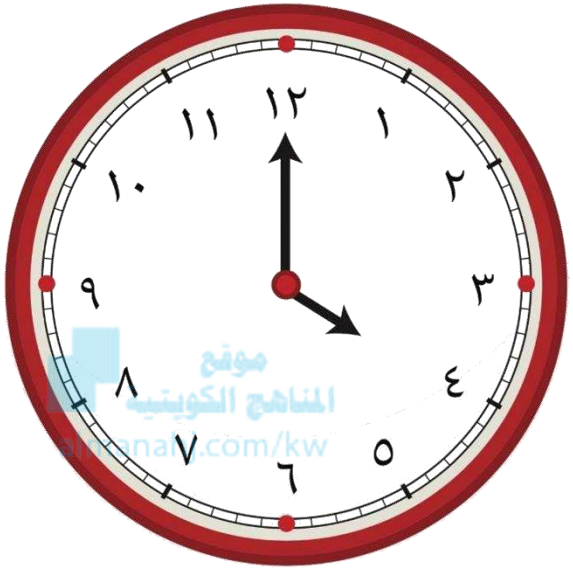

موقع المناهج الكويتية almanahj.com/kw

الساعة السادسة والربع

الرابعة

الساعة الواحدة والنصف

ارسم العقرب الكبير ليدل على الوقت المحدد

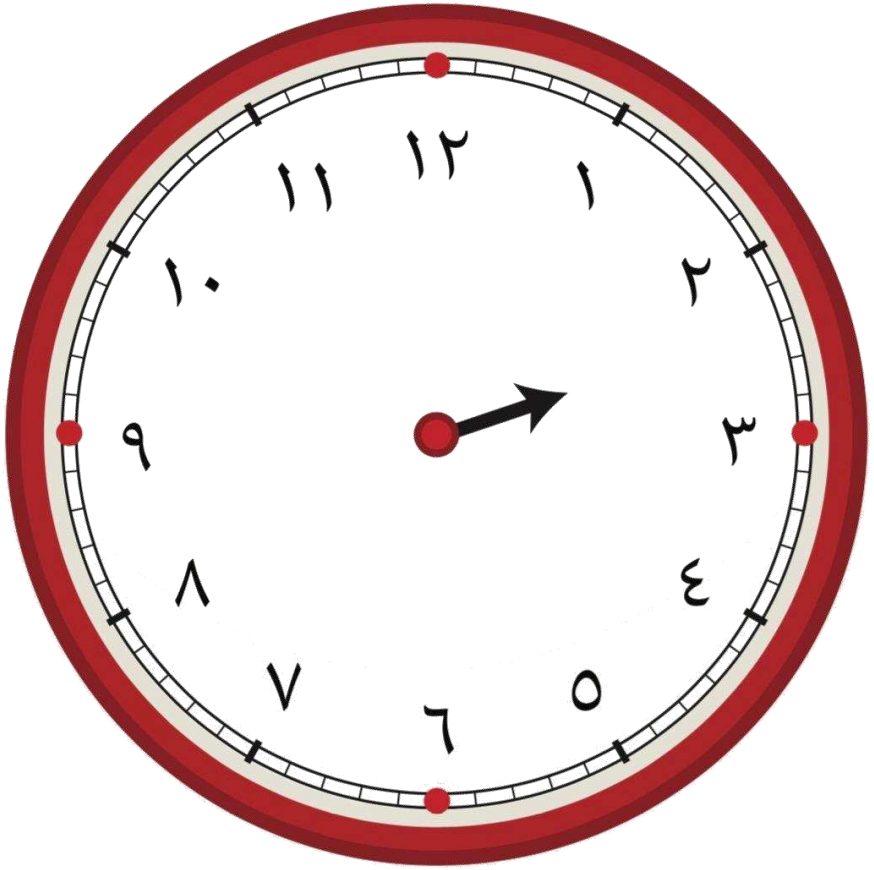

موقع
المناهج الكويتية
almanahj.com/kw

الساعة الثانية و النصف

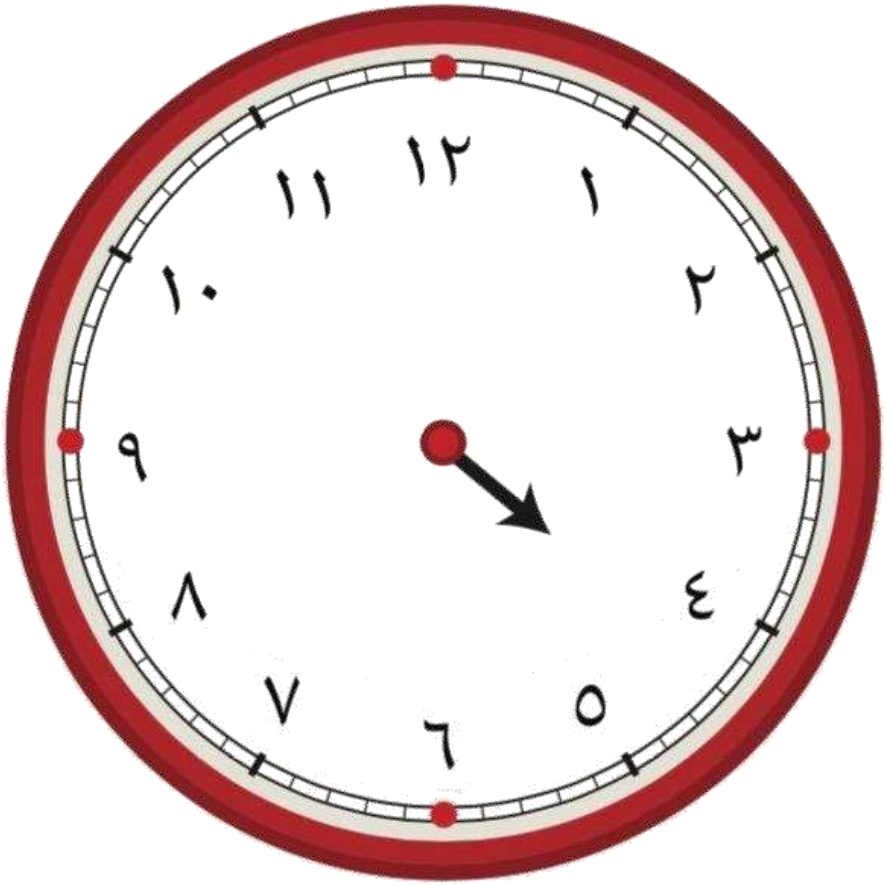

ارسم العقرب الكبير ليدل على الوقت الموضح

موقع
المناهج الكويتية
almanahj.com/kw

الساعة الرابعة و النصف

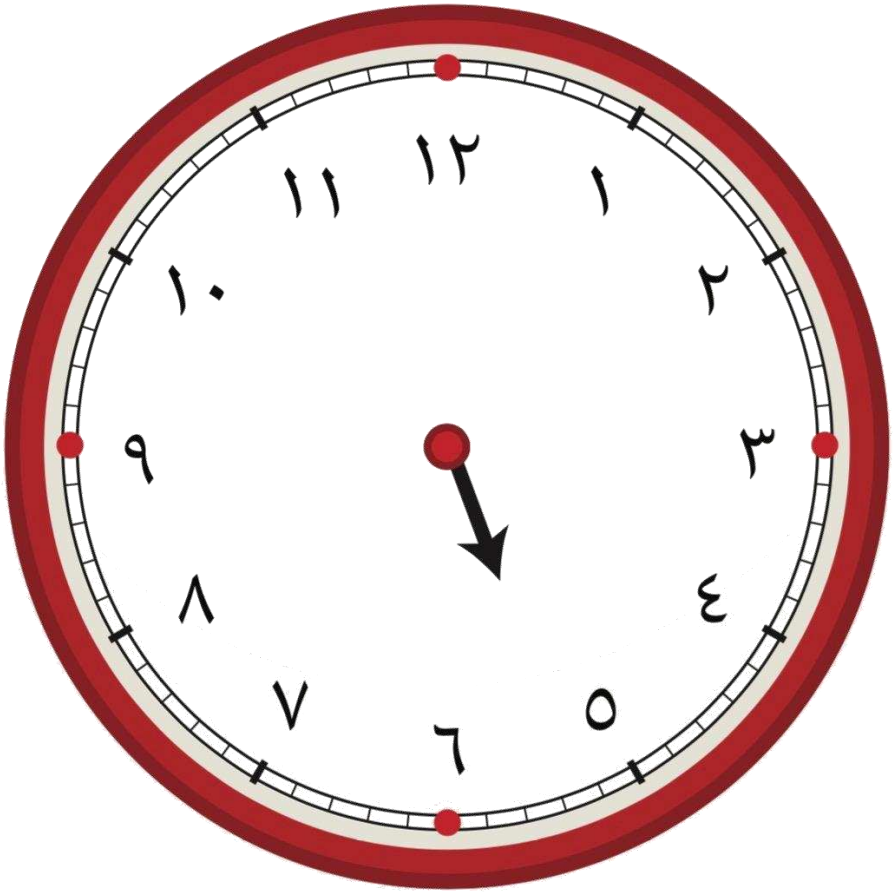

ارسم العقرب الكبير ليدل على الوقت الموضح

موقع
المناهج الكويتية
almanahj.com/kw

الساعة الخامسة و الربع

ارسم عقربي الساعة اللذين يدلان على الوقت

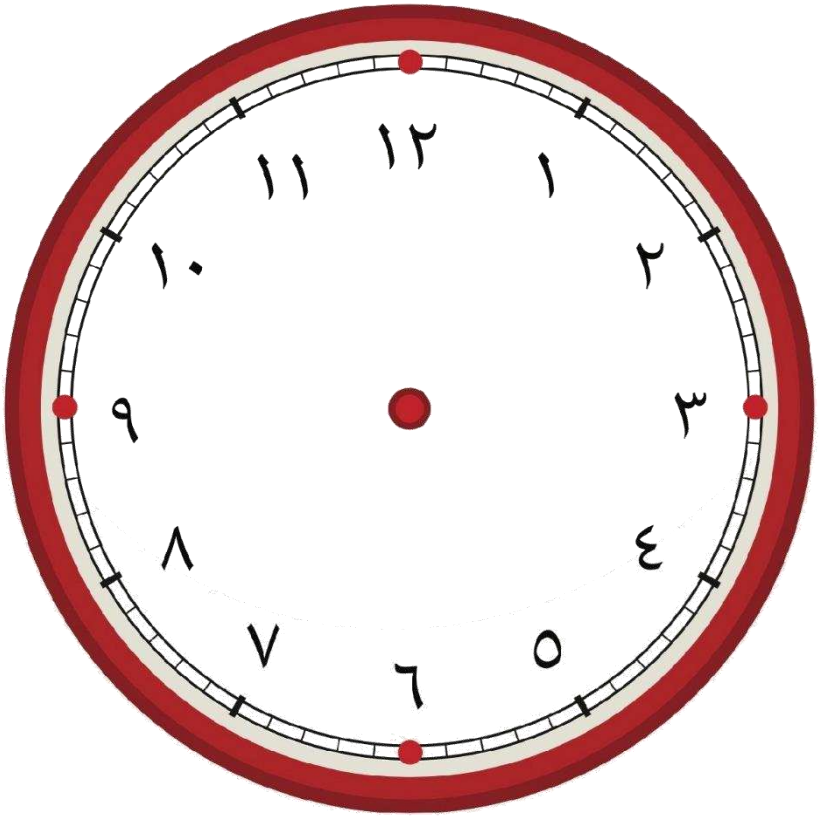

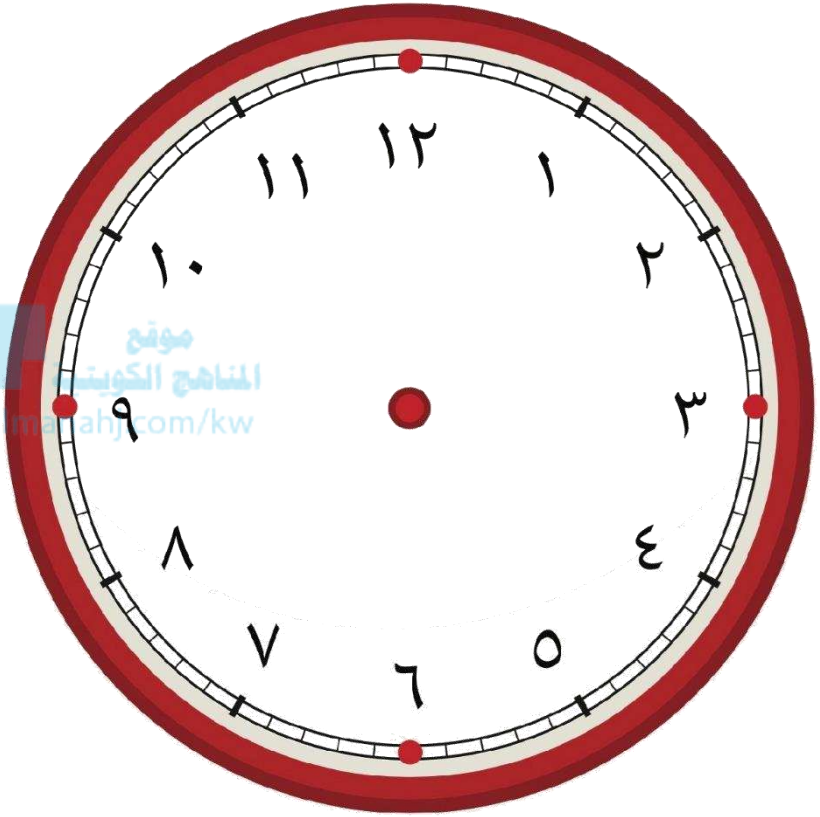

موقع المناهج الكويتية
almanahj.com/kw

الواحدة

التاسعة و الربع

موقع
المناهج الكويتية
almanahj.com/kw

• الدقيقة .

بند (١١-٢)

اكتب أكثر أو أقل من دقيقة .

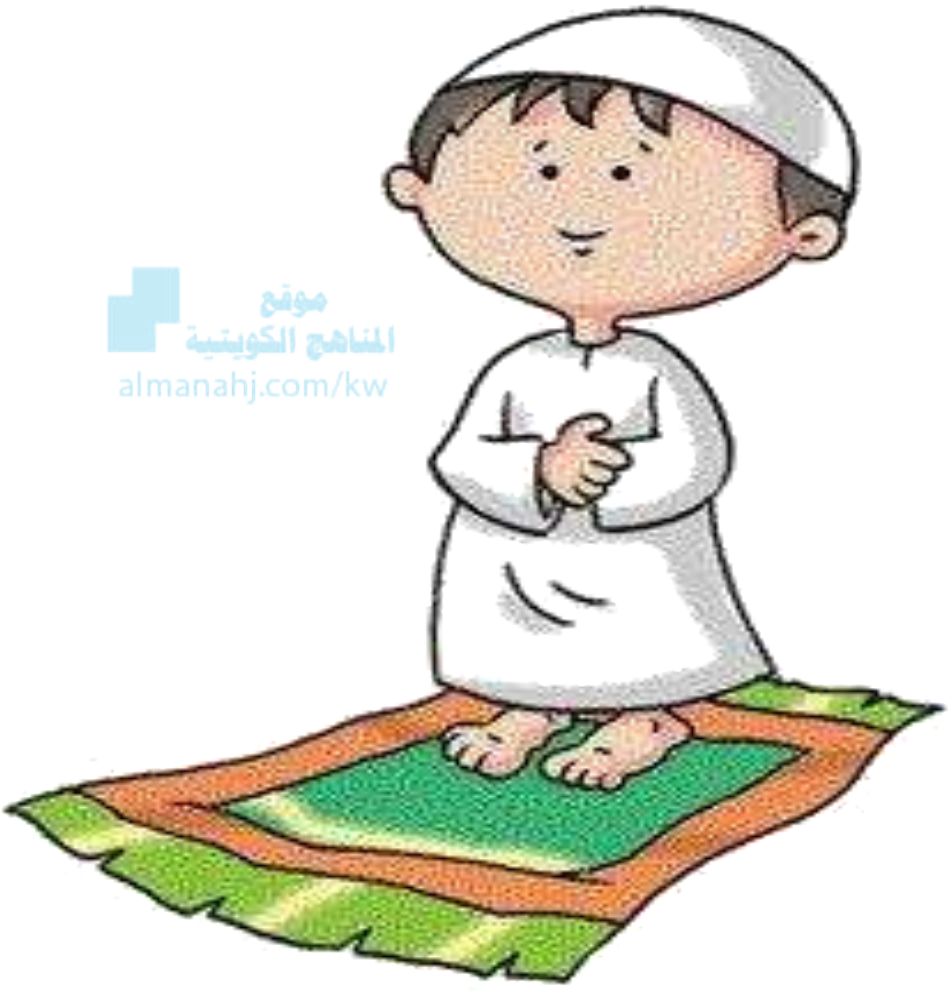

أصلي صلاة العصر

_____ من الدقيقة

اكتب أكثر أو أقل من دقيقة .

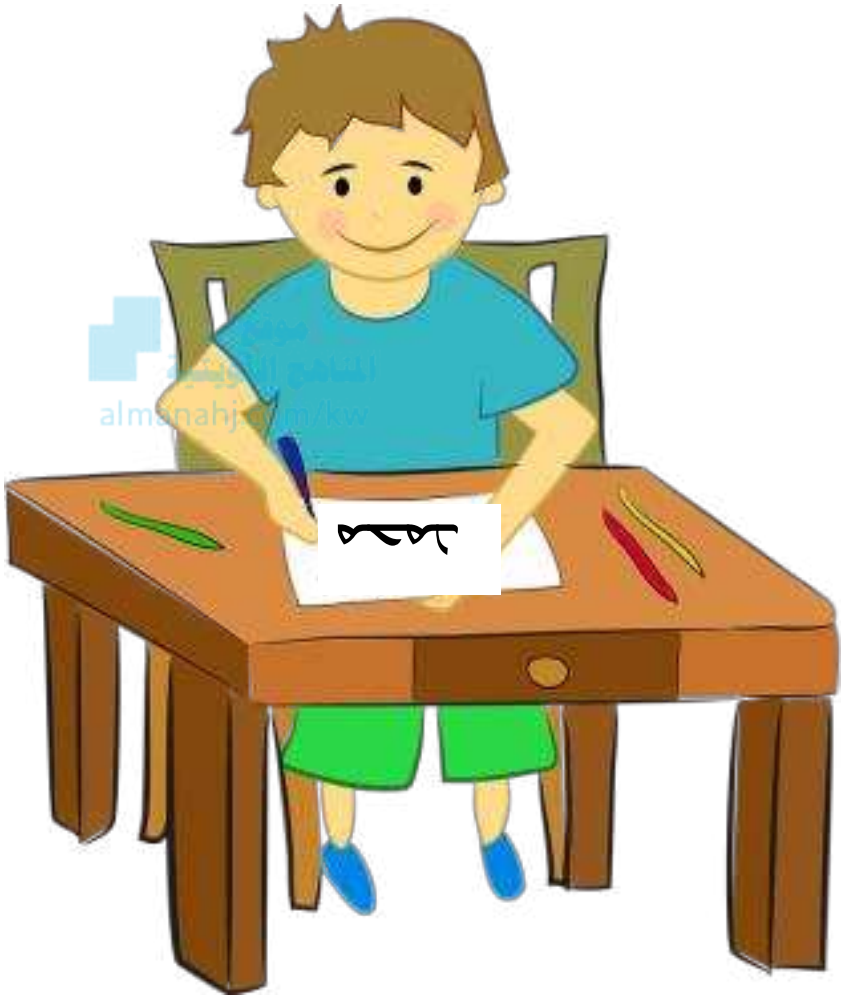

أكتب اسمي

_____ من الدقيقة

اكتب أكثر أو أقل من دقيقة .

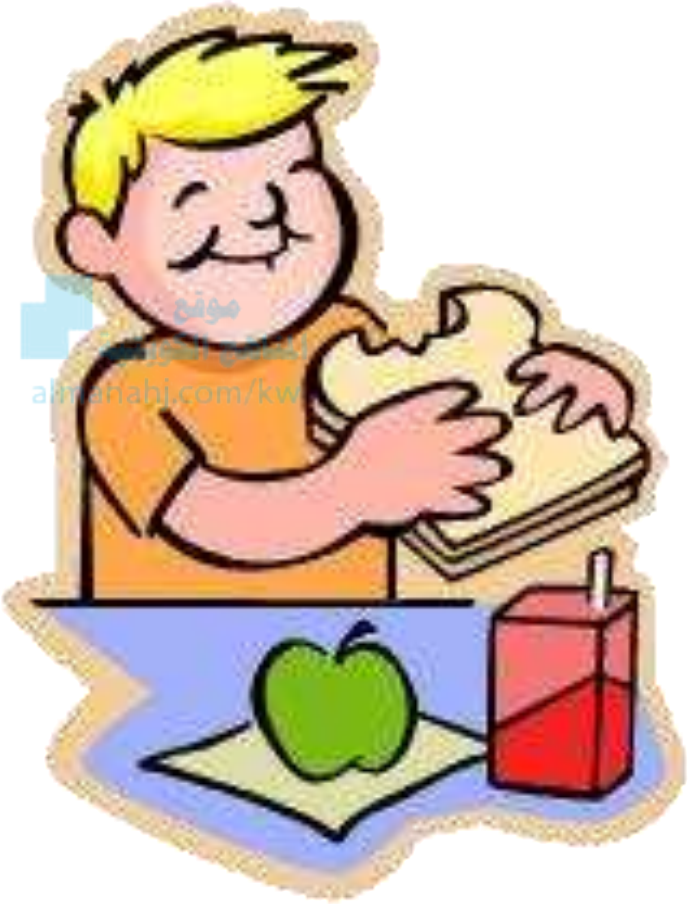

أتناول وجبة الإفطار

_____ من الدقيقة

اكتب الوقت الذي تشير إليه الساعة بطريقتين مختلفتين

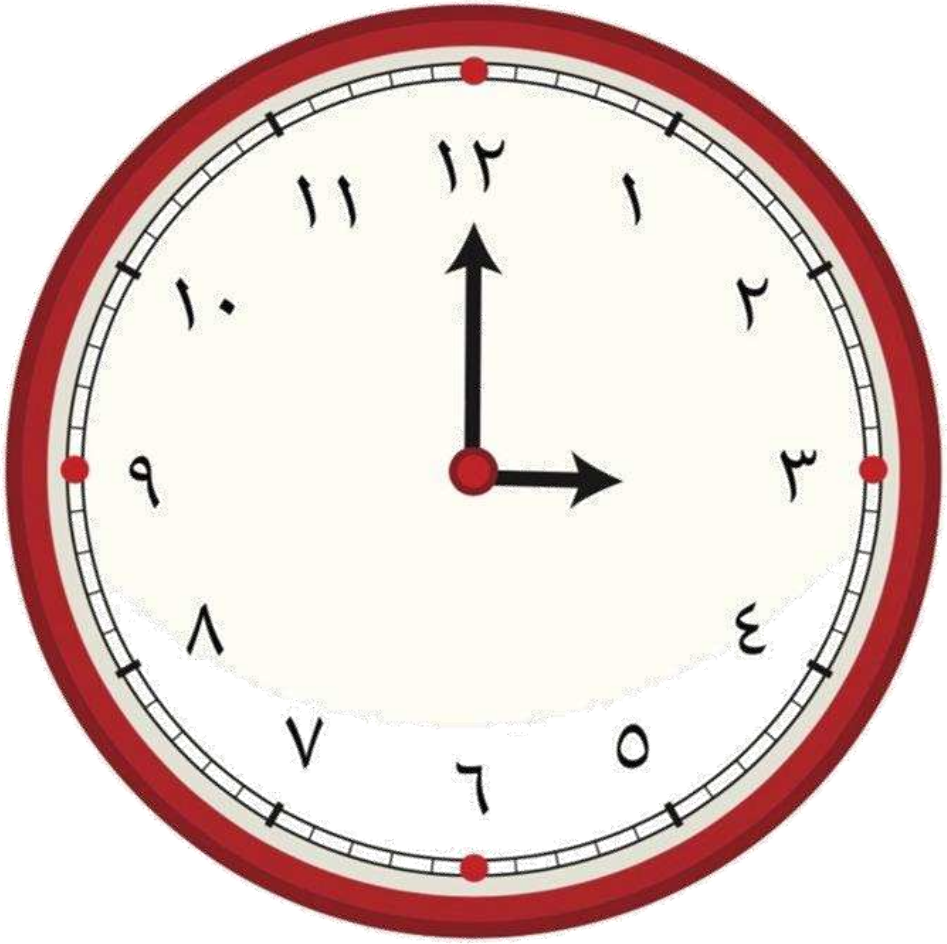

موقع المناهج الكويتية
almanahj.com/kw

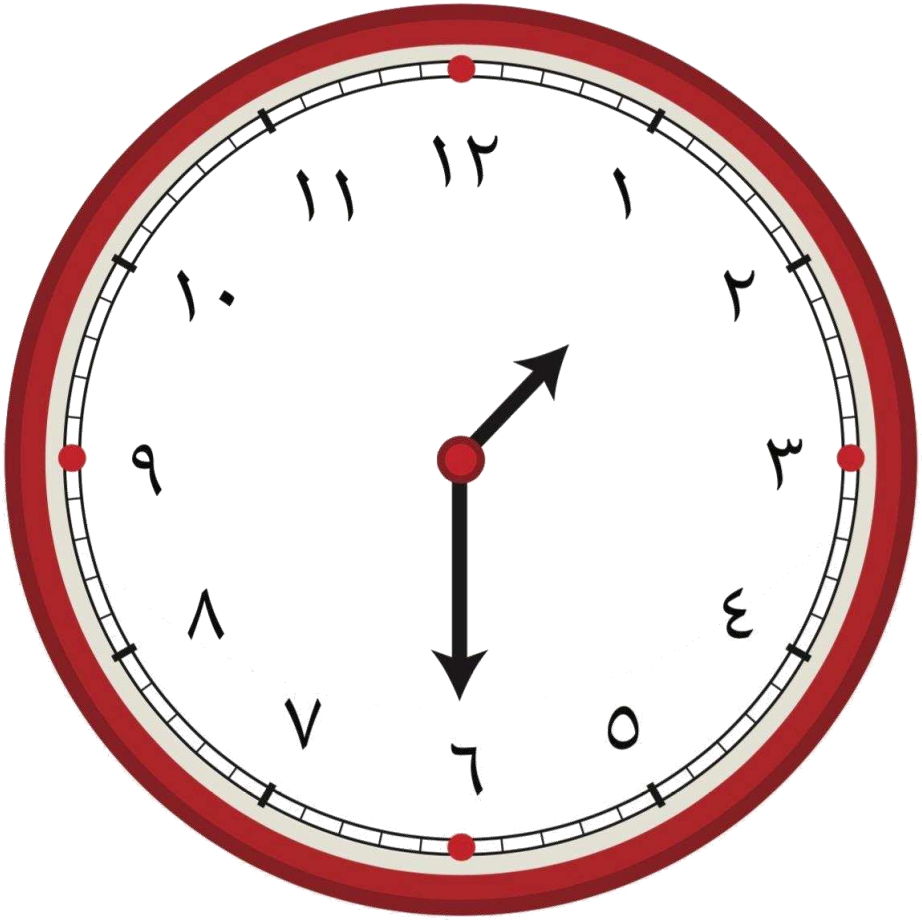

الساعة _____

◆ : ◆

اكتب الوقت الذي تشير إليه الساعة بطريقتين مختلفتين

موقع المناهج الكويتية
almanahj.com/kw

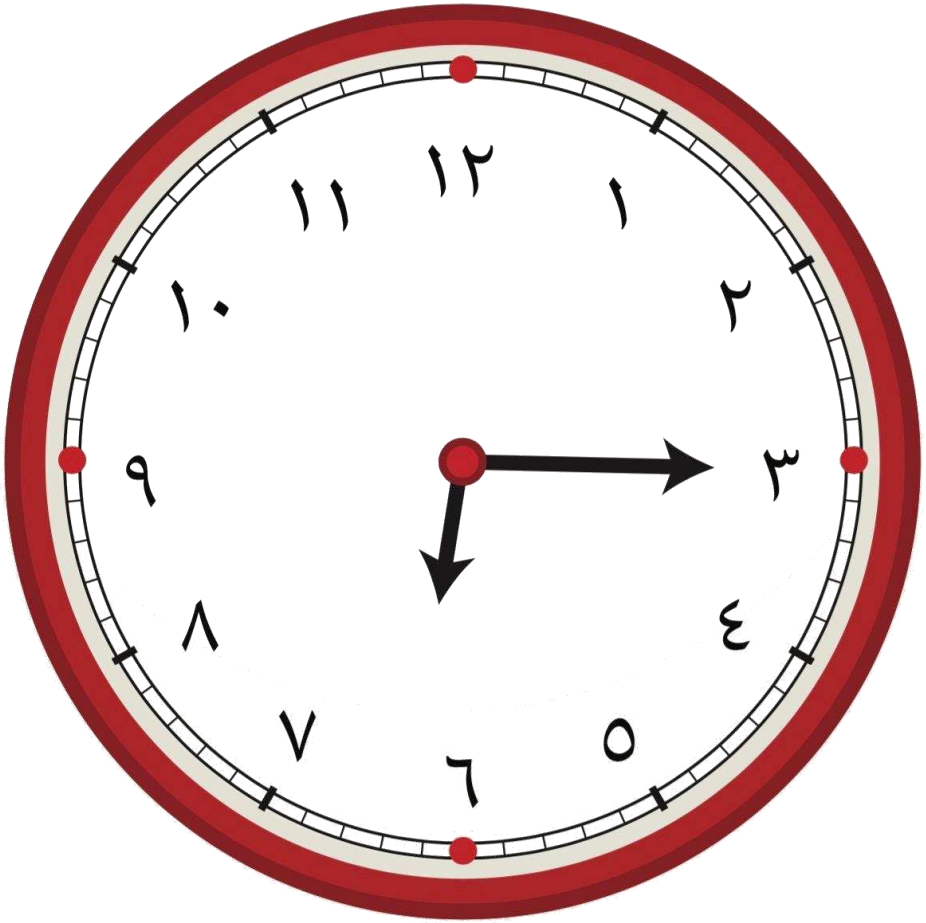

الساعة _____

◆ : ◆

اكتب الوقت الذي تشير إليه الساعة بطريقتين مختلفتين

موقع المناهج الكويتية
almanahj.com/kw

الساعة _____

◆ : ◆

ارسم عقرب الدقائق ليدل على الوقت

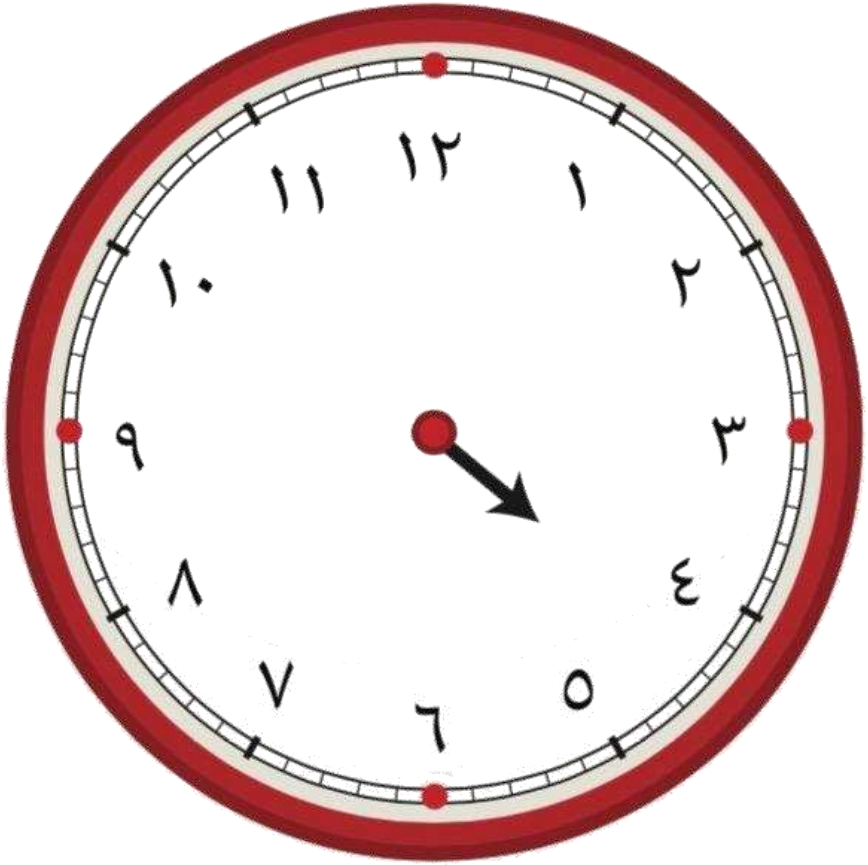

موقع المناهج الكويتية
almanahj.com/kw

٤:١٥

ارسم عقرب الدقائق ليدل على الوقت

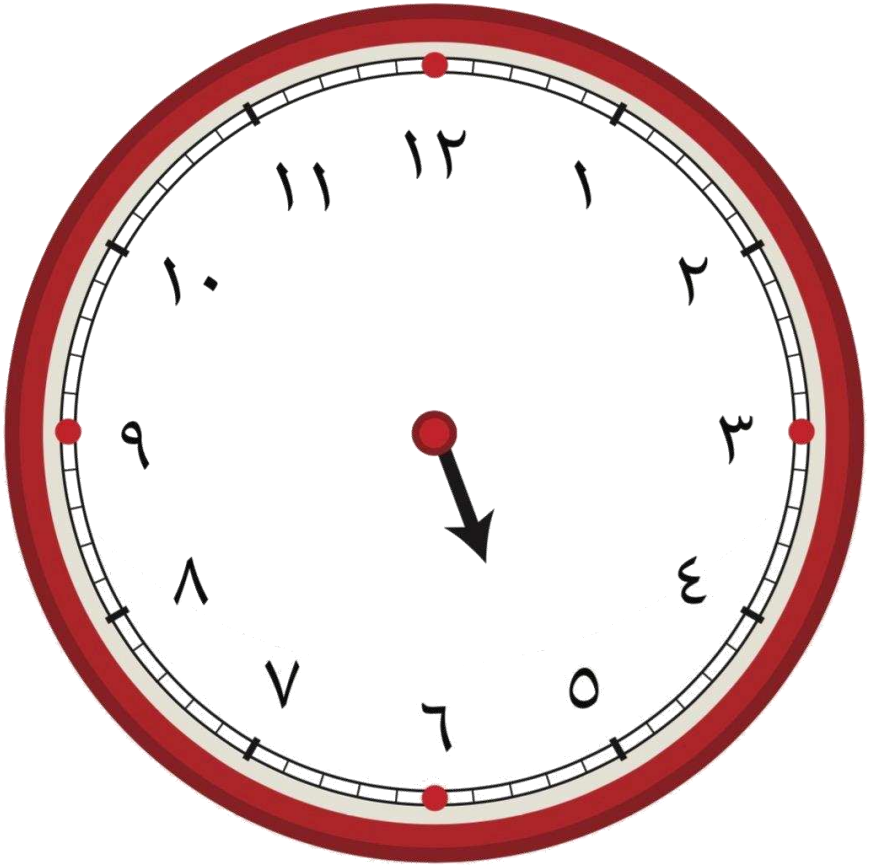

موقع المناهج الكويتية
almanahj.com/kw

٥:٣٠

ارسم عقرب الدقائق ليدل على الوقت

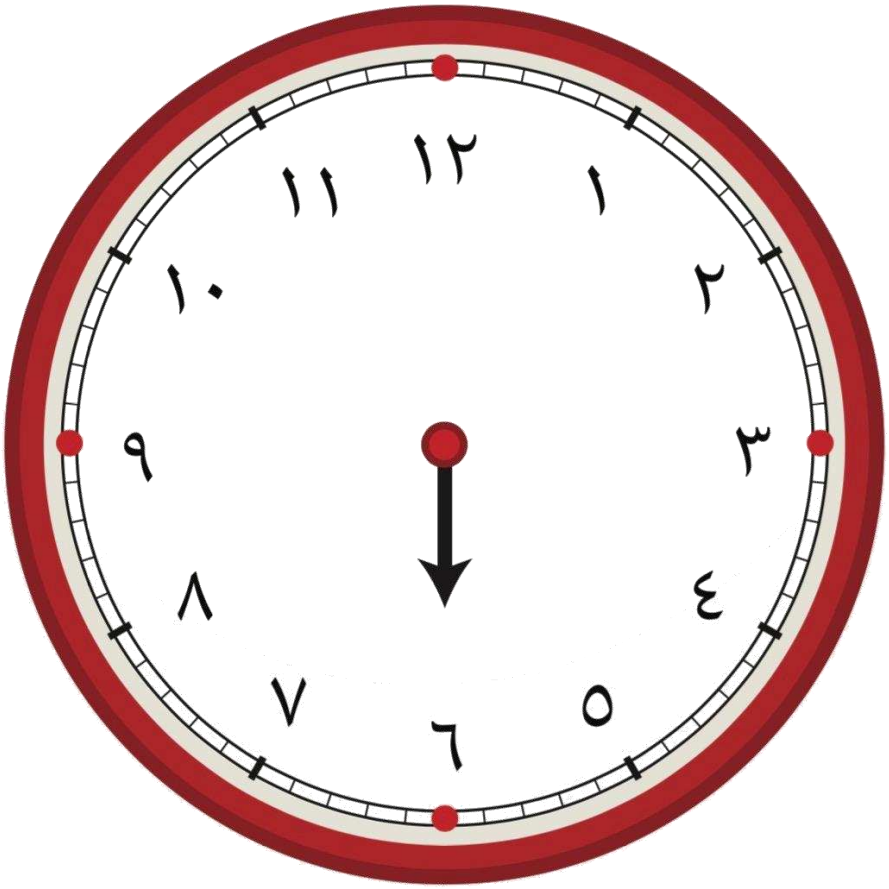

موقع المناهج الكويتية
almanahj.com/kw

٦:٠٠

• حل المسائل : ايجاد المدة .

موقع المناهج الكويتية
almanahj.com/kw

بند (١١-٣)

ارسم عقربي الساعة ، ثم اكتب وقت النهاية

ابدأ

٩:٠٠

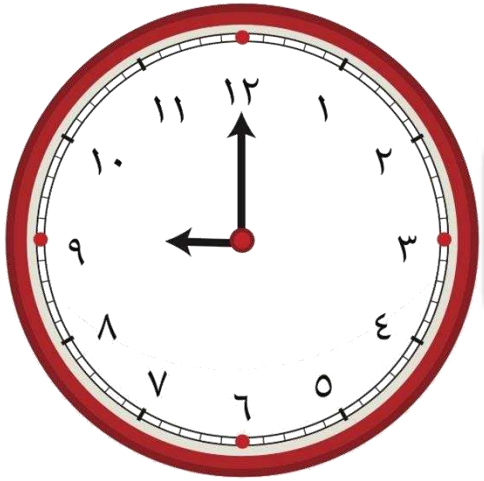

بعد ساعتين

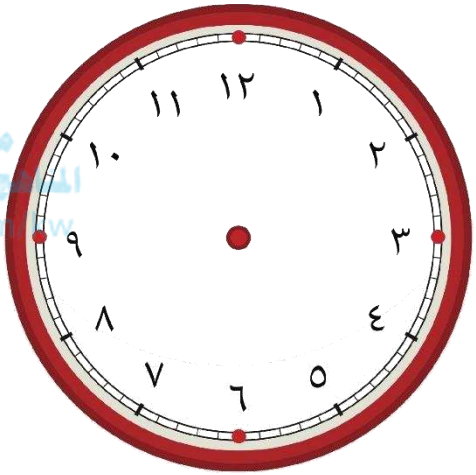

تصبح

:

موقع المناهج الكويتية
almanahj.com/kw

ارسم عقربي الساعة ، ثم اكتب وقت النهاية

ابدأ

٦:٠٠

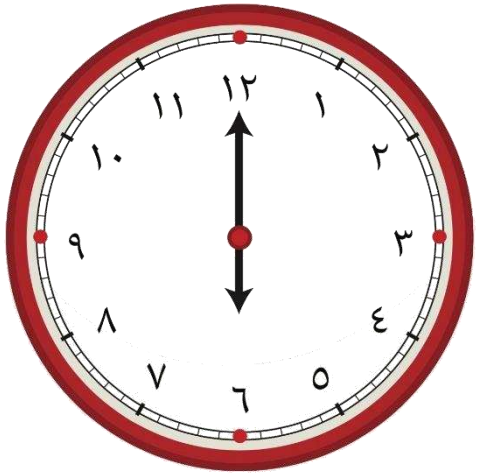

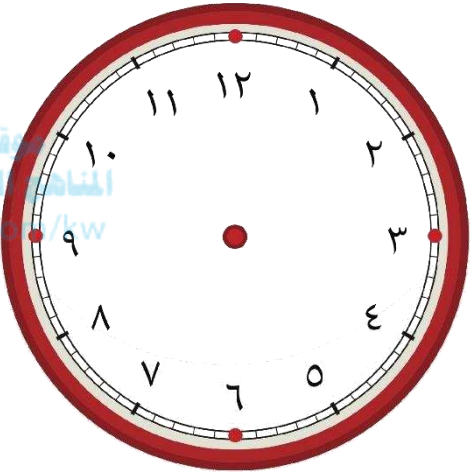

بعد
ساعة ونصف

تصبح

:

موقع المناهج الكويتية
almanahj.com/kw

ارسم عقربي الساعة ، ثم اكتب وقت النهاية

ابدأ

٣:٠٠

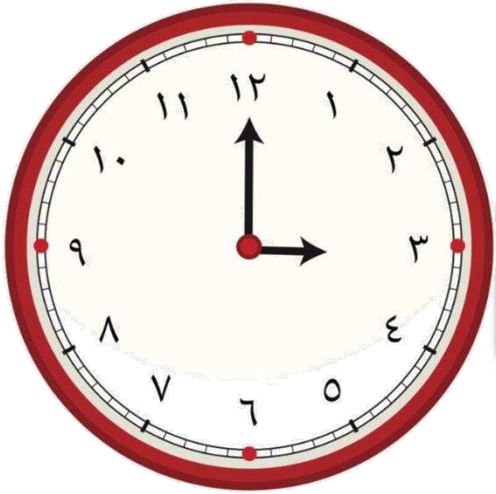

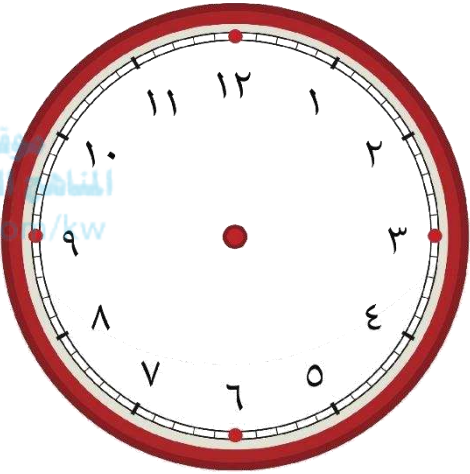

بعد
٣ساعات وربع

تصبح

:

موقع المناهج الكويتية
almanahj.com/kw

اقرأ الساعتين ما المدة التي مضت ؟

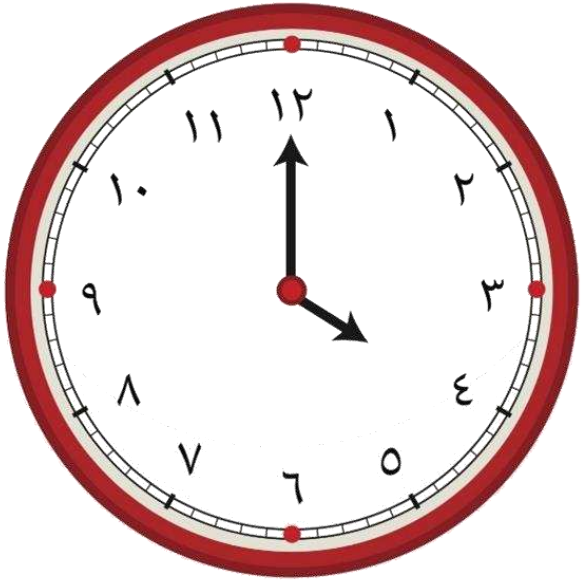

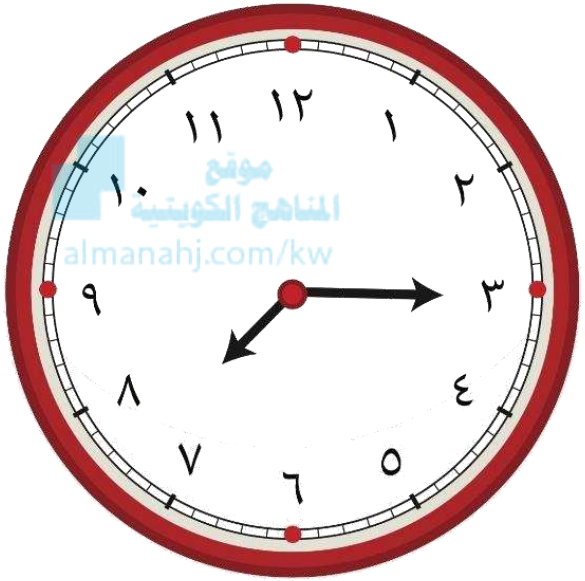

بعد

_____

موقع المناهج الكويتية
almanahj.com/kw

اقرأ الساعتين ما المدة التي مضت ؟

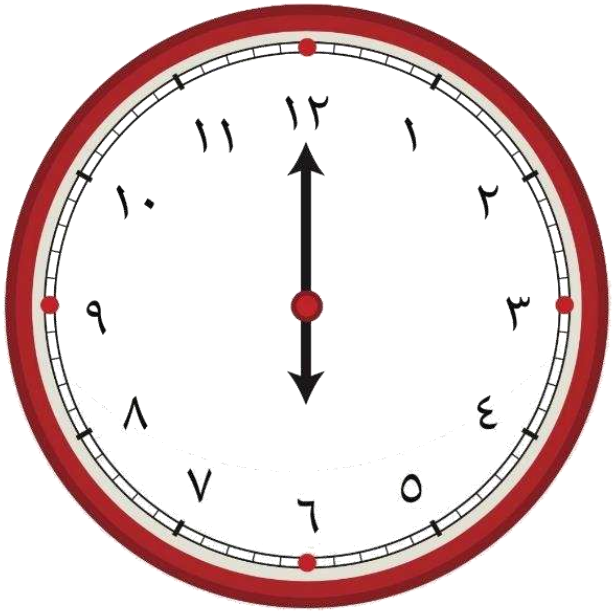

بعد

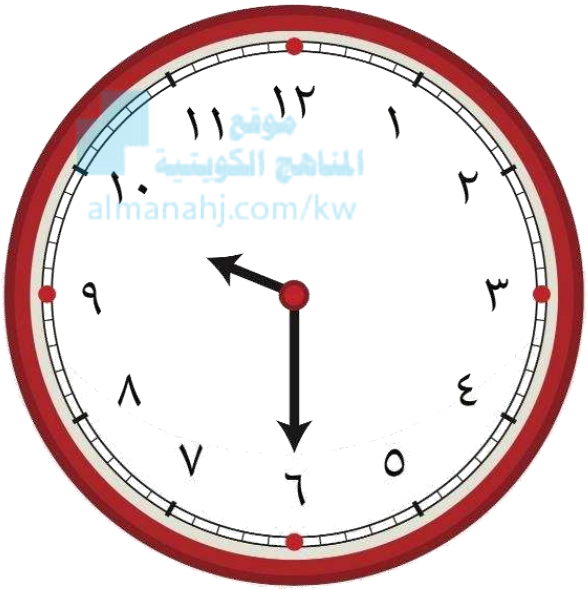

موقع المناهج الكويتية
almanahj.com/kw

ذهب خالد مع زملائه ليلعبوا بالملعب الساعة ٤ ،

وقضوا وقتا ممتعا استمر ساعتين . في أي ساعة

عاد خالد الى المنزل ؟ وضح إجابتك على الساعات .

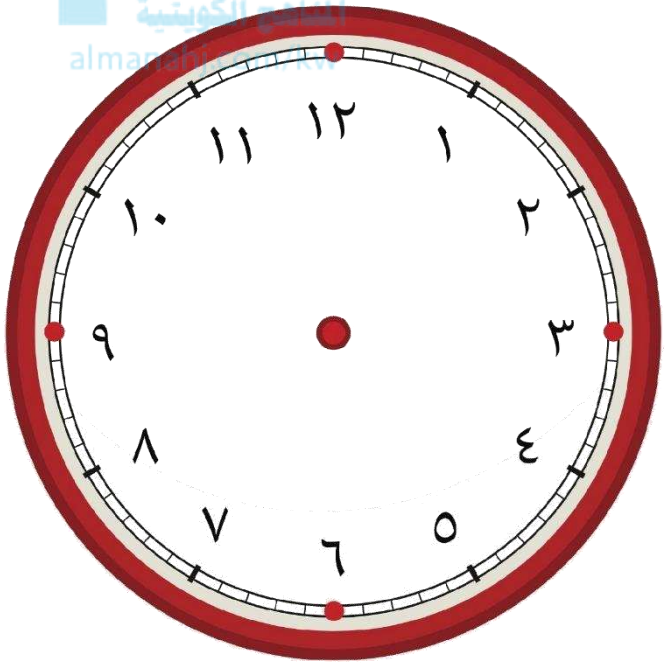

بعد ساعتين

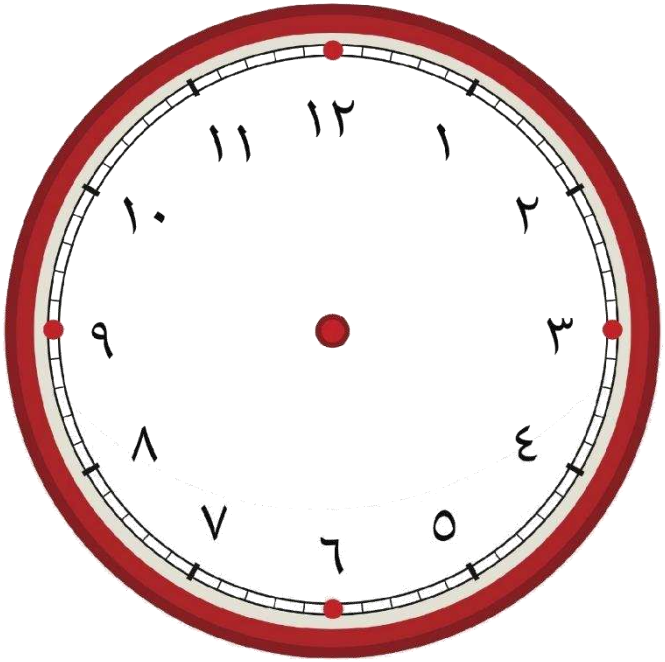

يتناول محمد وجبة الغداء يوميا الساعة الثانية لمدة ربع ساعة ، ما الوقت الذي ينتهي به ؟

:

وضح إجابتك على الساعات

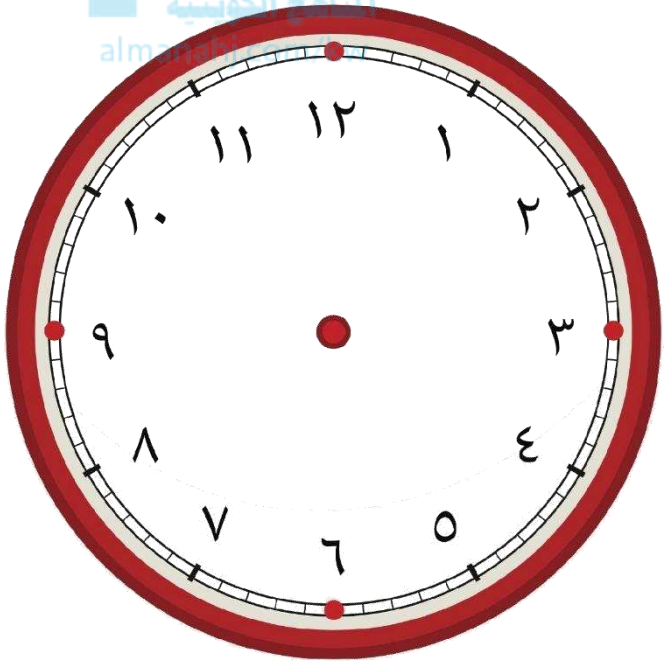

بعد ربع ساعة

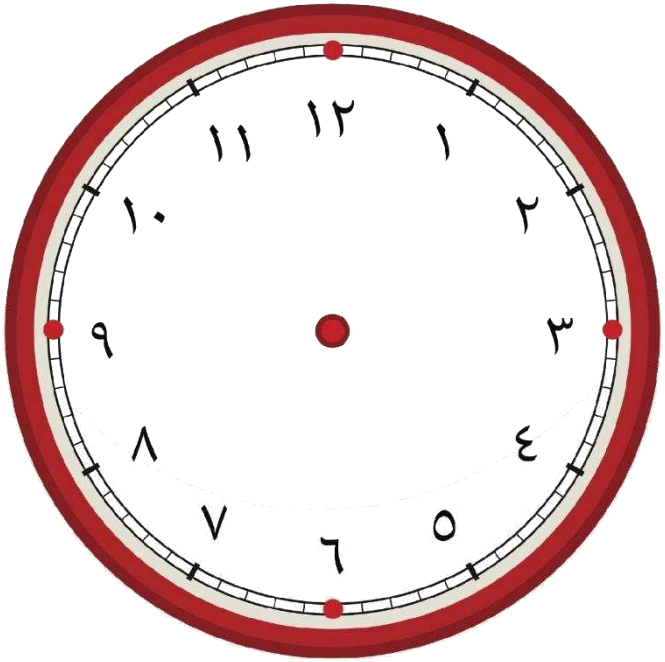

• مراجعة الوحدة الحادية عشرة.

بند (١١-٥)

موقع المناهج الكويتية
almanahj.com/kw

اختر أكثر من دقيقة – أقل من دقيقة

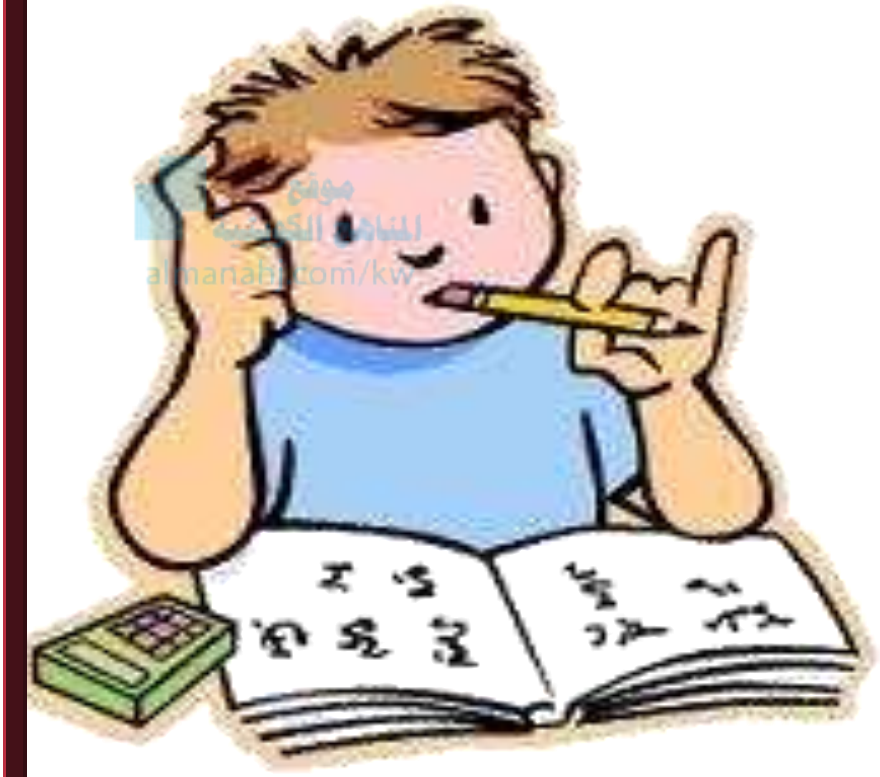

حل الواجبات

أكثر من دقيقة

أقل من دقيقة

اختر أكثر من دقيقة – أقل من دقيقة

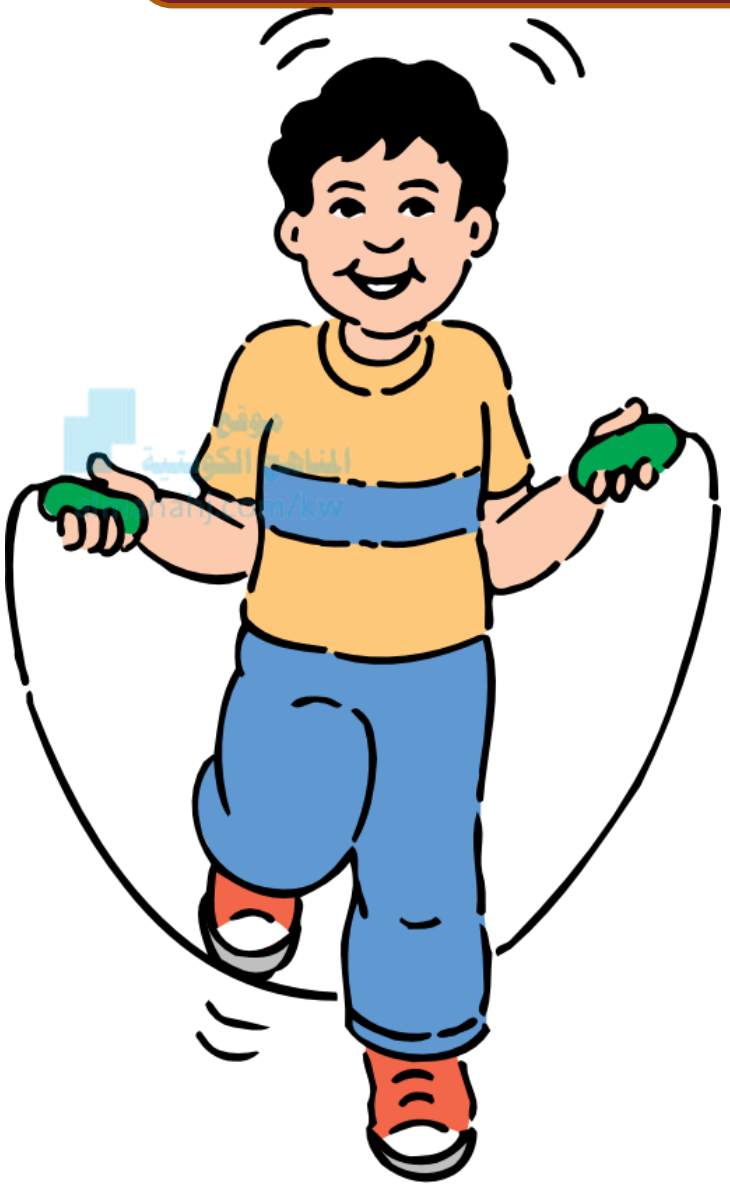

القفز مرتين متتاليتين

أكثر من دقيقة

أقل من دقيقة

صل نموذج الساعة بالوقت المناسب لها

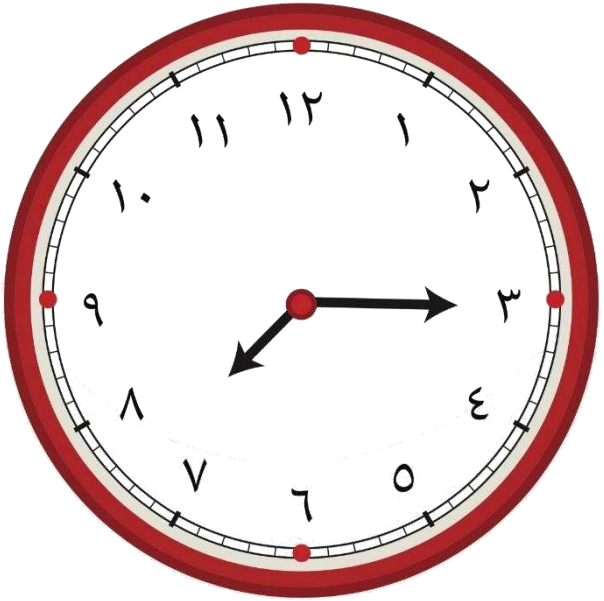

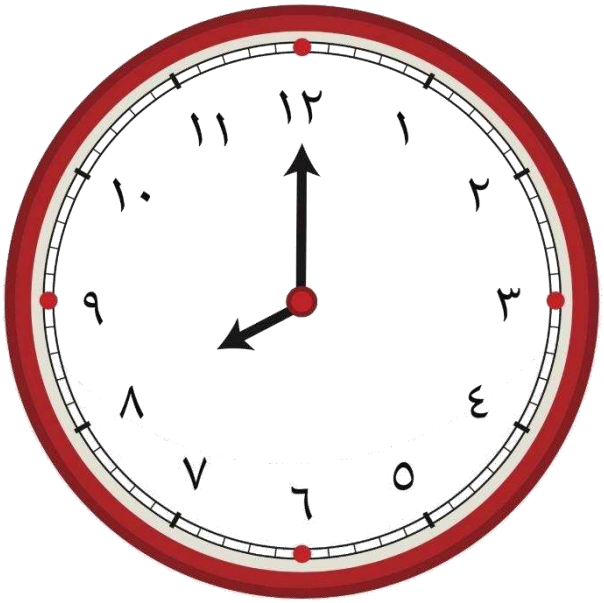

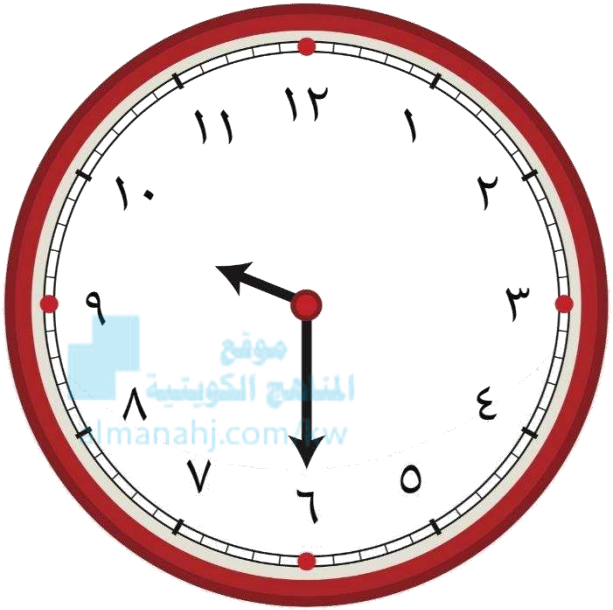

موقع المناهج الكويتية
almanahj.com/kw

٨:٠٠

٩:٣٠

٧:١٥

أكمل النمط ثم ارسم عقربي الساعة

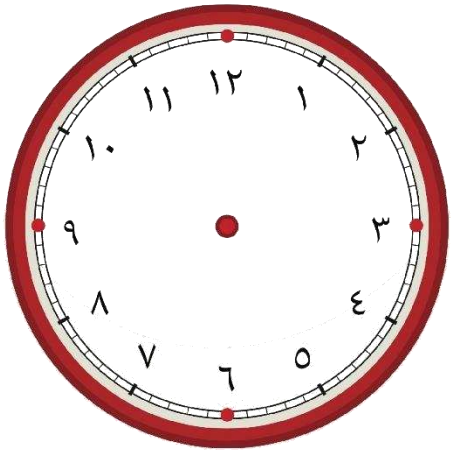

٥:٠٠

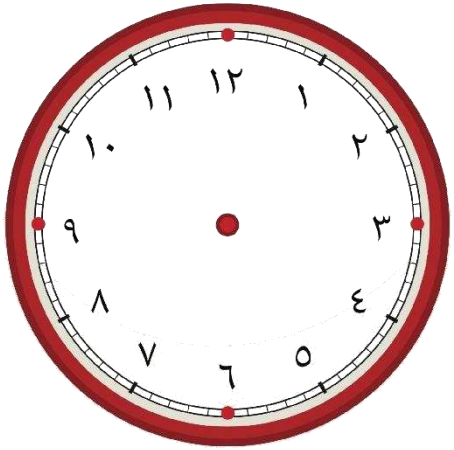

٥:٣٠

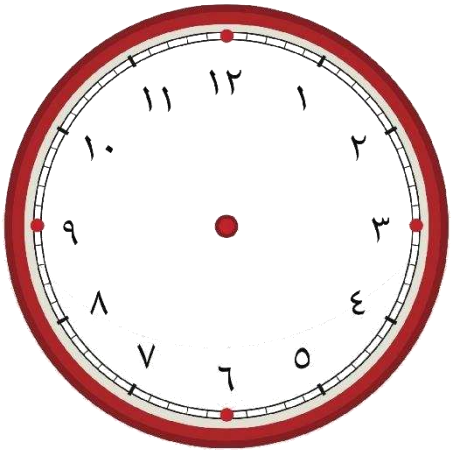

٦:٠٠

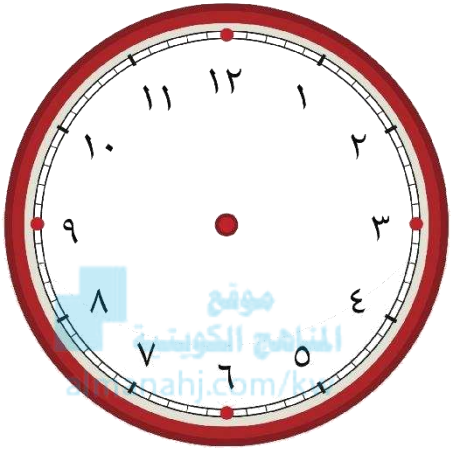

:

موقع المناهج الكويتية
almanahj.com/kw

ارسم عقربي الساعة لتوضيح الوقت المحدد أسفل الصورة

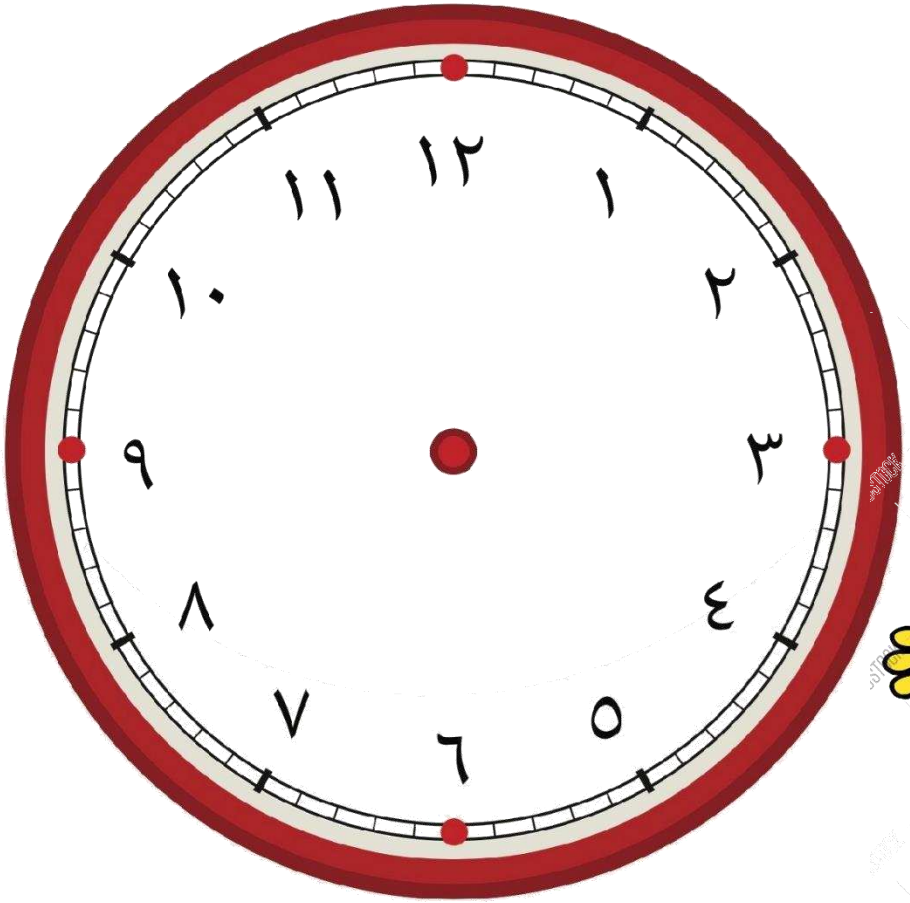

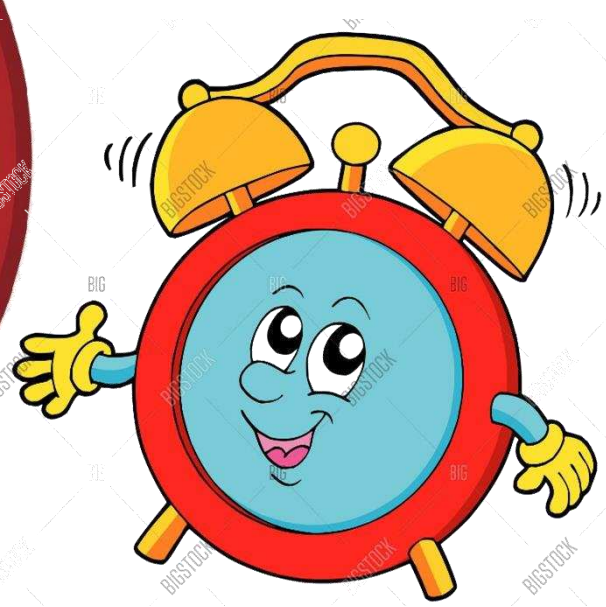

موقع
المناهج الكويتية
almanahj.com/kw

الساعة الحادية عشر و الربع

ارسم عقربي الساعة لتوضيح الوقت المحدد أسفل الصورة

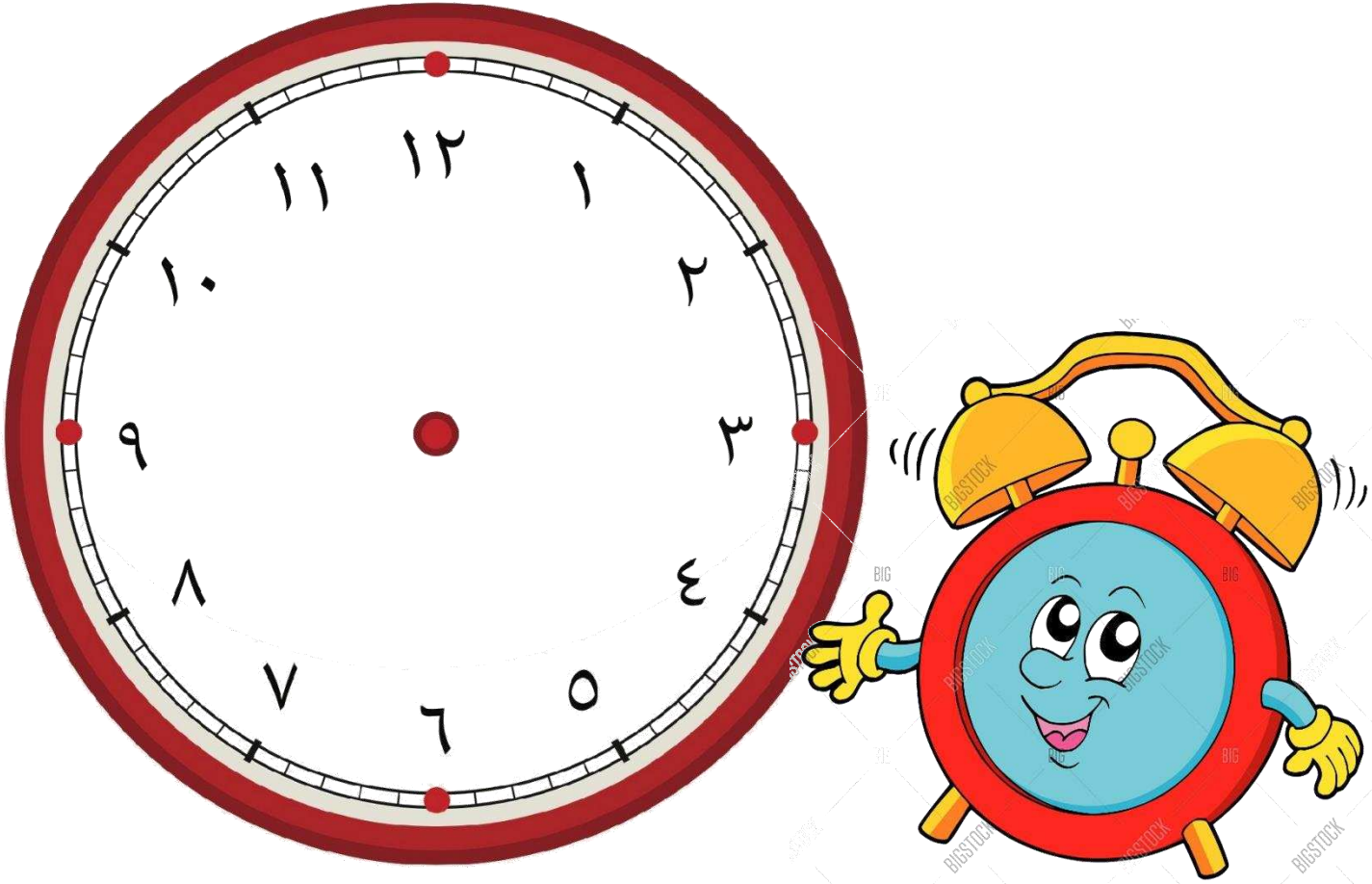

موقع المناهج الكويتية
almanahj.com/kw

الساعة العاشرة و النصف

ارسم عقربي الساعة لتوضيح الوقت المحدد أسفل الصورة

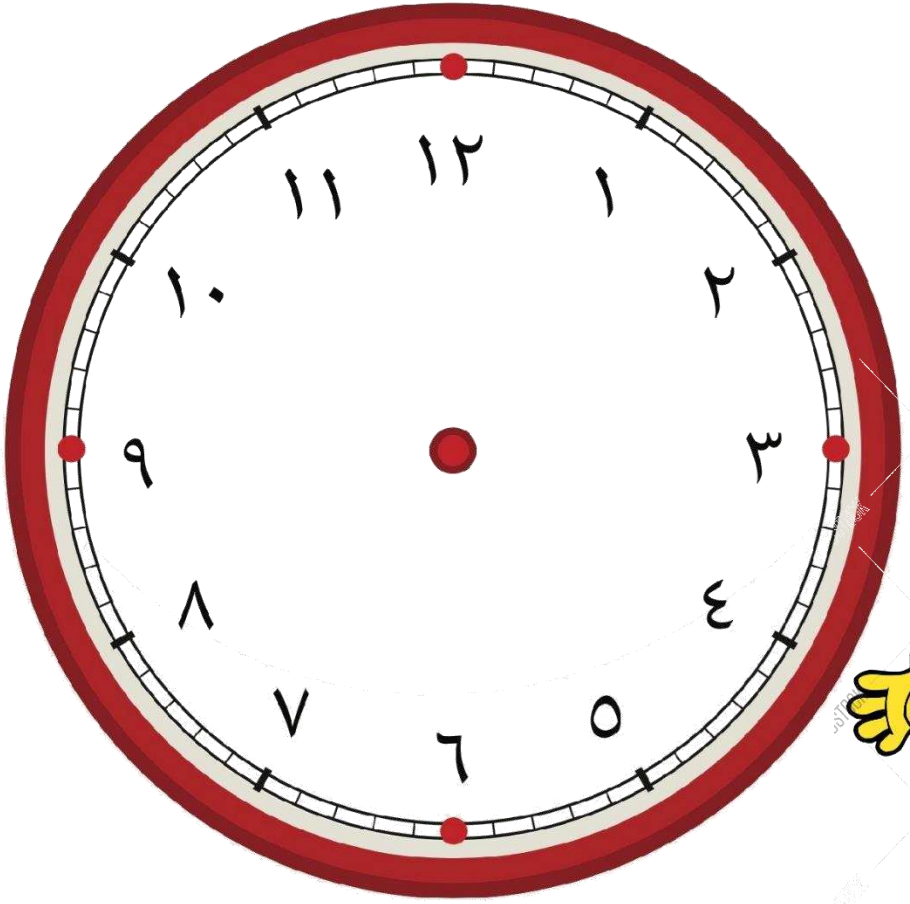

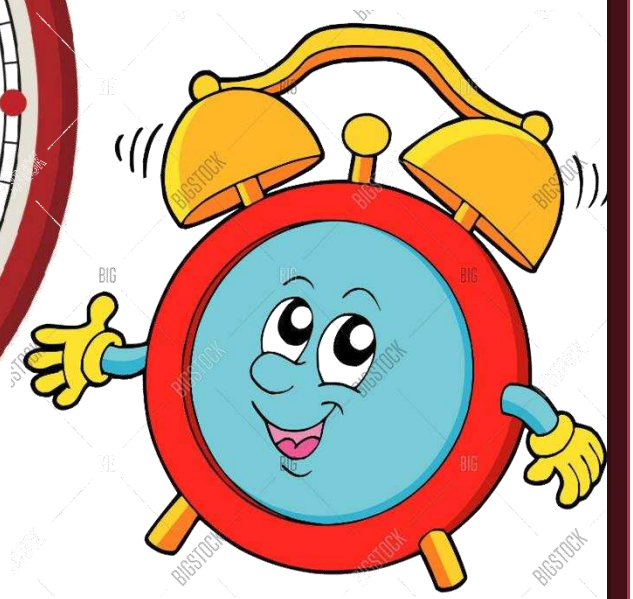

موقع المناهج الكويتية
almanahj.com/kw

الساعة الواحدة

لون الإجابة الصحيحة :

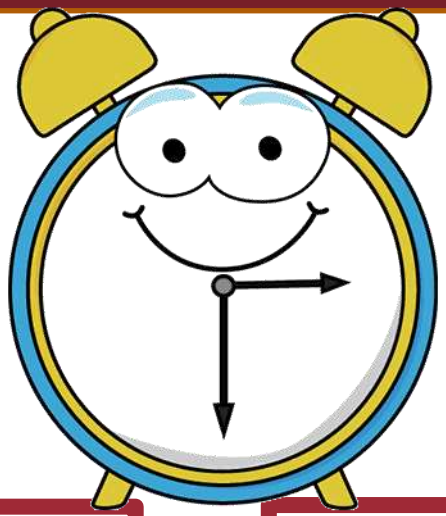

الساعة =

موقع المناهج الكويتية
almanahj.com/kw

١٥ دقيقة	٣٠ دقيقة	٦٠ دقيقة

لون الإجابة الصحيحة :

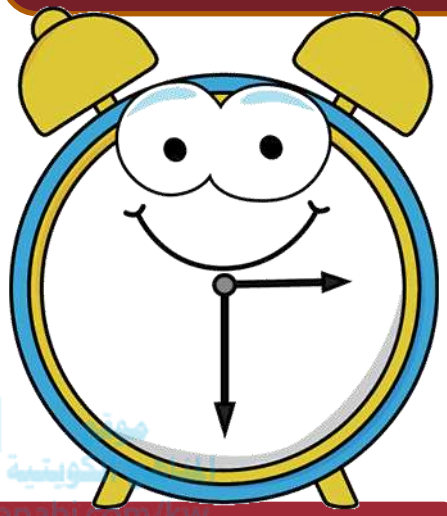

نصف الساعة =

١٥ دقيقة	٣٠ دقيقة	٦٠ دقيقة

almanahj.com/kw

لون الإجابة الصحيحة :

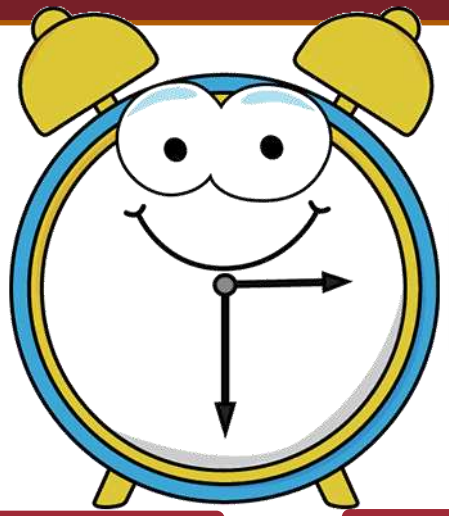

ربع الساعة =

موقع المناهج الكويتية
almanahj.com/kw

١٥ دقيقة	٣٠ دقيقة	٦٠ دقيقة

لون الإجابة الصحيحة :

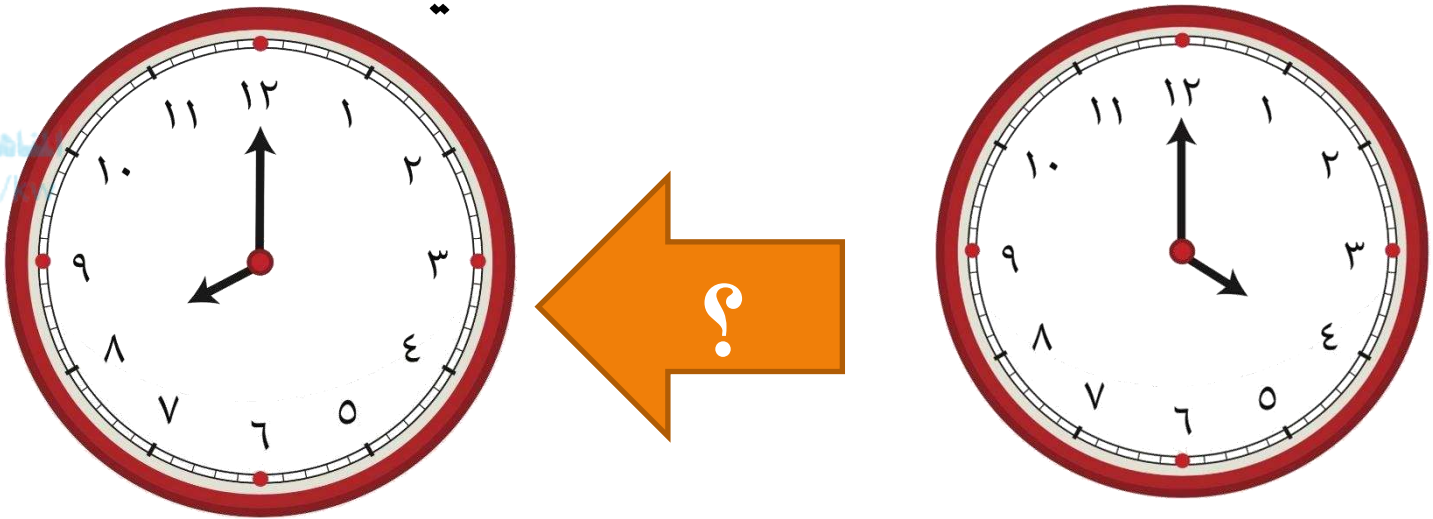

ذهب وليد إلى السوق لشراء مسلتزمات الحفل الساعة الرابعة

و عاد للمنزل الساعة الثامنة ، المدة التي قضاها بالسوق هي :

موقع المناهج الكويتية
almanahj.com/kw

٤ ساعات	ساعة	ساعتين

لون الإجابة الصحيحة :

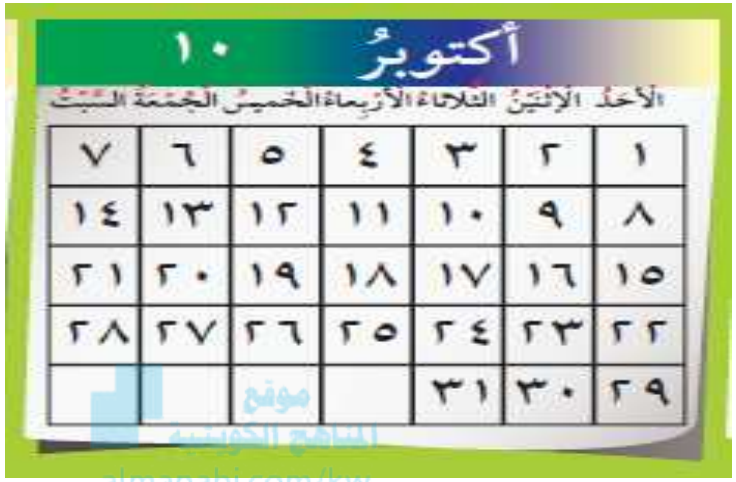

عدد أيام شهر أكتوبر = _____

أكتوبر ١٠

الأحد	الاثنين	الثلاثاء	الأربعاء	الخميس	الجمعة	السبت
١	٢	٣	٤	٥	٦	٧
٨	٩	١٠	١١	١٢	١٣	١٤
١٥	١٦	١٧	١٨	١٩	٢٠	٢١
٢٢	٢٣	٢٤	٢٥	٢٦	٢٧	٢٨
٢٩	٣٠	٣١				

موقع المناهج الكويتية
almanahj.com/kw

٢٩ يوم	٣٠ يوم	٣١ يوم