تم تحميل هذا الملف من موقع ملفات الكويت التعليمية

ملفات الكويت التعليمية

*للحصول على أوراق عمل لجميع الصفوف وجميع المواد اضغط هنا com.kwedufiles.www//:https

* للحصول على أوراق عمل لجميع مواد الصف الثالث اضغط هنا

https://kwedufiles.com/3

* للحصول على جميع أوراق الصف الثالث في مادة رياضيات ولجميع الفصول, اضغط هنا

https://kwedufiles.com/3math

* للحصول على أوراق عمل لجميع مواد الصف الثالث في مادة رياضيات الخاصة بـ الفصل الأول اضغط هنا

https://www.kwedufiles.com/3math1

* لتحميل كتب جميع المواد في جميع الفصول للـ الصف الثالث اضغط هنا

https://www.kwedufiles.com/grade3

* لتحميل جميع ملفات المدرس أمل الموسى اضغط هنا

للحصول على جميع روابط الصفوف على تلغرام وفيسبوك من قنوات وصفحات: اضغط هنا bot_kwlinks/me.t//:https

الروابط التالية هي روابط الصف الثالث على مواقع التواصل الاجتماعي

مجموعة الفيسبوك

صفحة الفيسبوك

مجموعة التلغرام

بوت التلغرام

قناة التلغرام

رياضيات على التلغرام

وزارة التربية
الإدارة العامة لمنطقة الأحمدي التعليمية
مدرسة هدية الابتدائية بنين

هدية
نحو الإبداع و التميز

• الوحدة (١)

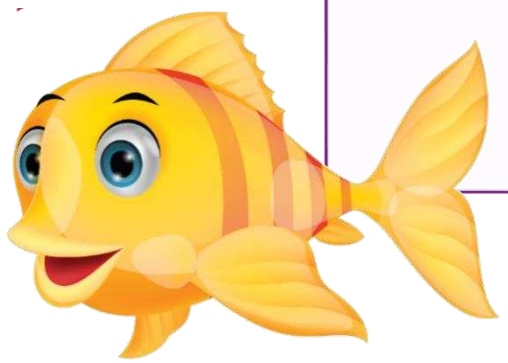

للصف الثالث

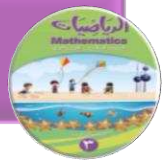

إعداد المعلمة
• أ. أمل الموسى

إشراف رئيسة القسم
• أ. شيمه المطيري

• قراءة وكتابة وتمثيل الأعداد الى العدد ١٠٠٠

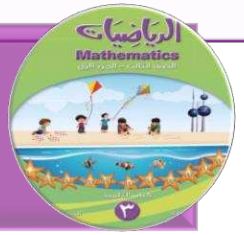

بند (١-١)

اكتب رمز العدد الممثل

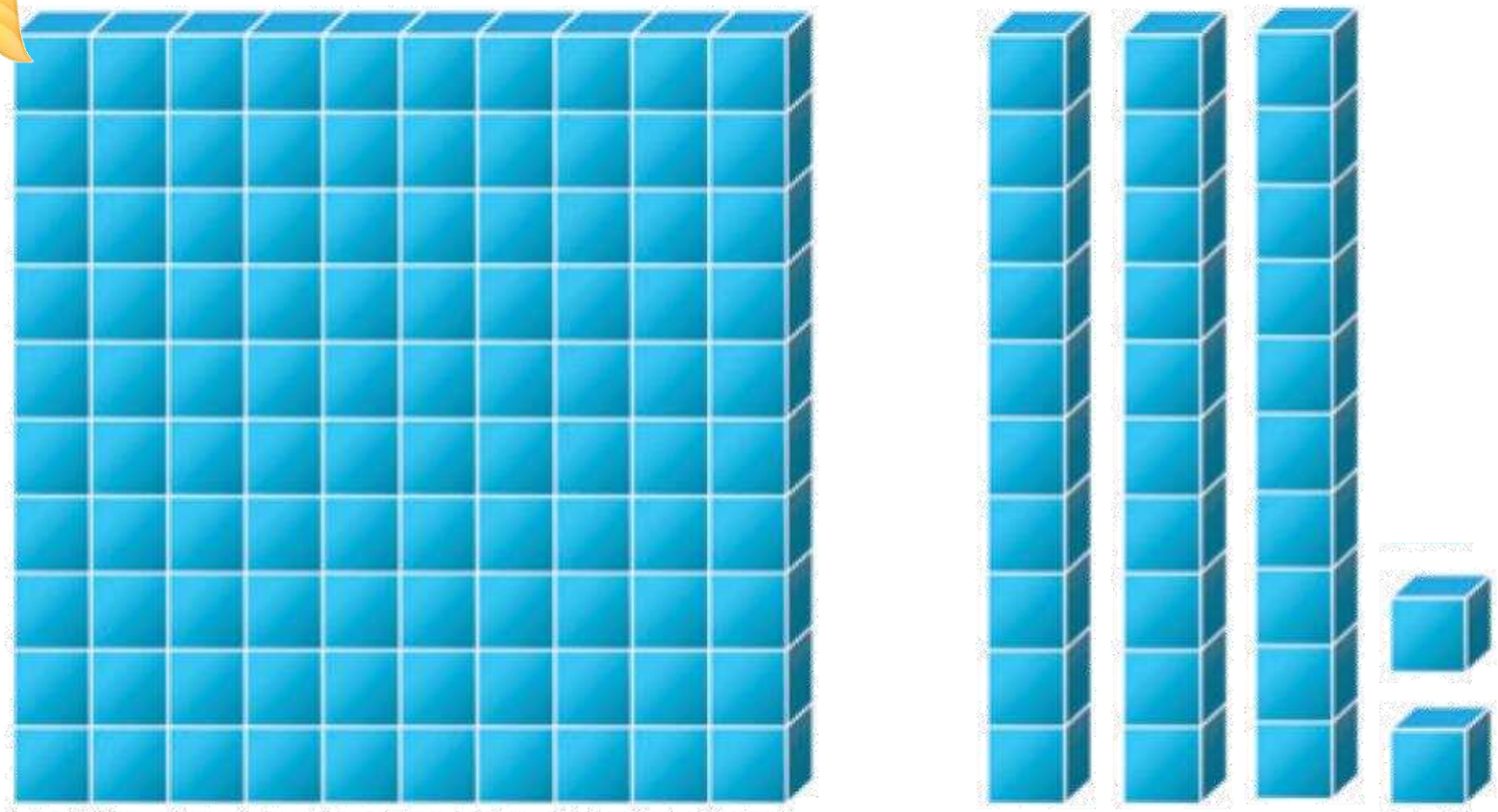

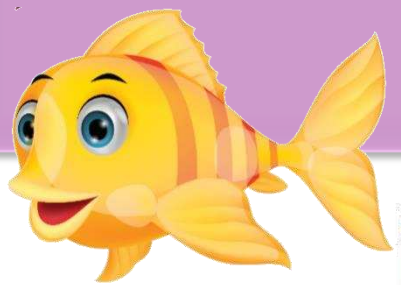

اكتب رمز العدد الممثل

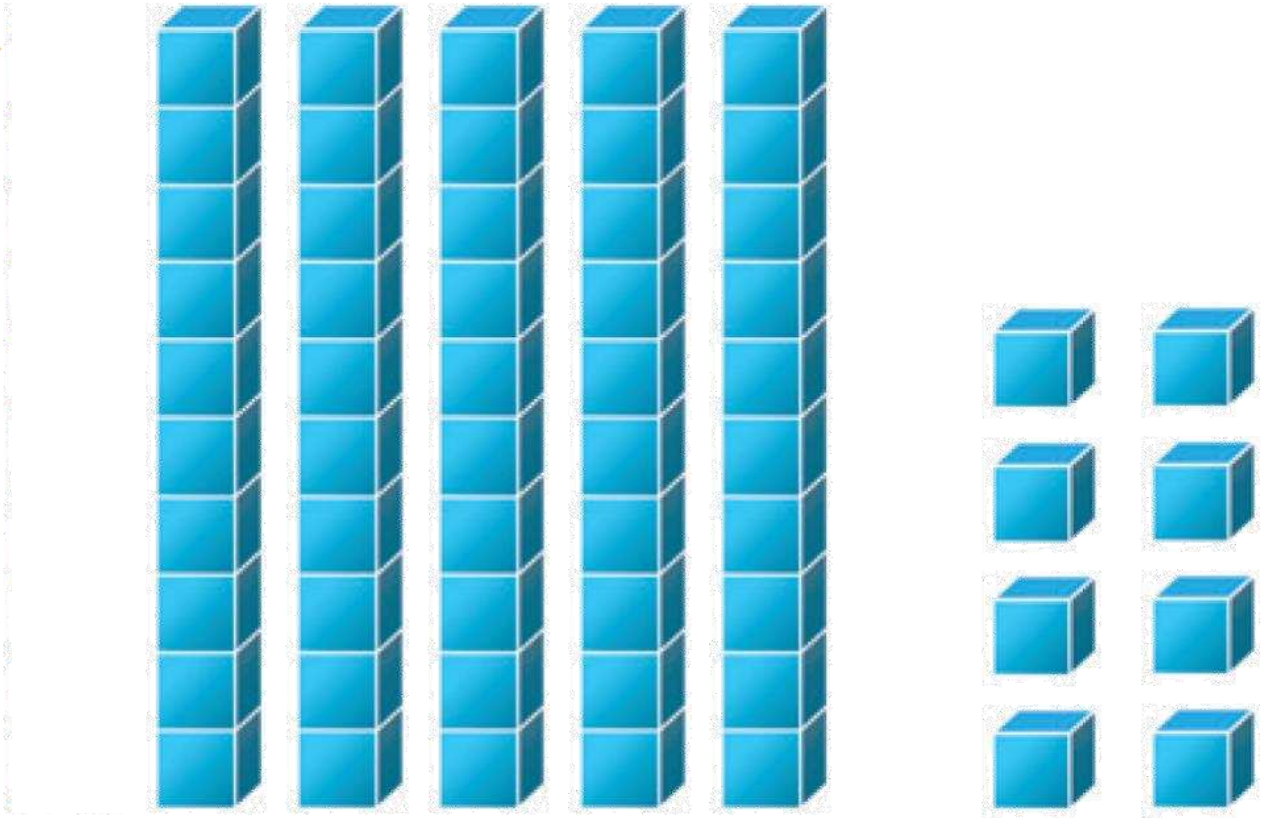

اكتب رمز العدد الممثل

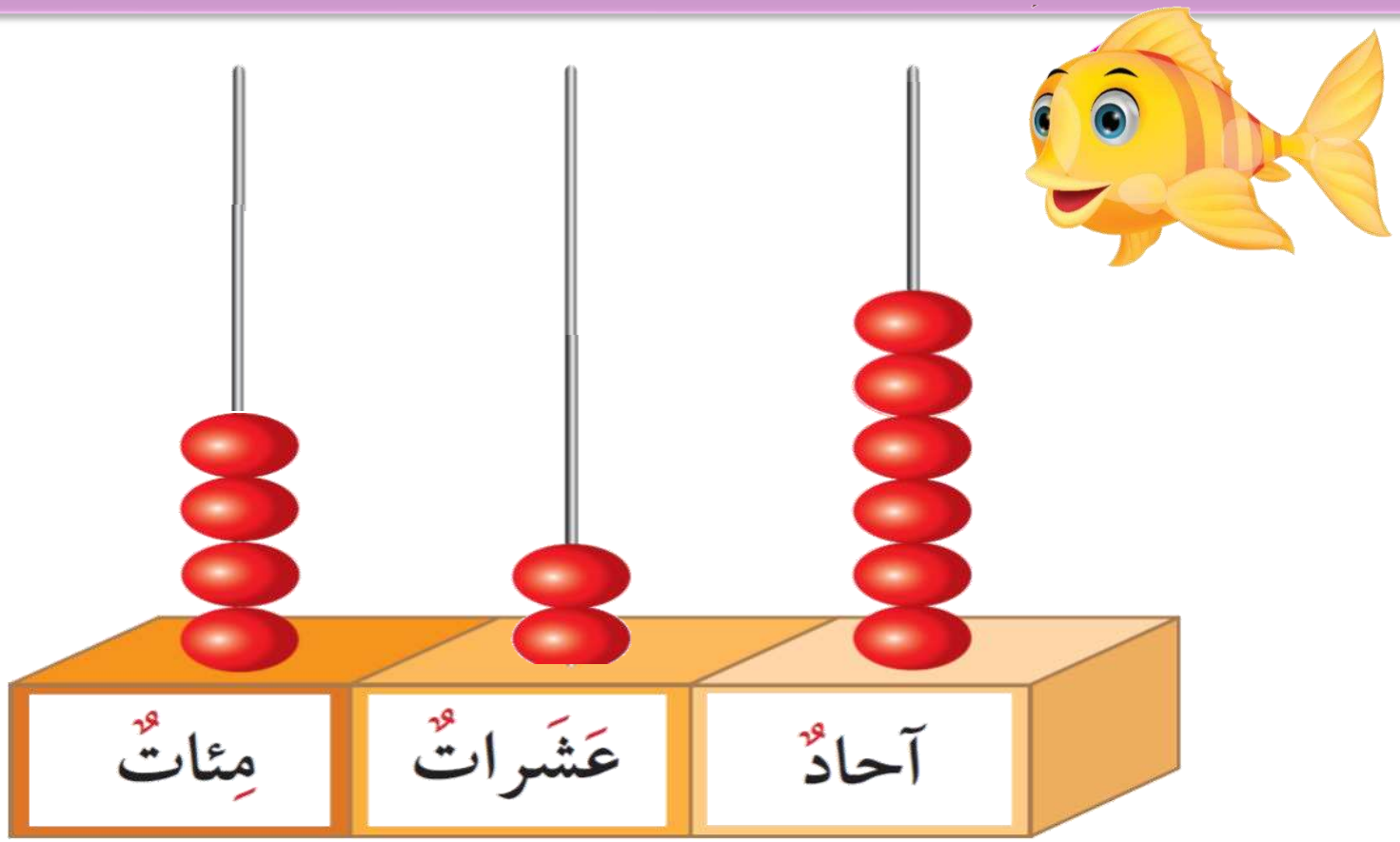

اكتب رمز العدد لكل مما يلي

ثلاثمئة و سبعة _____

مئتان و أربعة عشر _____

ستمئة و ثلاثون _____

اكتب رمز العدد لكل مما يلي

خمسمئة _____

اثنان و أربعون _____

٦ + ٢٠ + ٧٠٠ _____

اكتب رمز العدد لكل مما يلي

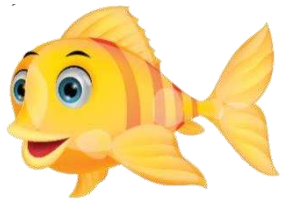

١ + ٨٠ + ٩٠٠ _____

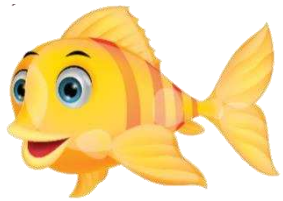

٥٠ + ٤٠٠ _____

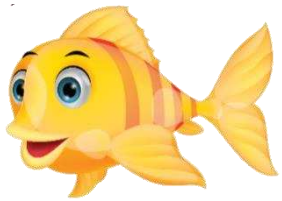

٣٠٠ + ٣ _____

ما القيمة المكانية للرقم ٤

في كل من الاعداد التالية ؟

٤٩٠

١٤٢

٧٤

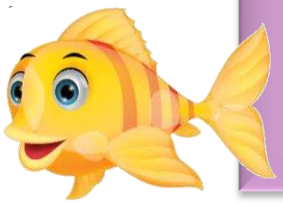

إذا كان أكبر عدد مكون رمزه من ثلاثة

أرقام مستخدماً الأرقام ٦ ، ٤ ، ٩

هو ٩٦٤ ، فإن أصغر عدد مكون رمزه

من تلك الأرقام هو

مثل العدد ١٢٣ على الشبكة

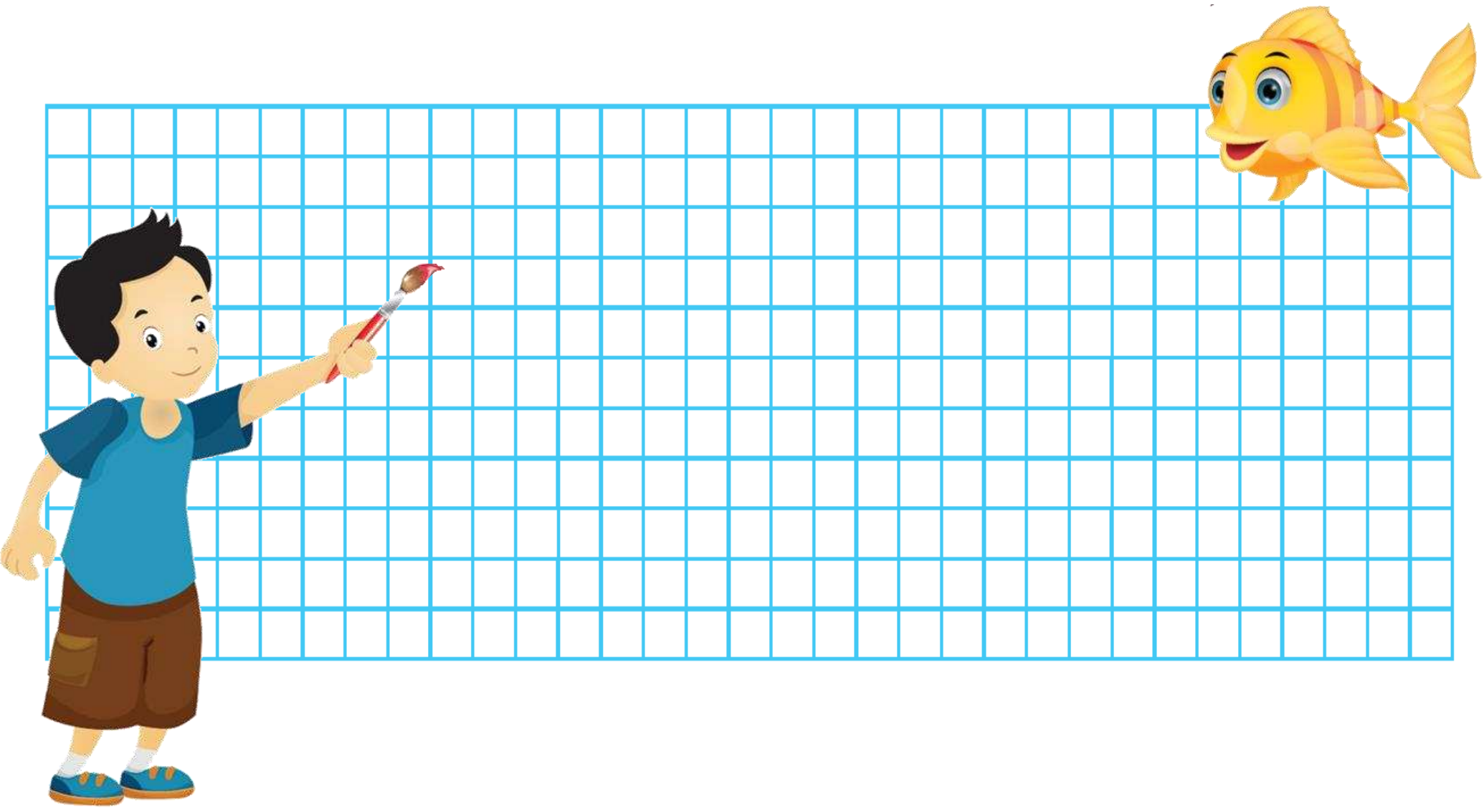

مثل خالد العدد ٩٩٩ باستخدام قطع

دينيز ، ثم أضاف 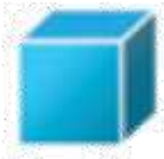 .

فما هو عدد الناتج ؟

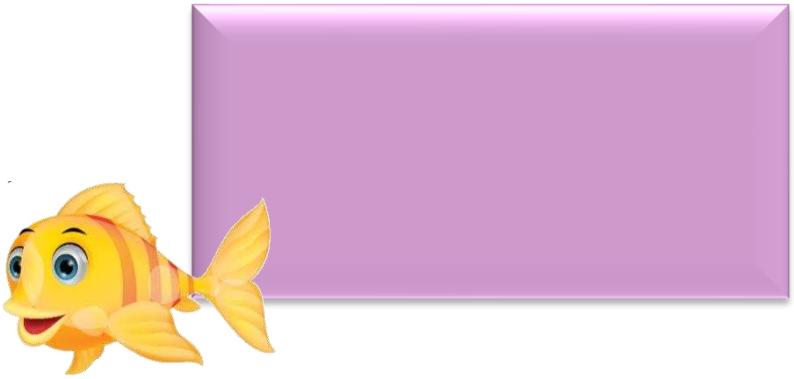

- العدد التسلسلي (قبل ، بعد ، بين)

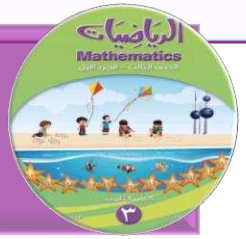

بند (١-٢)

أكمل سلسلة الأعداد التالية

٤٠١ ٤٠٢ ٤٠٥

أكمل سلسلة الأعداد التالية

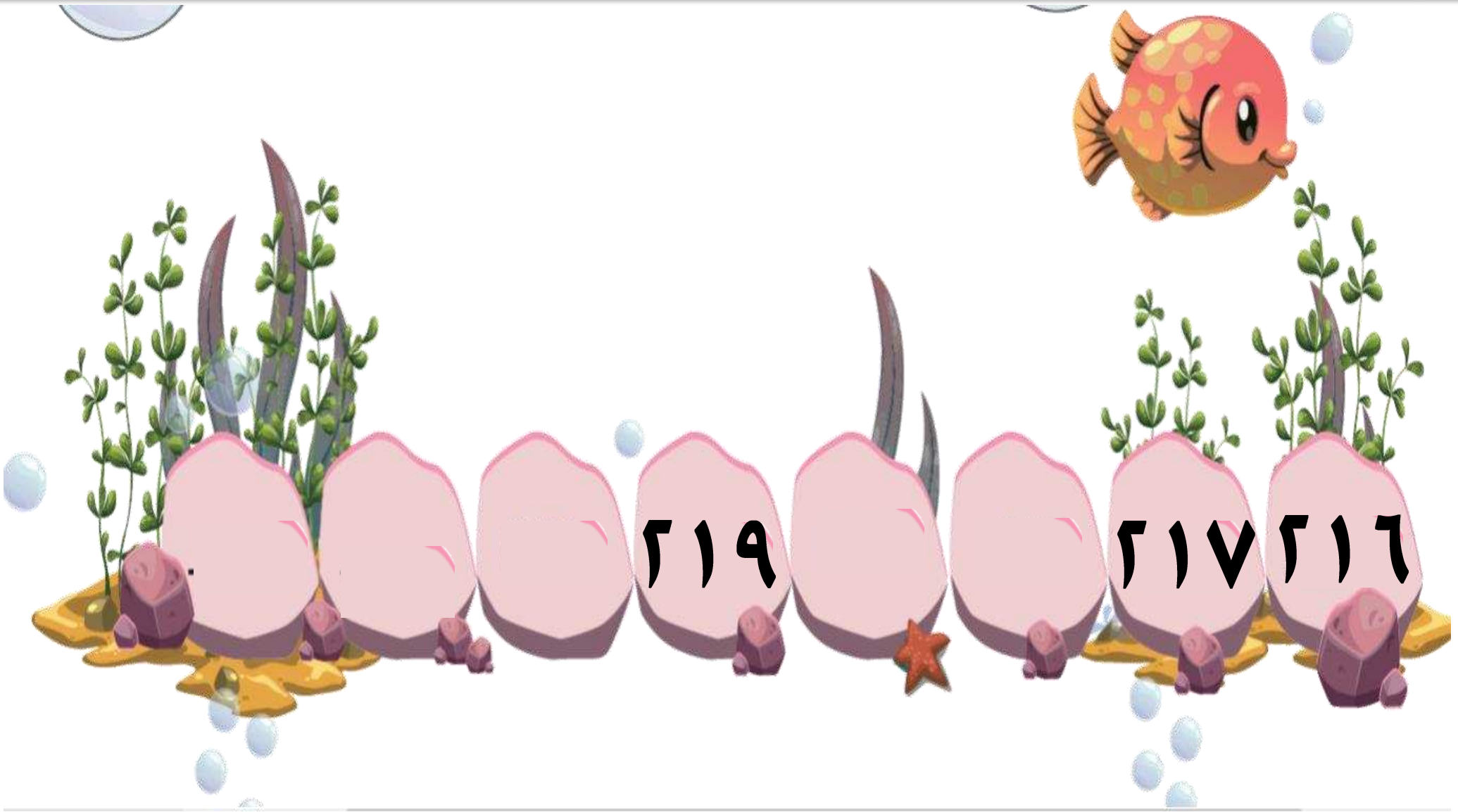

أكمل سلسلة الأعداد التالية

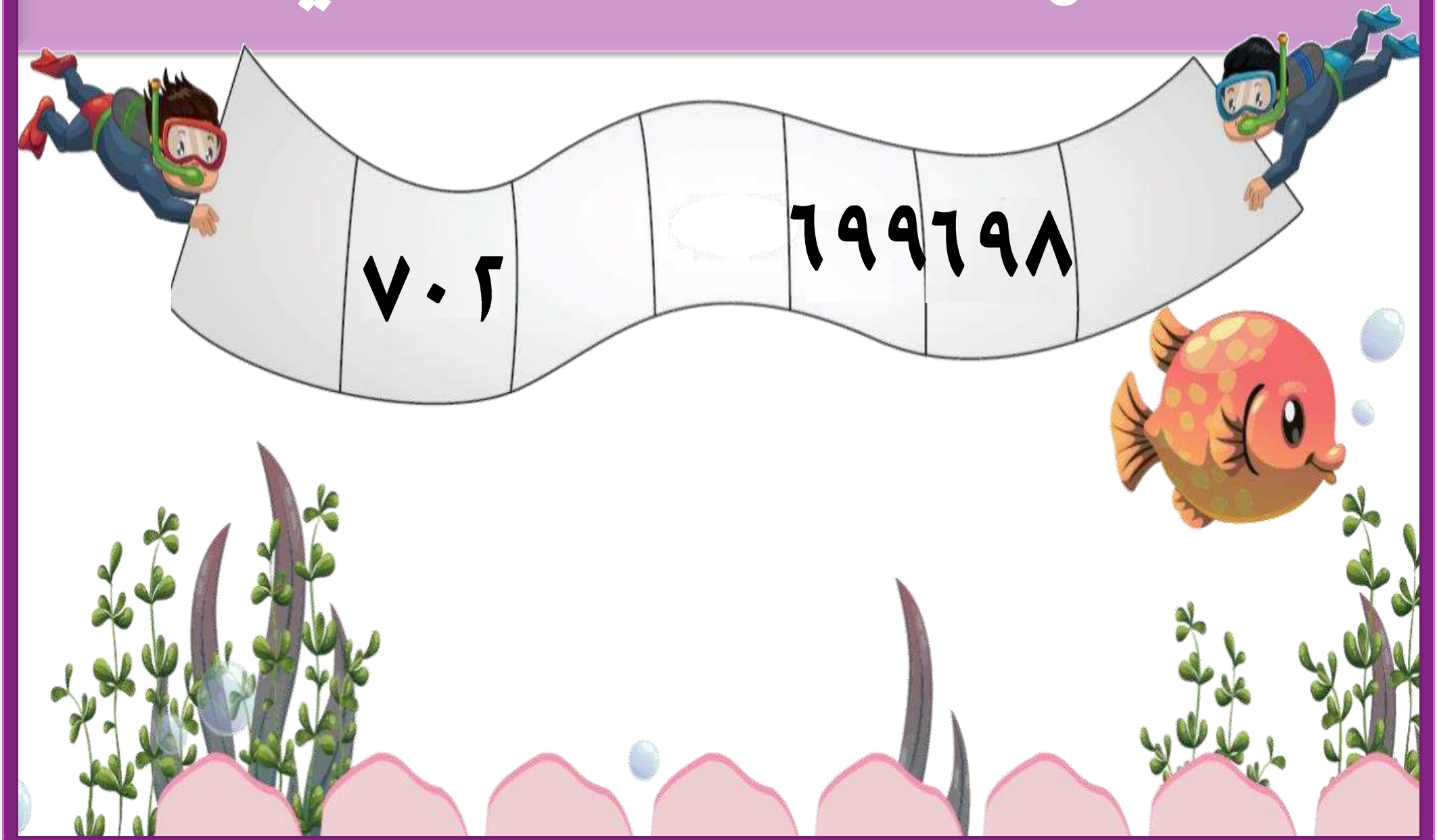

اكتب ثلاثة اعداد تأتي مباشرة بعد:

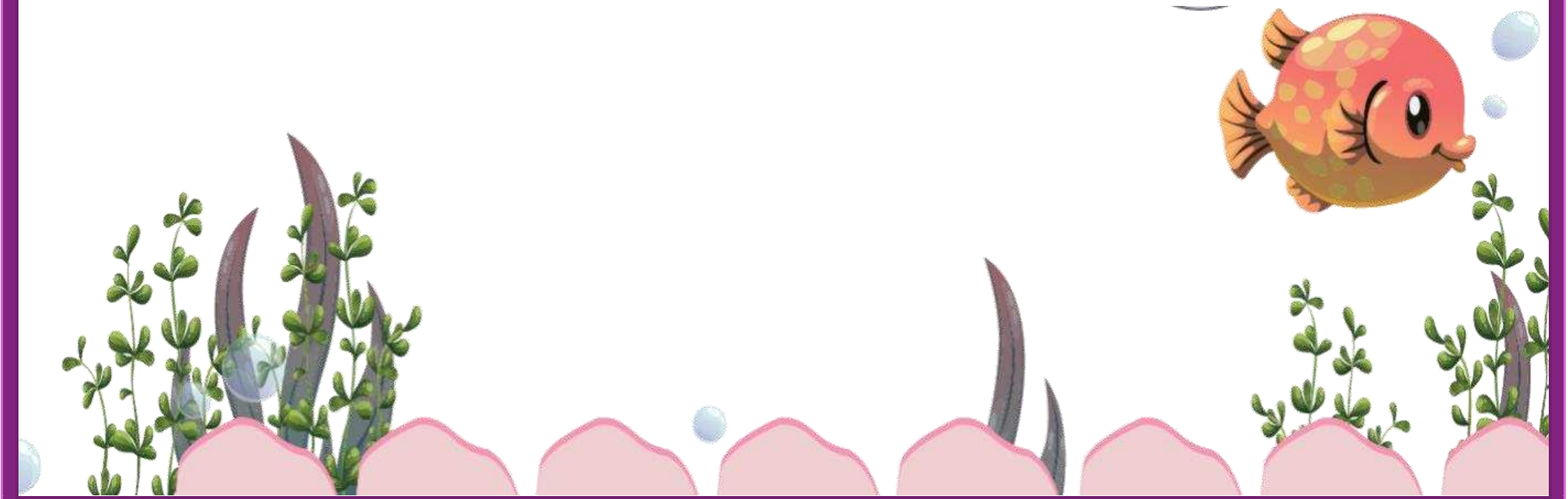

٦٠٠، _____ ، _____ ، _____

اكتب أعداد تأتي بين :

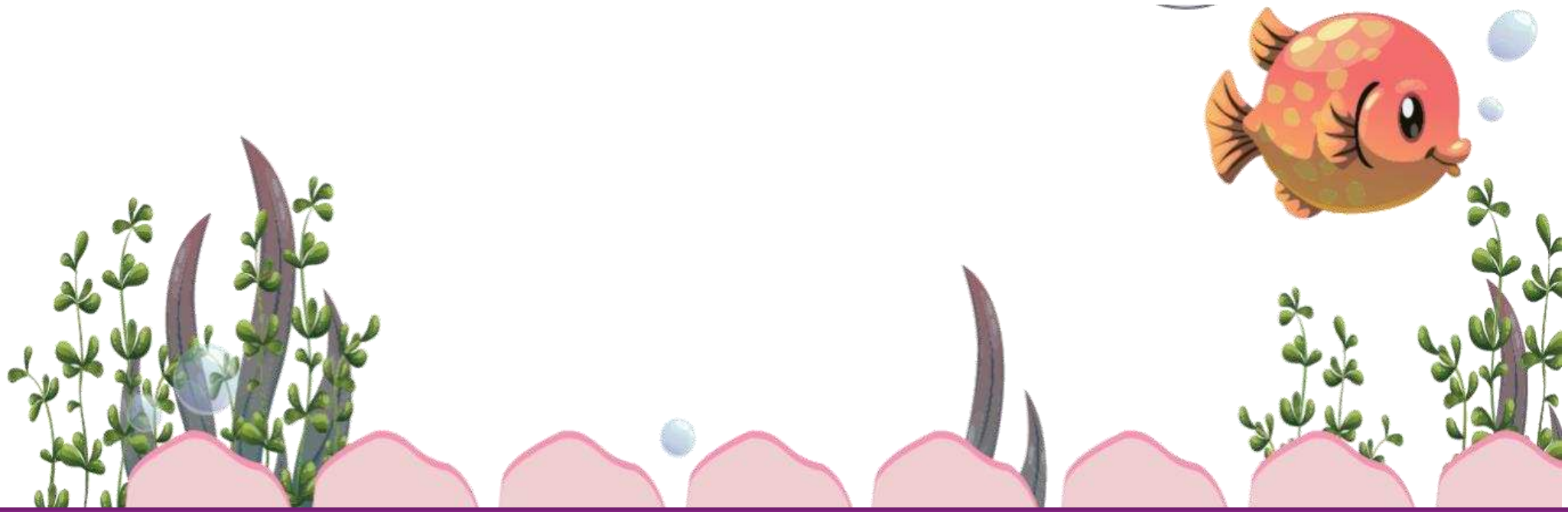

٤٧٨ ، ____ ، ____ ، ٤٨٢

اكتب ثلاثة أعداد تأتي مباشرة قبل :

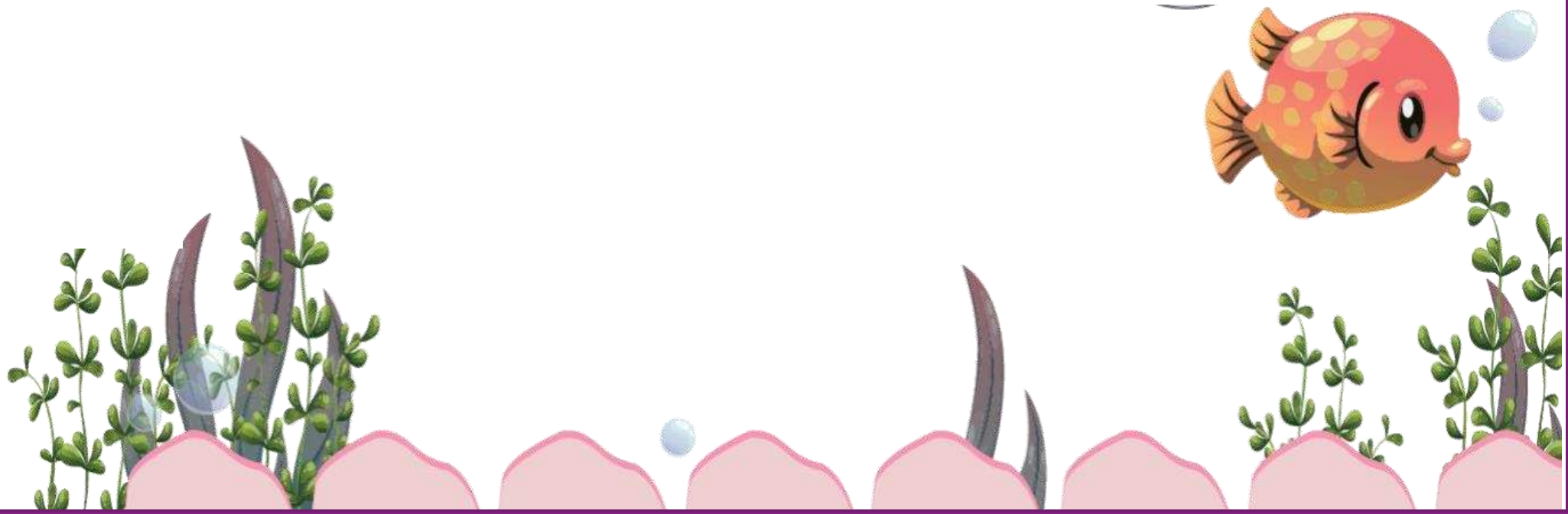

٨٢٣ ، ____ ، ____ ، ____

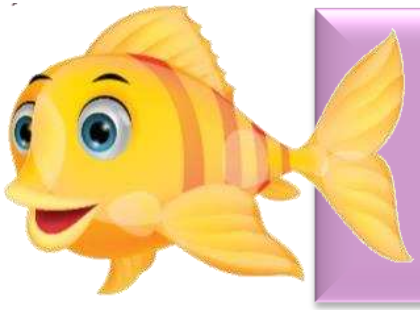

قرأ أحمد الصفحة ٢١٣ من كتاب أعماق البحار و٤ صفحات قبلها مباشرة .

ما أرقام الصفحات التي قرأها ؟

• مقارنة الاعداد وترتيبها

بند (١- ٣)

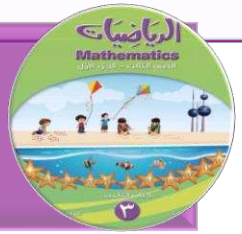

رتب الأعداد من الاكبر الى الاصغر

(تنازلياً)

١٦٥ ، ٢١٤ ، ٣٥٦

_____ ، _____ ، _____

رتب الأعداد من الاكبر الى الاصغر

(تنازلياً)

٤١٠ ، ٤٠٢ ، ٤٩٠ ، ٤٠٤

_____ ، _____ ، _____ ، _____

رتب الأعداد من الاصغرالى الاكبر

(تنازلياً)

٣٥ ، ٦٥٠ ، ٧٠٥

_____ ، _____ ، _____

رتب الأعداد من الأصغر الى الاكبر

(تصاعدياً)

٦٧٩ ، ٥٨١ ، ٩٨٩ ، ٧١٤

_____ ، _____ ، _____ ، _____

• التقريب إلى أقرب عشرة / مئة

بند (١ – ٤)

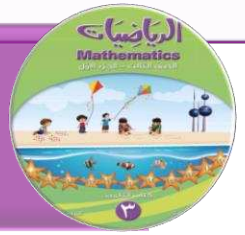

قرب إلى أقرب عشرة .

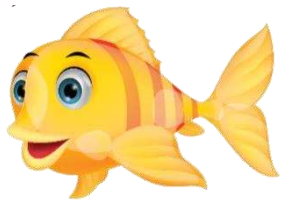

٧ ≈

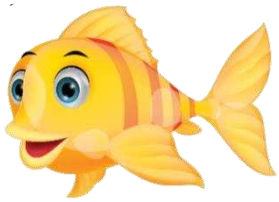

٨٤ ≈

قرب إلى أقرب عشرة .

٢٠٣ ≈

٩١٦ ≈

قرب إلى أقرب مئة .

٨٢ ≈

٧٢٣ ≈

قرب إلى أقرب مئة .

٦٩١ ≈

١٤٥ ≈

اكتب ٣ أعداد تقرب إلى العدد ٥٠٠

عند تقريبها لأقرب مئة .

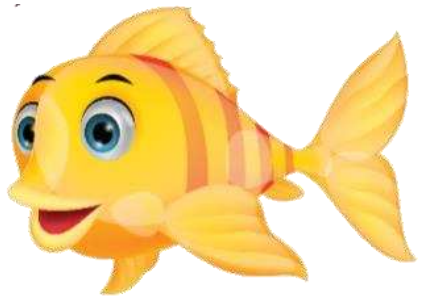

تضع حشرة ٢٠٠ بيضة تقريباً ، هل يمكن أن يكون العدد الدقيق ٢٠٤ بيضة ؟ وضح اجابتك .

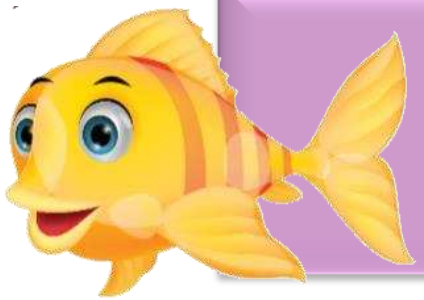

قربت كل من نور وحصة سعر الكعكة إلى أقرب عشرة .أيهما على صواب ؟ وضح اجابتك .

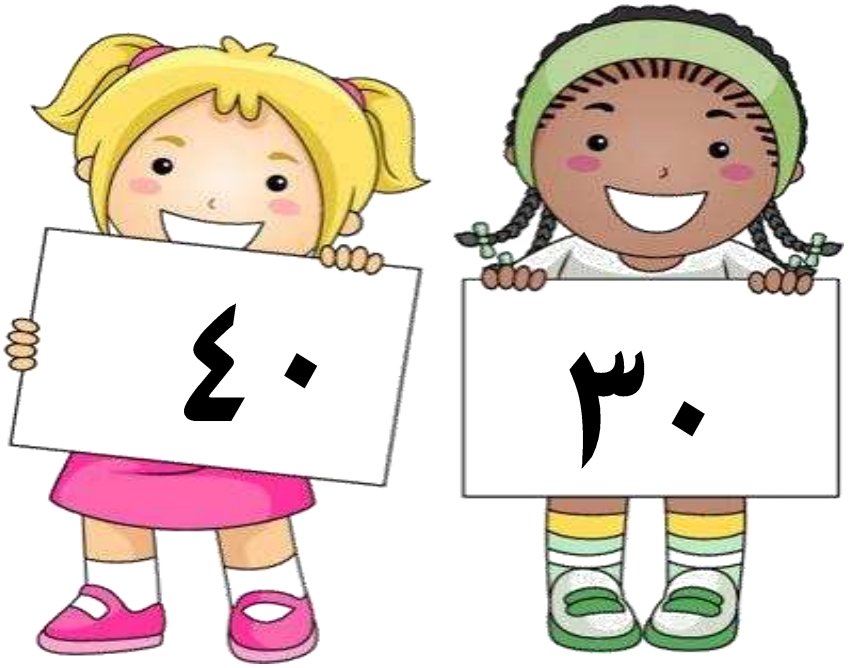

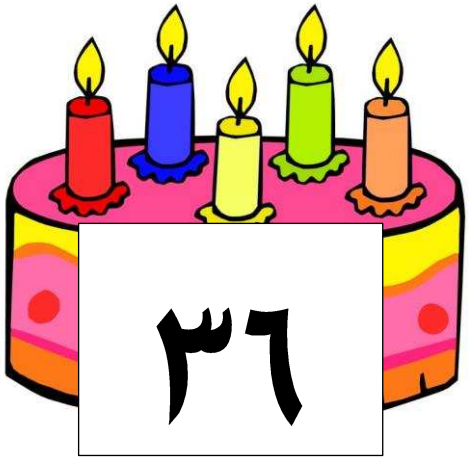

• مراجعة الوحدة الأولى

بند (١ – ٥)

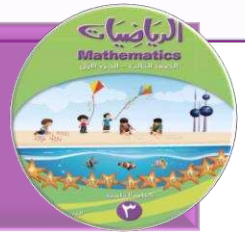

اكتب رمز العدد

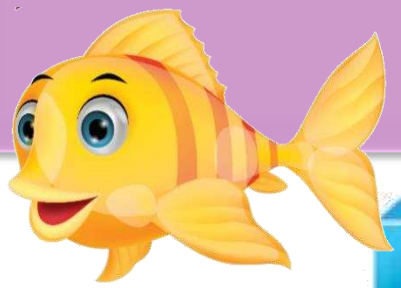

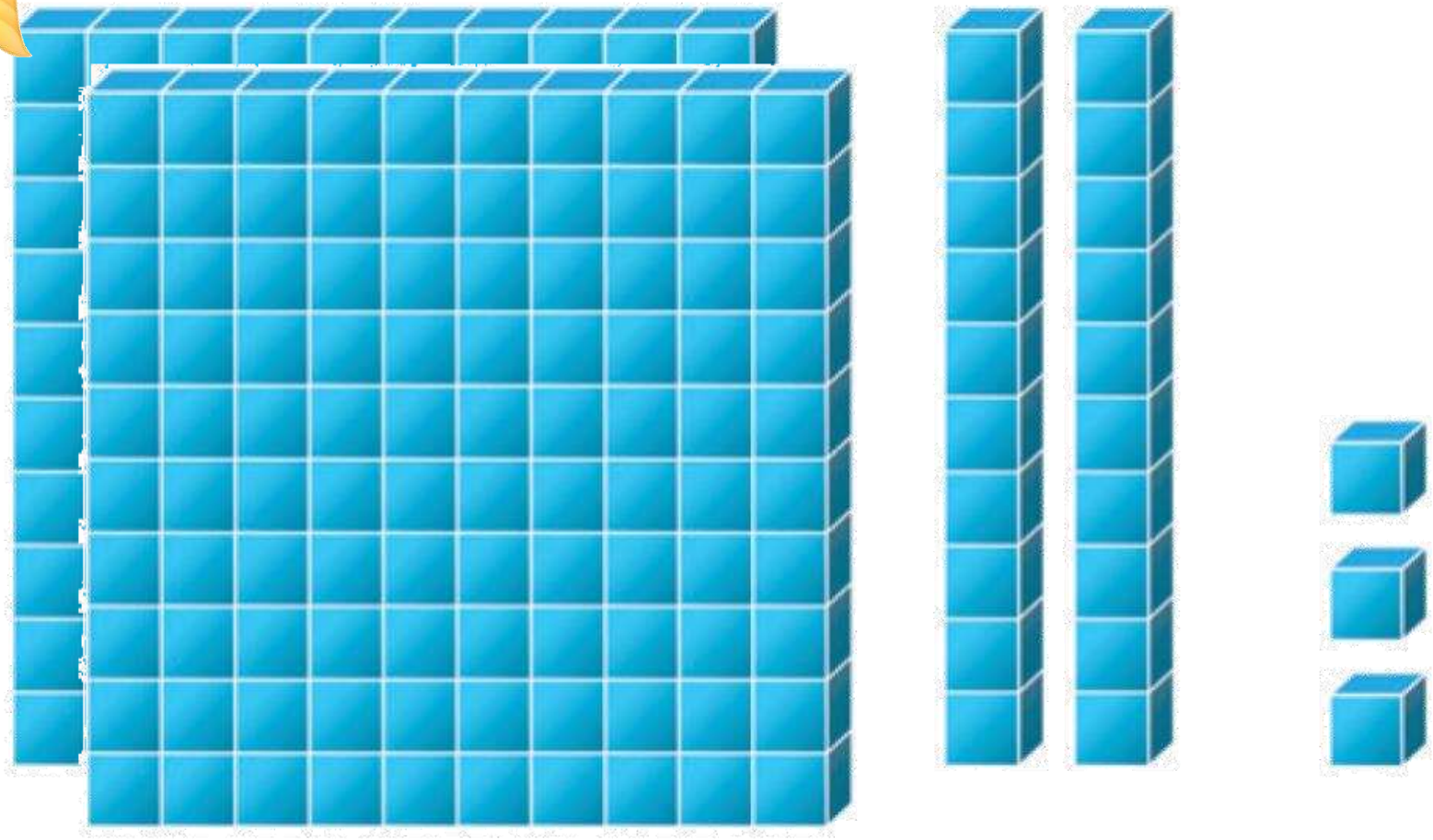

اكتب رمز العدد

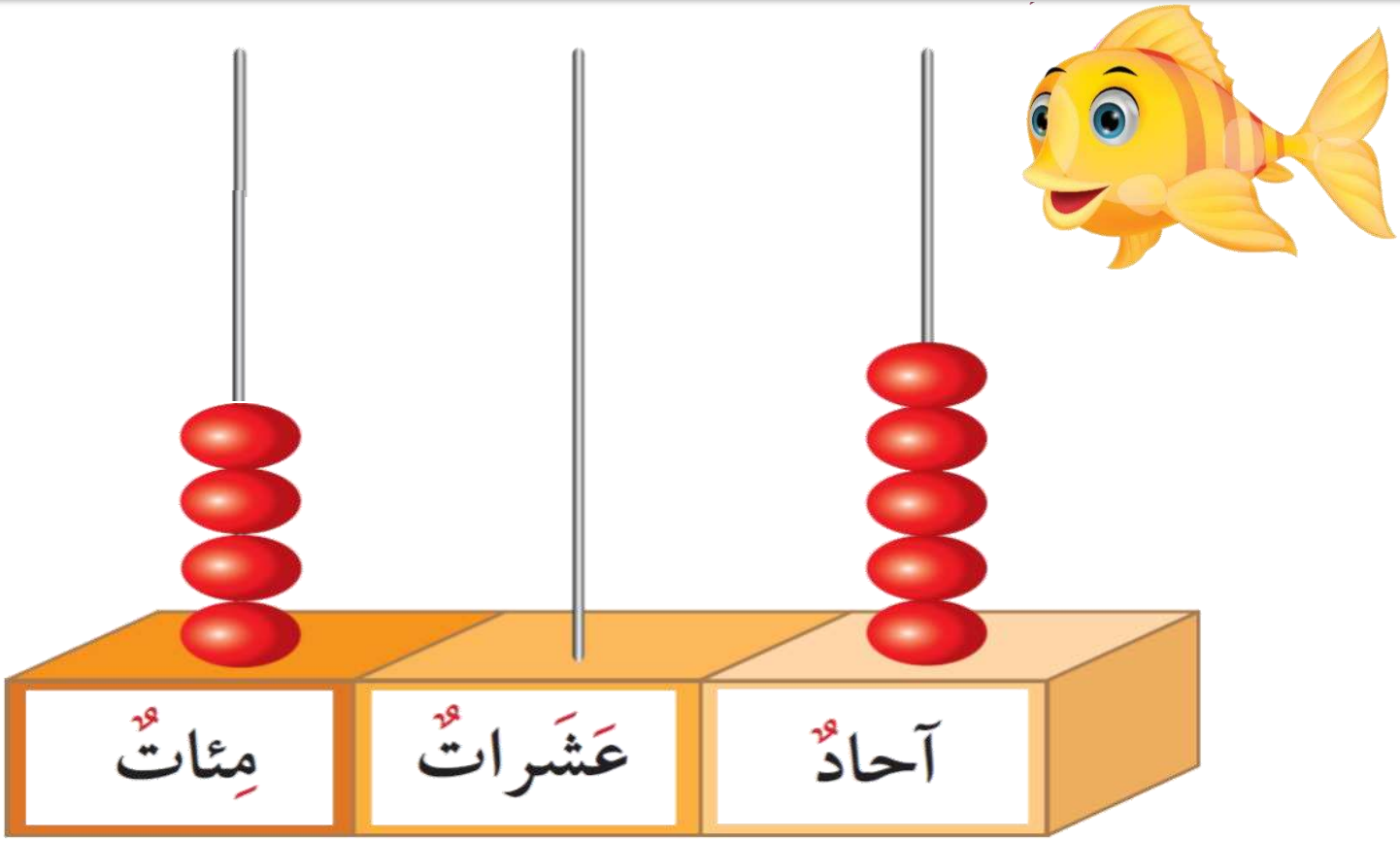

اكتب رمز العدد

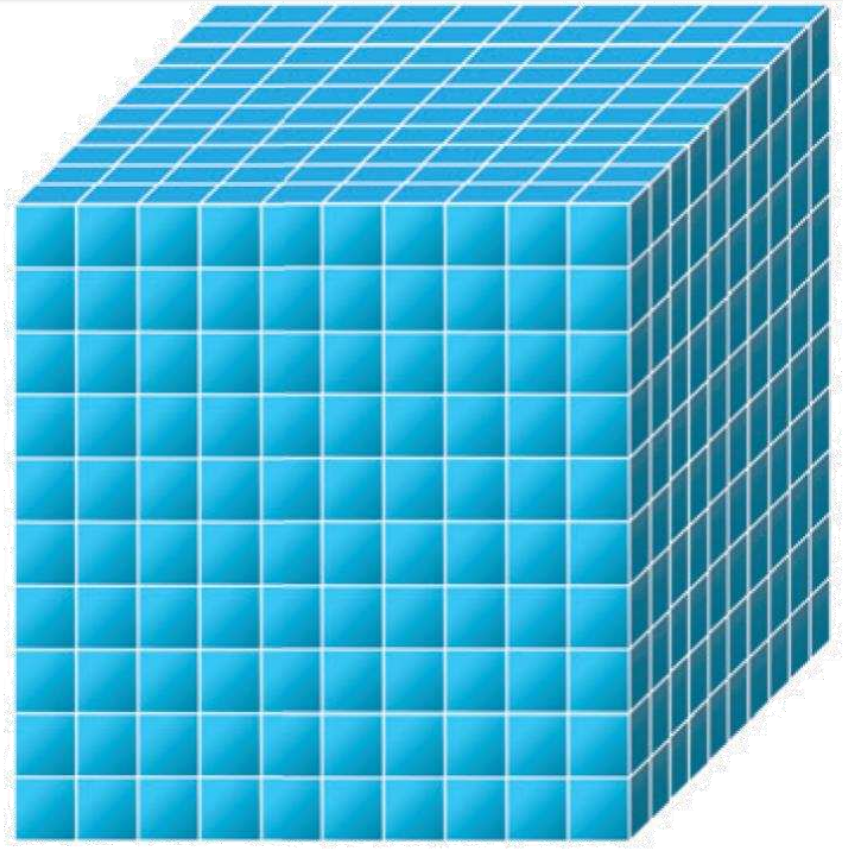

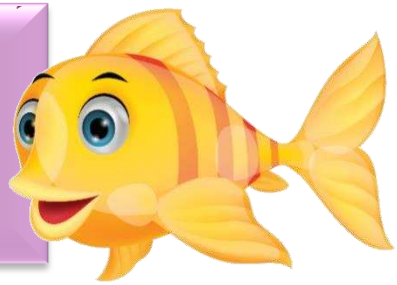

اكتب رمز العدد لكل مما يلي

خمسمئة وستة وتسعون

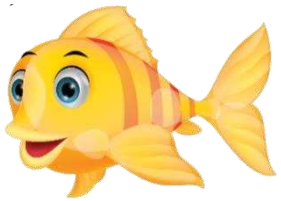

٥ + ٨٠٠

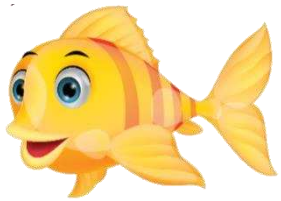

اكتب رمز أكبر عدد يمكن تكوينه

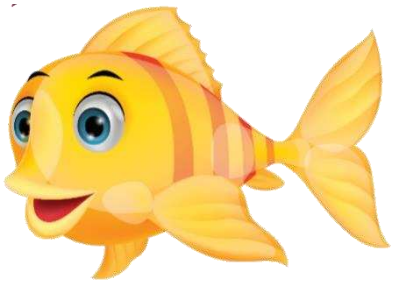

باستخدام الأرقام :

٣ ، ٧ ، ٠

رتب الأعداد من الاصغر الى الاكبر

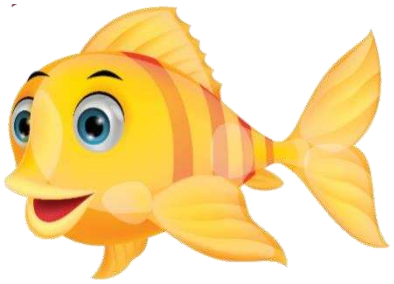

(تنازلياً)

٨٠٥ ، ٥٨٠ ، ٨٥٠

_____ ، _____ ، _____

اختر الإجابة الصحيحة بوضع ✓

رمز العدد ٣٠٠ + ٧٠ + ١ هو

٣٧١ ○

٧٣١ ○

١٧٣ ○

اختر الإجابة الصحيحة بوضع ✓

القيمة المكانية للرقم ٥ في العدد ٧٥٣ هو :

٥ ○

٥٠ ○

٥٠٠ ○

اختر الإجابة الصحيحة بوضع ✓

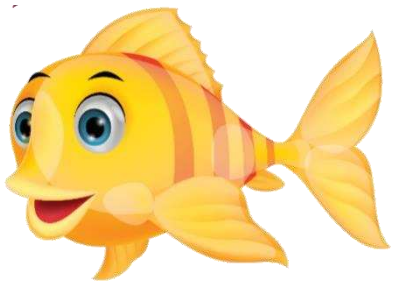

٨٩١ ≈ ■

مقرباً إلى أقرب مئة

٩٠٠ ○

٨٠٠ ○

٨١٠ ○

اختر الإجابة الصحيحة بوضع ✓

العدد الذي يقع بين العددين

١٣٩ ، ١٤١ هو العدد الممثل بالشكل :

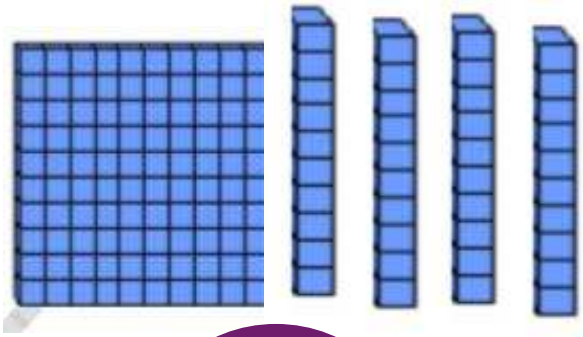

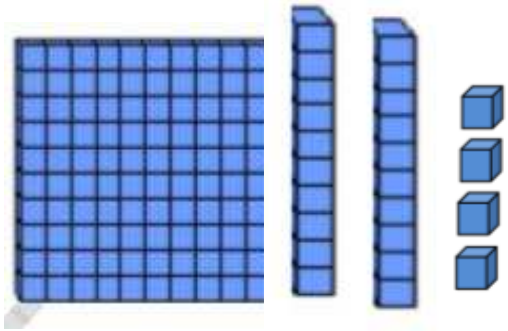

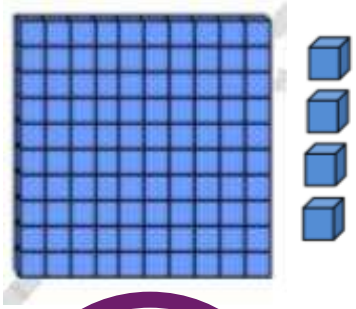

اختر الإجابة الصحيحة بوضع ✓

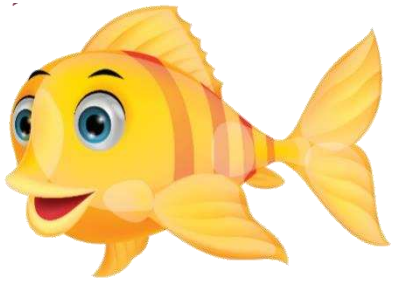

٤١٥ < ☐

٤٠٩ ○

٥١٠ ○

٦٢١ ○