حوط المجموعة التي تحوي عنصرين.

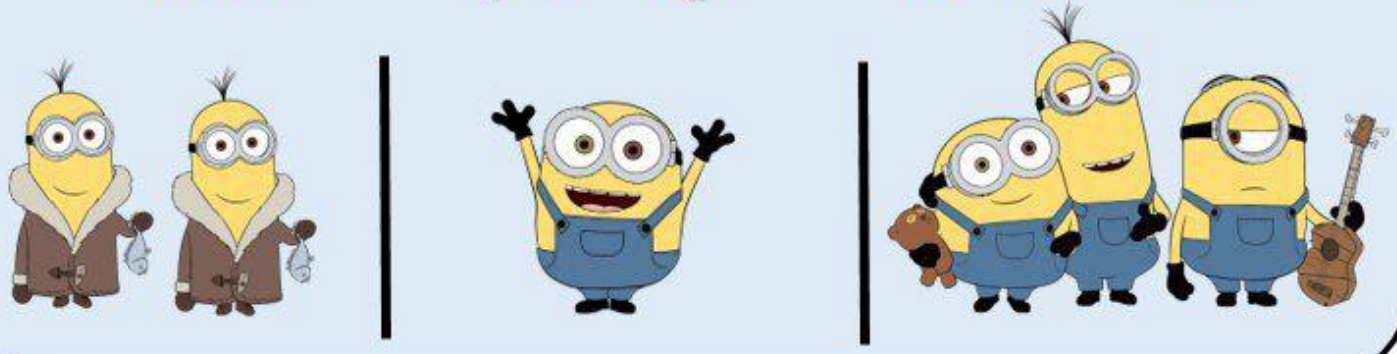

أكـمـل .

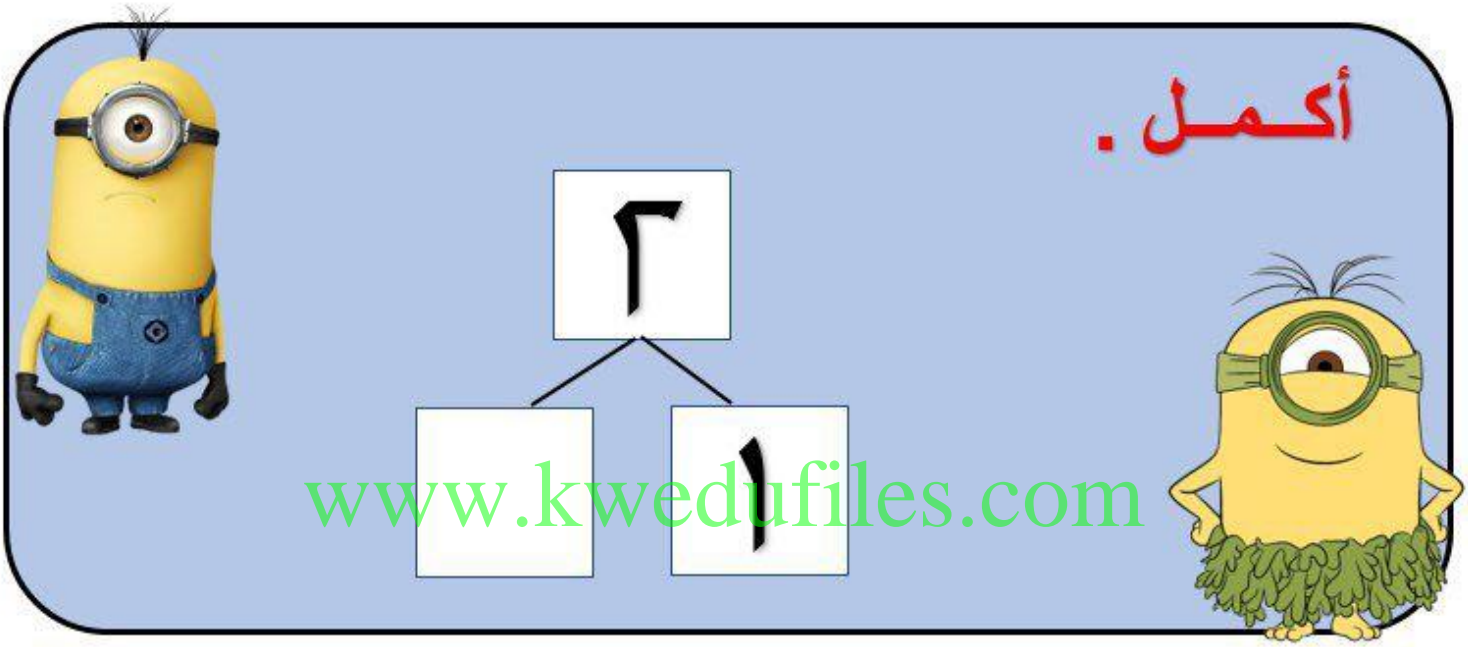

www.kwedufiles.com

اتبع النمط . حوط النمط التالي .

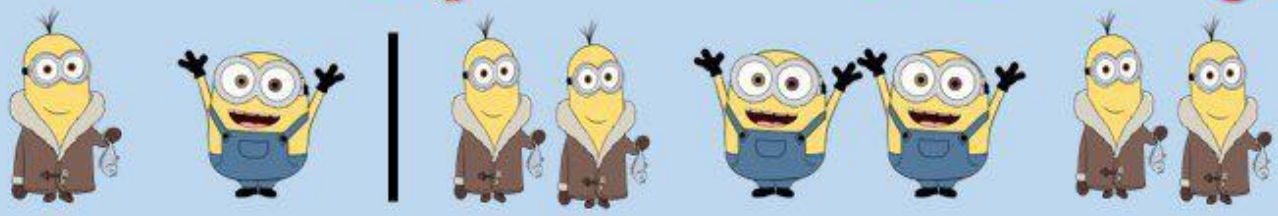

ارسم عنصرين . اكتب رمز العدد .

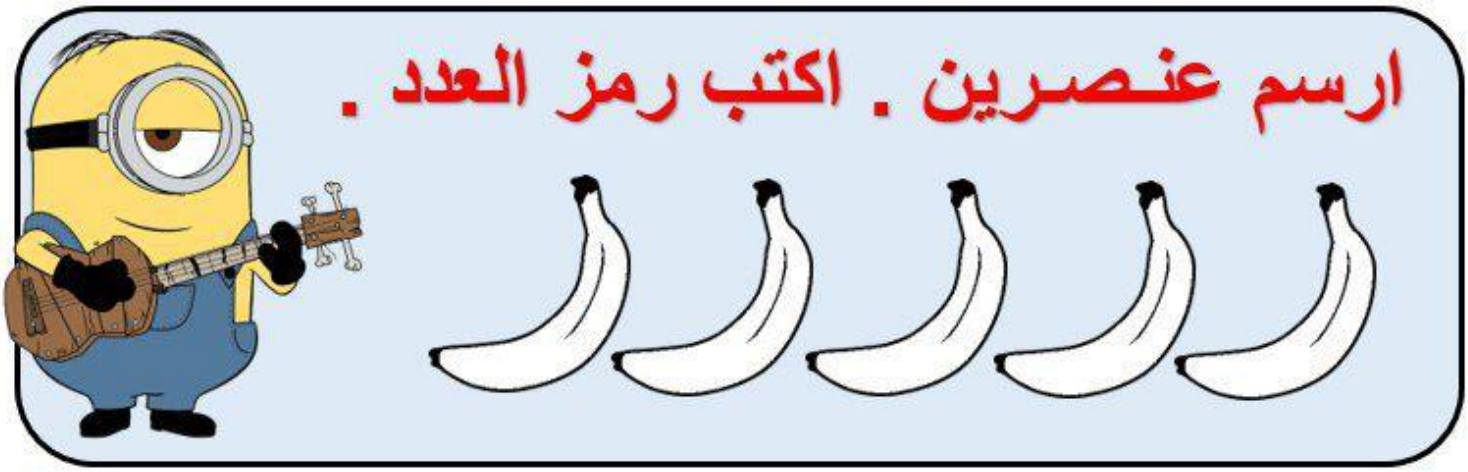

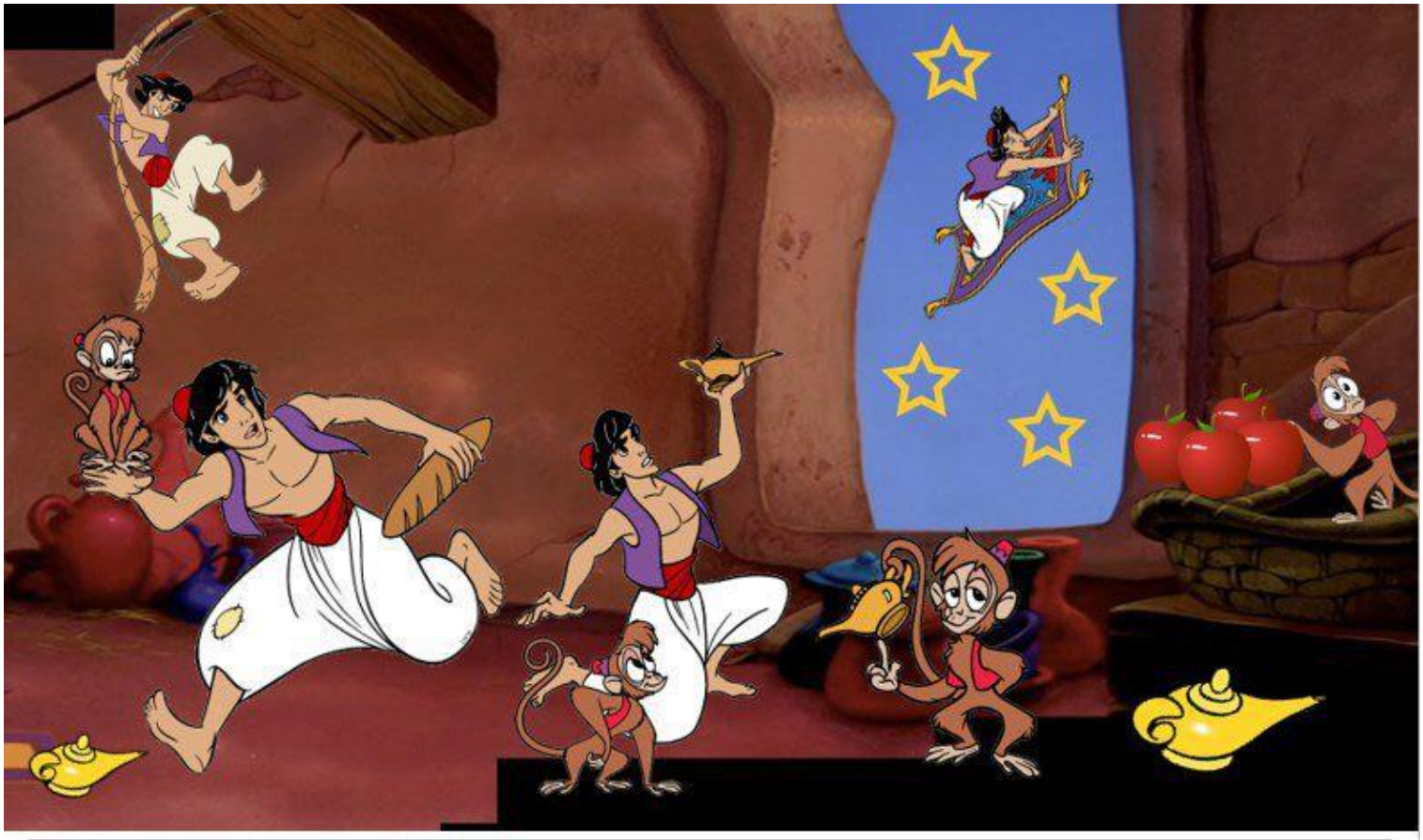

أكمل مستعيناً بالصورة أعلاه .

www.kwedufiles.com

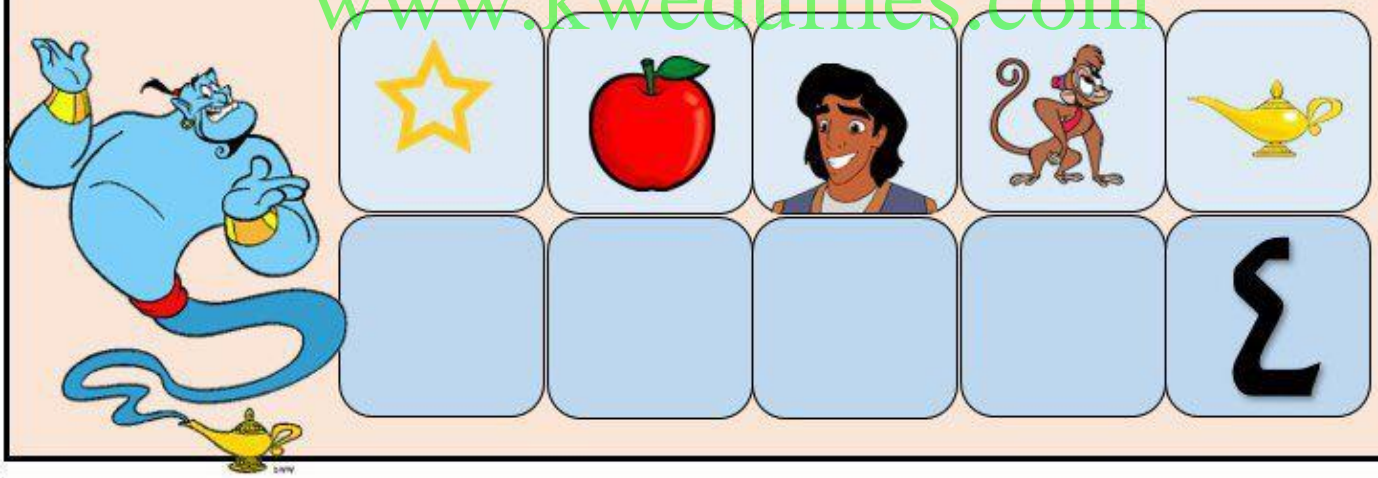

لون أربعة عناصر.

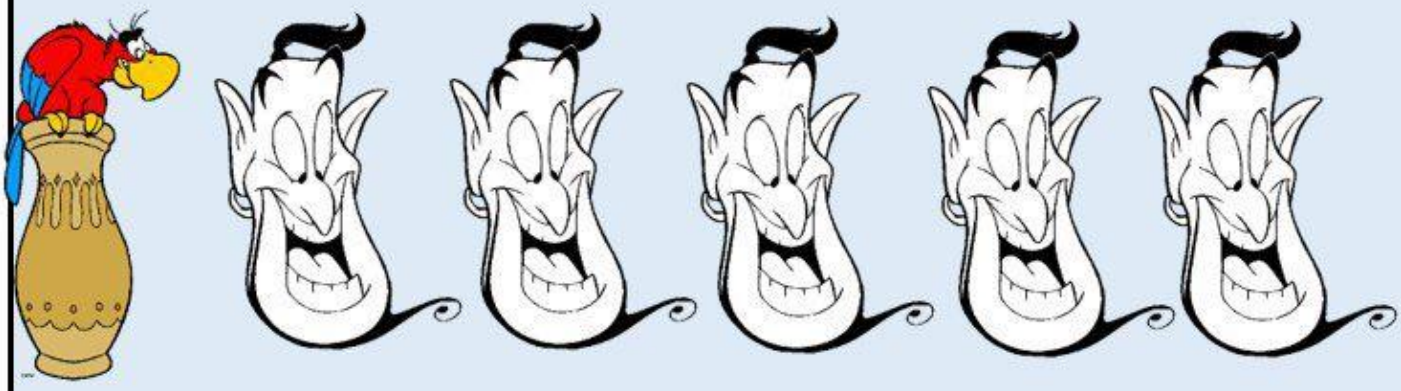

حوط المجموعة التي تحوي ثلاثة عناصر.

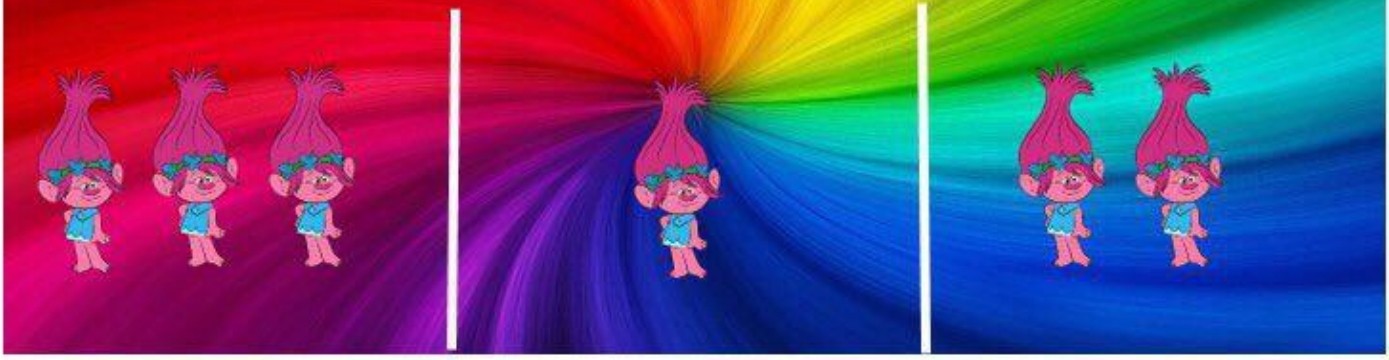

أكـمـل .

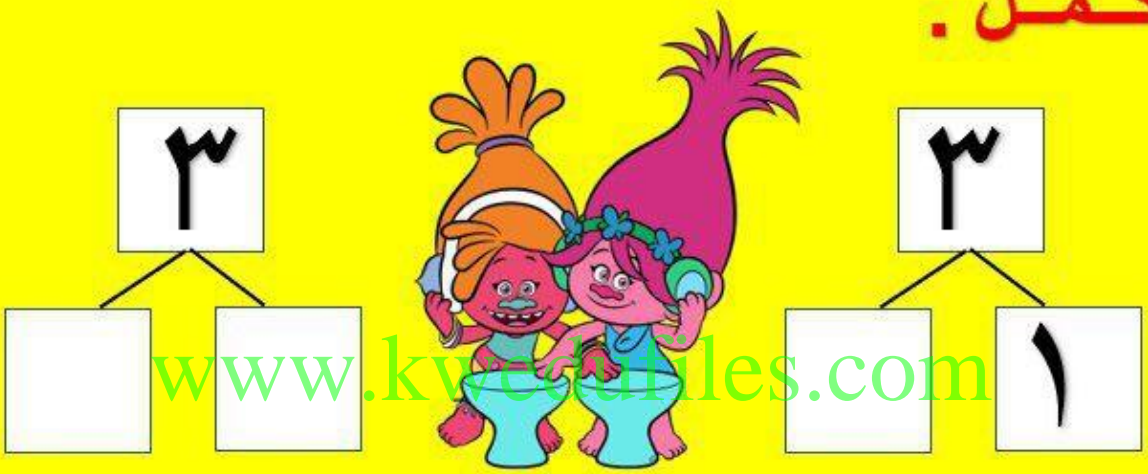

www.kwedufiles.com

اتبع النمط . حوط النمط التالي .

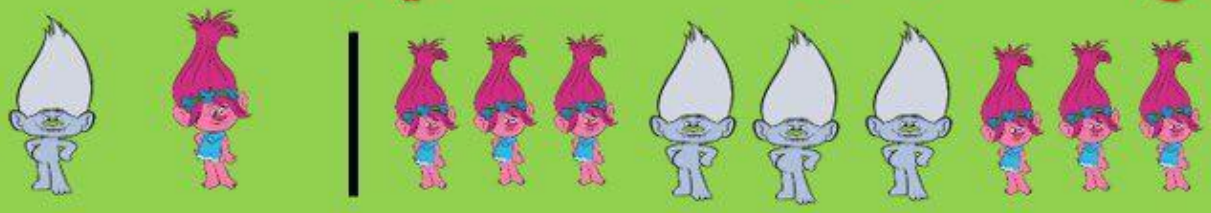

لون ثلاثة عناصر . اكتب رمز العدد .

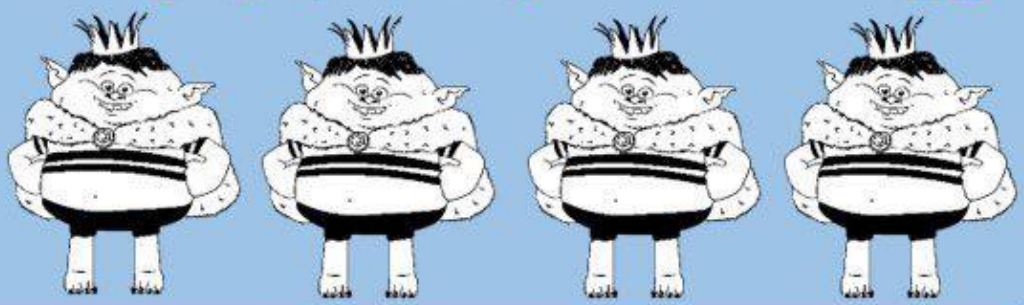

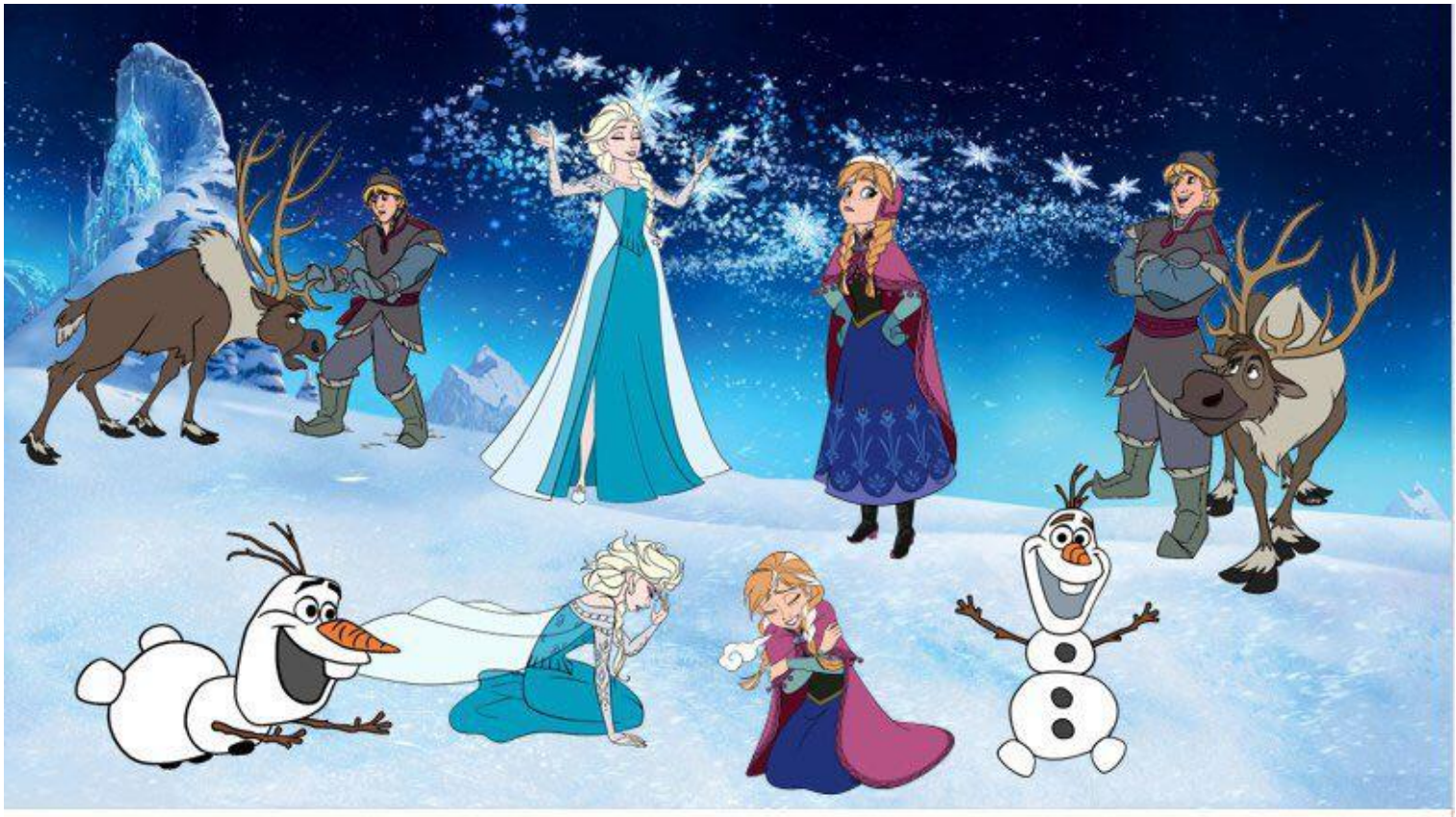

أكمل مستعيناً بالصورة أعلاه .

www.kwedufiles.com

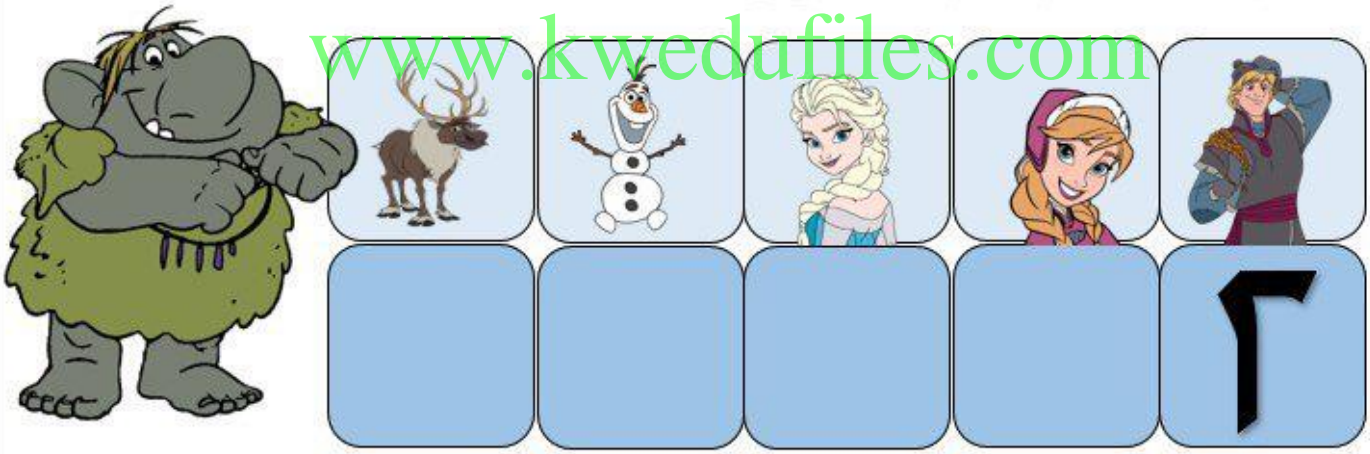

لون عنصرين اثنين في كل مجموعة .

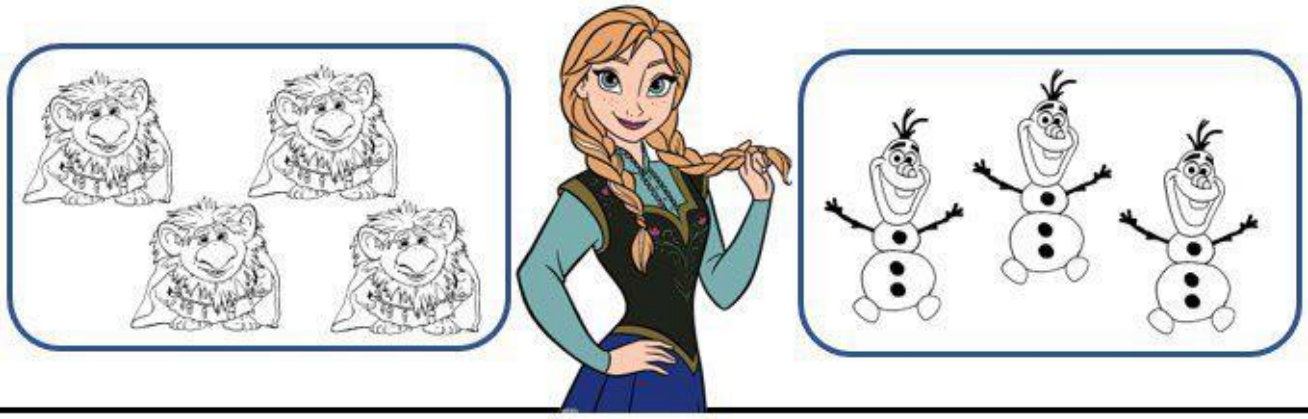

حوط الزهرة التي تحوي خمسة فراشات.

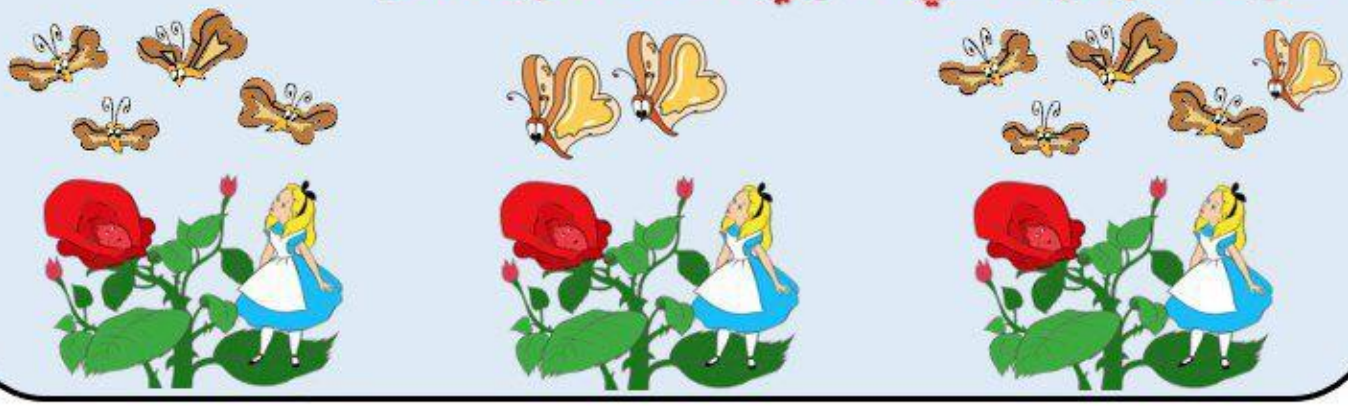

أكـمـل .

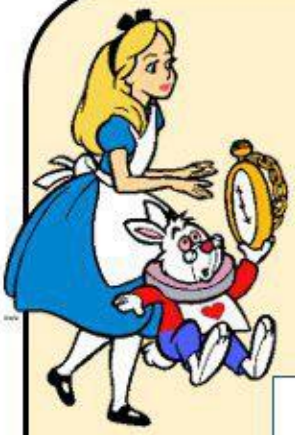

٥	٥	٥
١		
	٢	

www.kwedufiles.com

اتبع النمط . حوط النمط التالي .

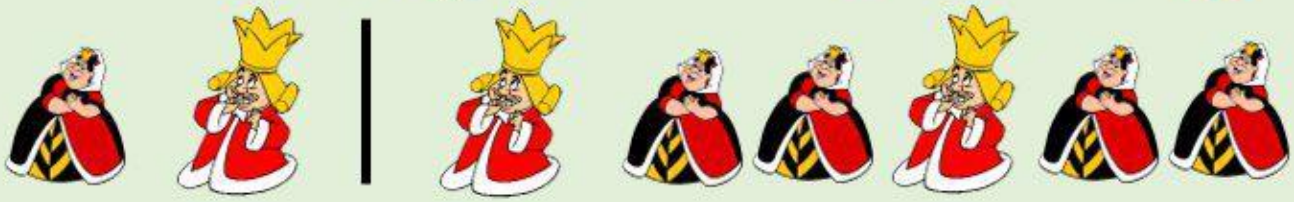

ارسم خمسة عناصر .اكتب رمز العدد .

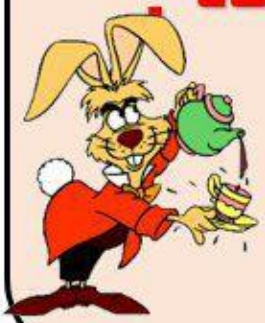

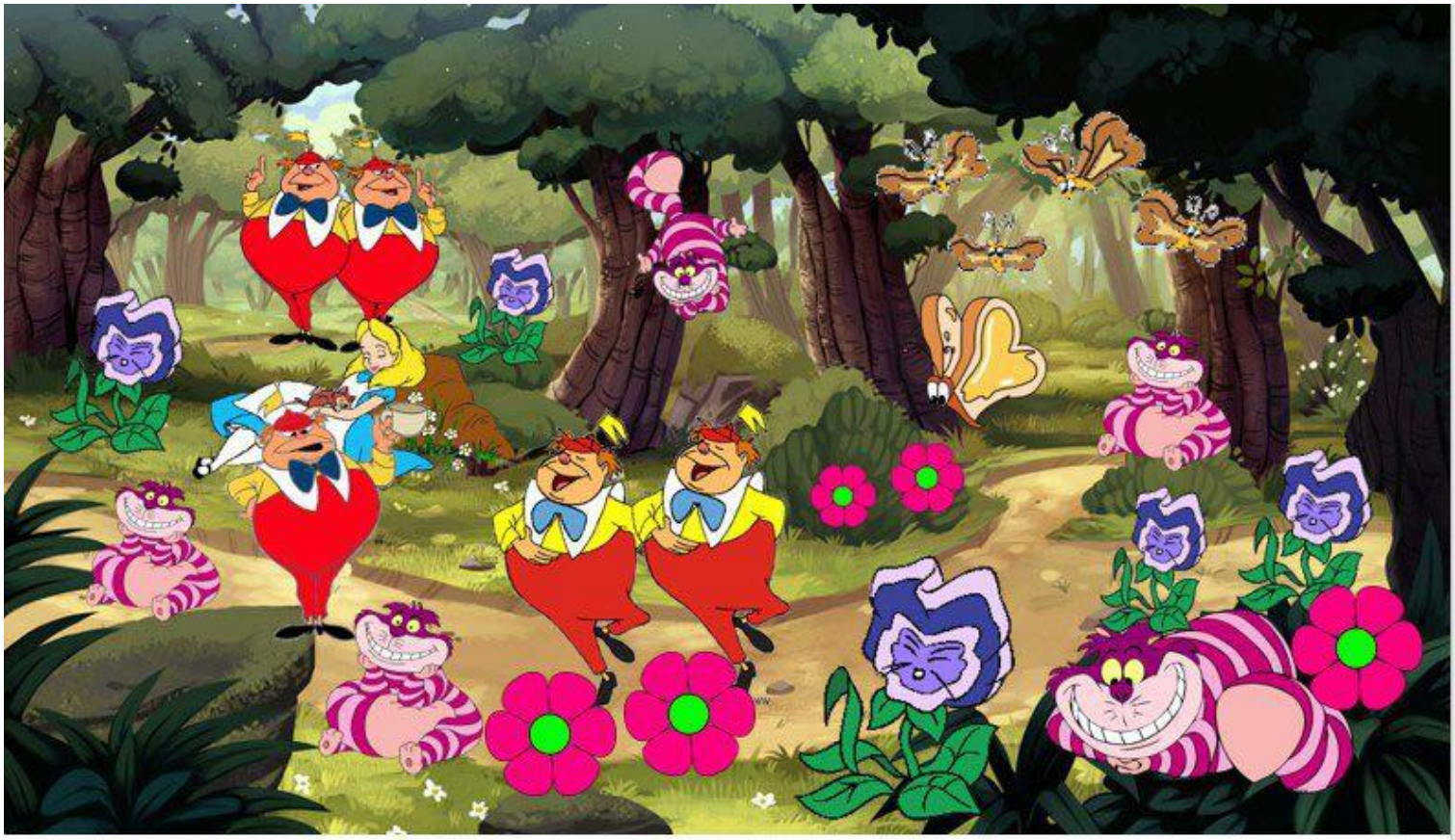

أكمل مستعيناً بالصورة أعلاه .

www.kwedufiles.com

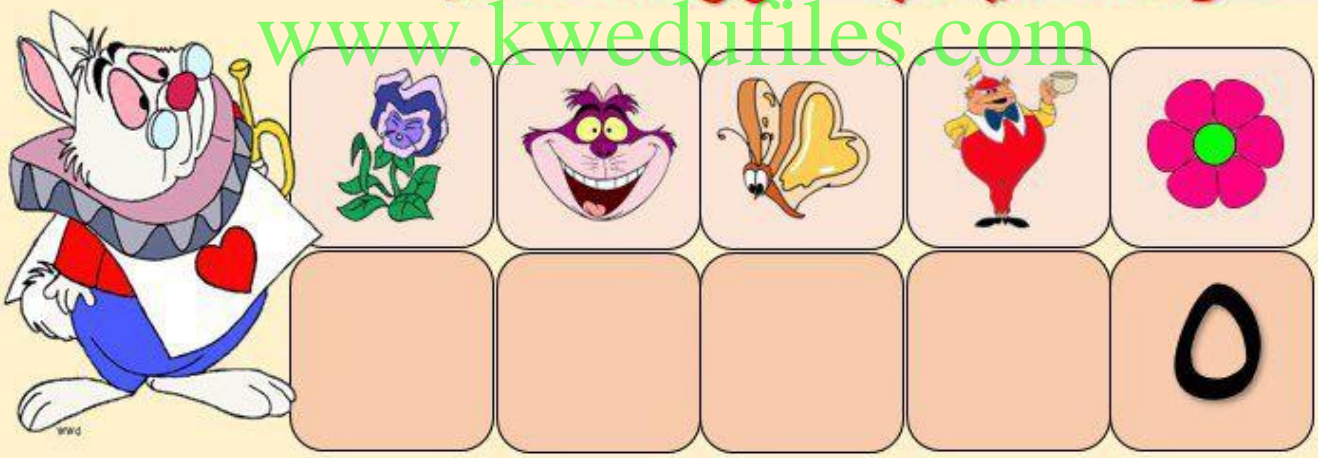

لون خمسة عناصر.

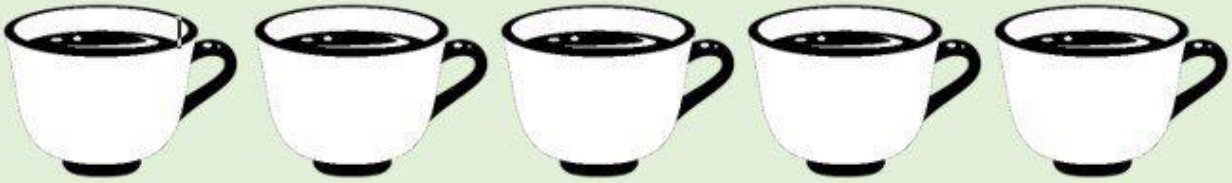

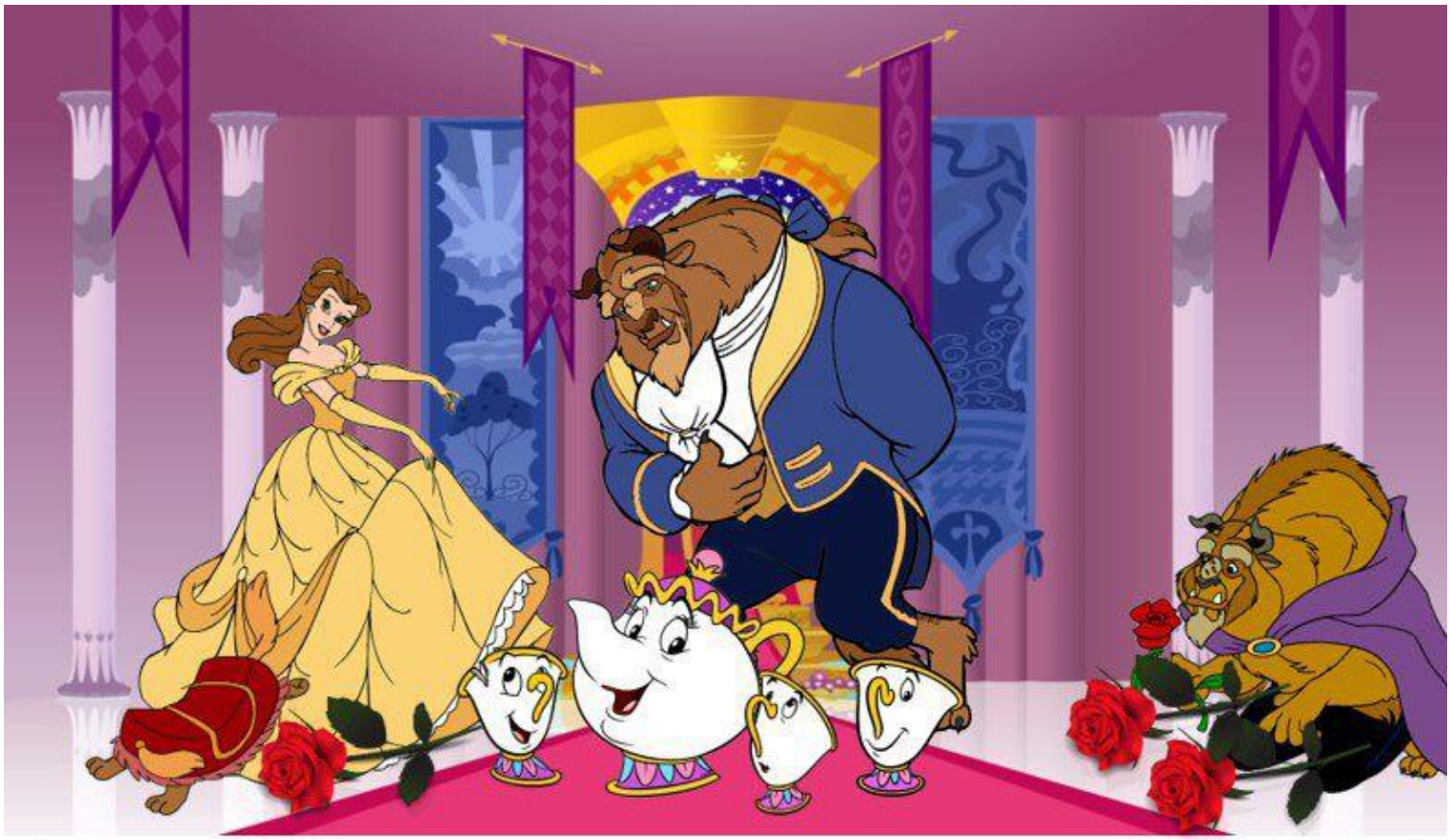

أكمل مستعيناً بالصورة أعلاه .

www.kwedufiles.com

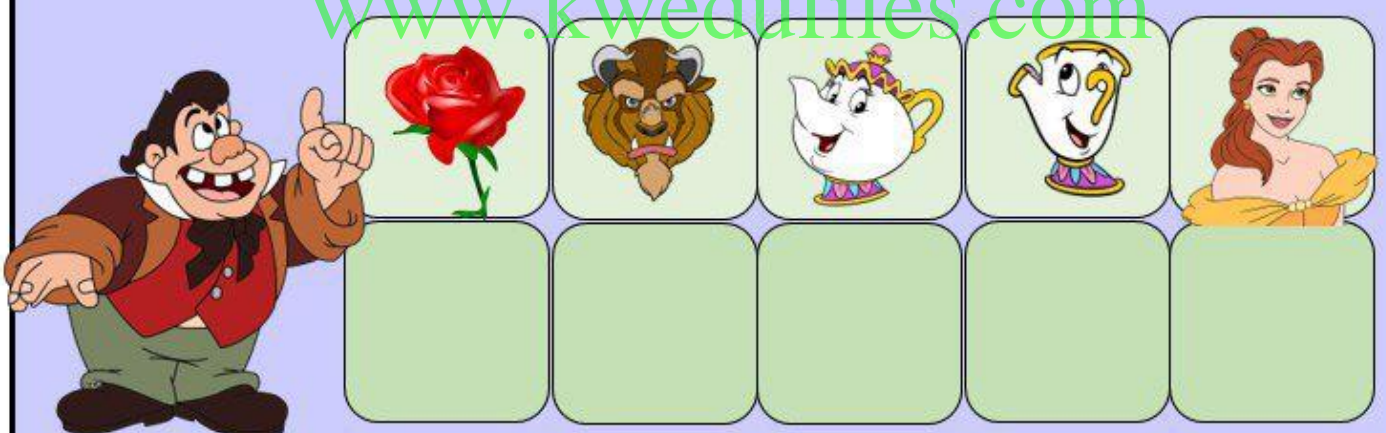

لون المربعات التي تدل على عناصر كل مجموعة.

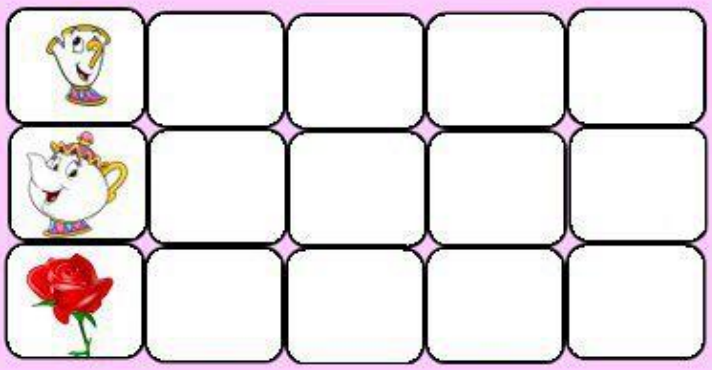

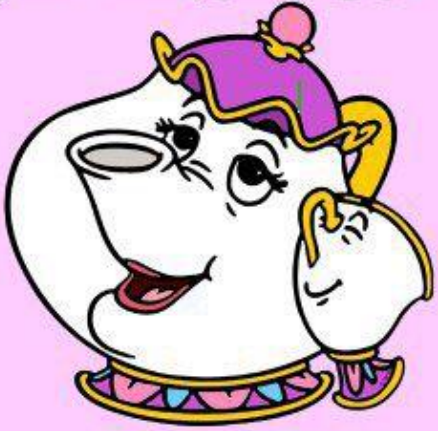

حوط الطبق الذي يحوي أربعة تفاحات.

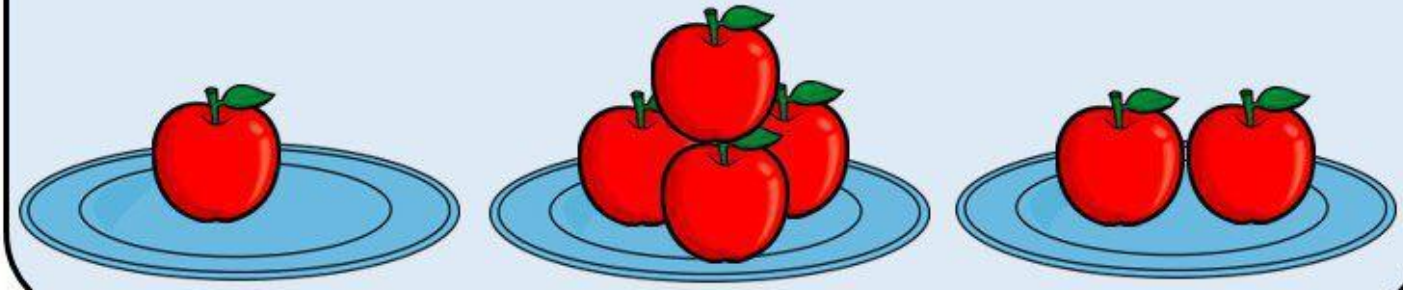

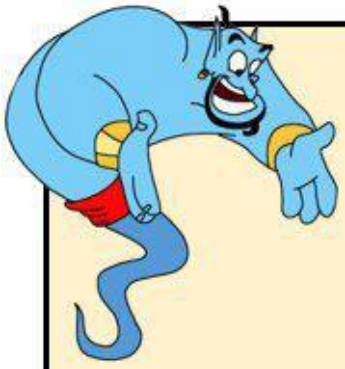

أكـمـل .

٤	٤	٤
٣	٢	

www.kwedufiles.com

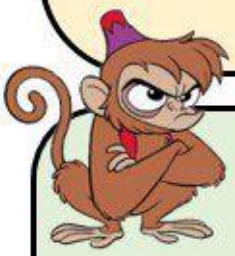

اتبع النمط . حوط النمط التالي .

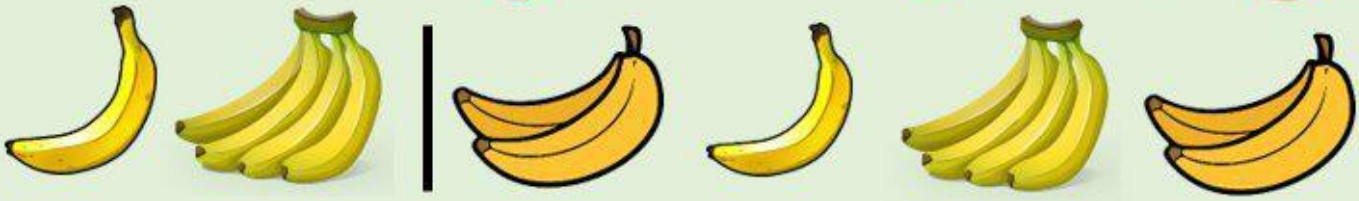

ارسم أربعة عناصر .اكتب رمز العدد .

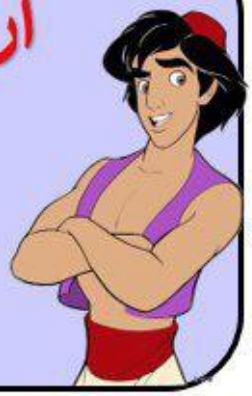

صل كل عدد بمكانه المناسب .

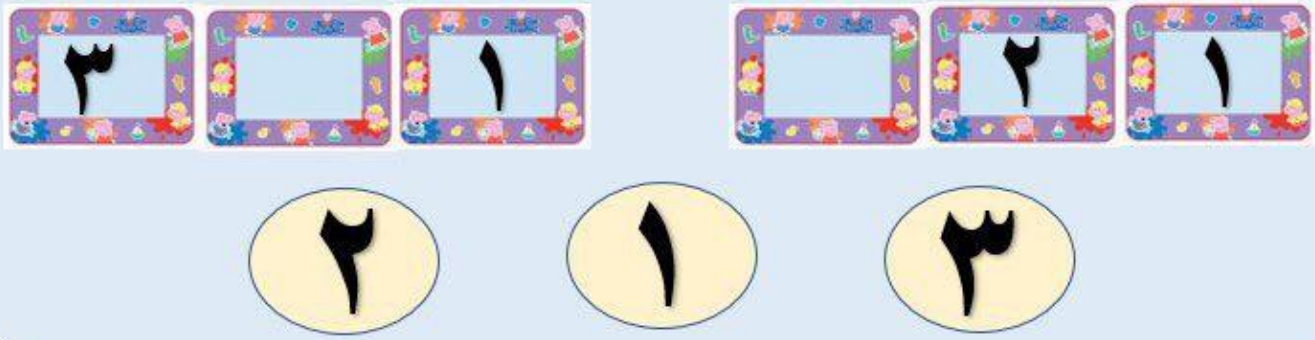

حدد موقع العدد ٣ على خط الأعداد

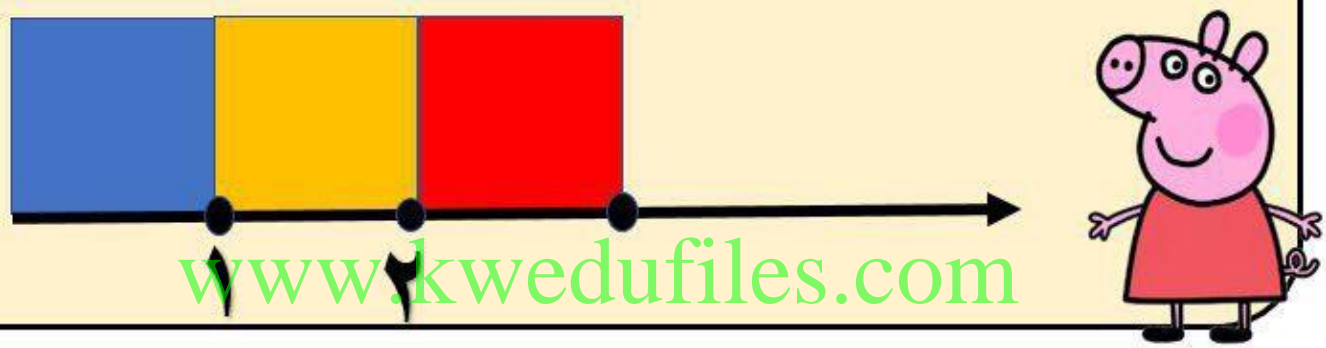

www.kwedufiles.com

استكمل رسم العناصر بحسب العدد الموضح رمزه .

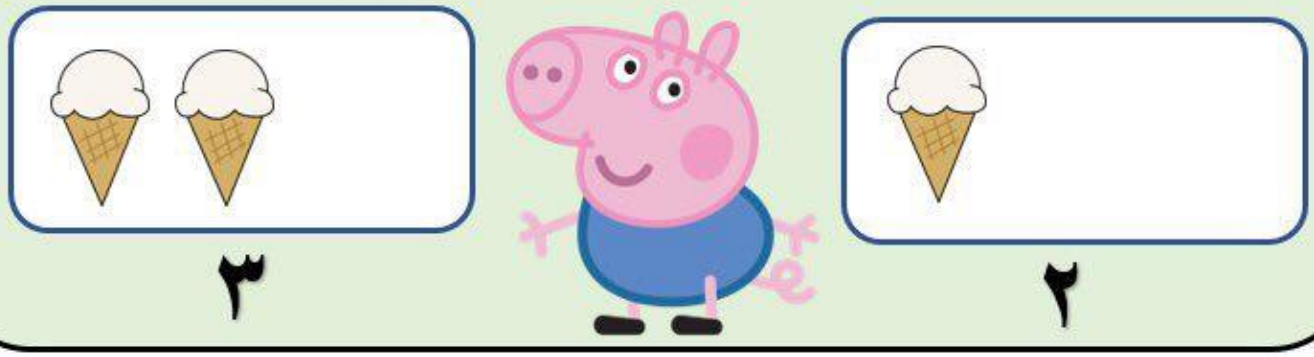

اتبع النمط . أكمل النمط .

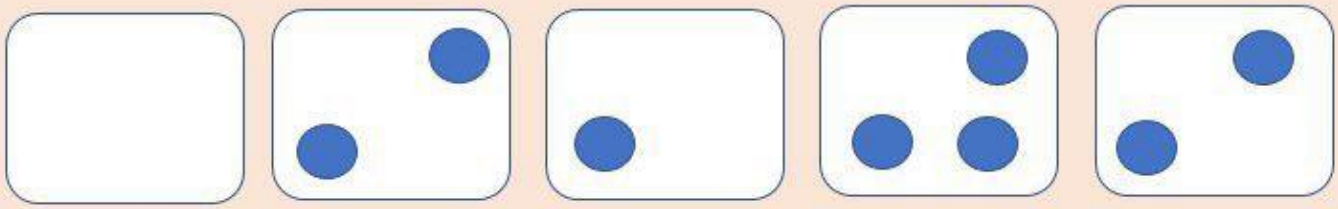

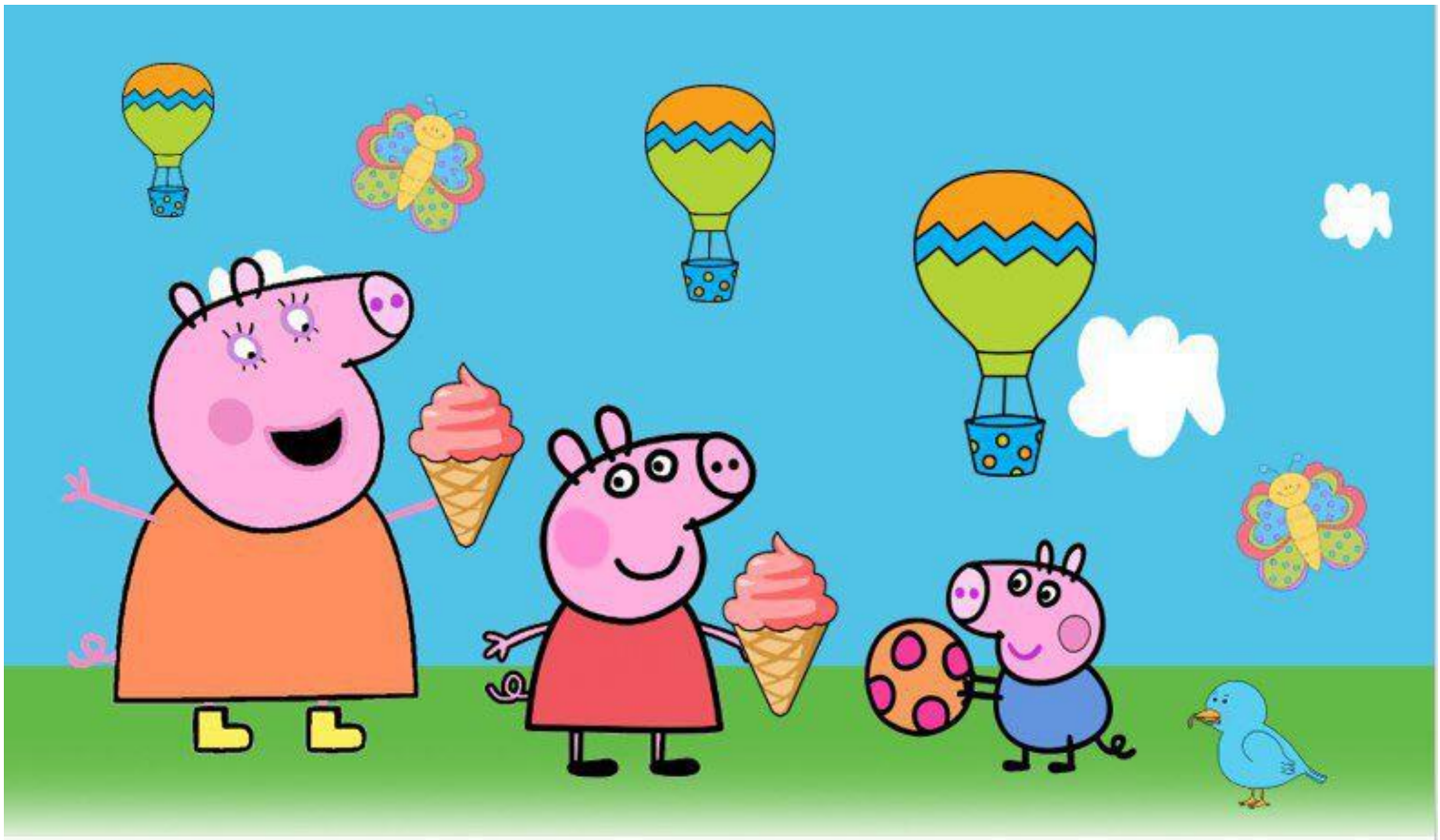

أكمل مستعيناً بالصورة أعلاه .

www.kwedufiles.com

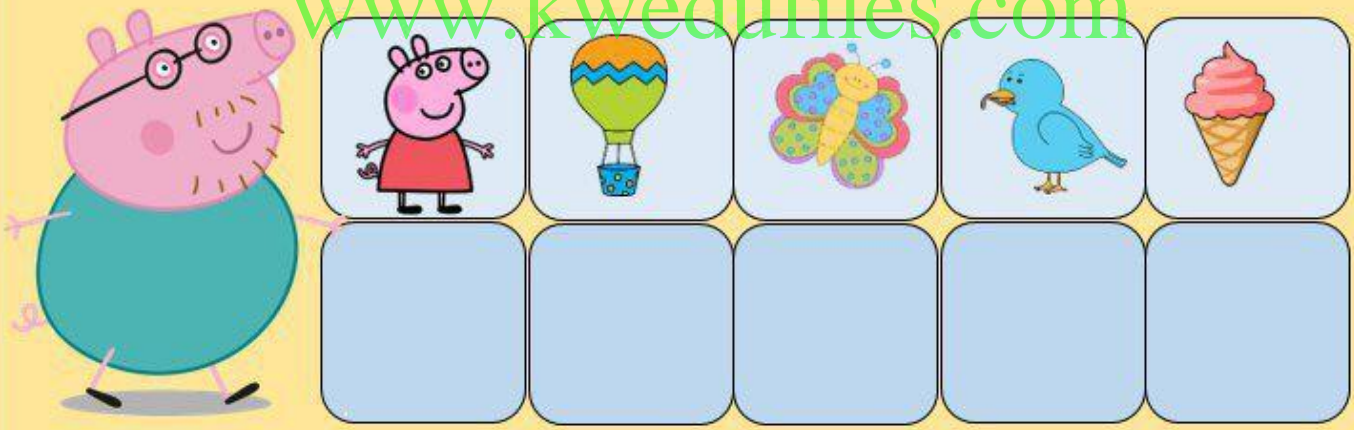

اكتب عدد عناصر كل مجموعة ,ثم حوط المجموعة الأقل.

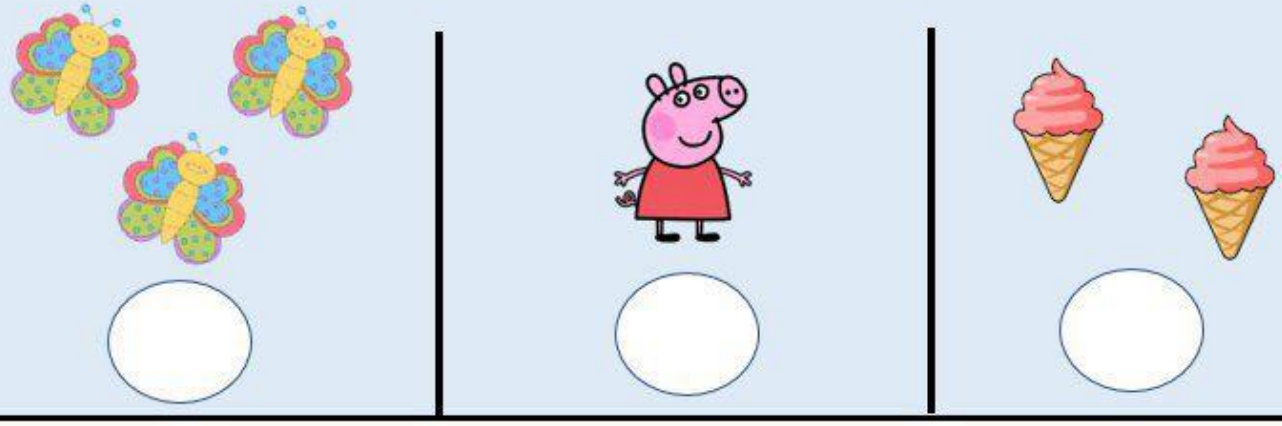

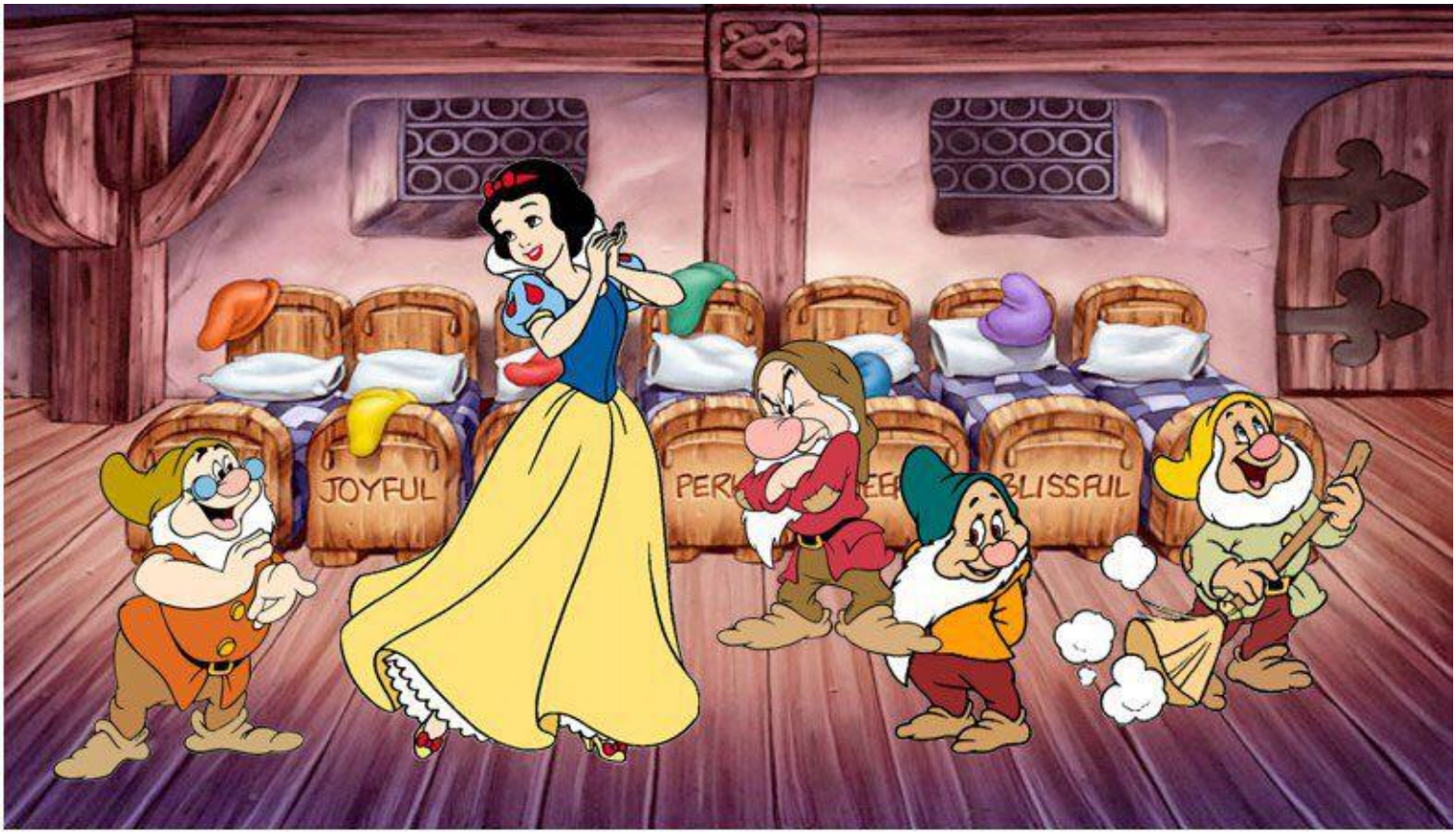

أكمل مستعيناً بالصورة أعلاه .

www.kwedufiles.com

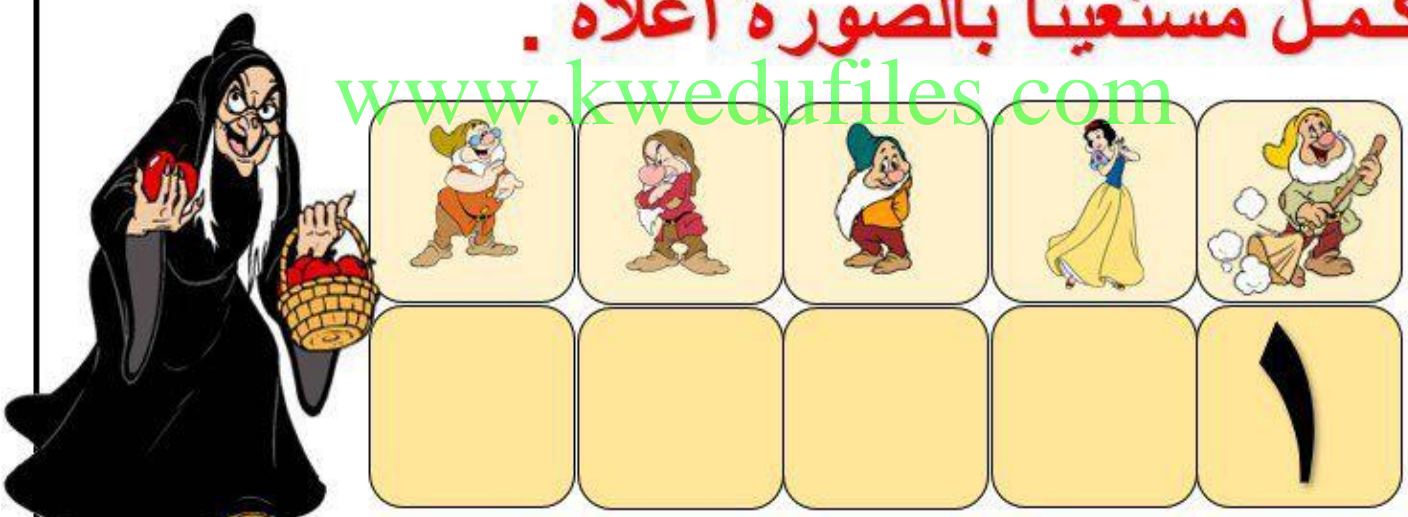

لون عنصرًا واحدا في كل مجموعة .

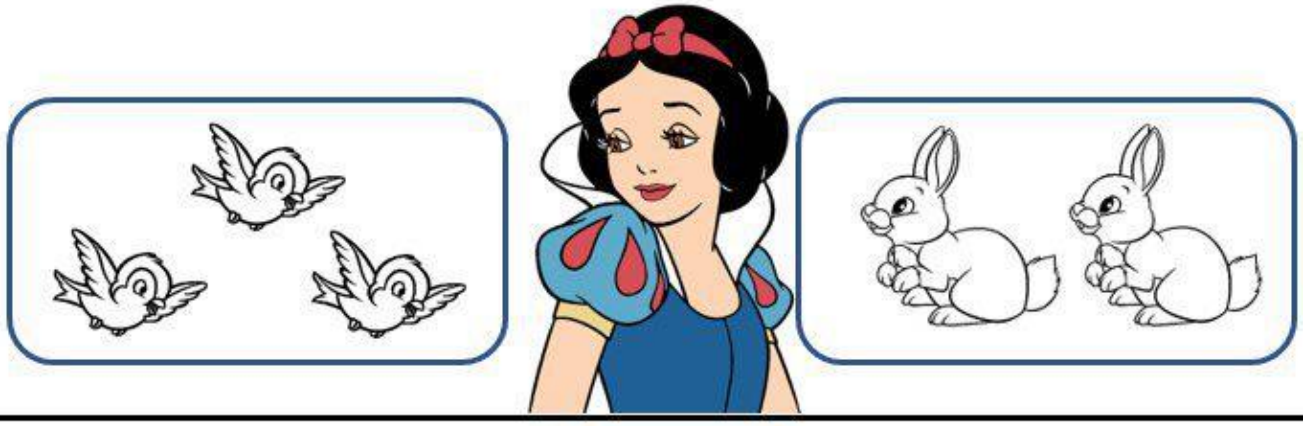