وزارة التربية
الإدارة العامة لمنطقة الأحمدي التعليمية
مدرسة هدية الابتدائية بنين

هدية
نحو الإبداع و التميز

WWW.KweduFiles.Com

• الوحدة الثالثة عشر

للصف الرابع

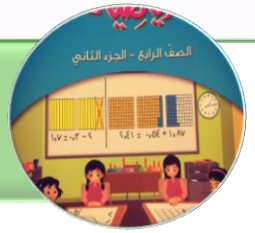

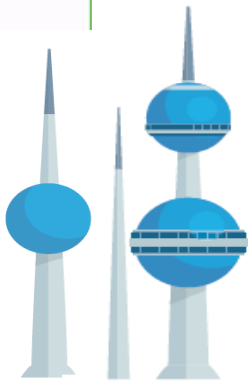

رئيسة القسم

• أ. شيمه صقر المطيري

• المجسمات

WWW.KweduFiles.Com

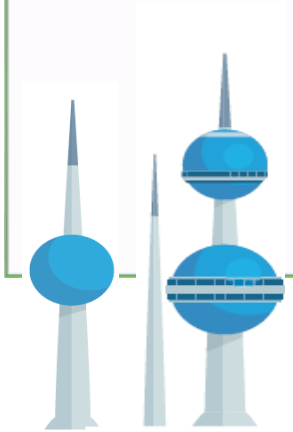

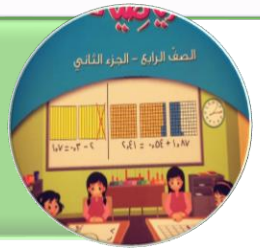

بند(١٣-١)

اكتب اسم المجسم الذي يشابه الأشياء التالية

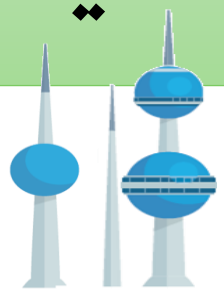

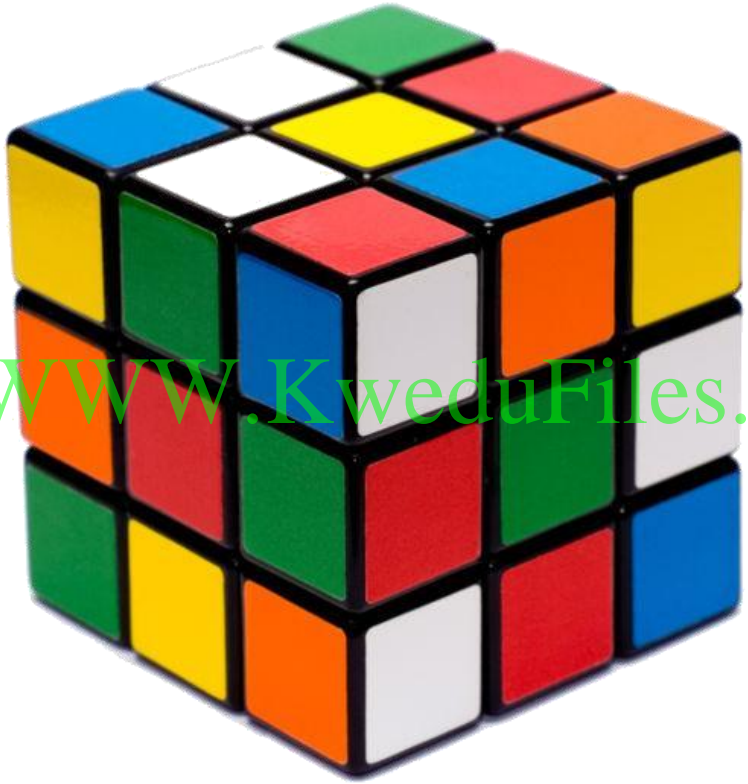

WWW.KweduFiles.Com

اكتب اسم المجسم الذي يشابه الأشياء التالية

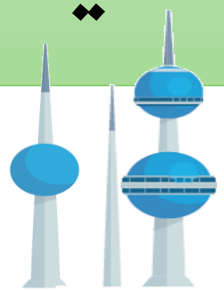

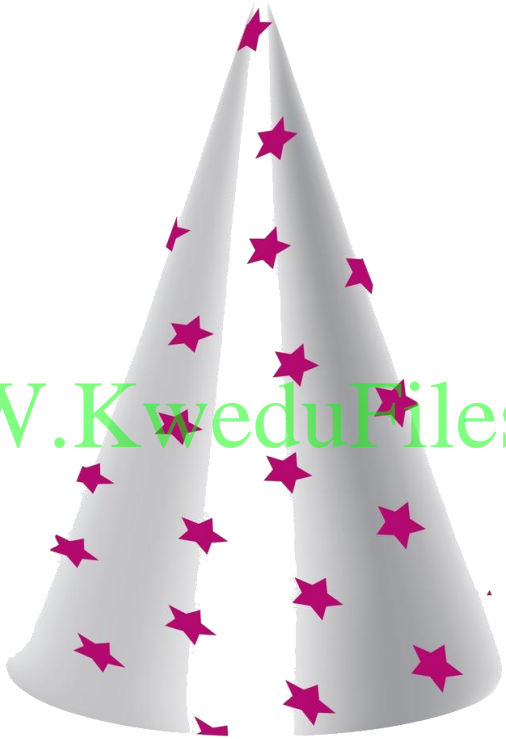

WWW.KweduFiles.Com

اكتب اسم المجسم الذي يمثله المخطط

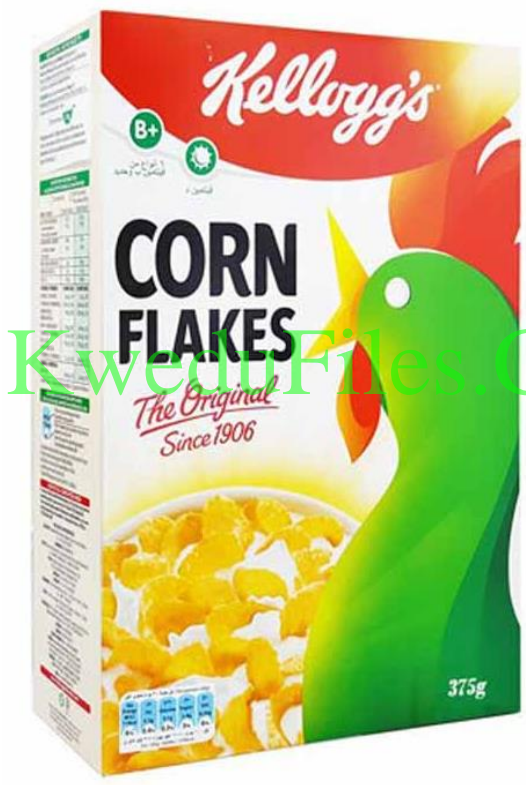

WWW.KweduFiles.Com

اكتب اسم المجسم الذي يمثله المخطط

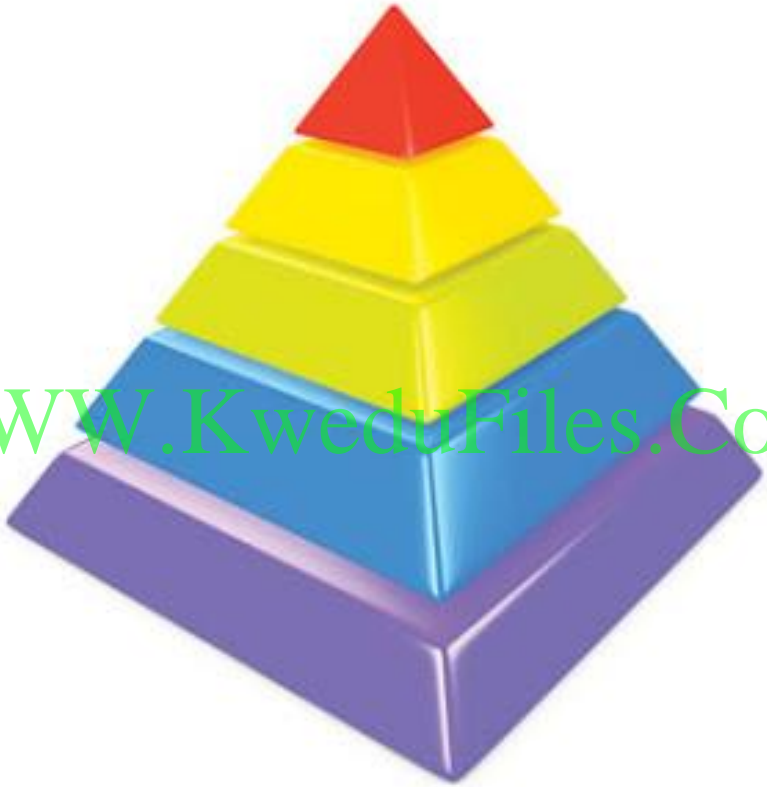

WWW.KweduFiles.Com

اكتب اسم المجسم الذي يمثله المخطط

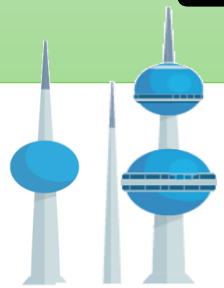

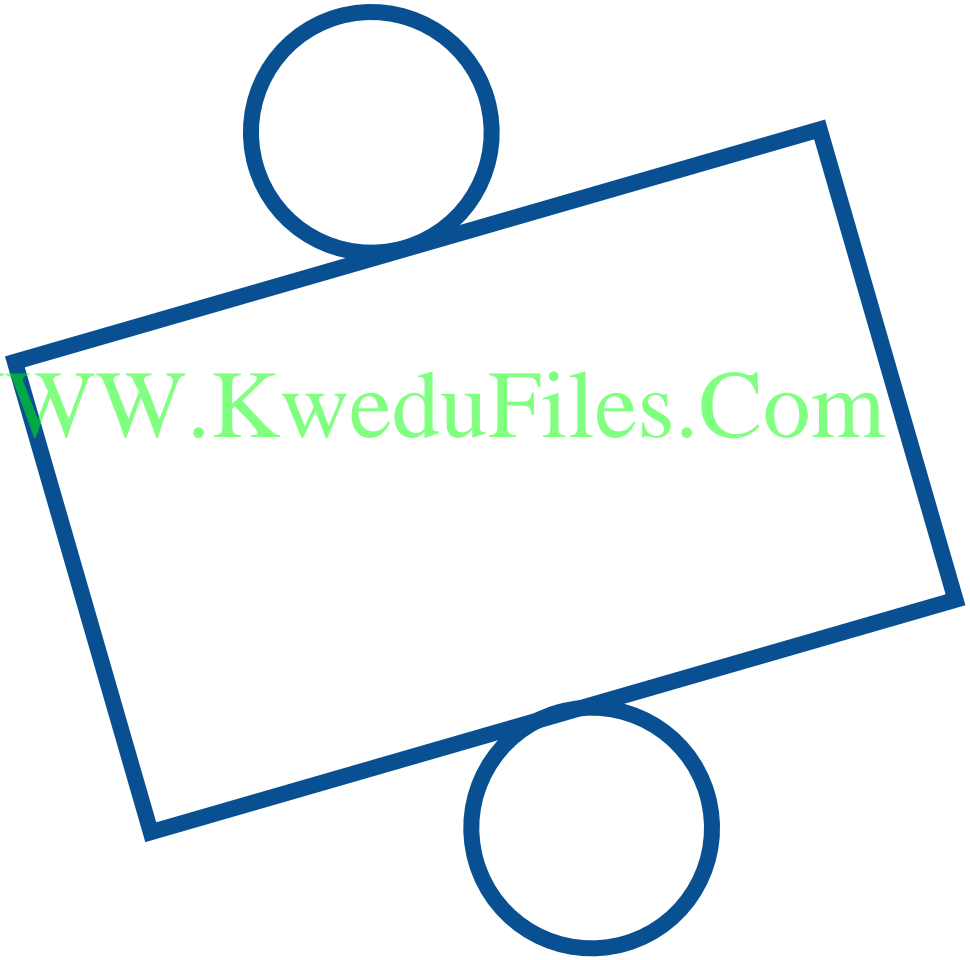

WWW.KweduFiles.Com

اكتب اسم المجسم الذي يمثله المخطط

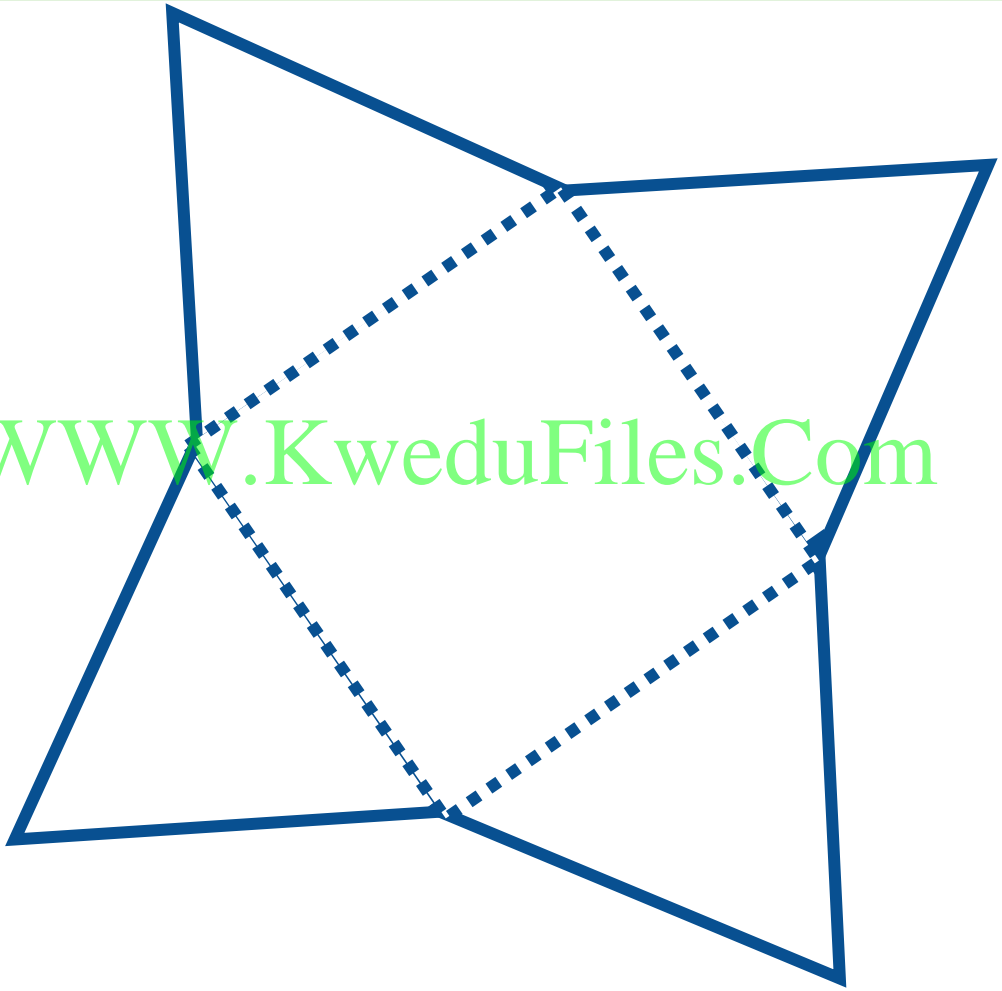

WWW.KweduFiles.Com

أكمل الجدول بوضع علامة ✓ أو X

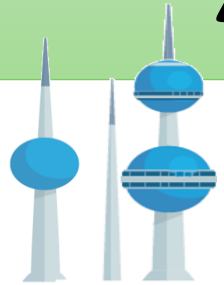

الْعِبارَةُ	صَحٌّ	خَطأٌ
الشَّكْلانِ (أ) ، (ب) يَرْتَكِزانِ عَلى وَجْهٍ مُرَبَّعٍ		
الشَّكْلانِ (أ) ، (ب) لَهُما نَفْسُ عَدَدِ الرُّؤوسِ		
عَدَدُ أحْرُفِ الشَّكْلِ (أ) ١٢ حَرْفًا وَعَدَدُ أوْجُهِ الشَّكْلِ (ب) ٥ أوْجُهٍ		

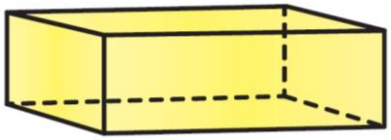

الشكل (أ)

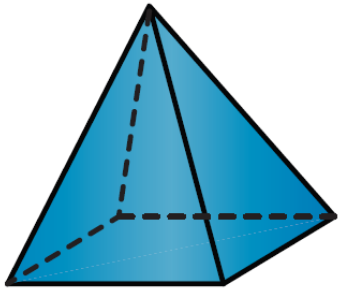

الشكل (ب)

WWW.KweduFiles.Com

• المستقيمات و القطع المستقيمة و الزوايا

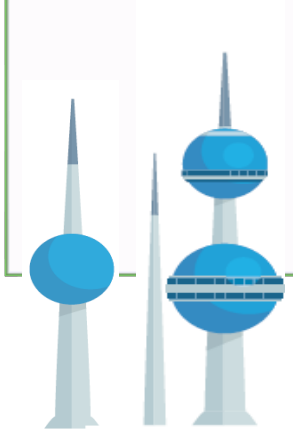

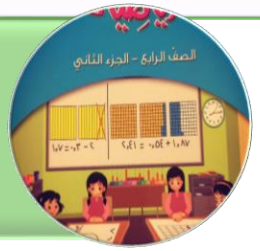

WWW.KweduFiles.Com

بند(١٣-٢)

اكتب اسم الشكل

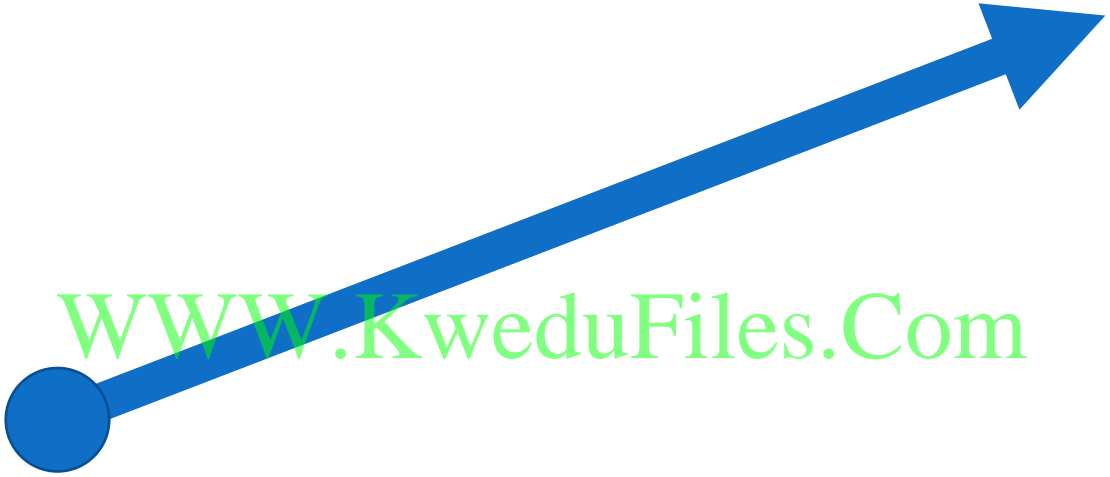

WWW.KweduFiles.Com

اكتب اسم الشكل

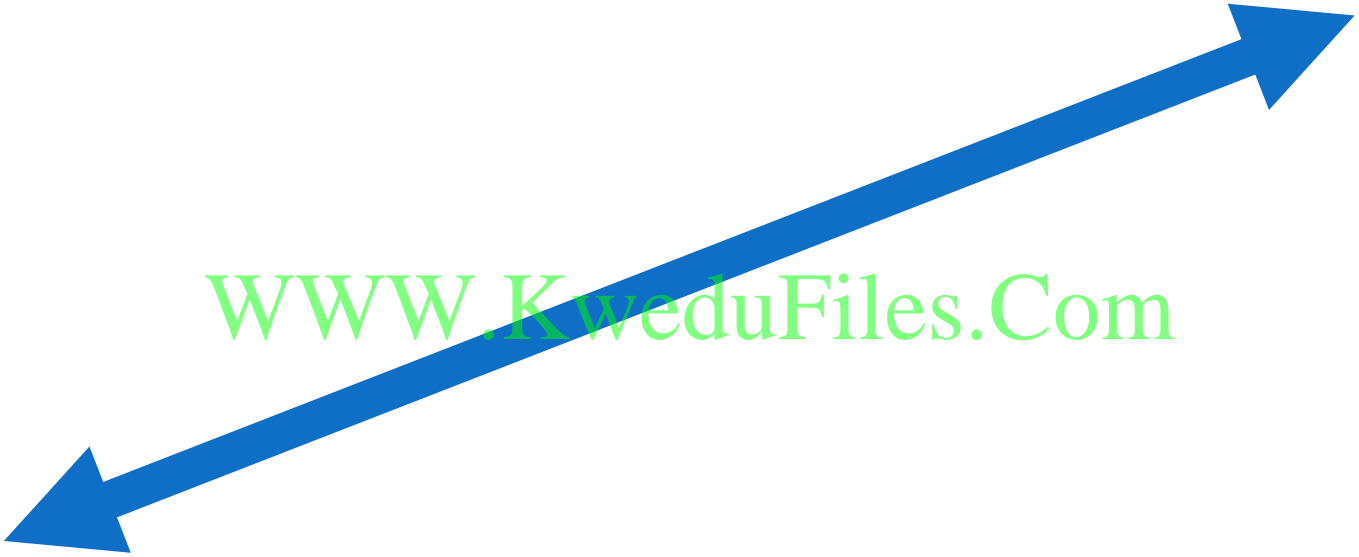

WWW.KweduFiles.Com

اكتب اسم الشكل

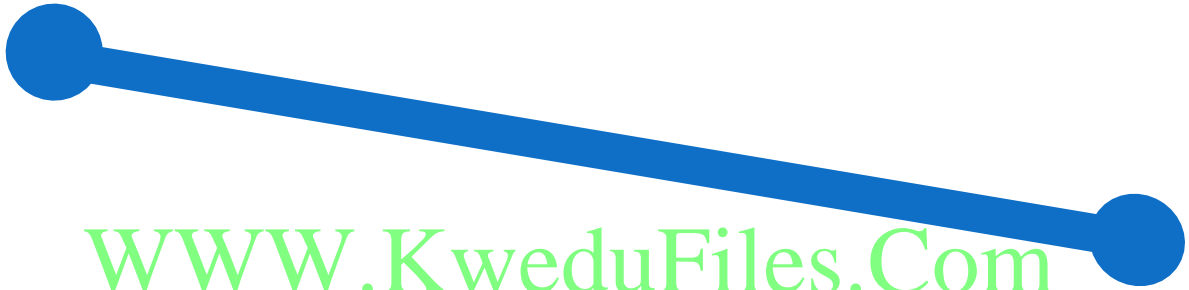

WWW.KweduFiles.Com

اكتب اسم الشكل

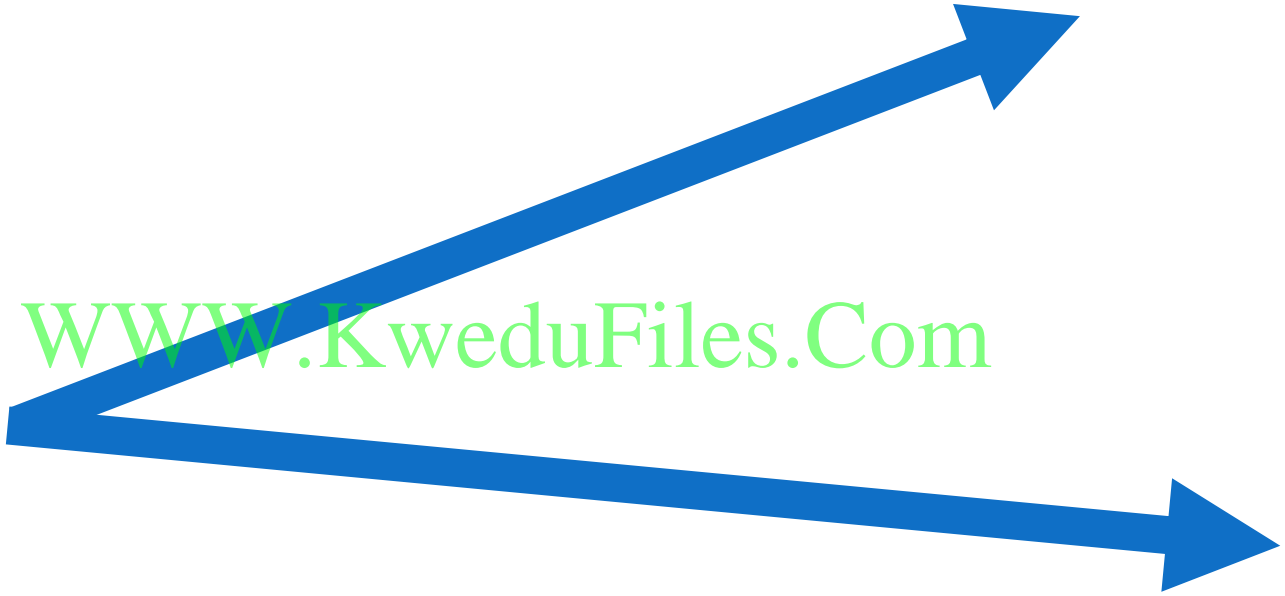

WWW.KweduFiles.Com

_____

أكمل مستعيناً بالشكل المقابل

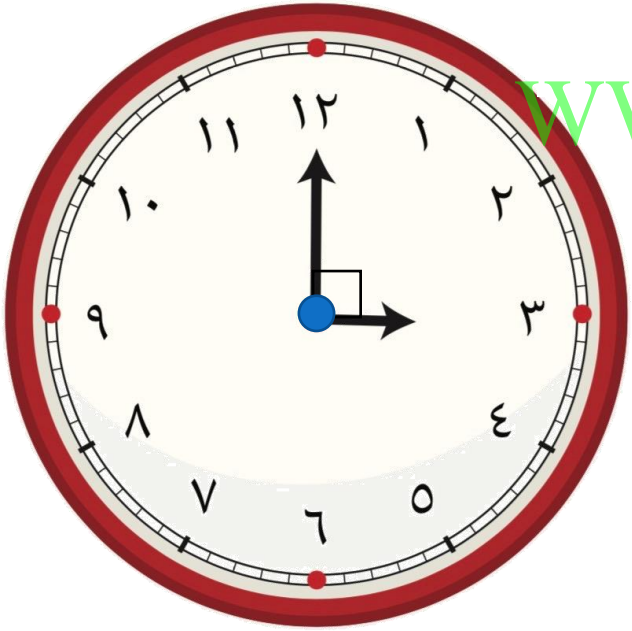

عندما يشير عقربا الساعة

إلى الساعة _____

فإنهما يشكلان زاوية

_____

WWW.KweduFiles.Com

اكتب زاوية :

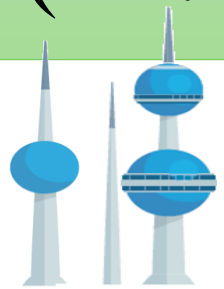

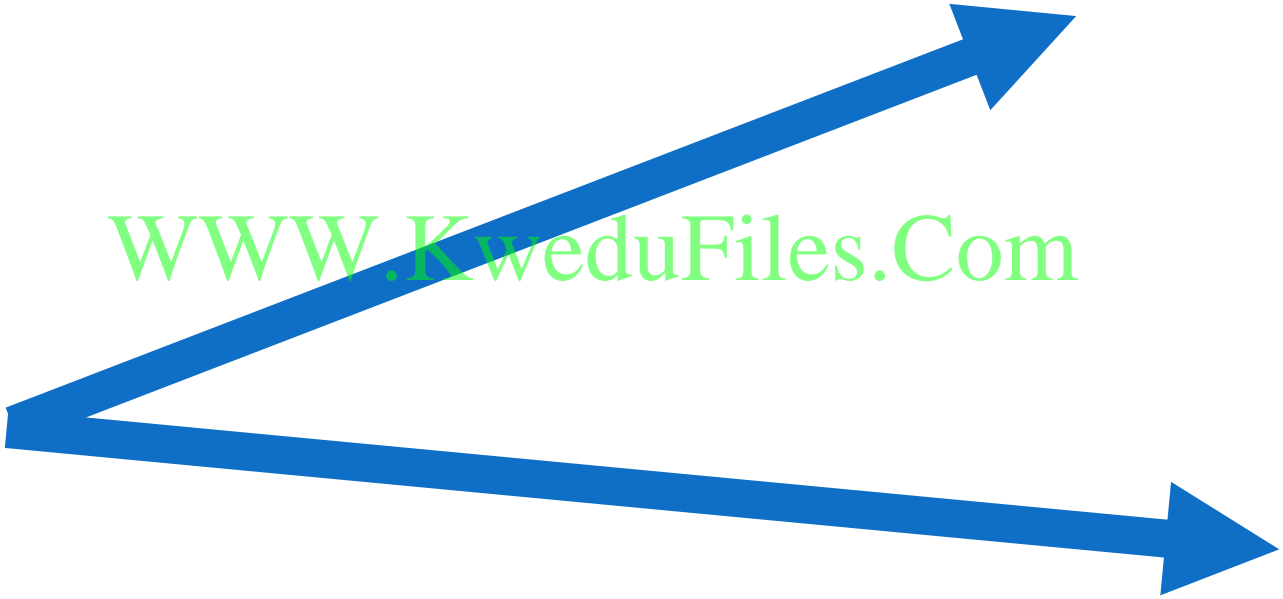

(قائمة – أصغر من قائمة – أكبر من قائمة)

WWW.KweduFiles.Com

اكتب زاوية :

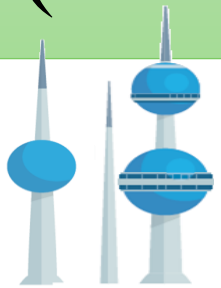

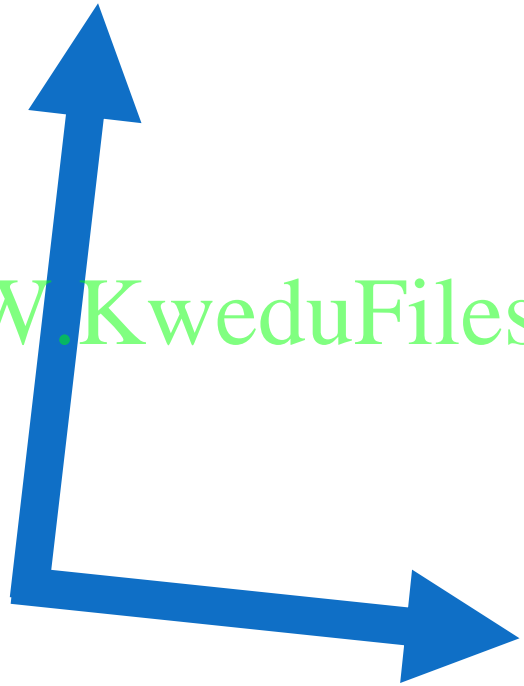

(قائمة – أصغر من قائمة – أكبر من قائمة)

WWW.KweduFiles.Com

اكتب زاوية :

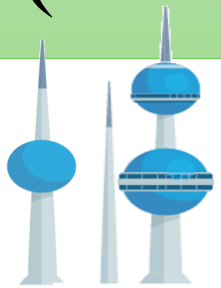

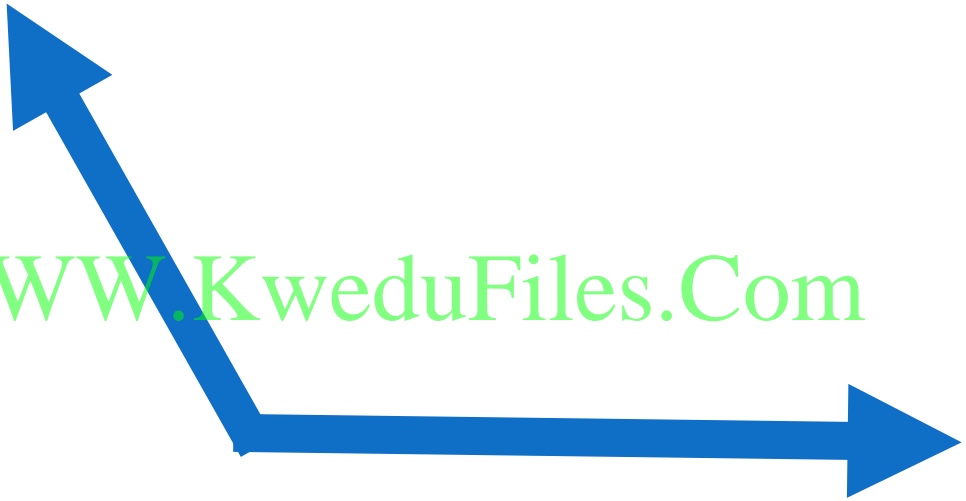

(قائمة – أصغر من قائمة – أكبر من قائمة)

WWW.KweduFiles.Com

كم قطعة مستقيمة في الشكل ؟

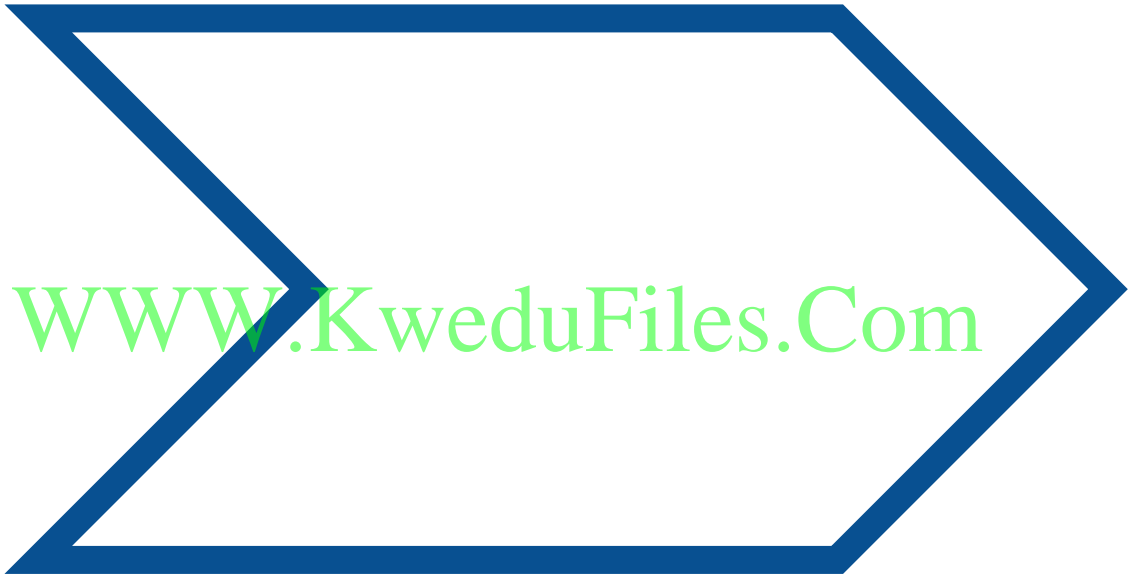

WWW.KweduFiles.Com

_____

ارسم على الشبكة مستقيم

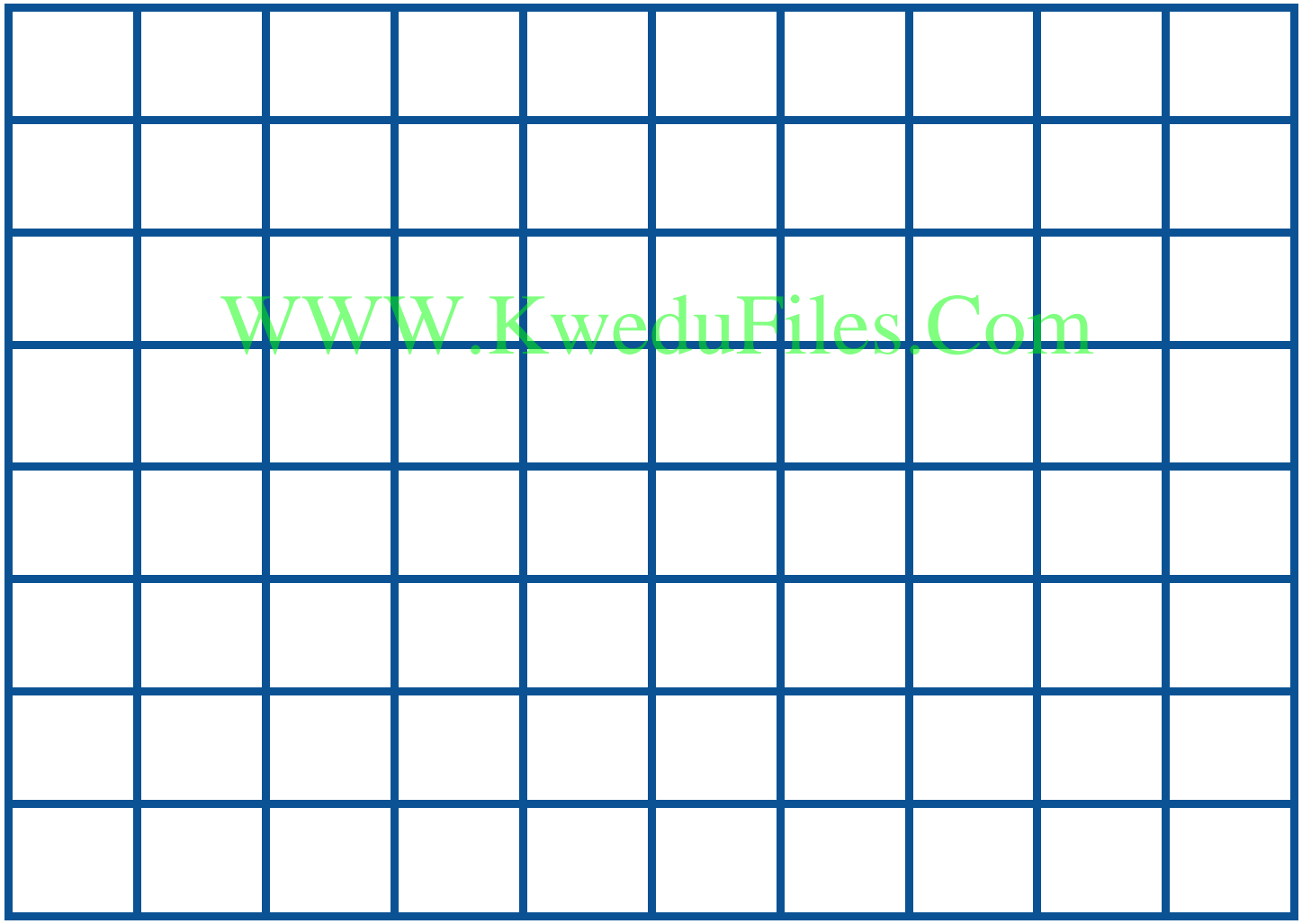

WWW.KweduFiles.Com

ارسم على الشبكة شعاع

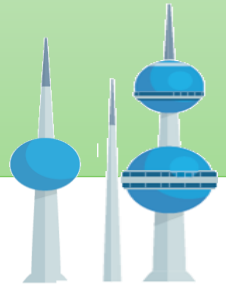

WWW.KweduFiles.Com

ارسم على الشبكة زاوية

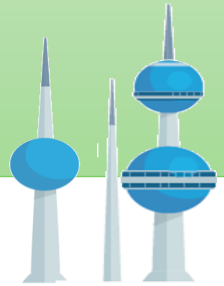

WWW.KweduFiles.Com

• المستقيمات المتعامدة و المتوازية

WWW.KuwaitFiles.Com

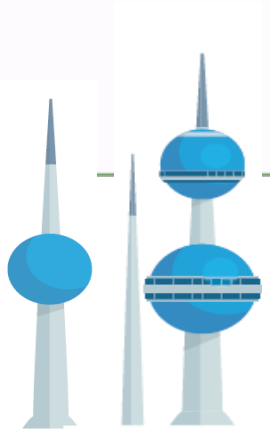

بند (١٣-٣)

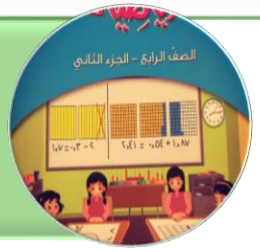

اكتب مستقيمان :

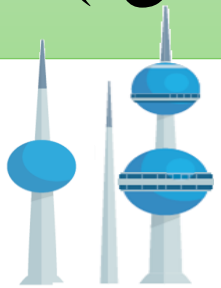

(متعامدان – متعامدان و غير متقاطعان – متقاطعان)

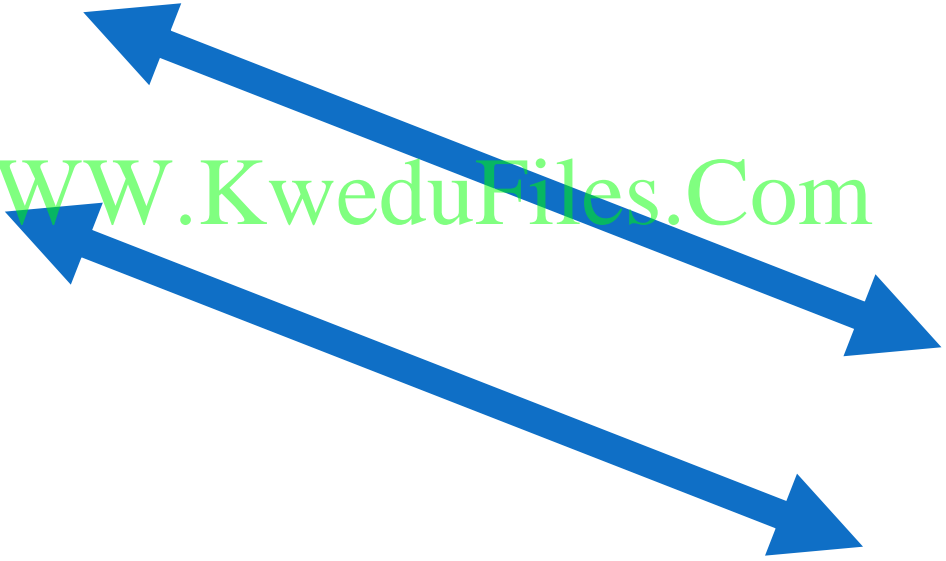

WWW.KweduFiles.Com

اكتب مستقيمان :

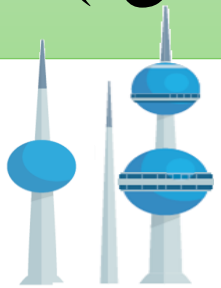

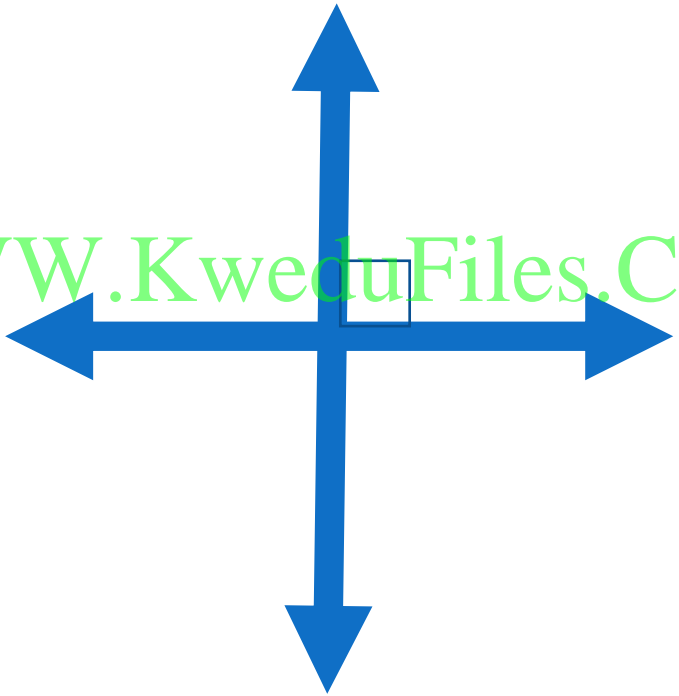

(متعامدان – متعامدان و غير متقاطعان – متقاطعان)

WWW.KweduFiles.Com

اكتب مستقيمان :

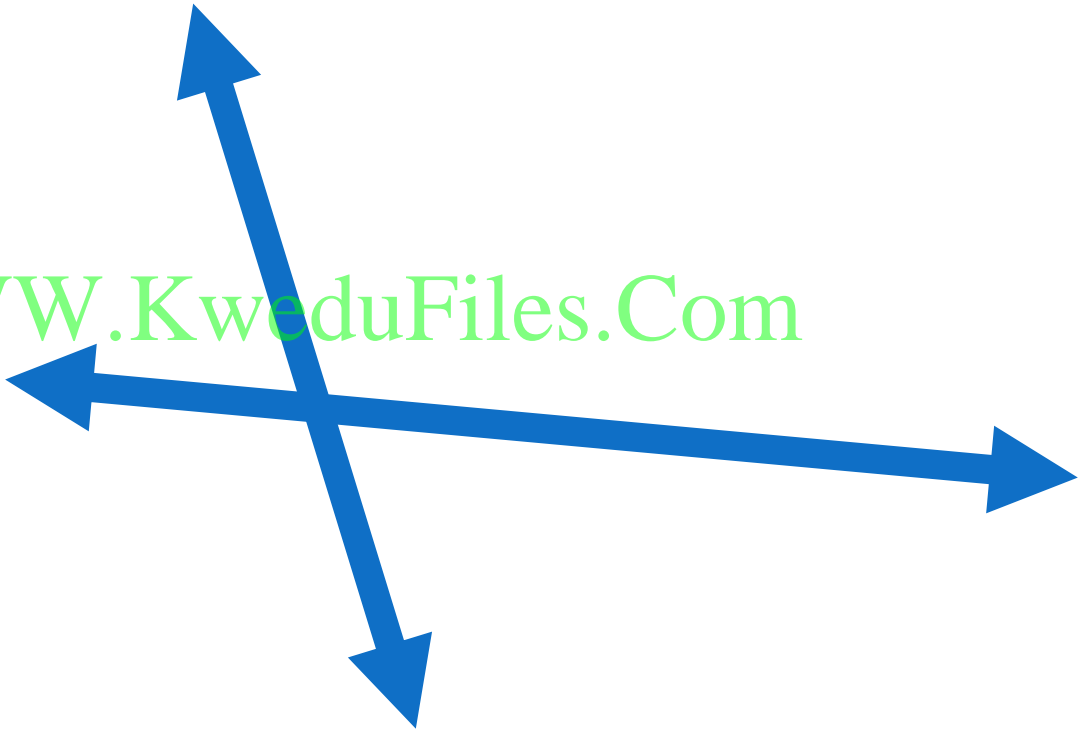

(متعامدان – متعامدان و غير متقاطعان – متقاطعان)

WWW.KweduFiles.Com

المخطط المجاور يوضح أجنحة فصول مدرسة

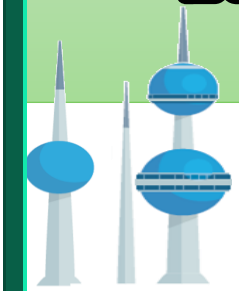

سم جناحين متوازيين

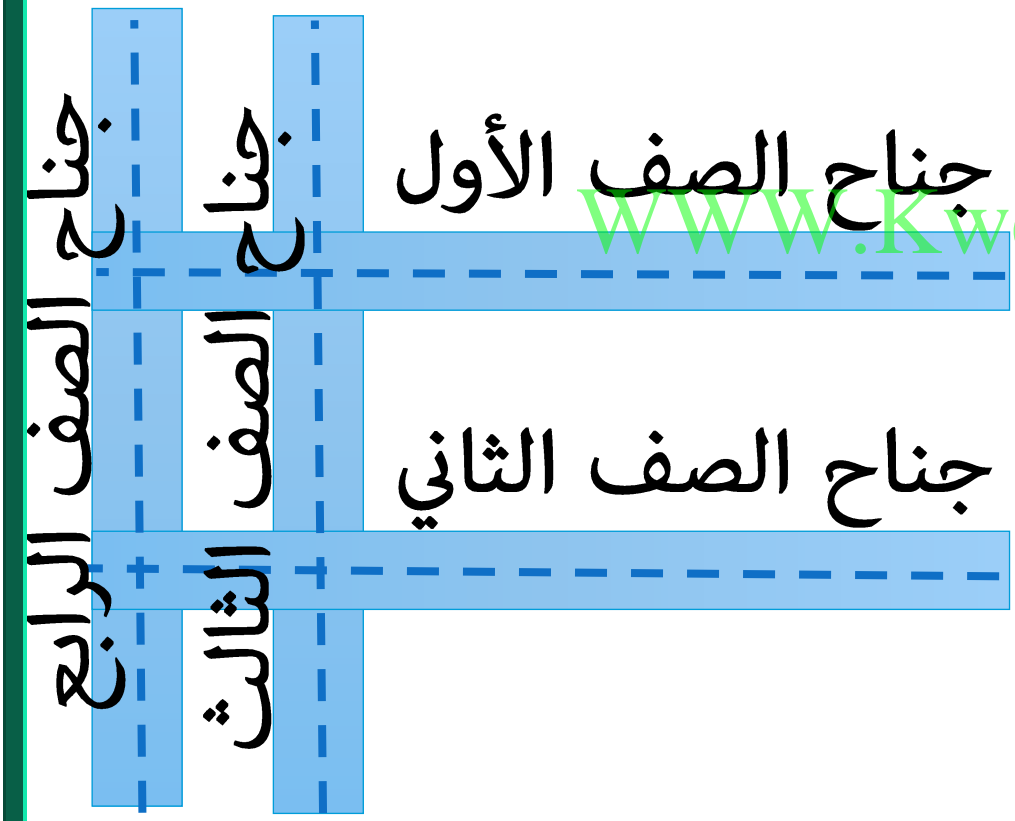

WWW.KweduFiles.Com

سم جناحين متعامدين

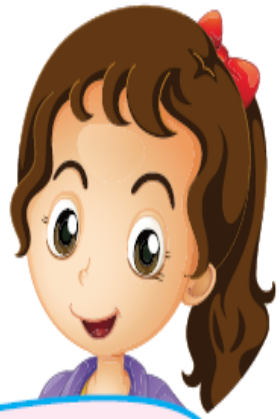

عَلْياءُ

الْمُسْتَقيمانِ في الشَّكْلِ الْمُقابِلِ غَيْرُ مُتَقاطِعَيْنِ.

www.KweduFiles.Com

هَلْ كَلامُ عَلْياءَ صَحيحٌ؟ فَسِّرْ إجابَتَكَ.

• المضلعات

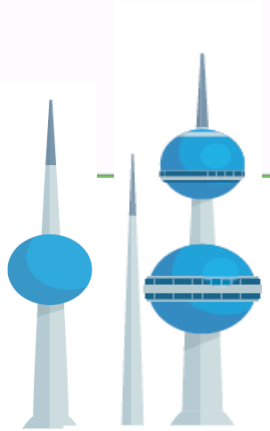

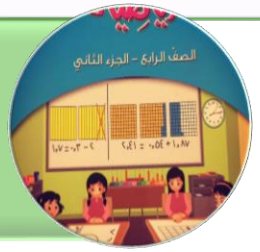

WWW.KweduFiles.Com

بند(١٣-٤)

اكتب اسم المضلع

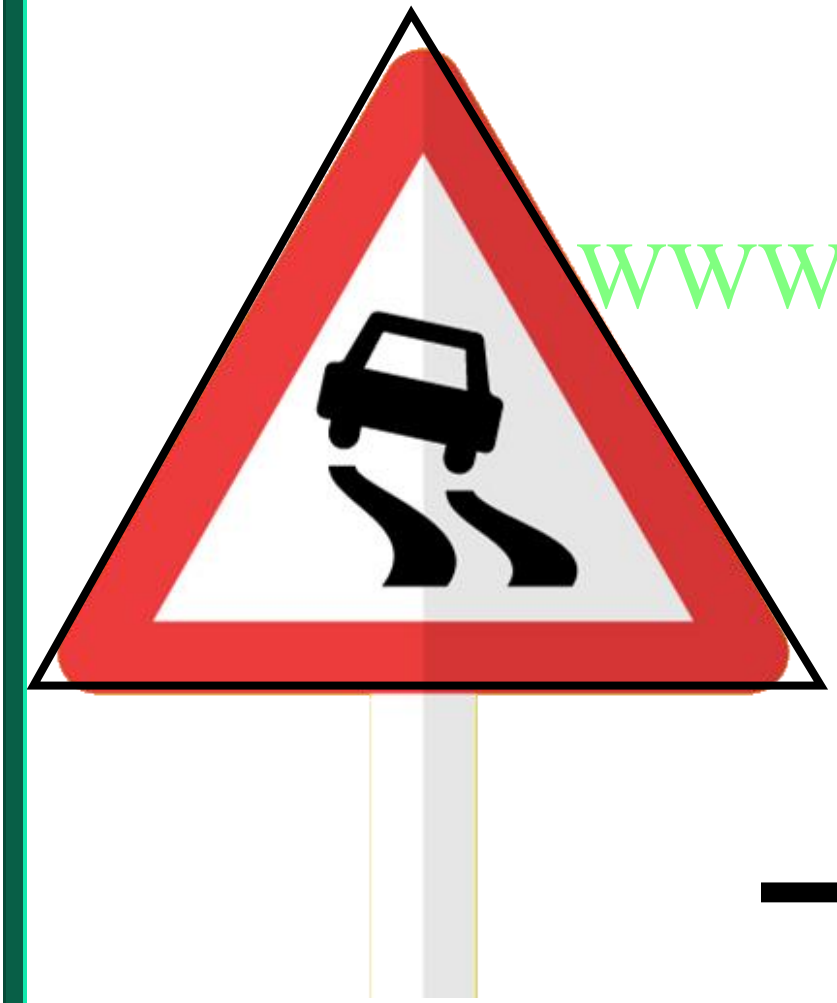

WWW.KweduFiles.Com

_____

اكتب اسم المضلع

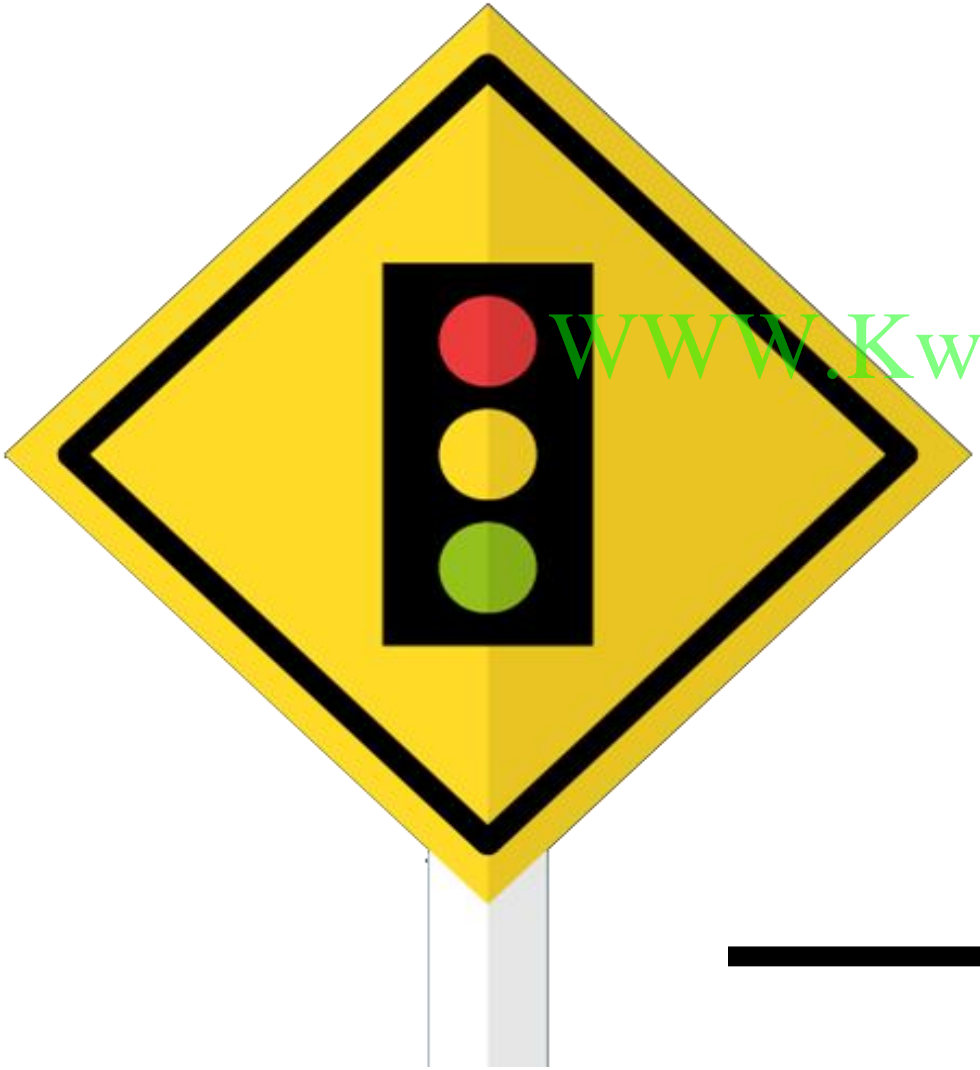

WWW.KweduFiles.Com

_____

اكتب اسم المضلع

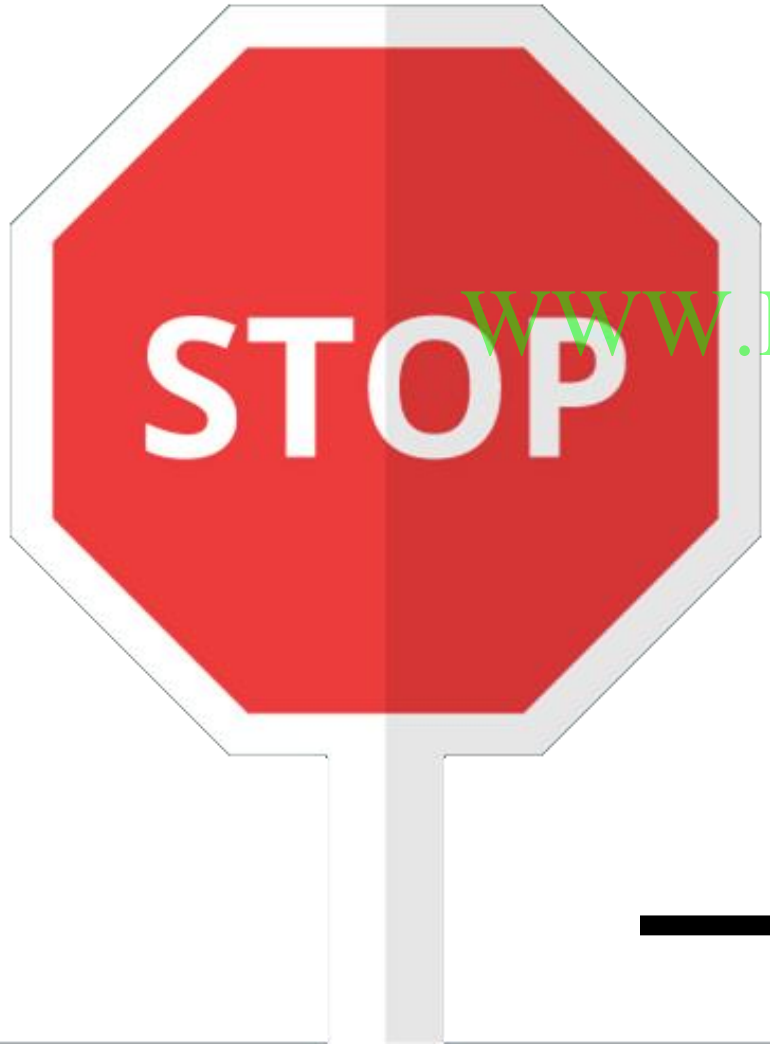

WWW.KweduFiles.Com

حوط الشكل الذي يمثل مضلع

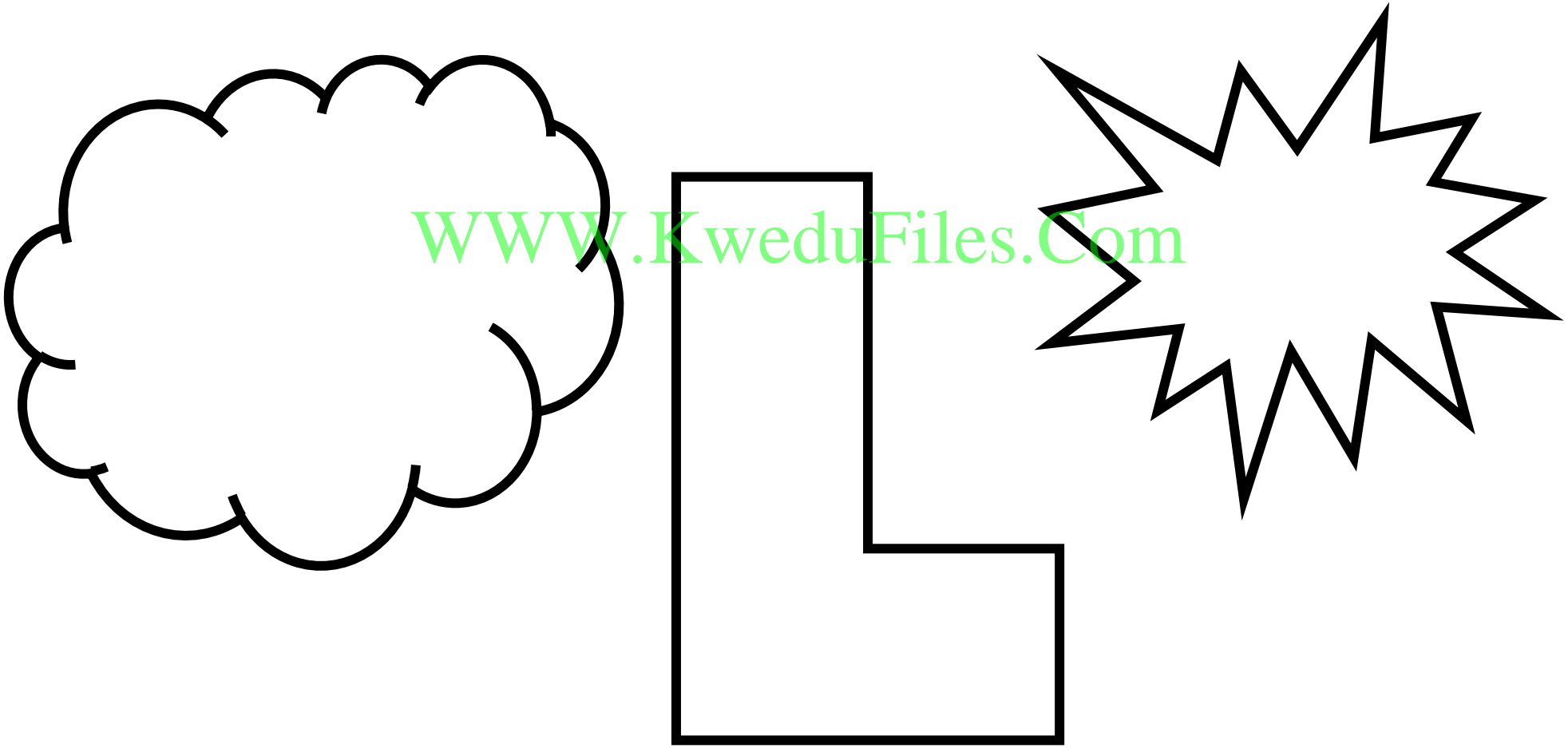

WWW.KweduFiles.Com

حوط الشكل الذي يمثل مضلع

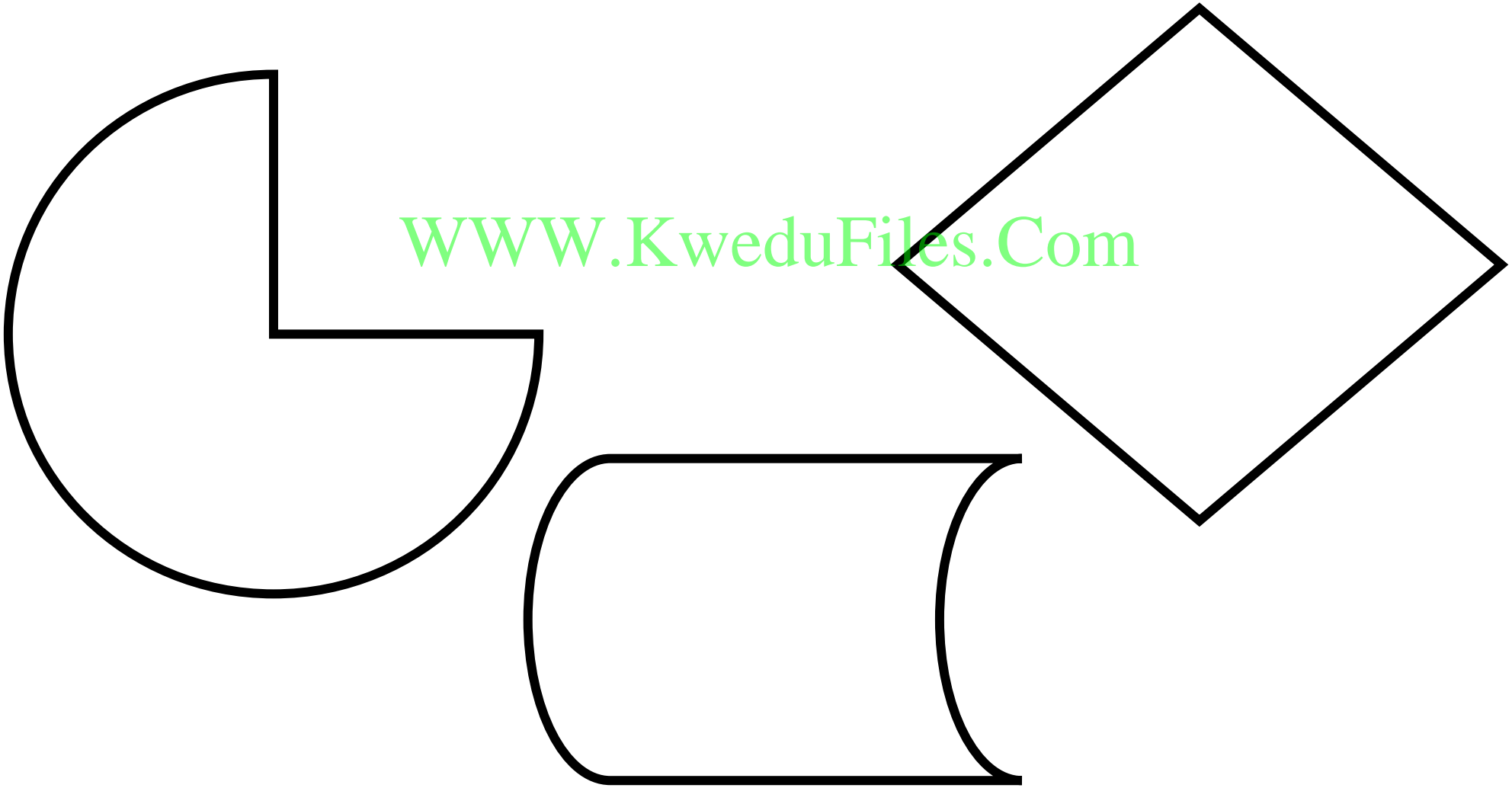

WWW.KweduFiles.Com

أيهما رسم مضلع ؟

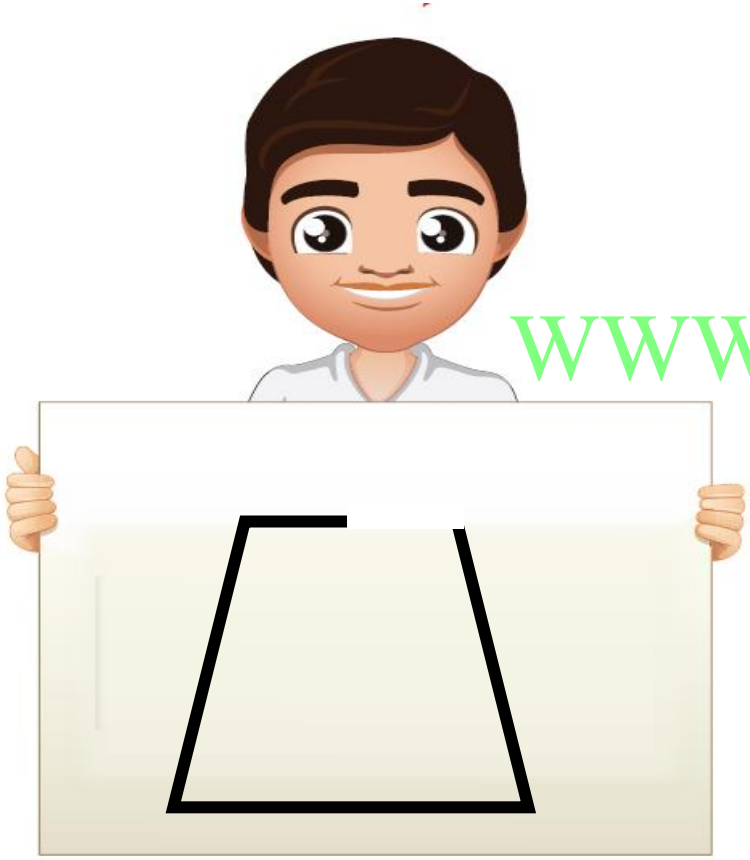

ناصِرٌ

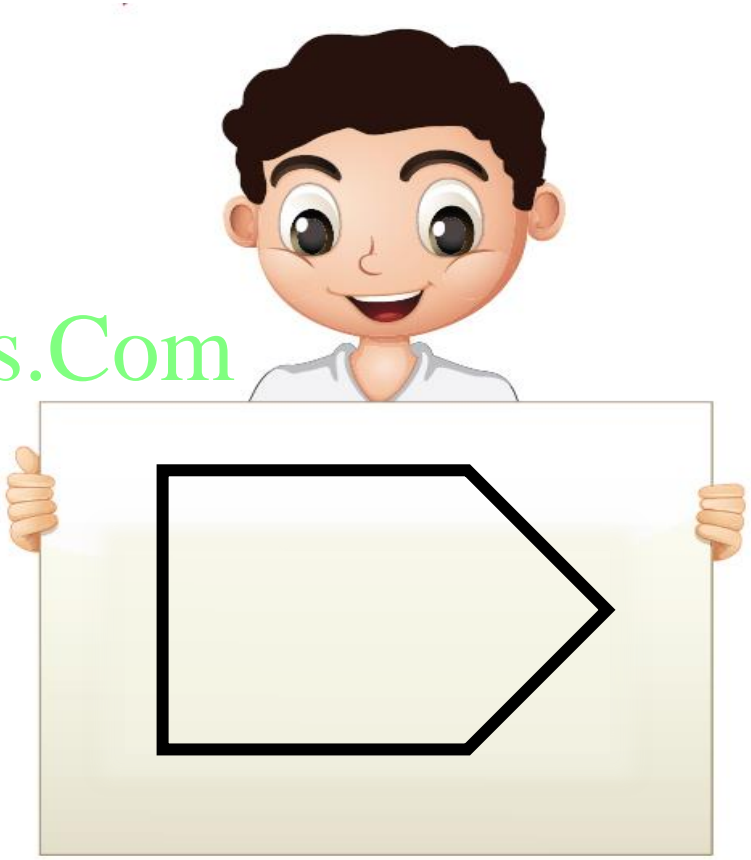

جاسِمٌ

WWW.KweduFiles.Com

• خواص المربع و المستطيل

www.KuwaitFiles.com

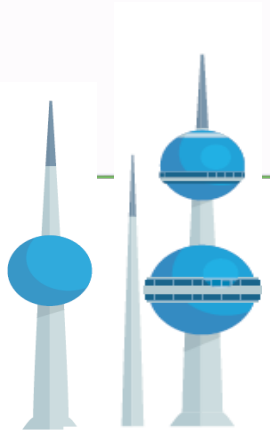

بند(١٣-٥)

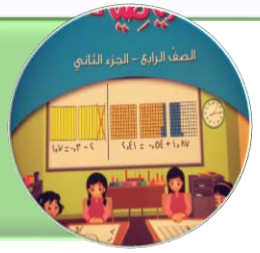

اكتب اسم المضلع المحدد باللون الأزرق

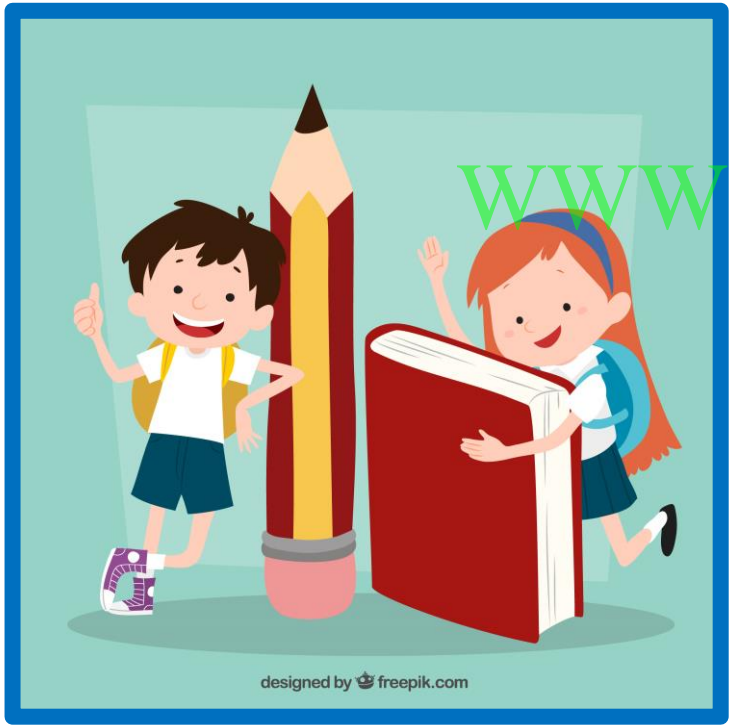

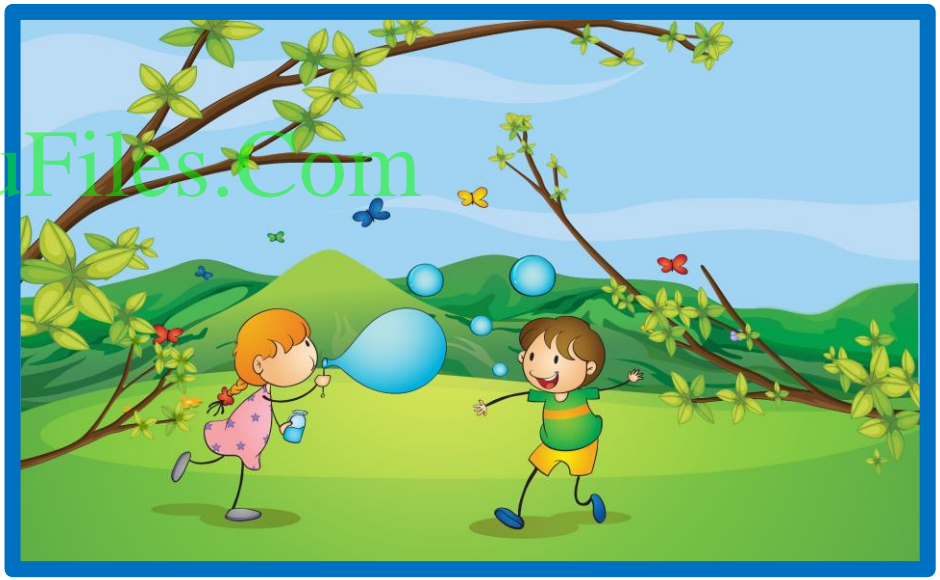

WWW.KweduFiles.Com

ما الشكل الذي حصلت عليه عندما رسمت خط حول الوجه الذي يرتكز عليه المجسم

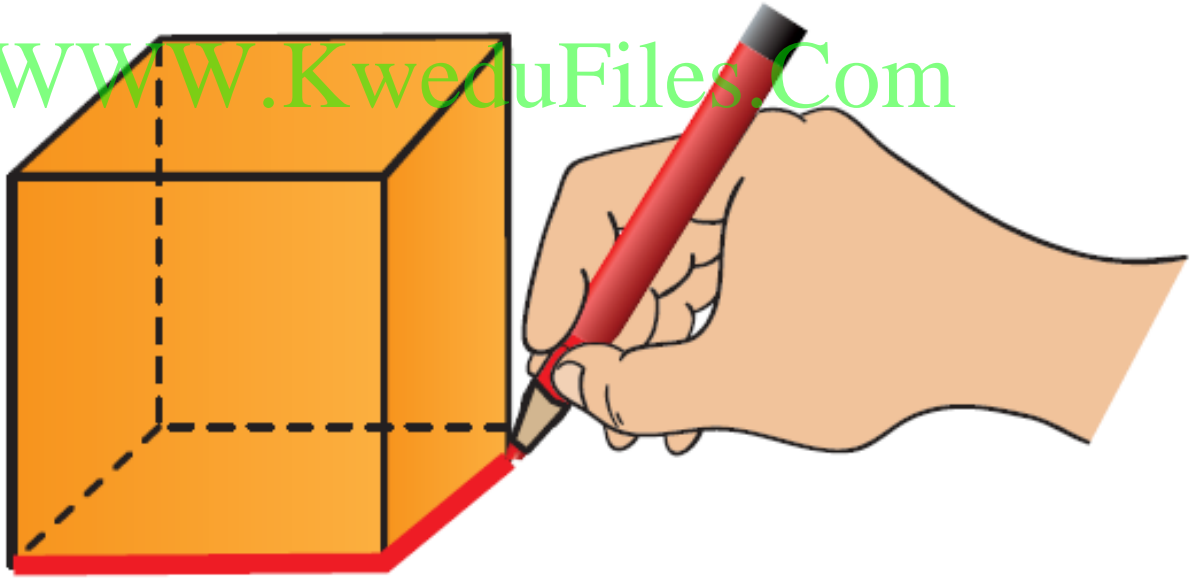

WWW.KweduFiles.Com

ما الشكل الذي حصلت عليه عندما رسمت خط حول الوجه الذي يرتكز عليه المجسم

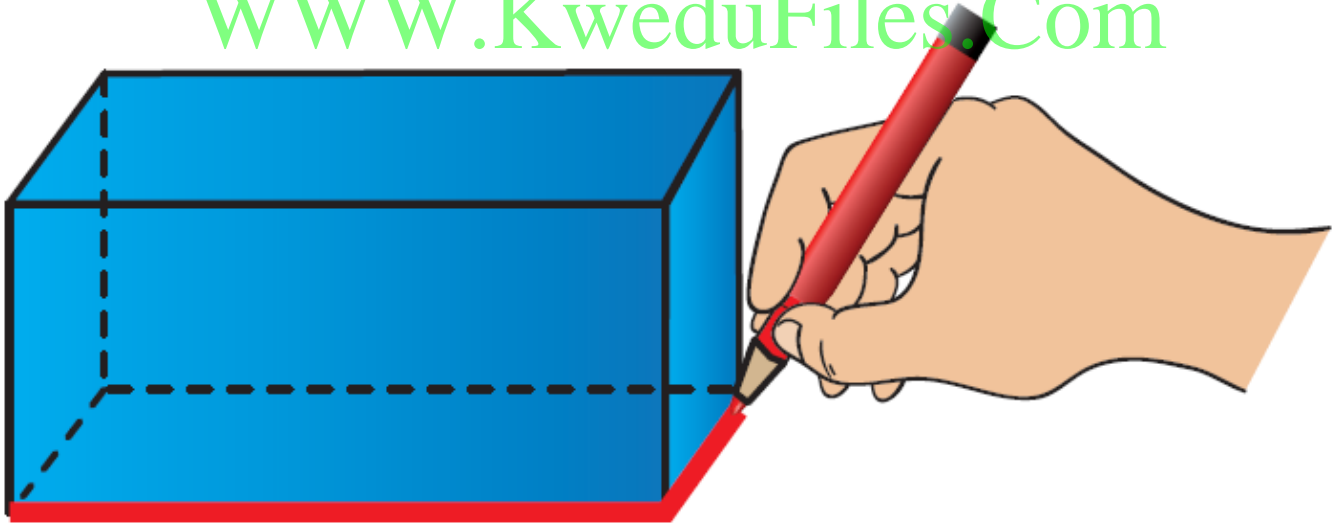

WWW.KweduFiles.Com

أكمل لتحصل على عبارة صحيحة

- زوايا المستطيل _____
- للمستطيل _____ زوايا قوائم.
- كل ضلعين متقابلين في المستطيل _____ فى الطول.

WWW.KweduFiles.Com

أكمل لتحصل على عبارة صحيحة

- زوايا المربع _____
- للمربع _____ زوايا قوائم.
- أطوال أضلاع المربع _____ في الطول.

WWW.KweduFiles.Com

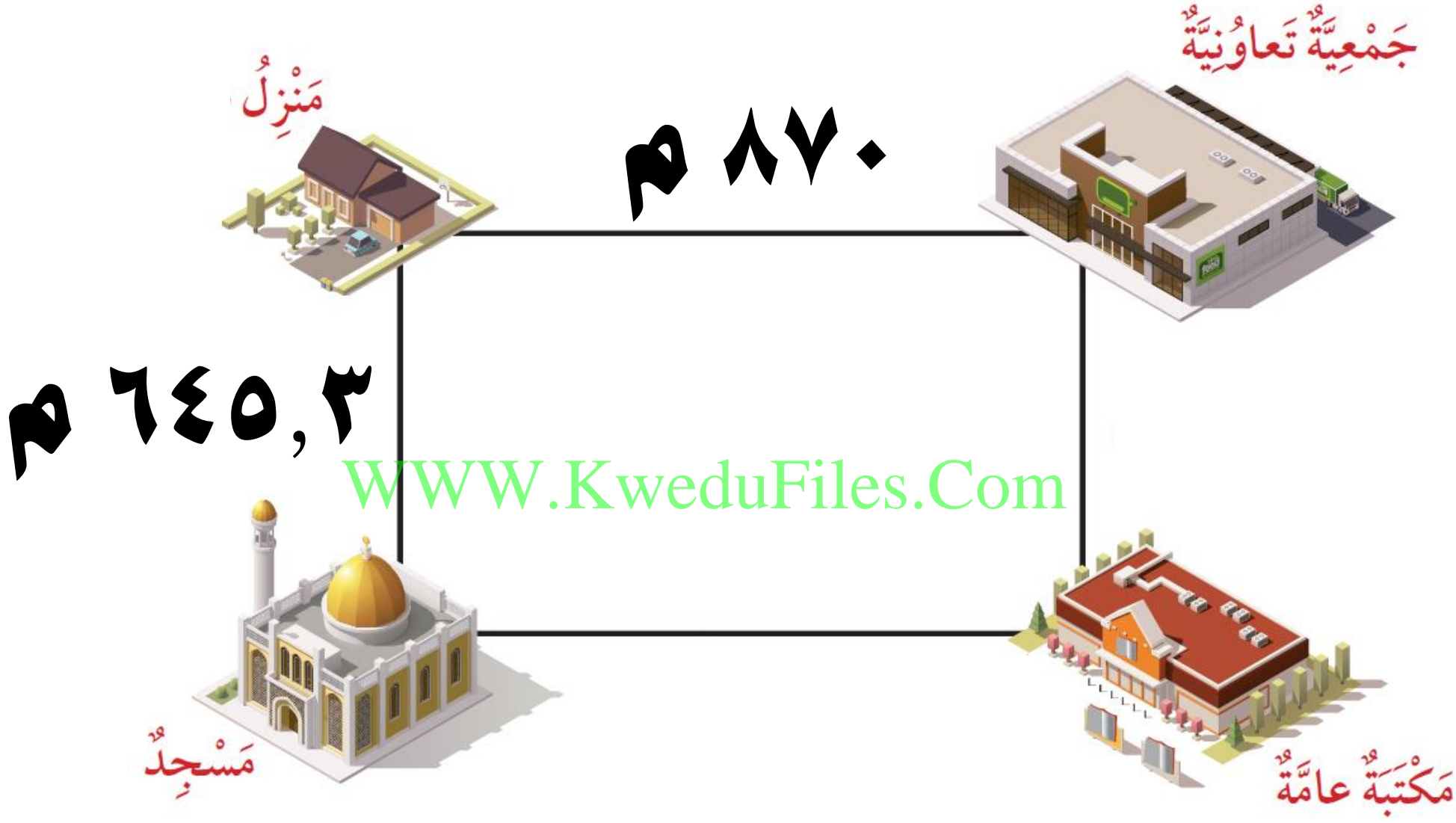

WWW.KweduFiles.Com

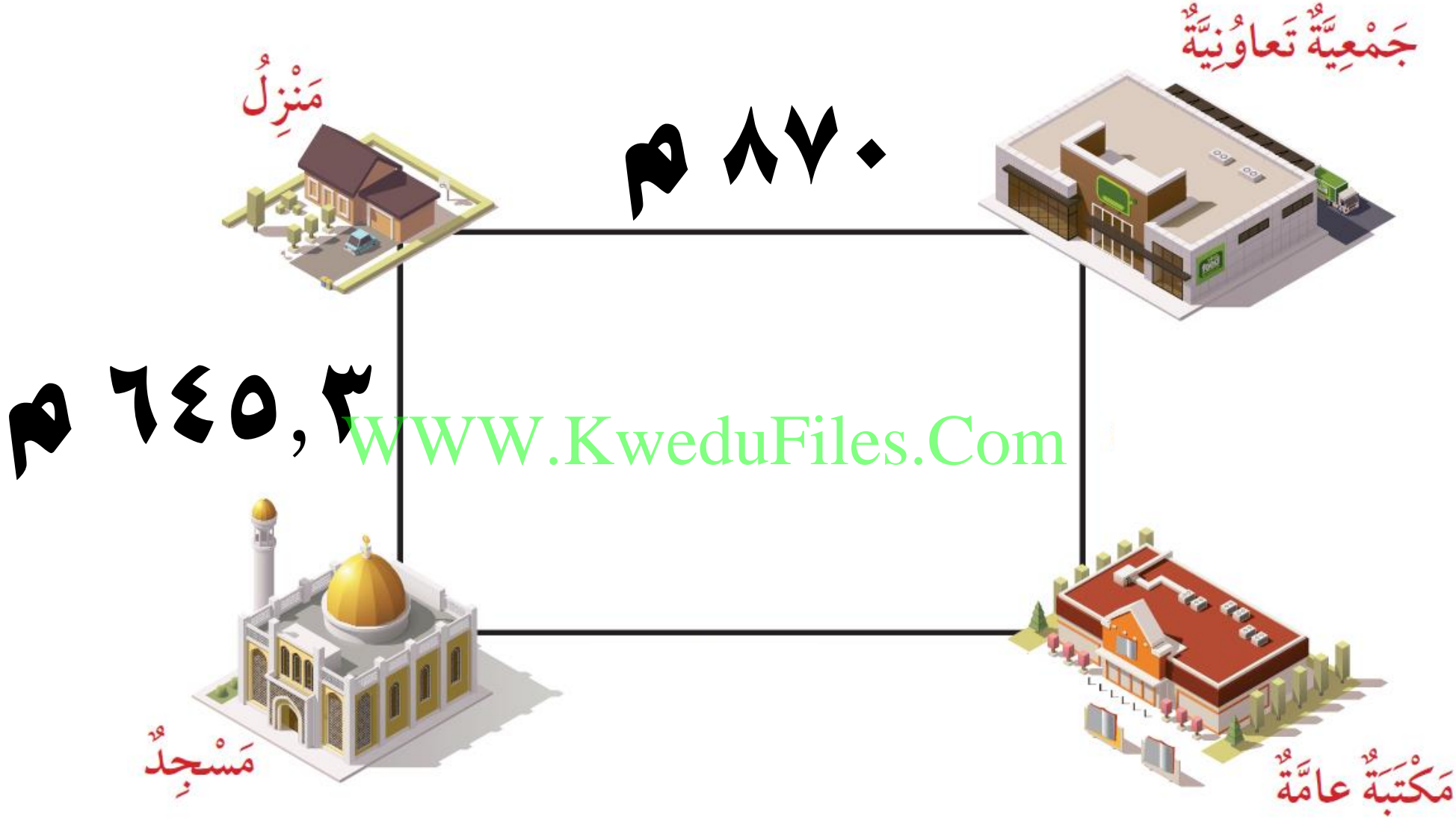

- ما المسافة بين الجمعية و المكتبة ؟

WWW.KweduFiles.Com

- ما المسافة بين المكتبة و المسجد ؟

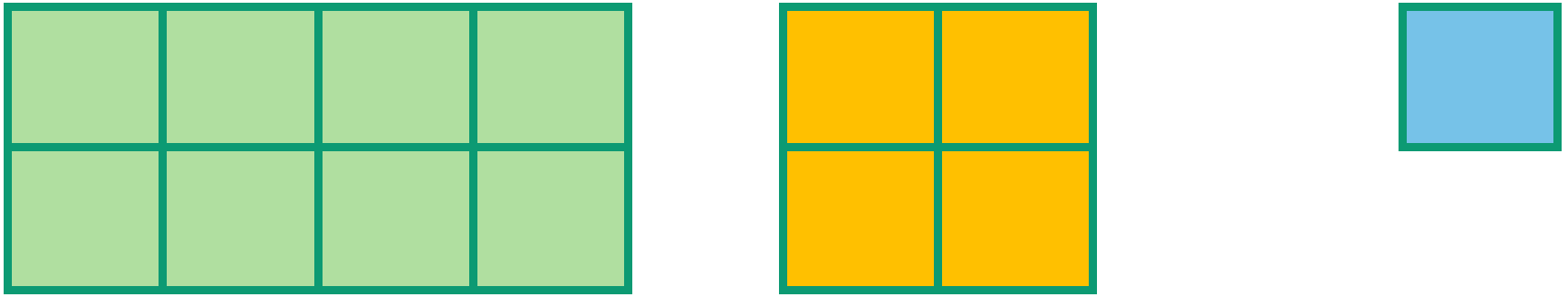

شكل(١) شكل(٢) شكل(٣)

WWW.KweduFiles.Com

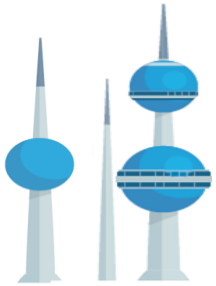

لاحظ النمط ثم ارسم الشكل (٤)

كم عدد الوحدات المربعة في الشكل (٩) ؟

ارسم على الشبكة مستطيلا طوله ٤ وحدات و عرضه ٣ وحدات

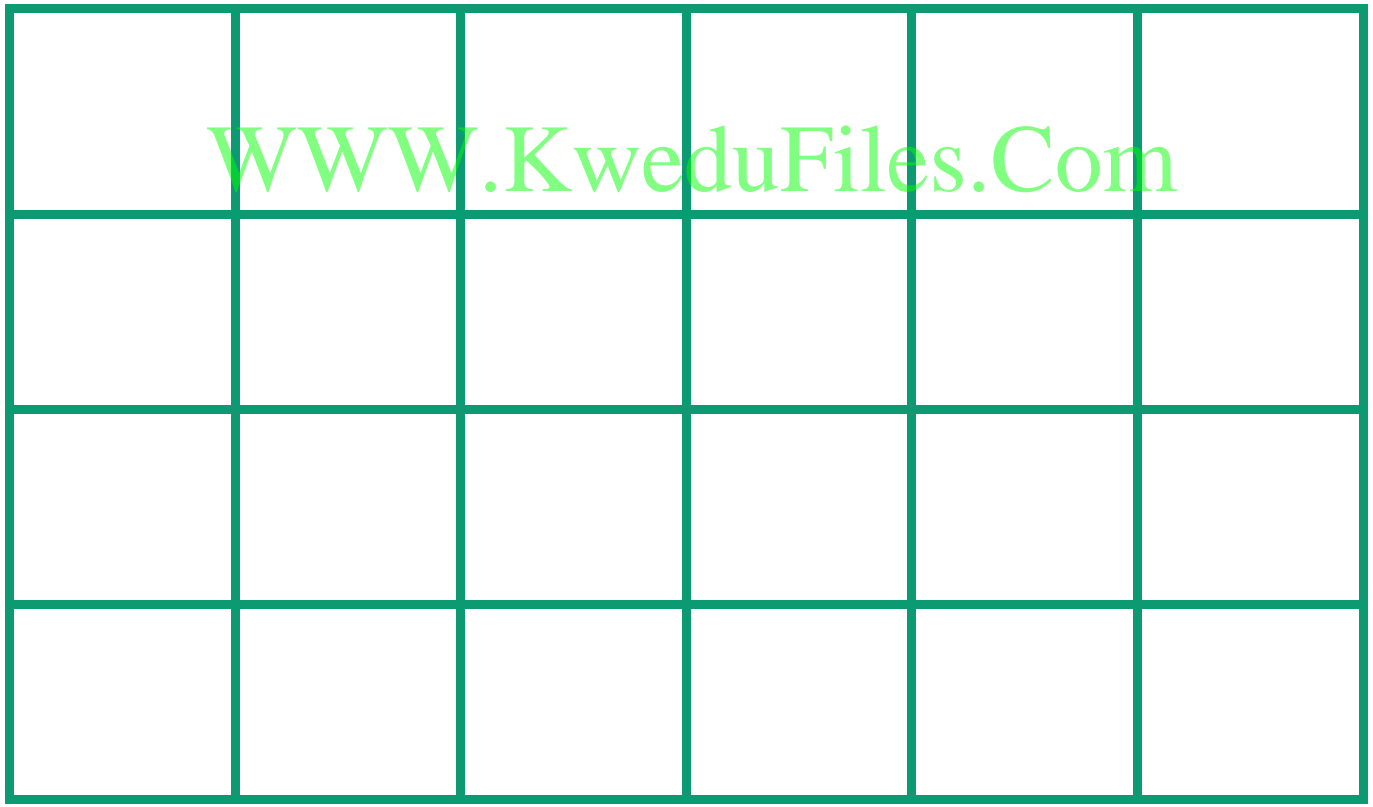

WWW.KweduFiles.Com

كم عدد المربعات بالشكل ؟

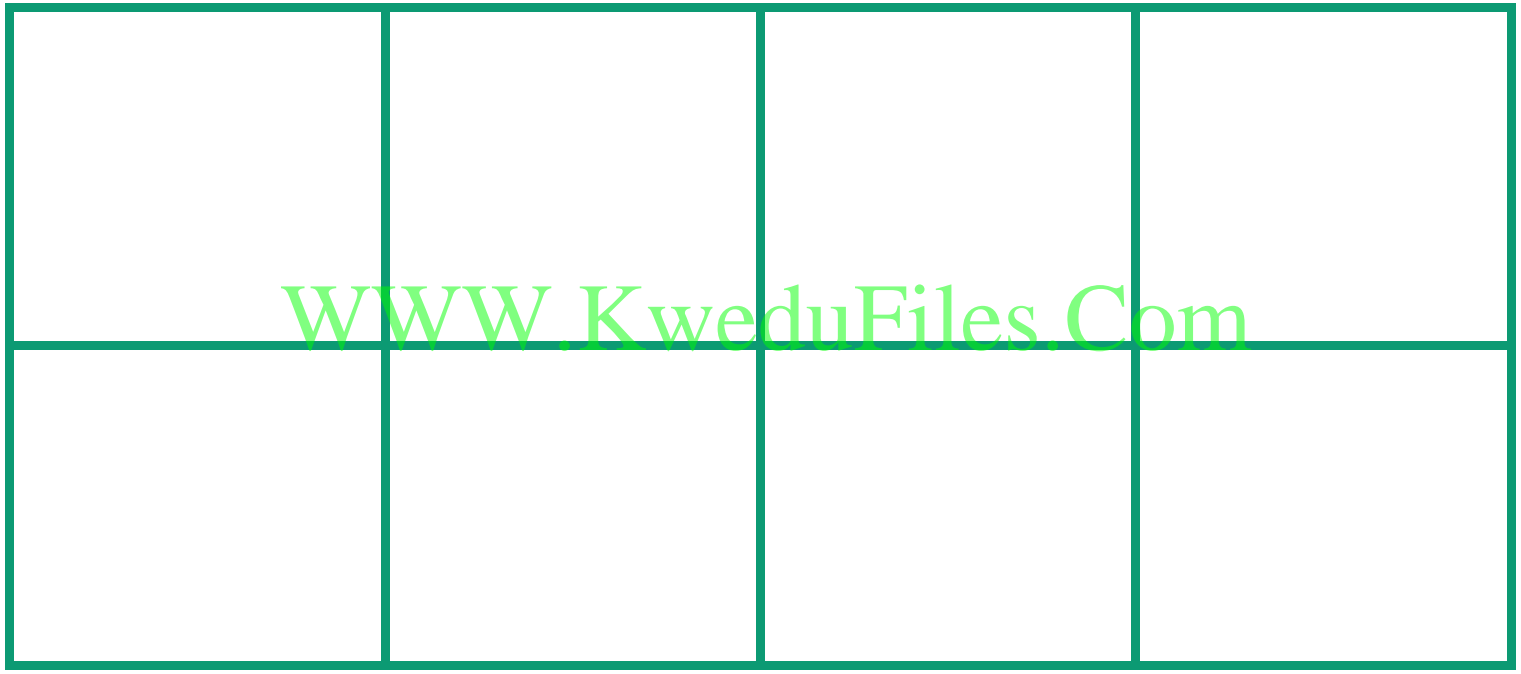

WWW.KweduFiles.Com

• محيط المربع والمستطيل

www.KuwaitiFiles.Com

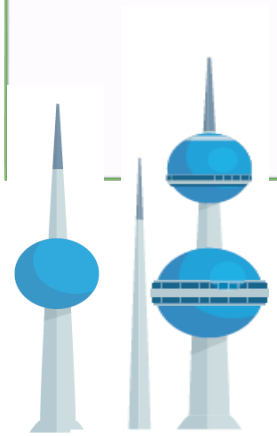

بند(١٣-٦)

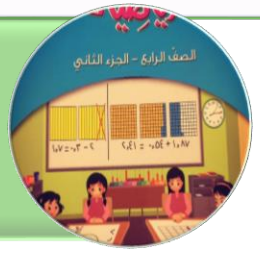

أوجد محيط الشكل

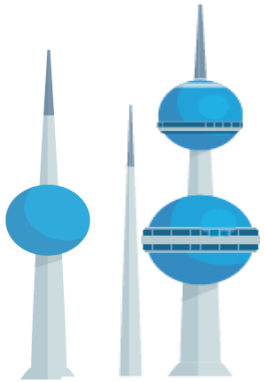

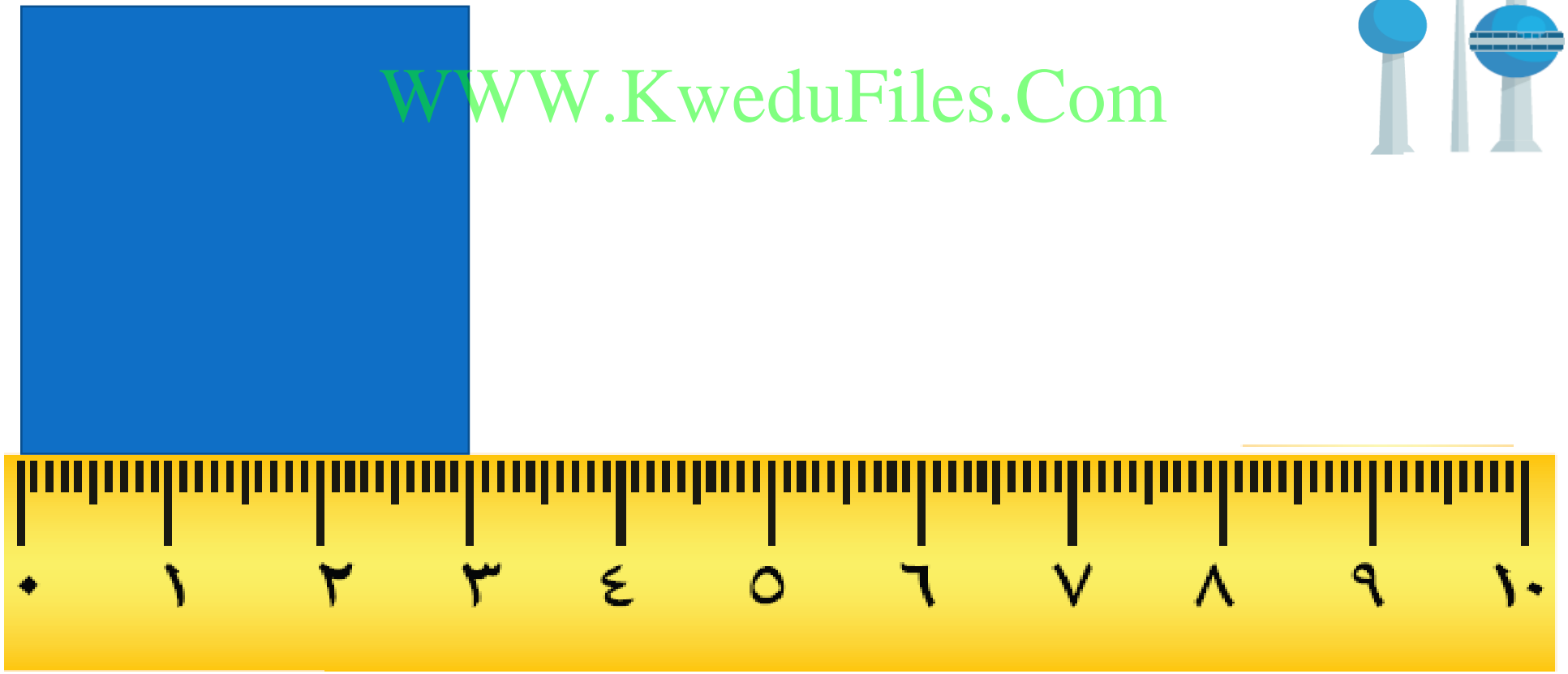

WWW.KweduFiles.Com

أوجد محيط الشكل

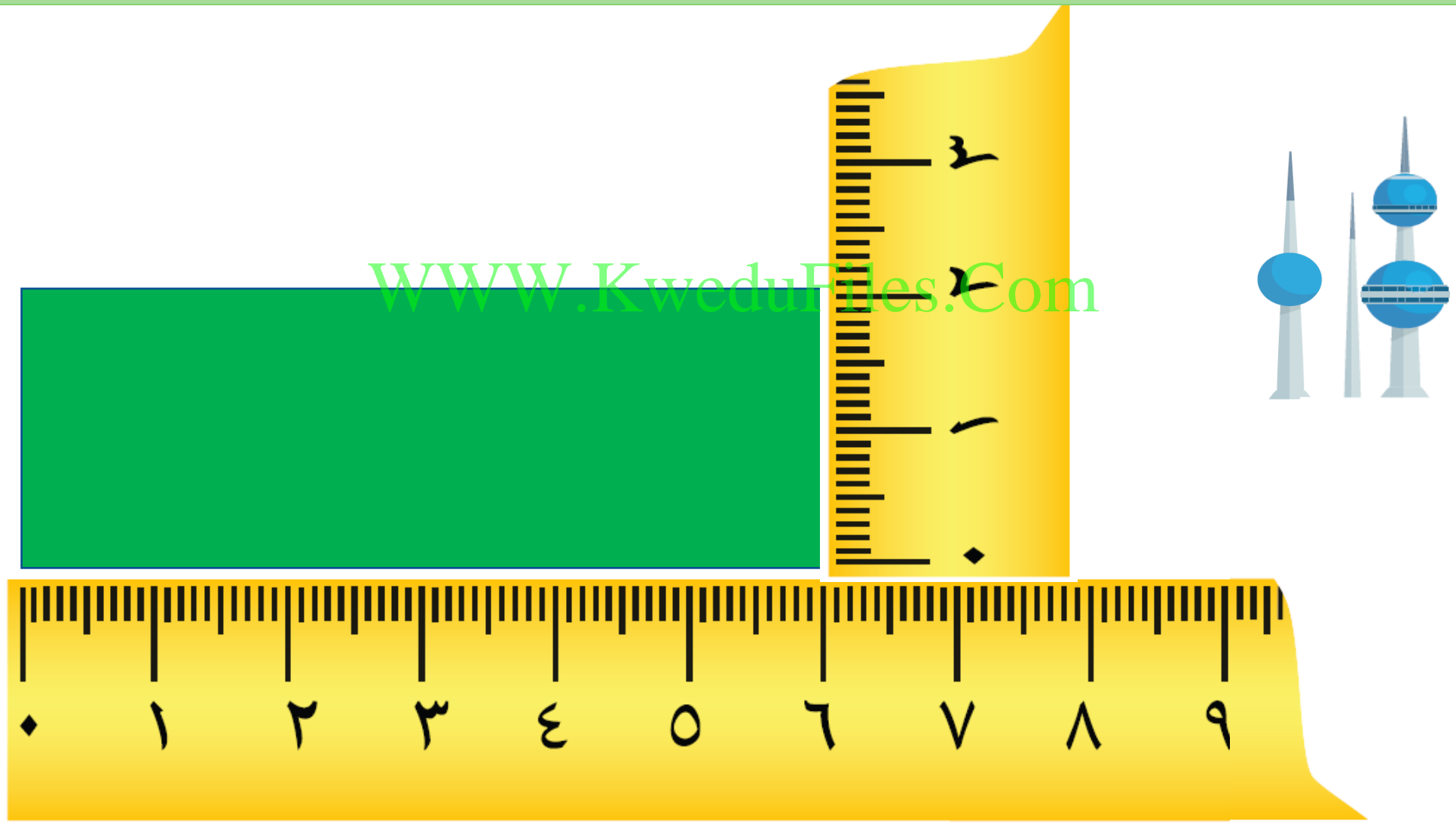

WWW.KweduFiles.Com

أوجد محيط الشكل

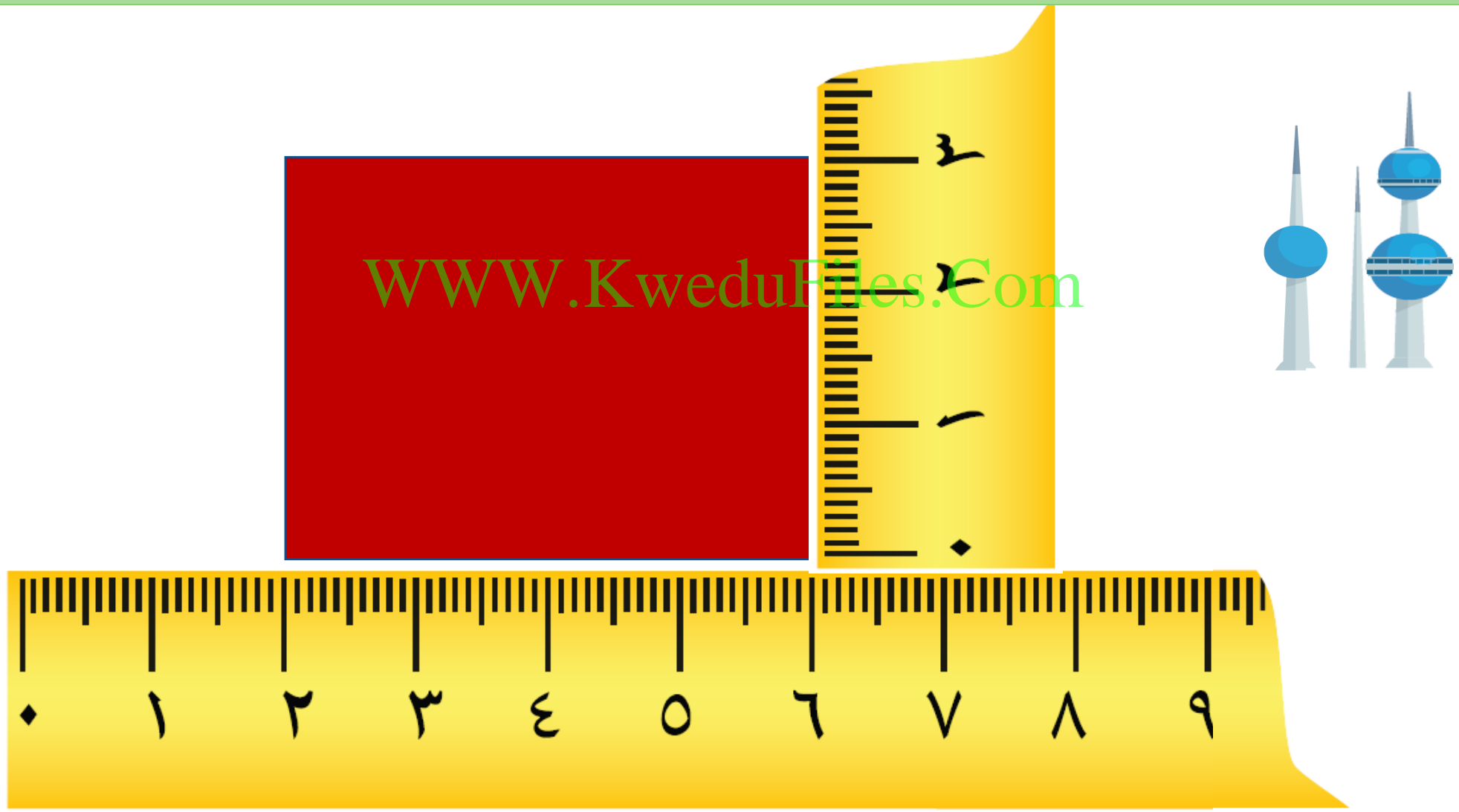

WWW.KweduFiles.Com

أوجد محيط الشكل

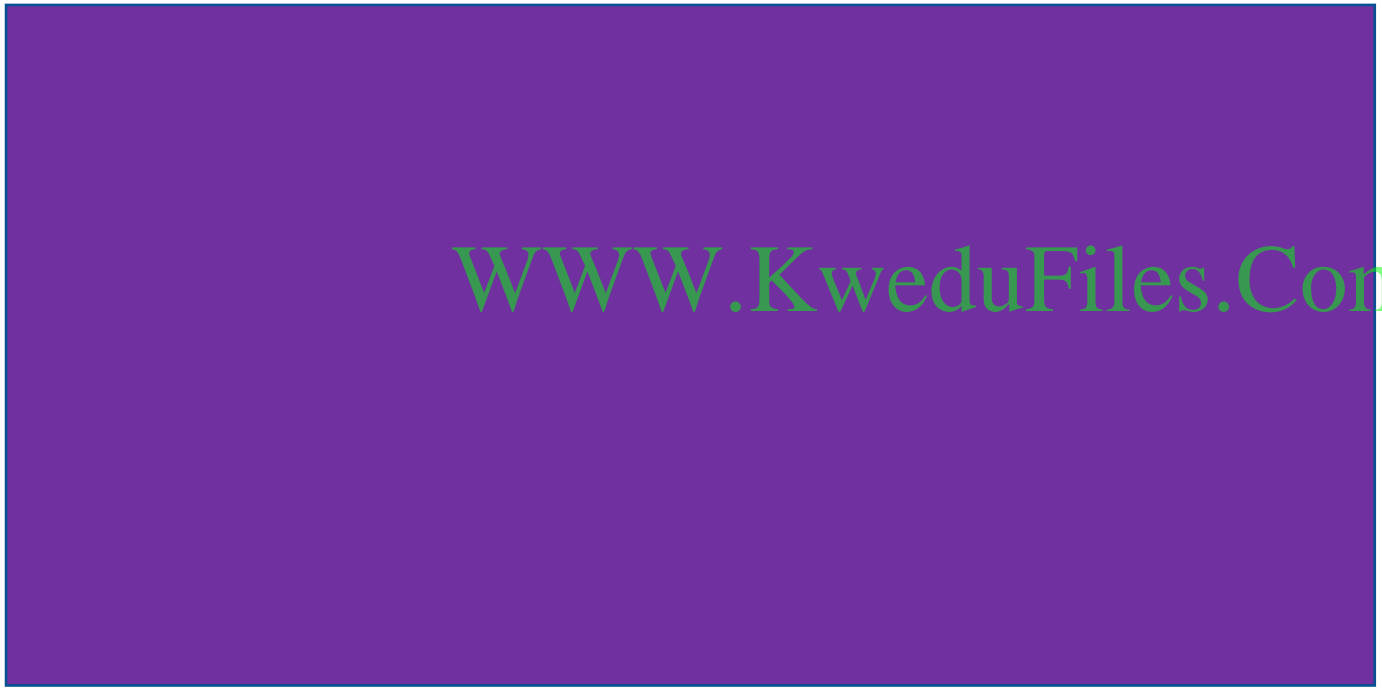

WWW.KweduFiles.Com

٤ سم

٨ سم

أوجد محيط الشكل

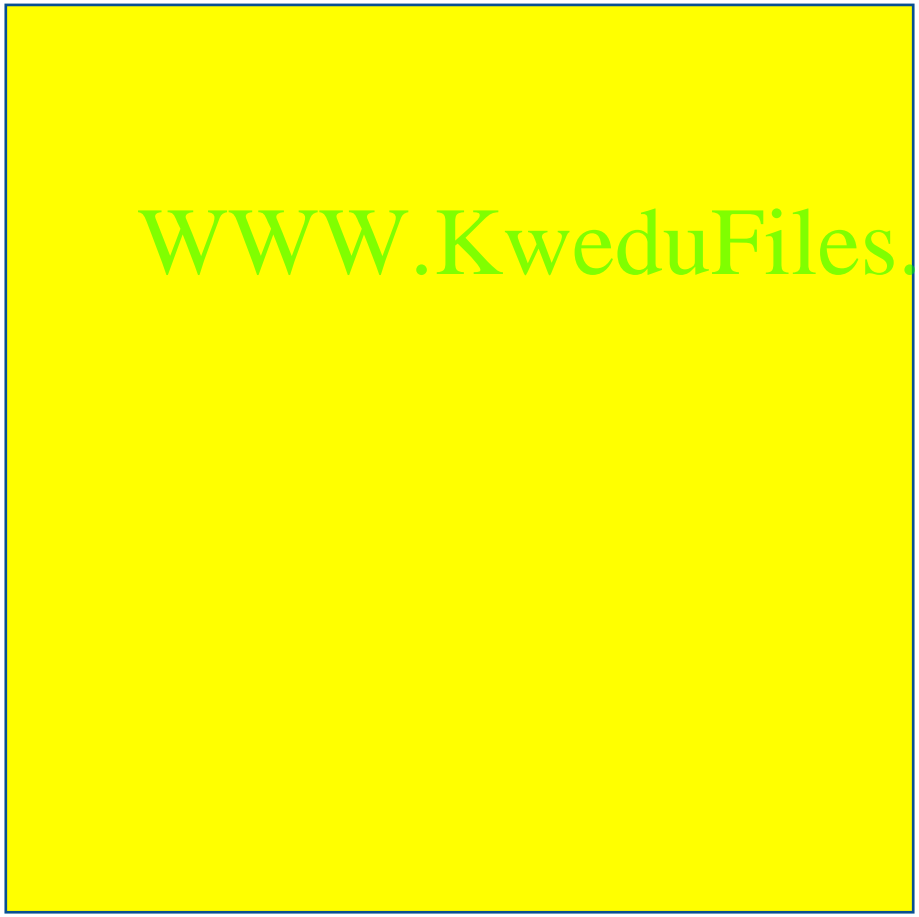

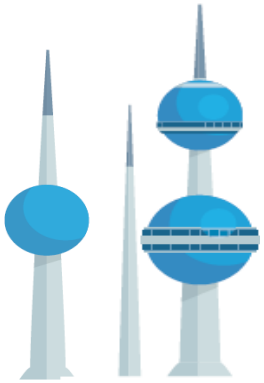

WWW.KweduFiles.Com

٥ سم

زينت فاطمة مفرش طاولة

على شكل مستطيل طوله

WWW.KweduFiles.Com

٤ م و عرضه ٢ م بشريط ؟

ما طول الشريط ؟

مربع محيطه ٣٢ سم ، فما طول ضلعه ؟

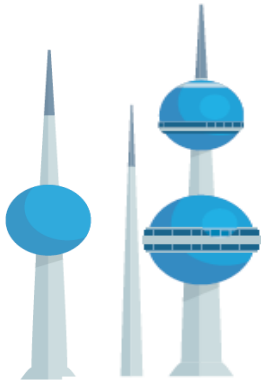

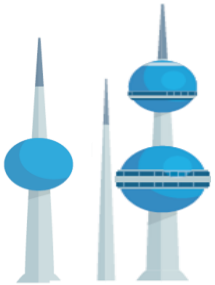

WWW.KweduFiles.Com

مجموع أطوال أضلاع

مستطيل ١٨ سم ، إذا كان

WWW.KweduFiles.Com

عرض المستطيل ٤ سم فما

طوله ؟

• قياس و مقارنة مساحة أسطح مستوية

www.KweduFiles.Com

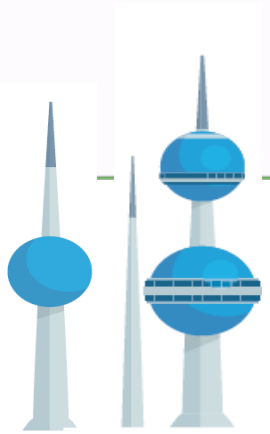

بند(١٣-٧)

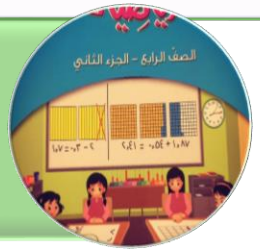

اكتب مساحة المنطقة بالوحدات المربعة

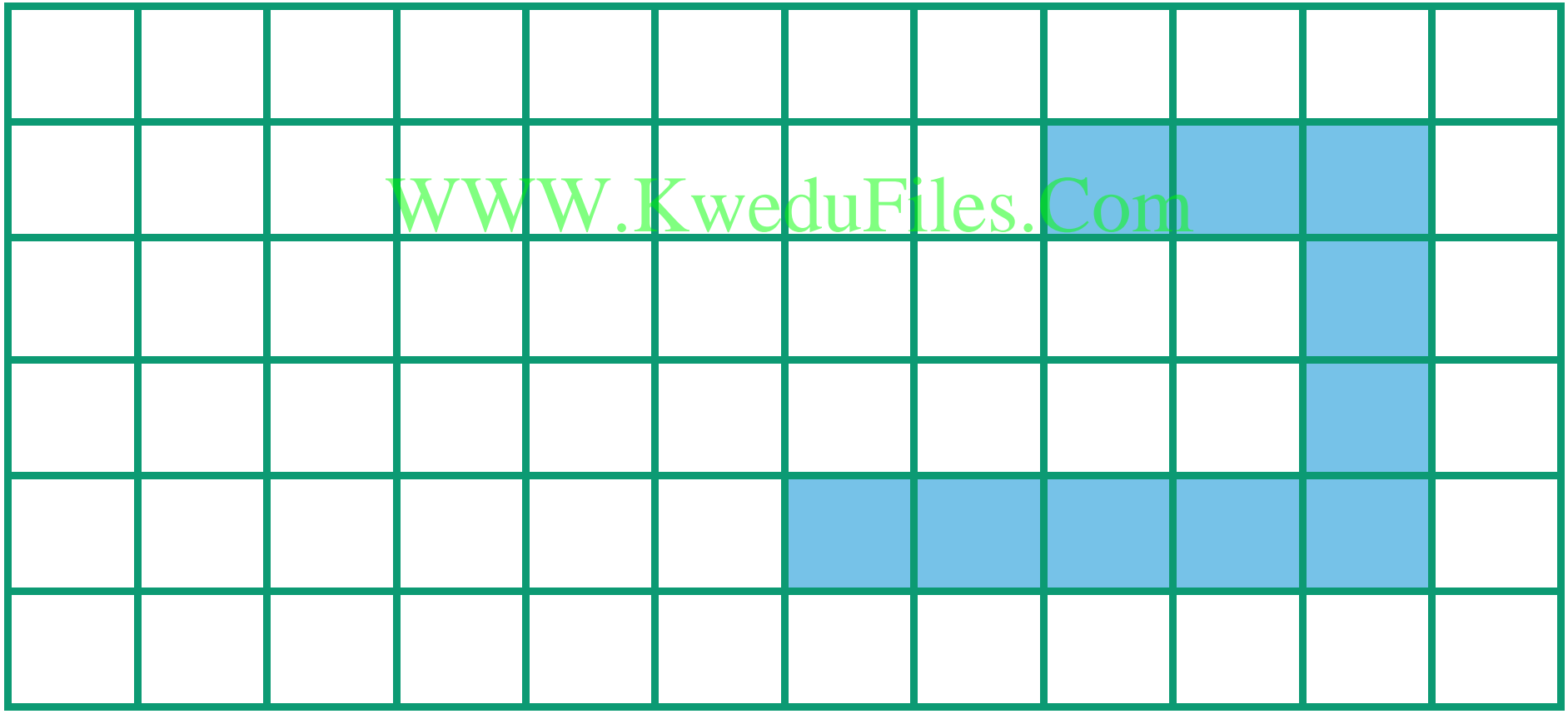

WWW.KweduFiles.Com

اكتب مساحة المنطقة بالوحدات المربعة

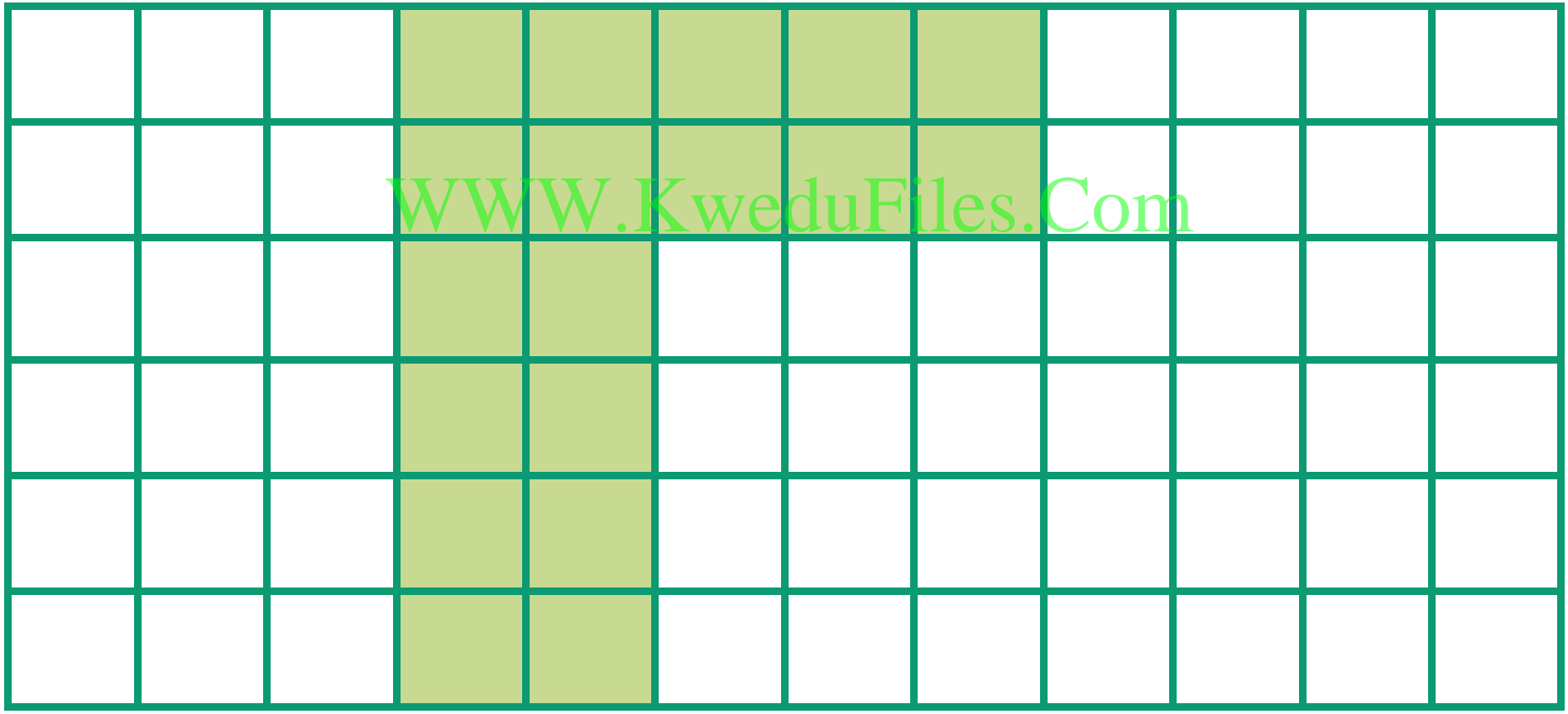

WWW.KweduFiles.Com

اكتب مساحة المنطقة بالوحدات المربعة

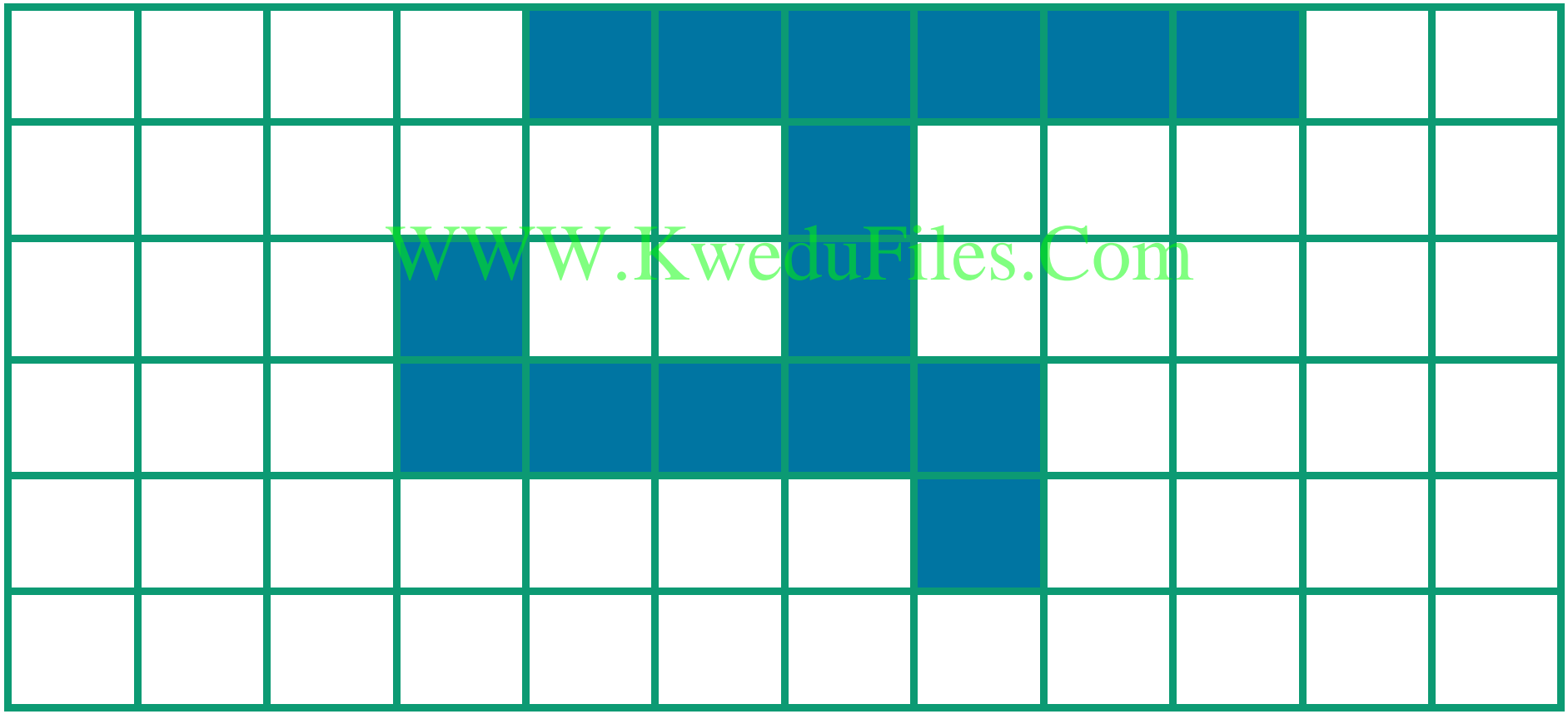

WWW.KweduFiles.Com

اكتب مساحة المنطقة بالوحدات المربعة

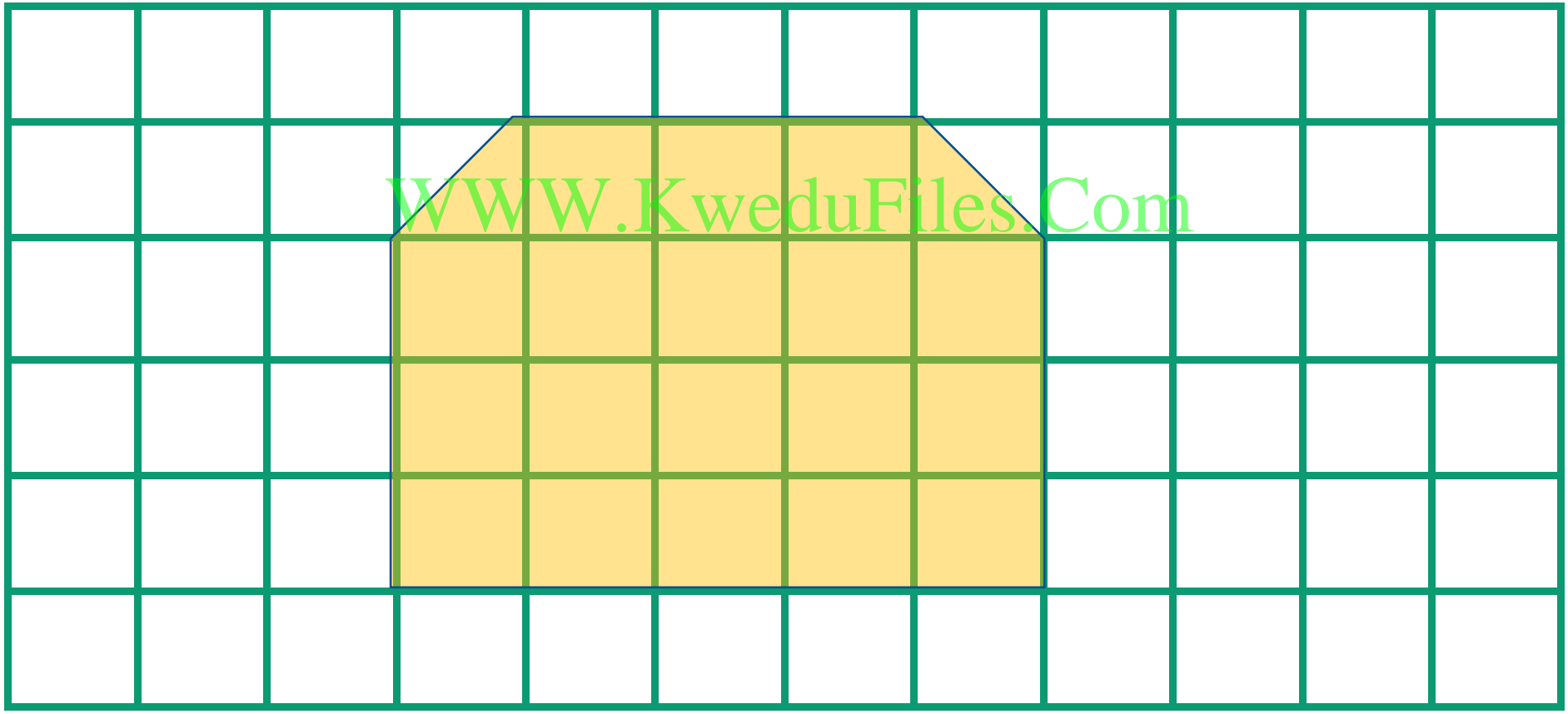

WWW.KweduFiles.Com

اكتب مساحة المنطقة بالوحدات المربعة

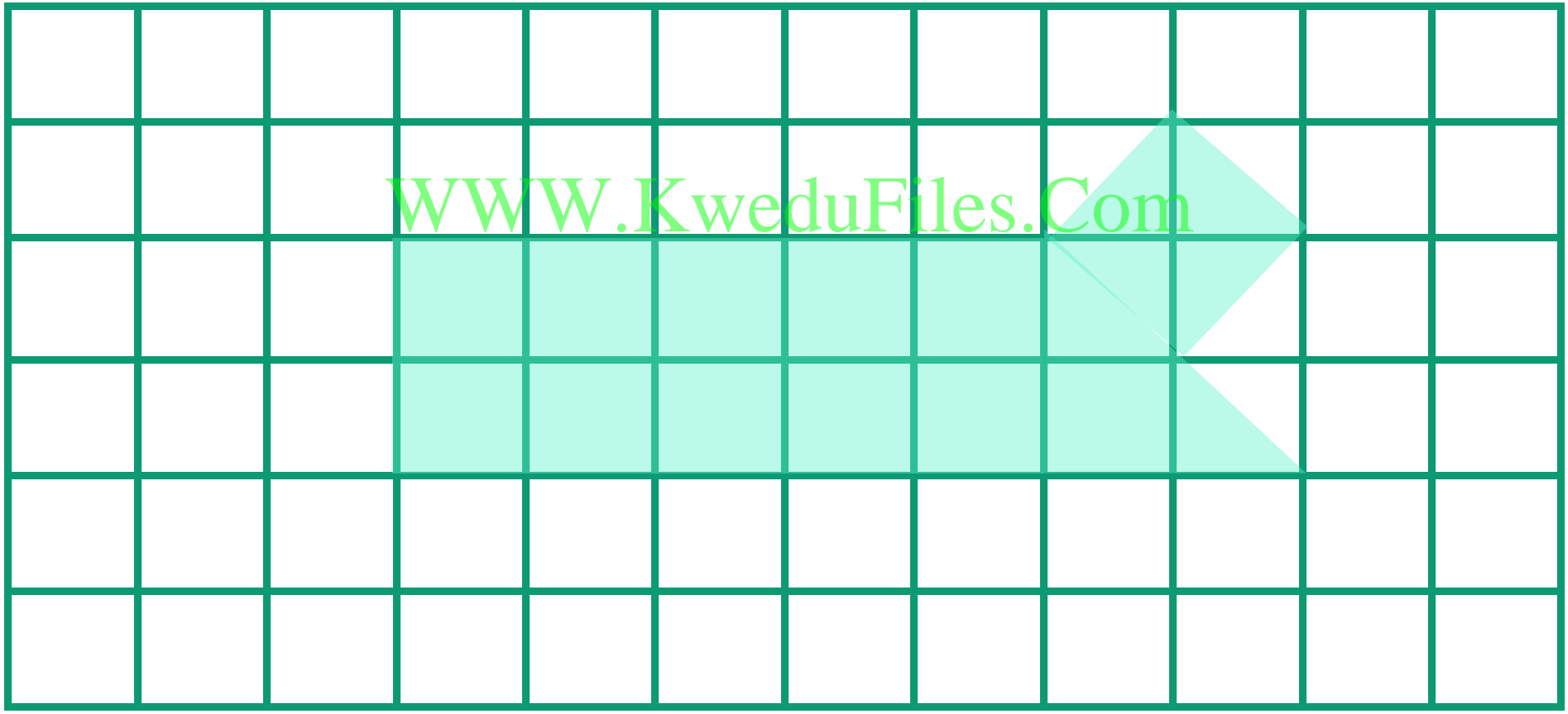

WWW.KweduFiles.Com

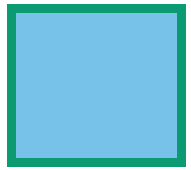

شكل(١)

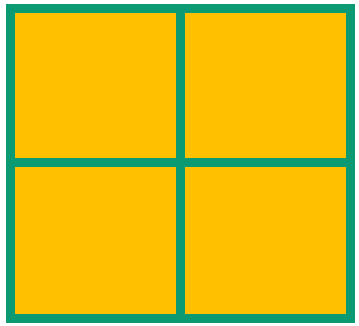

شكل(٢)

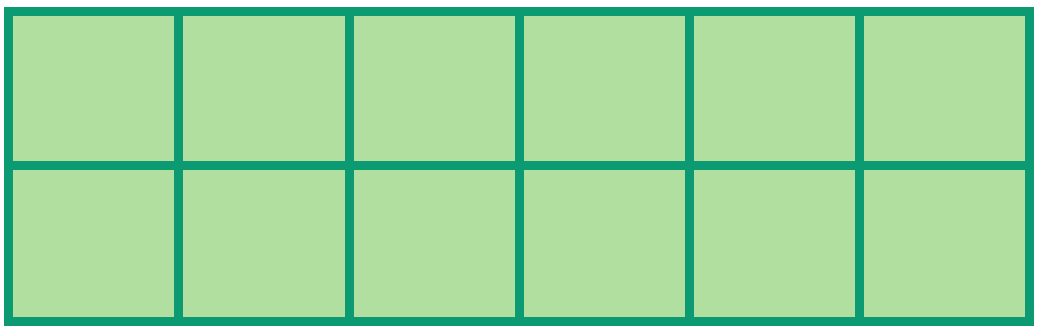

شكل(٣)

WWW.KweduFiles.Com

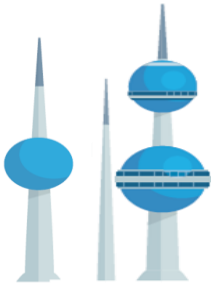

كم منطقة مربعة من الشكل(١)

تحتاج لتغطية المنطقة في الشكل (٢) ؟

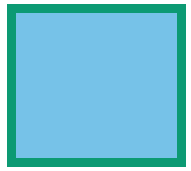

شكل(١)

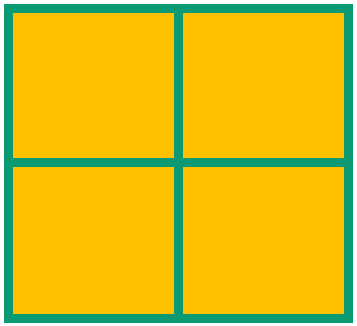

شكل(٢)

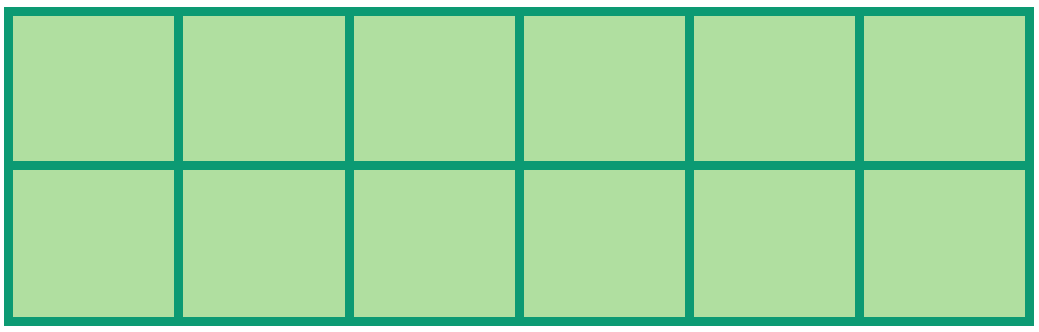

شكل(٣)

WWW.KweduFiles.Com

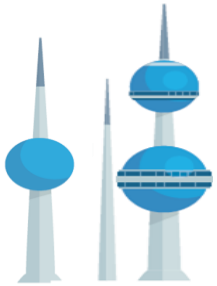

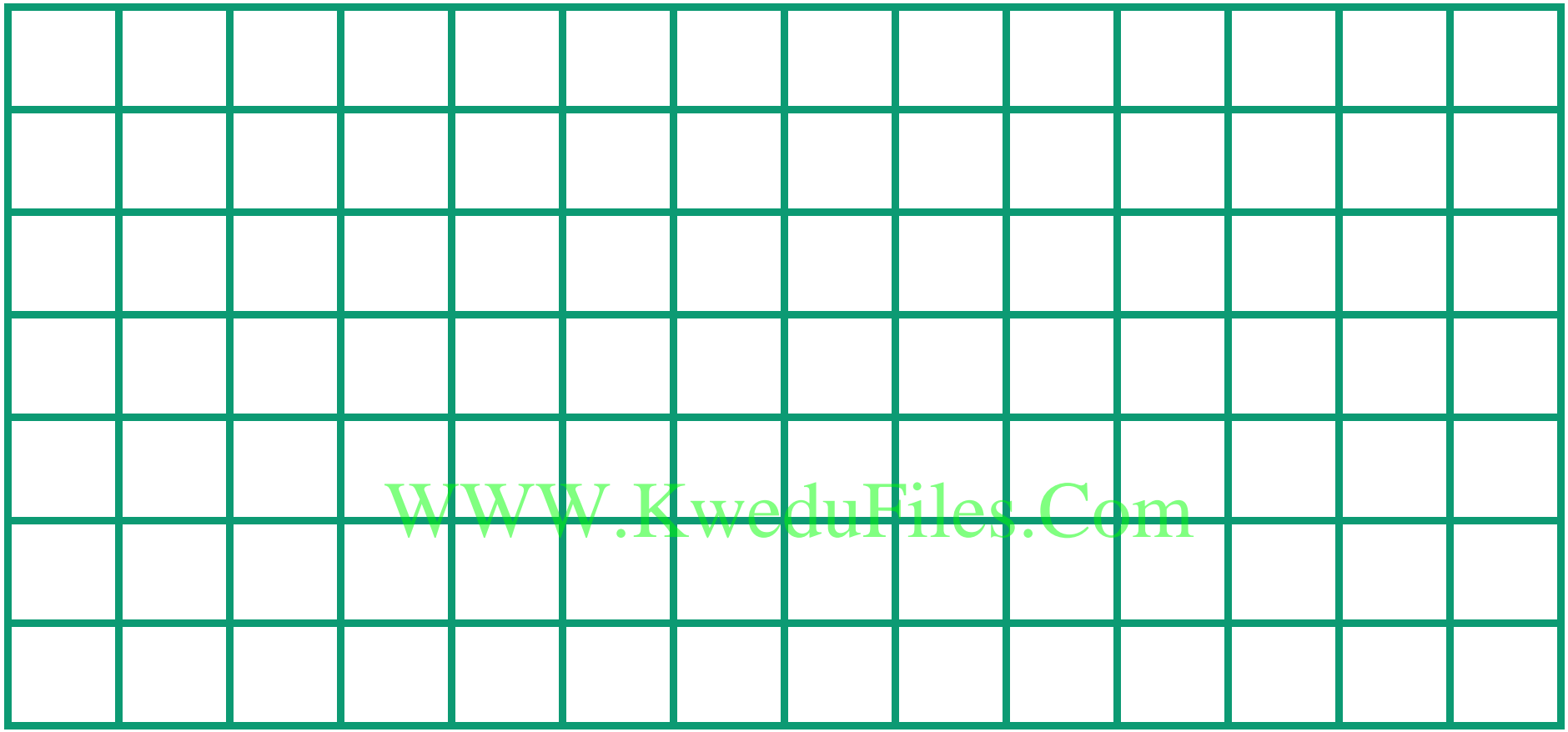

كم منطقة مربعة من الشكل(٢)

تحتاج لتغطية المنطقة في الشكل (٣) ؟

WWW.KweduFiles.Com

باستخدام الشبكة ظلل منطقة مساحتها

٨ وحدات مربعة . أعط حلين مختلفين .

أكمل رسم الشكل لتصبح مساحته ١٤ وحدة مربعة

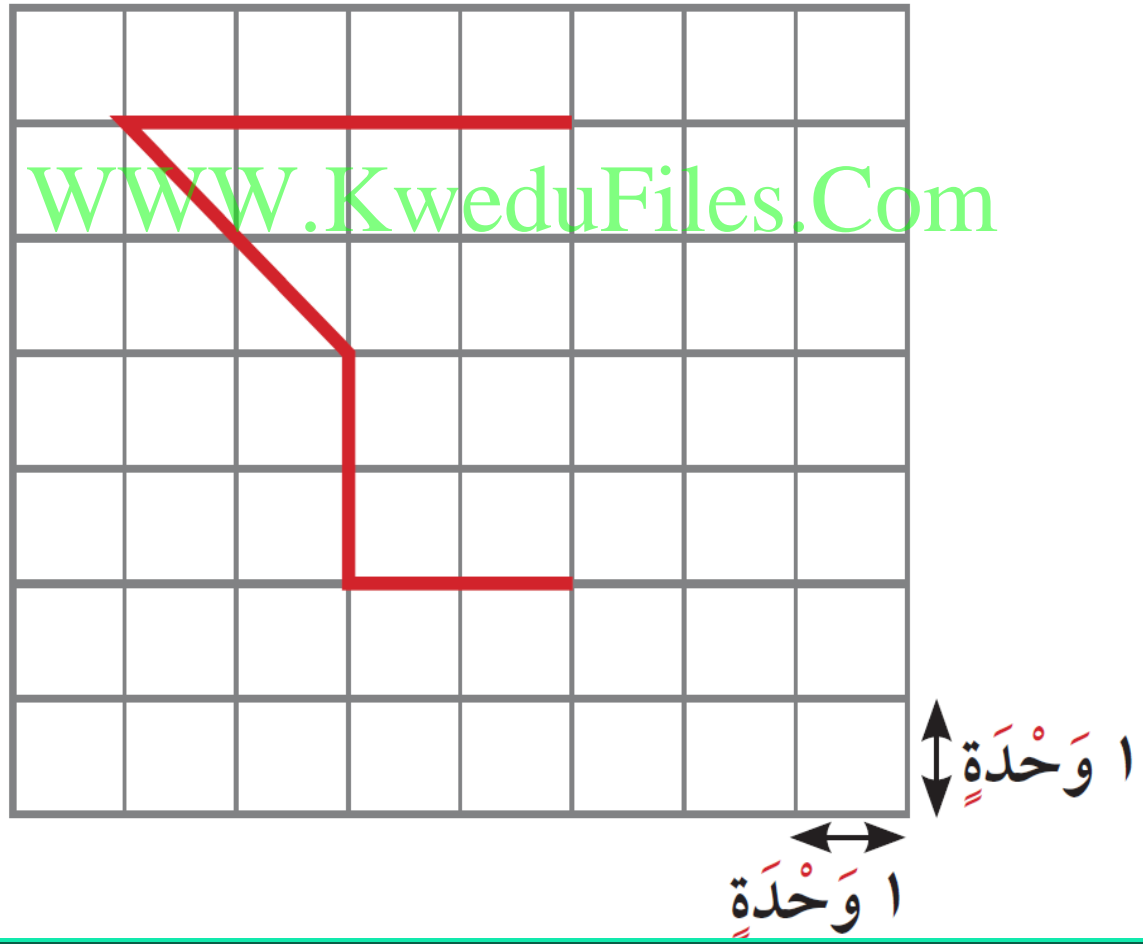

WWW.KweduFiles.Com

• مساحة المنطقة المستطيلة و المنطقة المربعة

www.KweduFiles.Com

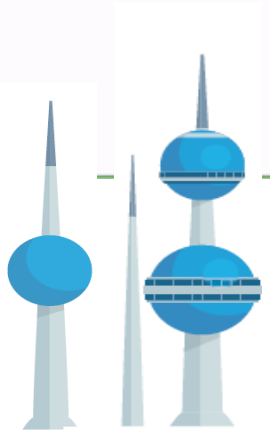

بند(١٣-٨)

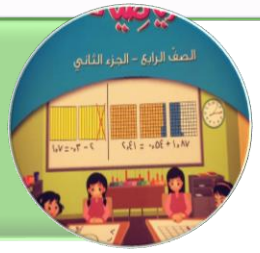

اكتب اسم الشكل و احسب مساحته بالوحدات المربعة

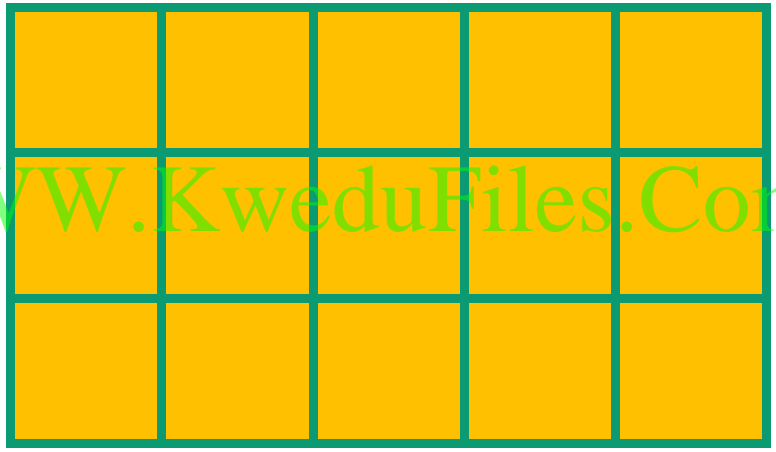

WWW.KweduFiles.Com

اسم الشكل : _____

م = _____

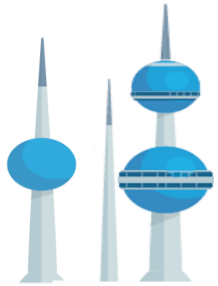

اكتب اسم الشكل و احسب مساحته بالوحدات المربعة

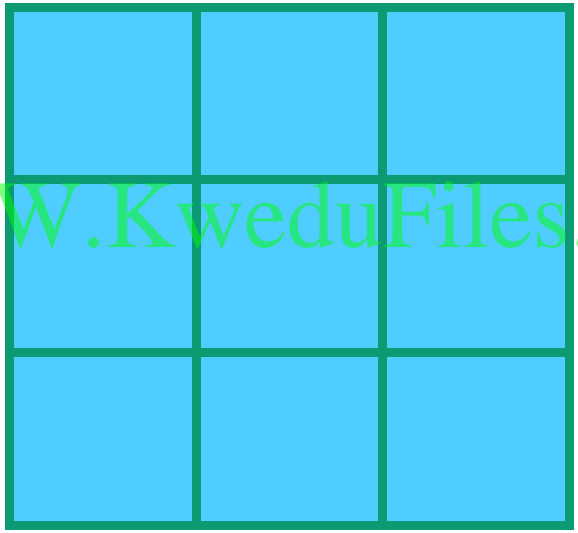

WWW.KweduFiles.Com

اسم الشكل : _____

م = _____

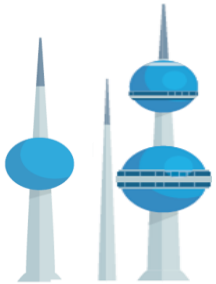

اكتب اسم الشكل و احسب مساحته بالوحدات المربعة

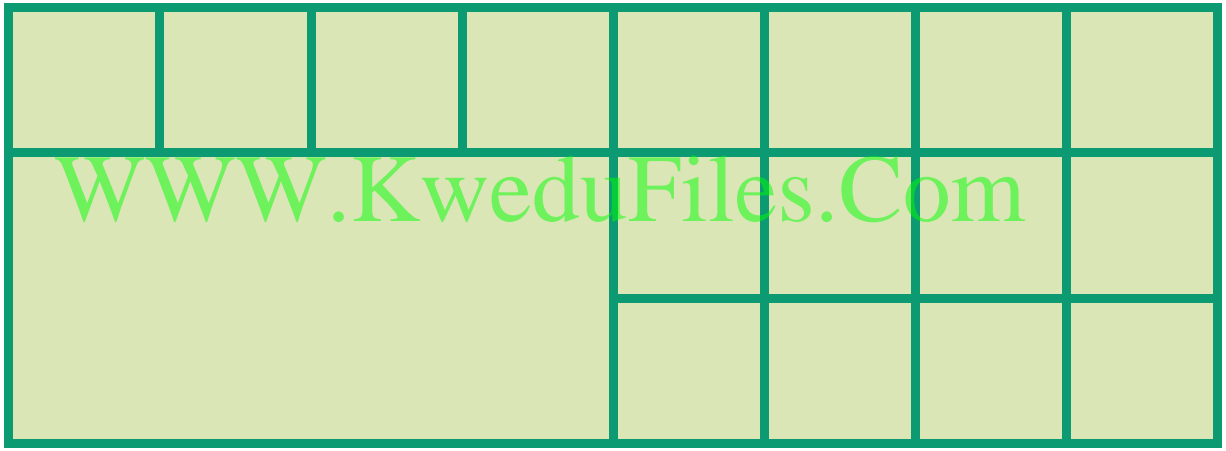

WWW.KweduFiles.Com

اسم الشكل : _____

م = _____

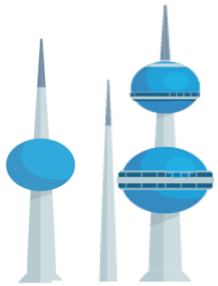

أوجد مساحة الشكل

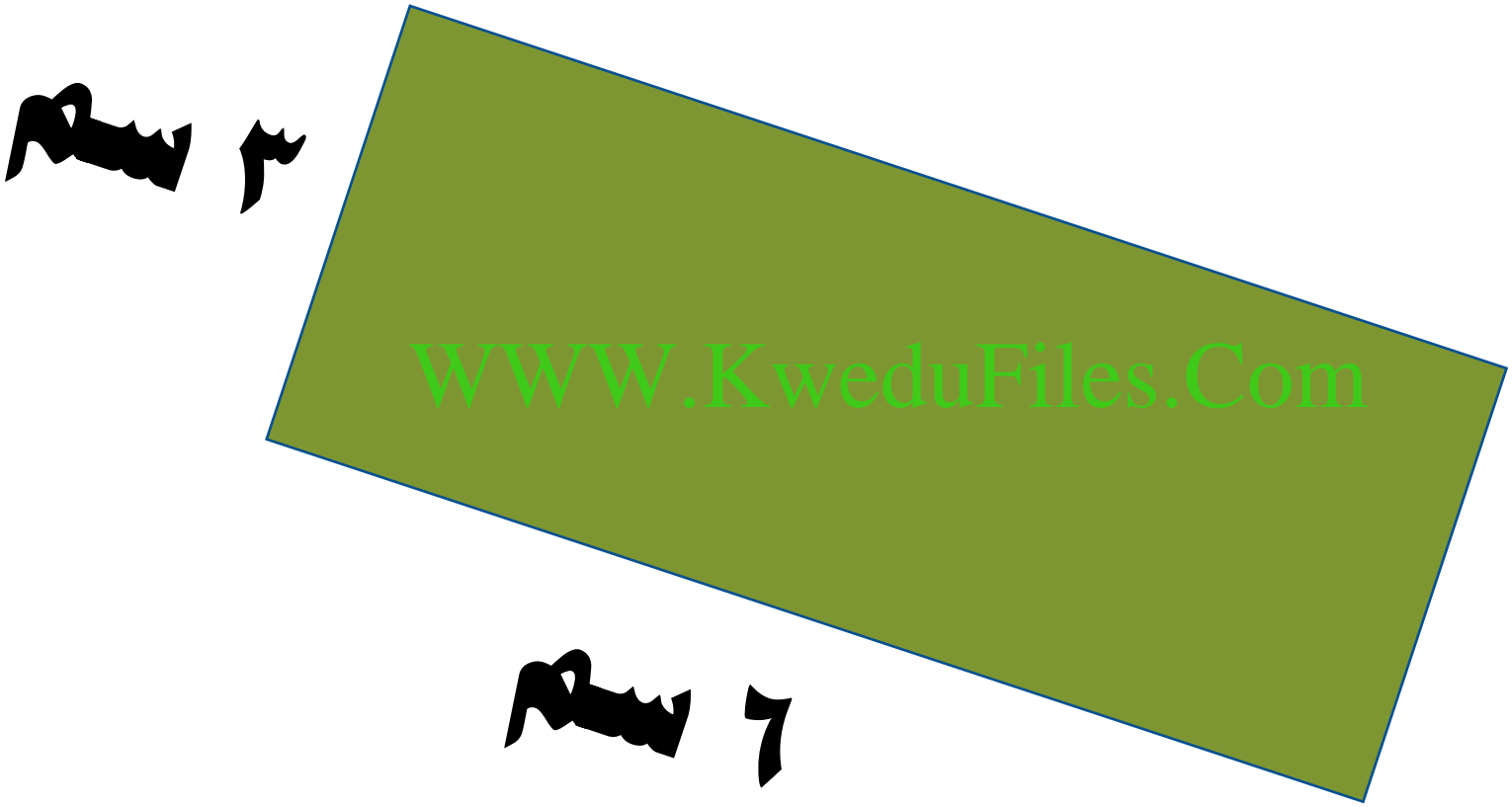

WWW.KweduFiles.Com

أوجد مساحة الشكل

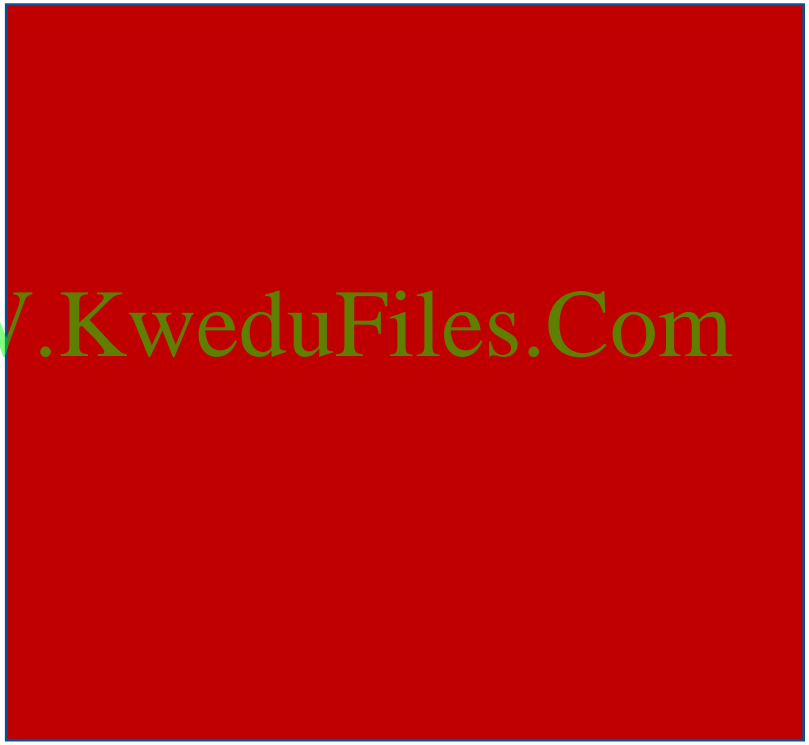

٤ سم

WWW.KweduFiles.Com

احسب مساحة ساحة

مدرسة طولها ٣٠ متراً

www.KweduFiles.Com

و عرضها ١٩ متراً .

تريد رغد شراء قطعة قماش على شكل منطقة مربعة طول ضلعها ٤ م ، إذا كانت تكلفة المتر المربع الواحد ٥ دنانير ، فما تكلفة قطعة القماش ؟

WWW.KweduFiles.Com

أوجد مساحة و محيط الشكل

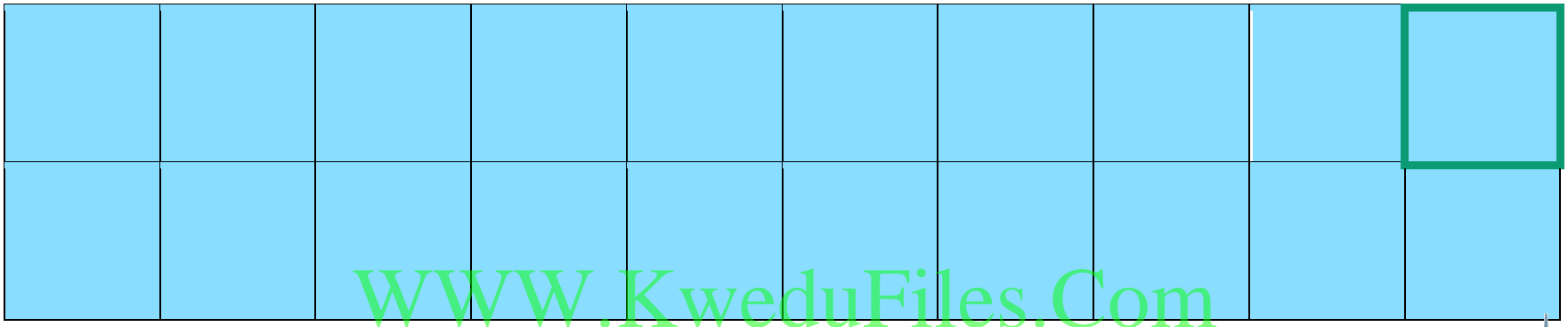

WWW.KweduFiles.Com

مساحة الشكل = _____

محيط الشكل = _____

أوجد مساحة و محيط الشكل

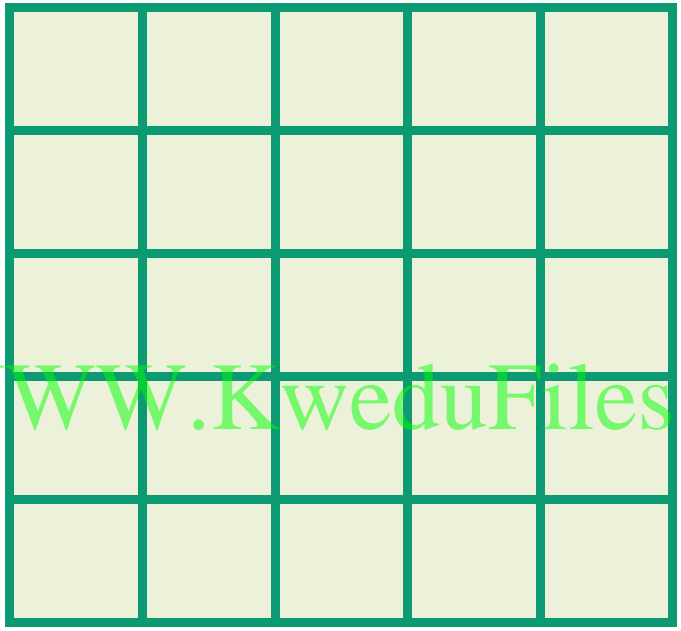

WWW.KweduFiles.Com

مساحة الشكل = _____

محيط الشكل = _____

• استكشاف الحجم

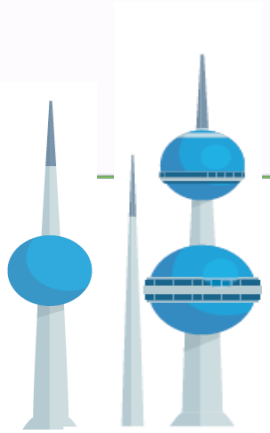

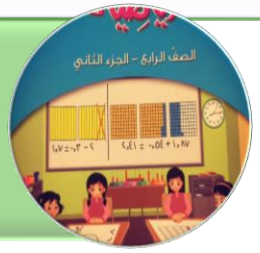

www.KuwaitTeacher.com

بند (١٣-٩)

أوجد حجم المجسم

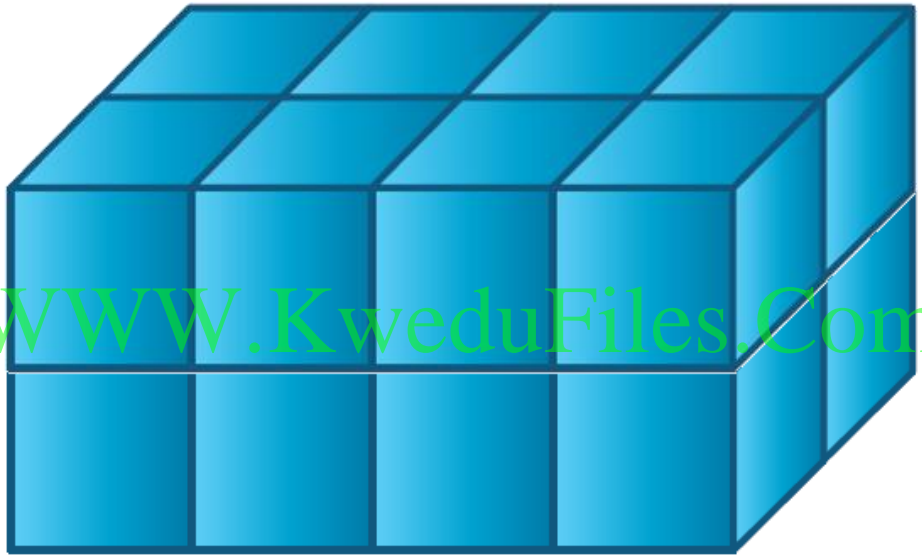

WWW.KweduFiles.Com

أوجد حجم المجسم

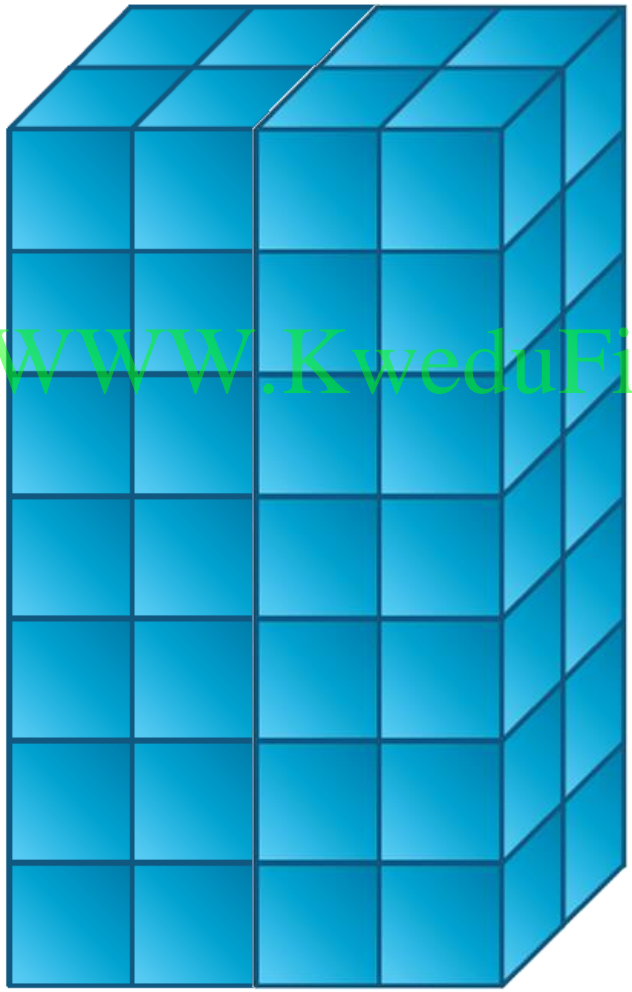

WWW.KweduFiles.Com

أوجد حجم المجسم

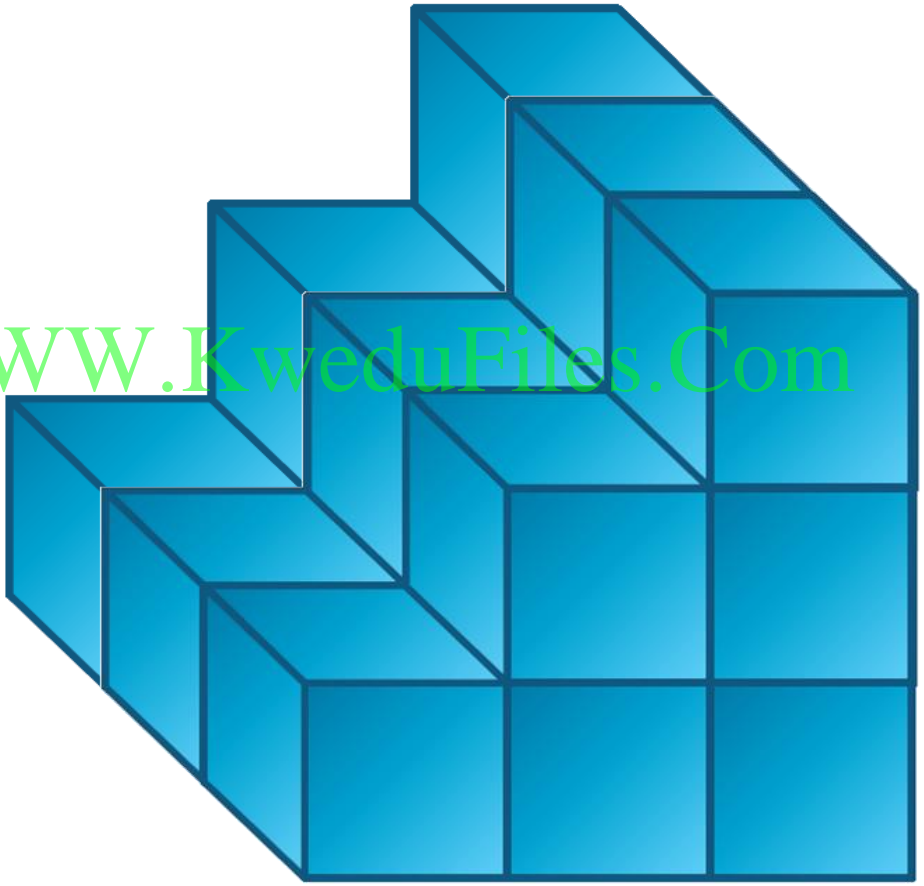

WWW.KweduFiles.Com

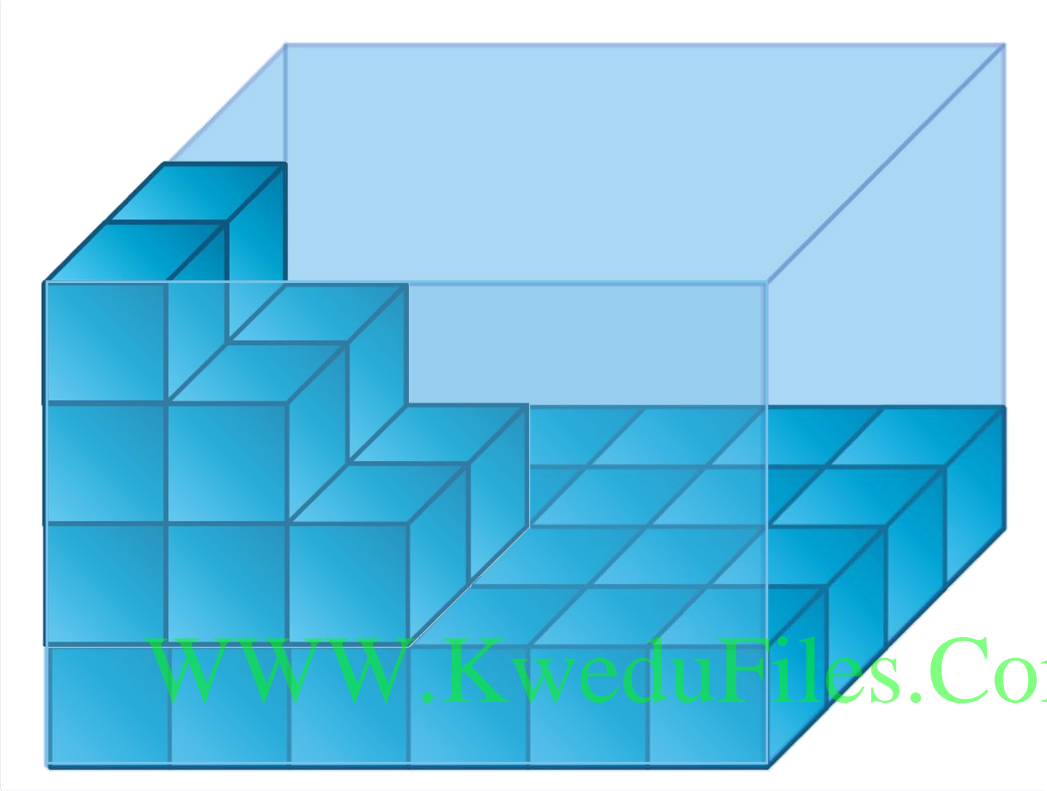

كم عدد المكعبات في الطبقة السفلية ؟ _____

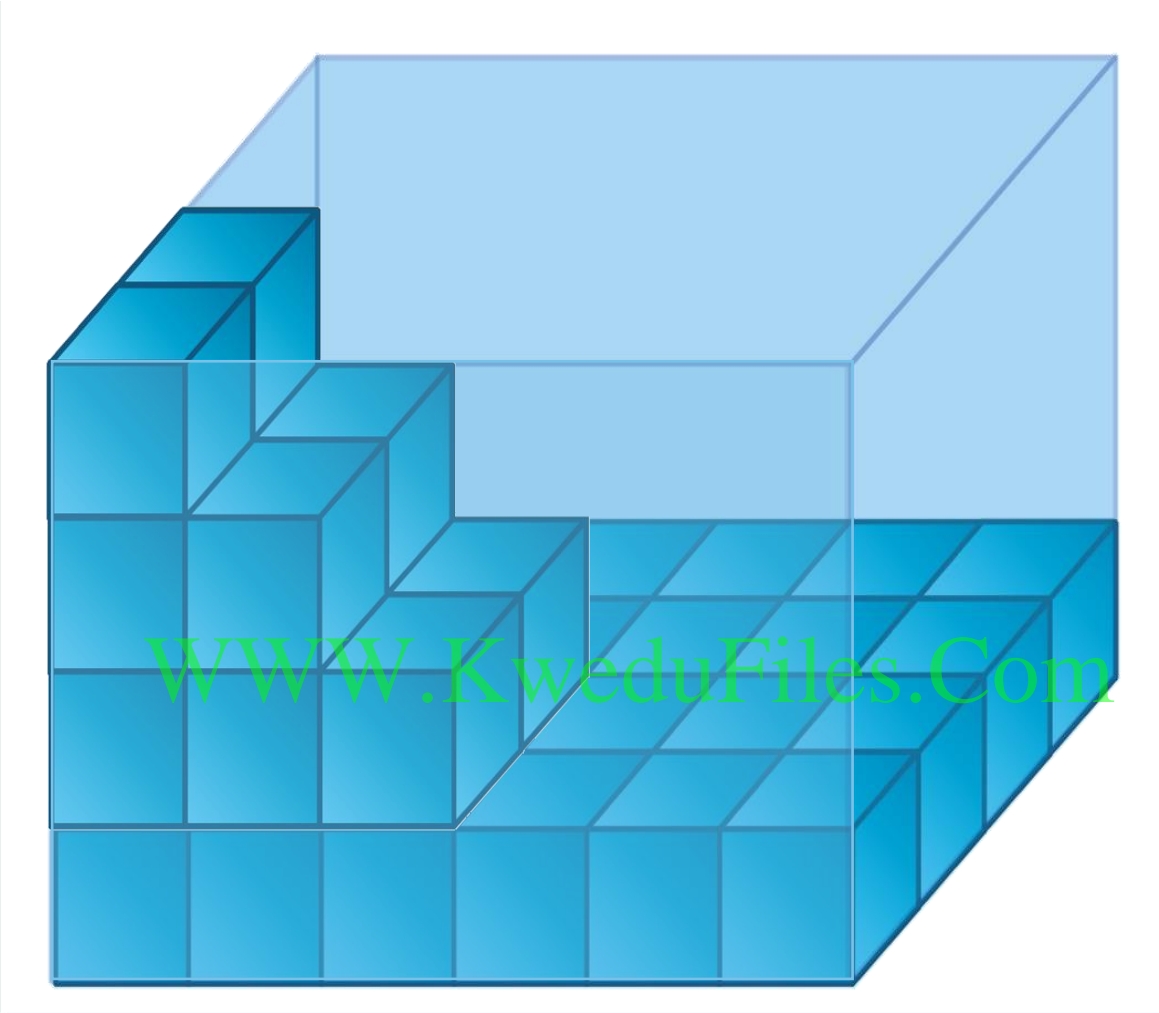

عدد الطبقات = _____

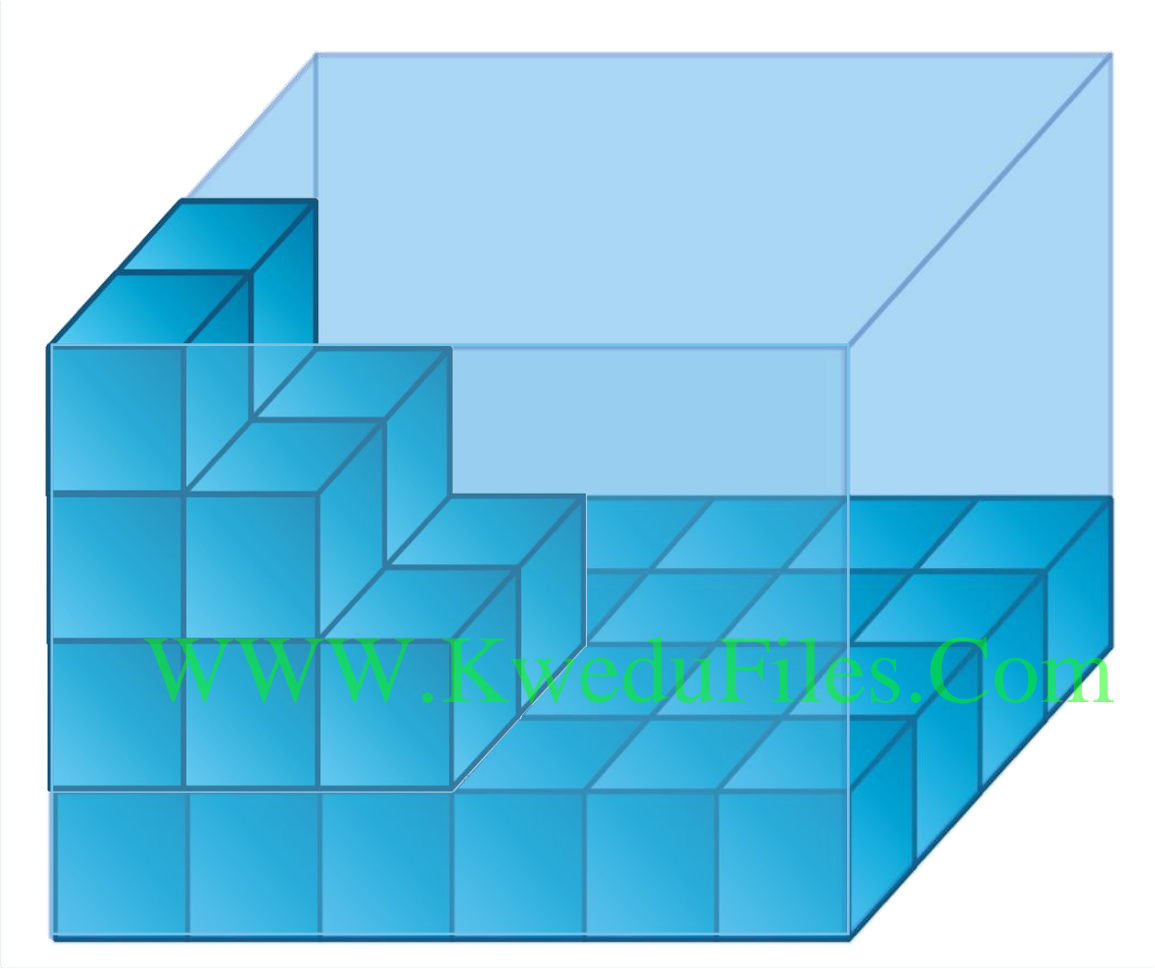

حجم المجسم = _____

مجسم حجمه ٧٢ وحدة

مكعبة في كل طبقة ٩ وحدات

WWW.KweduFiles.Com

مكعبة ، كم عدد طبقات

المجسم ؟

• التطابق والتناظر

WWW.KweduFiles.Com

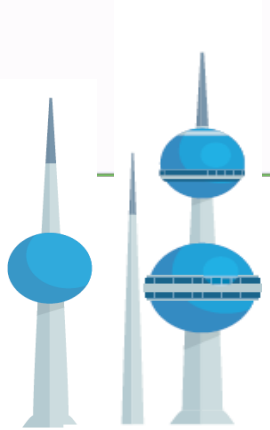

بند(١٣-١٠)

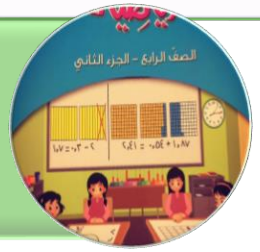

اكتب متطابقين أو غير متطابقين

WWW.KweduFiles.Com

اكتب متطابقين أو غير متطابقين

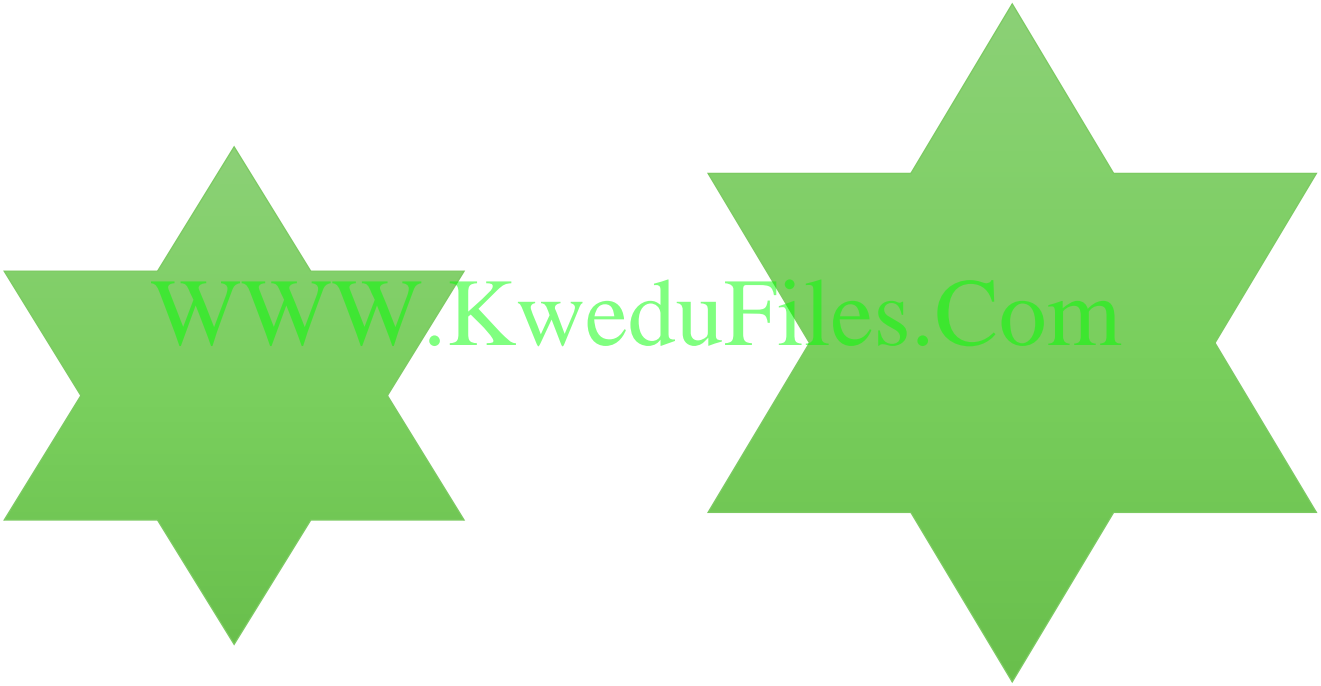

WWW.KweduFiles.Com

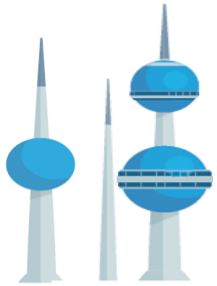

اكتب متطابقين أو غير متطابقين

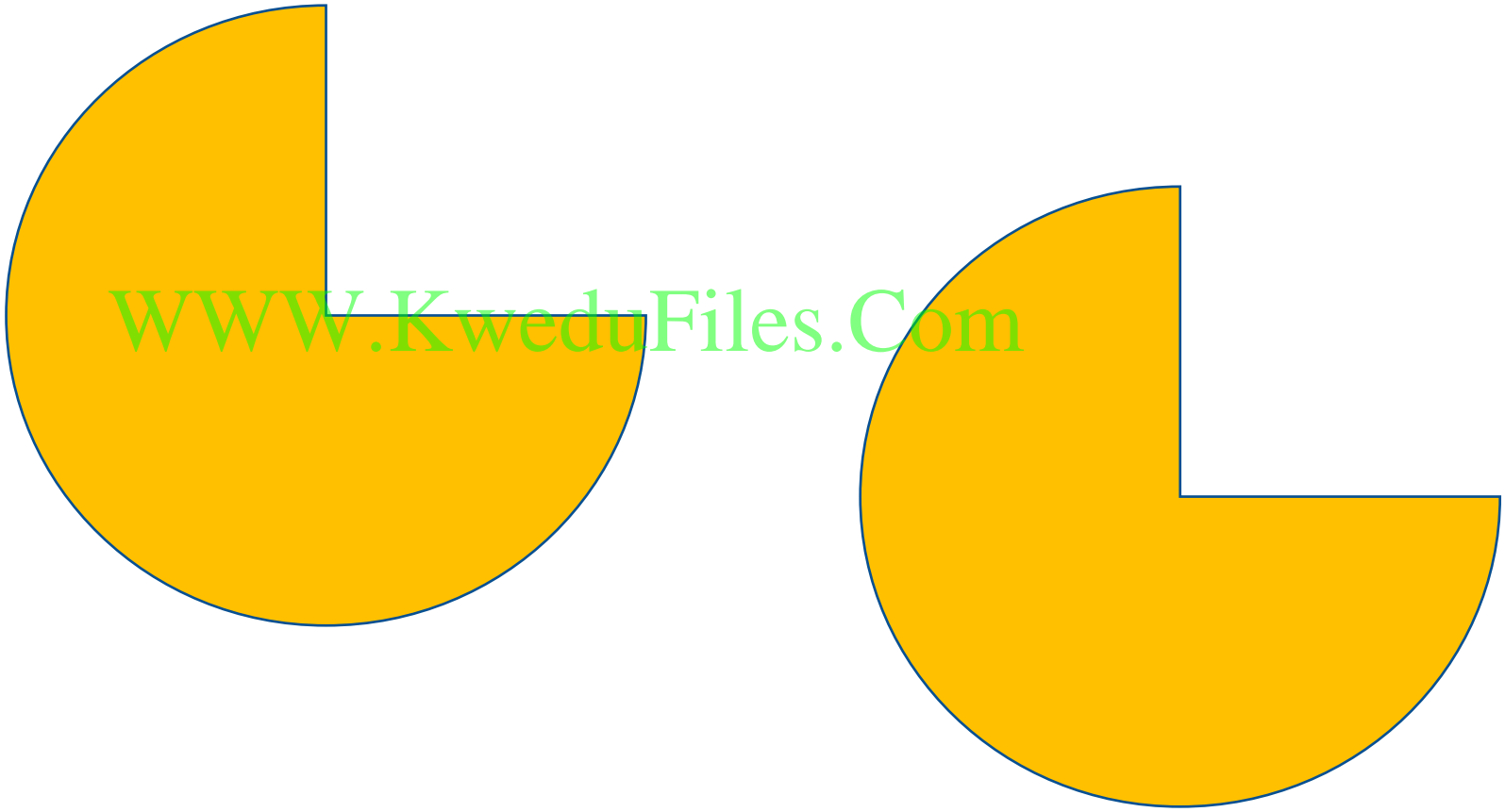

WWW.KweduFiles.Com

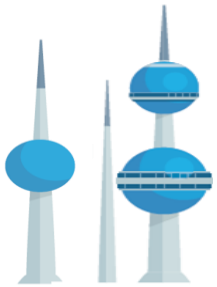

أكمل رسم الشكل

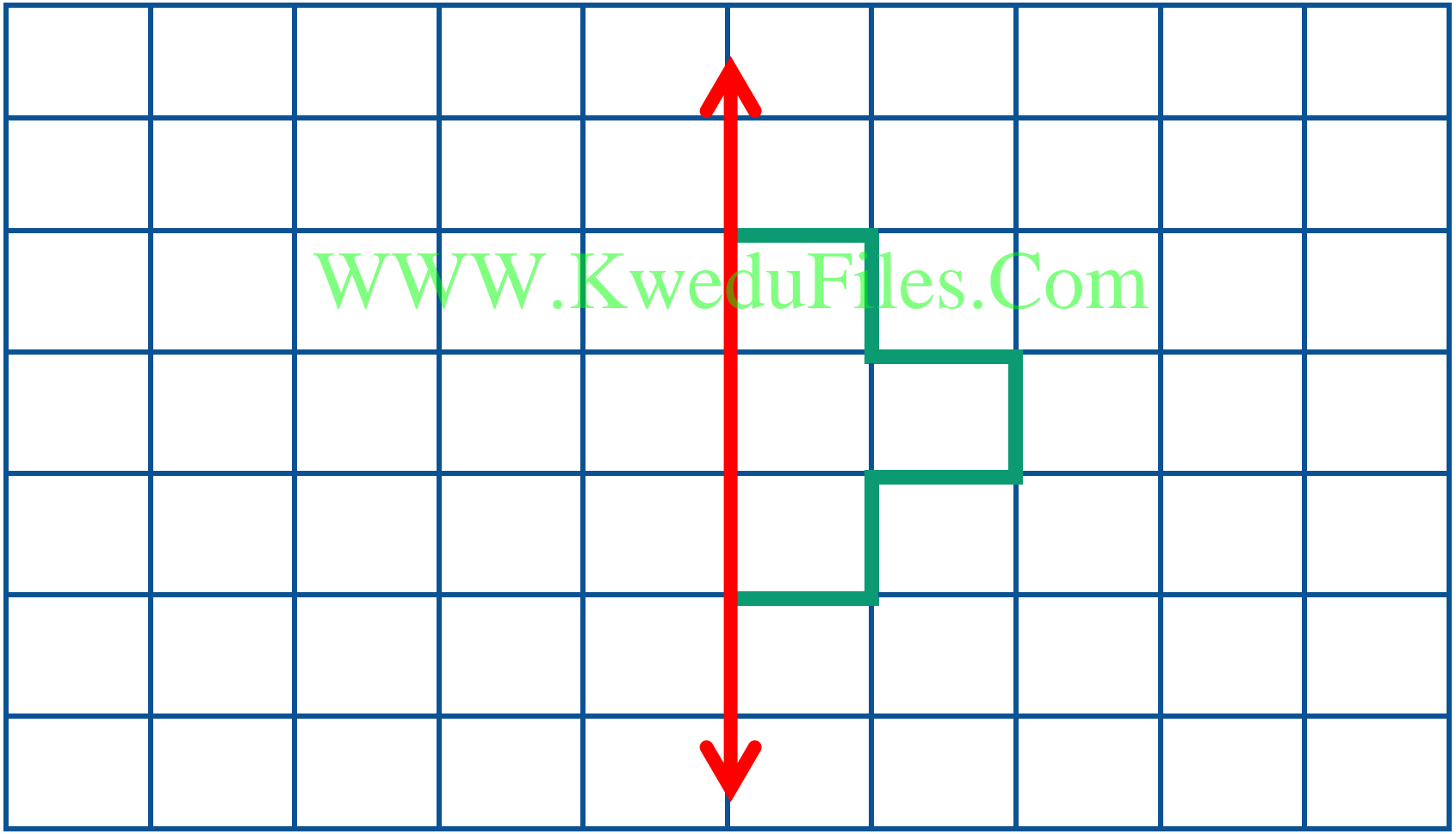

WWW.KweduFiles.Com

أكمل رسم الشكل

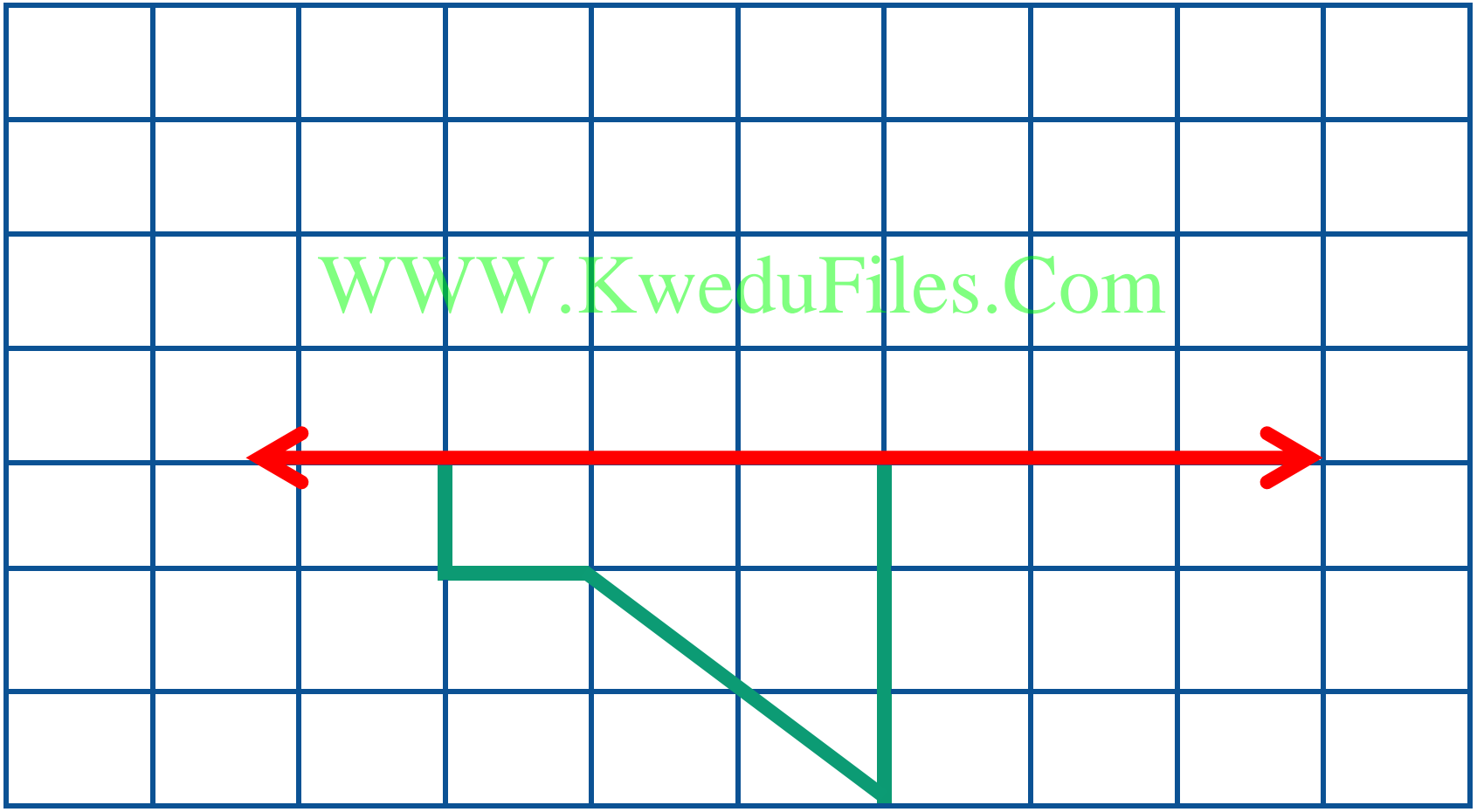

حركة الأشكال

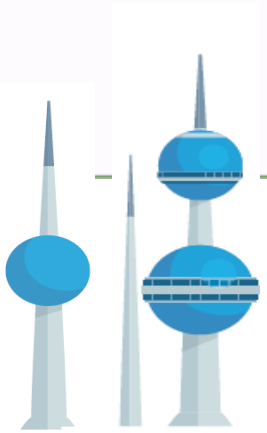

WWW.KweduFiles.Com

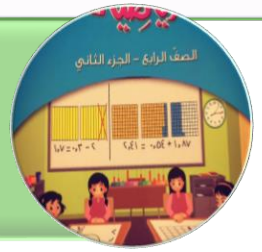

بند(١٣-١١)

اكتب اسم حركة الشكل

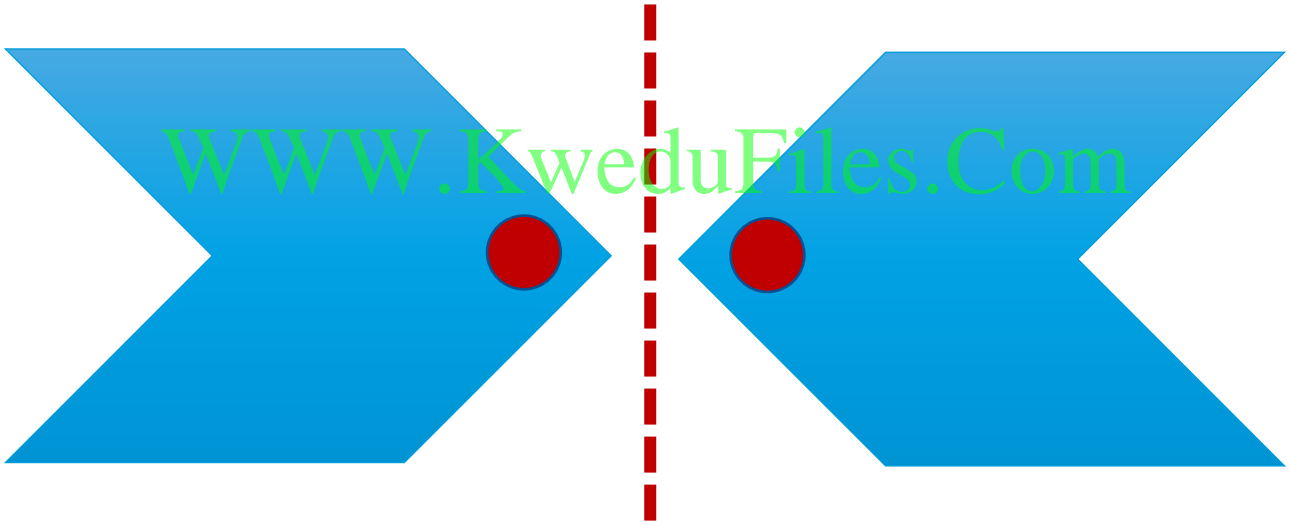

(إزاحة أو انعكاس أو دوران)

WWW.KweduFiles.Com

_____

اكتب اسم حركة الشكل

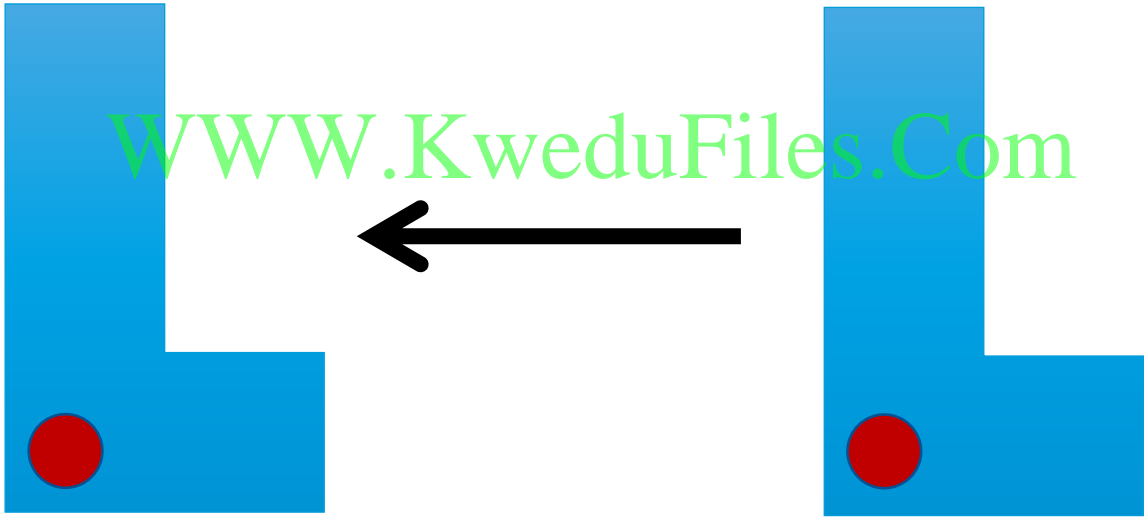

(إزاحة أو انعكاس أو دوران)

WWW.KweduFiles.Com

_____

اكتب اسم حركة الشكل

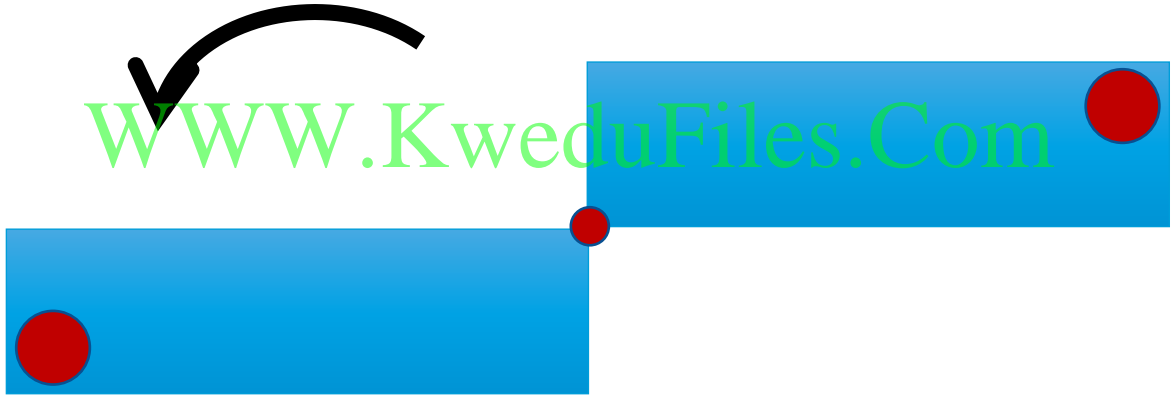

(إزاحة أو انعكاس أو دوران)

WWW.KweduFiles.Com

_____

ارسم شكلاً متطابقاً

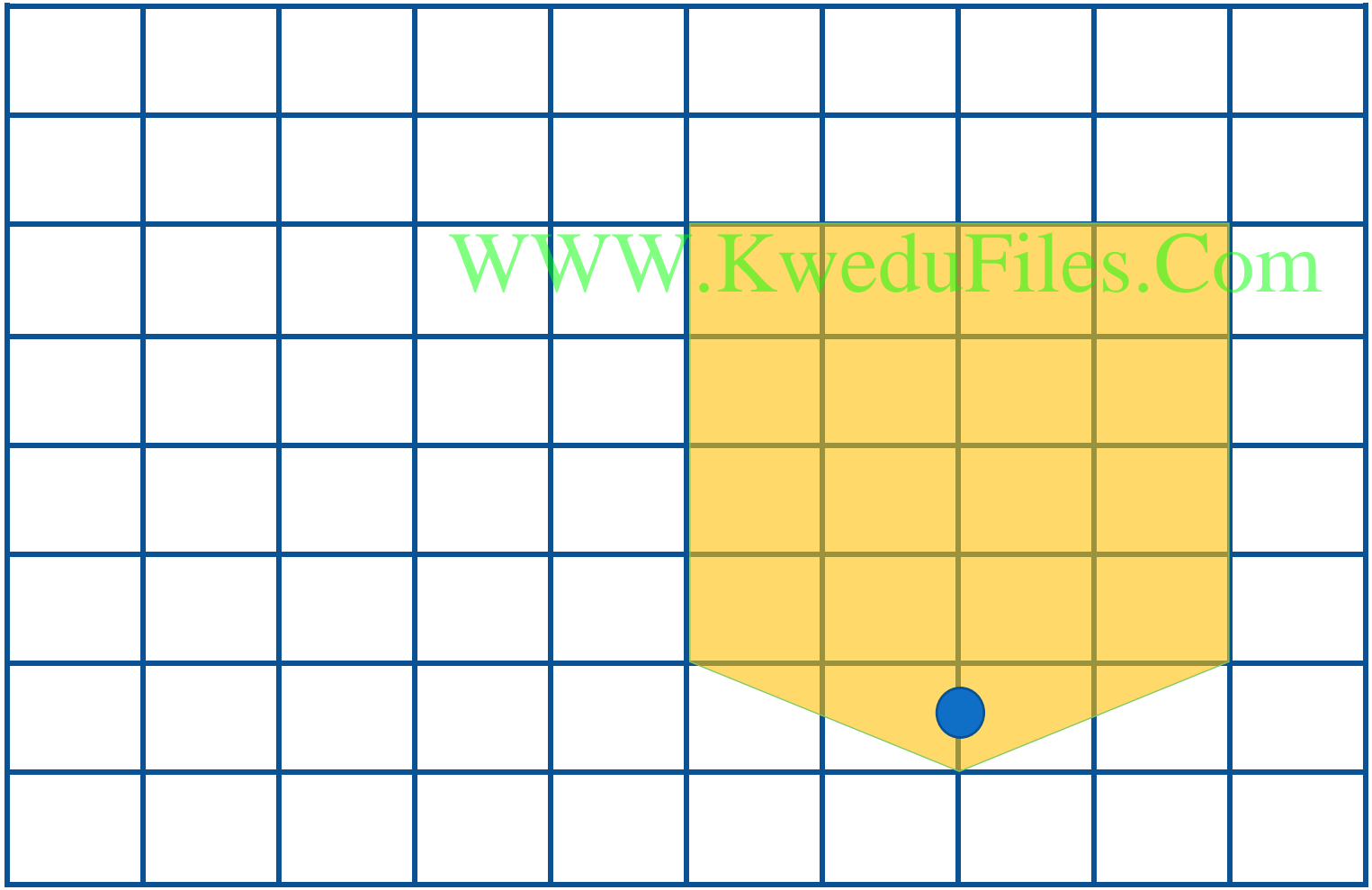

إزاحة

ارسم شكلاً متطابقاً

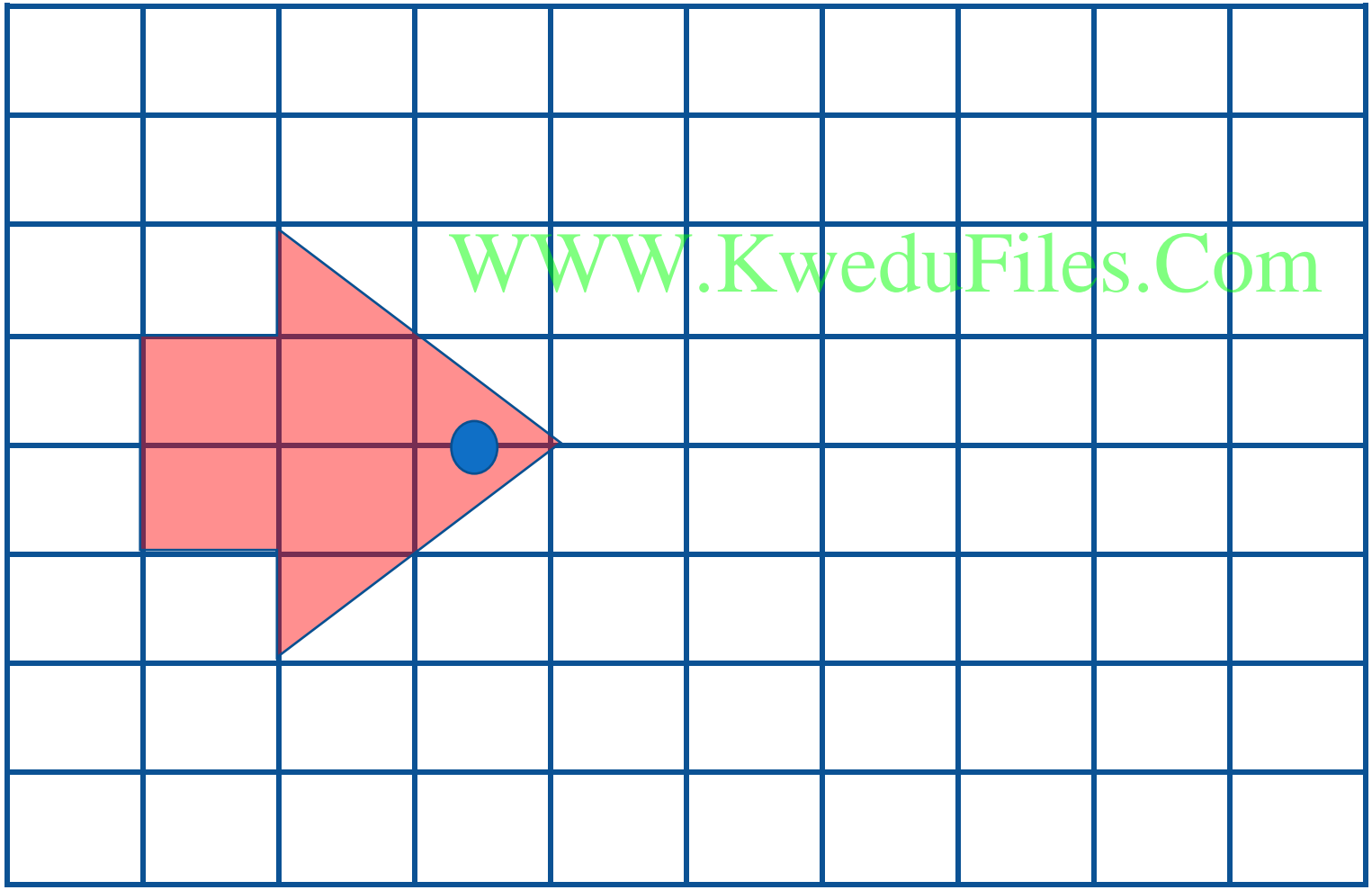

انعكاس

WWW.KweduFiles.Com

ارسم شكلاً متطابقاً

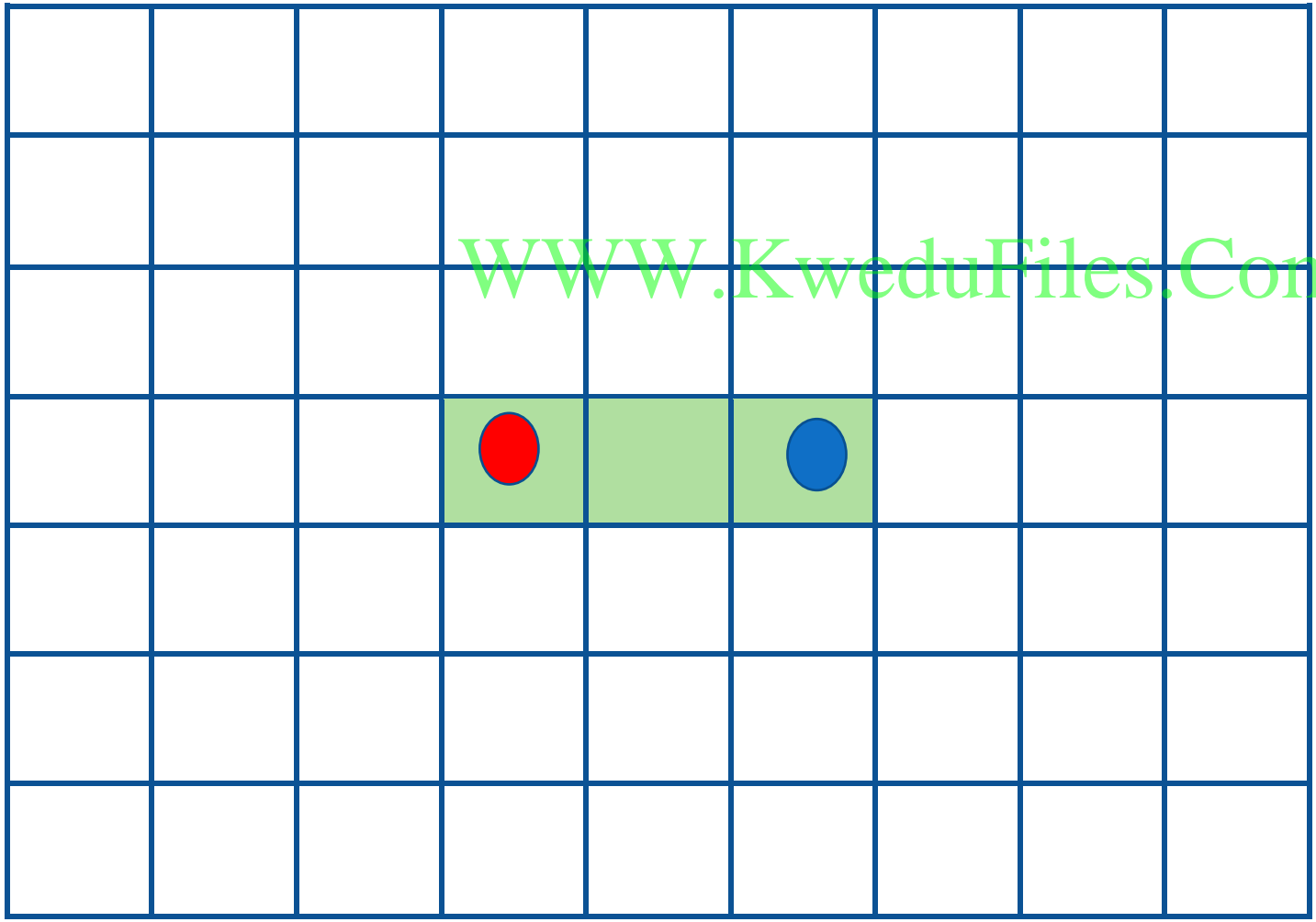

دوران نصف دورة حول النقطة الحمراء

WWW.KweduFiles.Com

• استخدام البيانات: إحداثيات على الشبكة

www.KweduFiles.Com

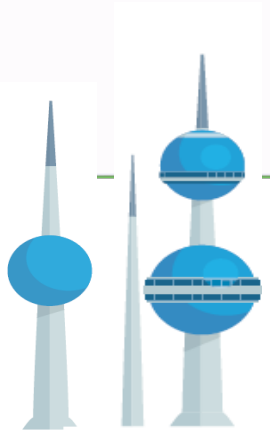

بند(١٣-١٢)

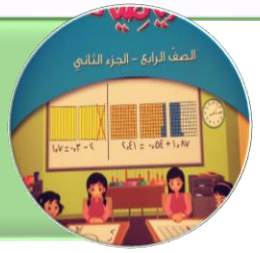

استخدم الخريطة لتحدد موقع كل من :

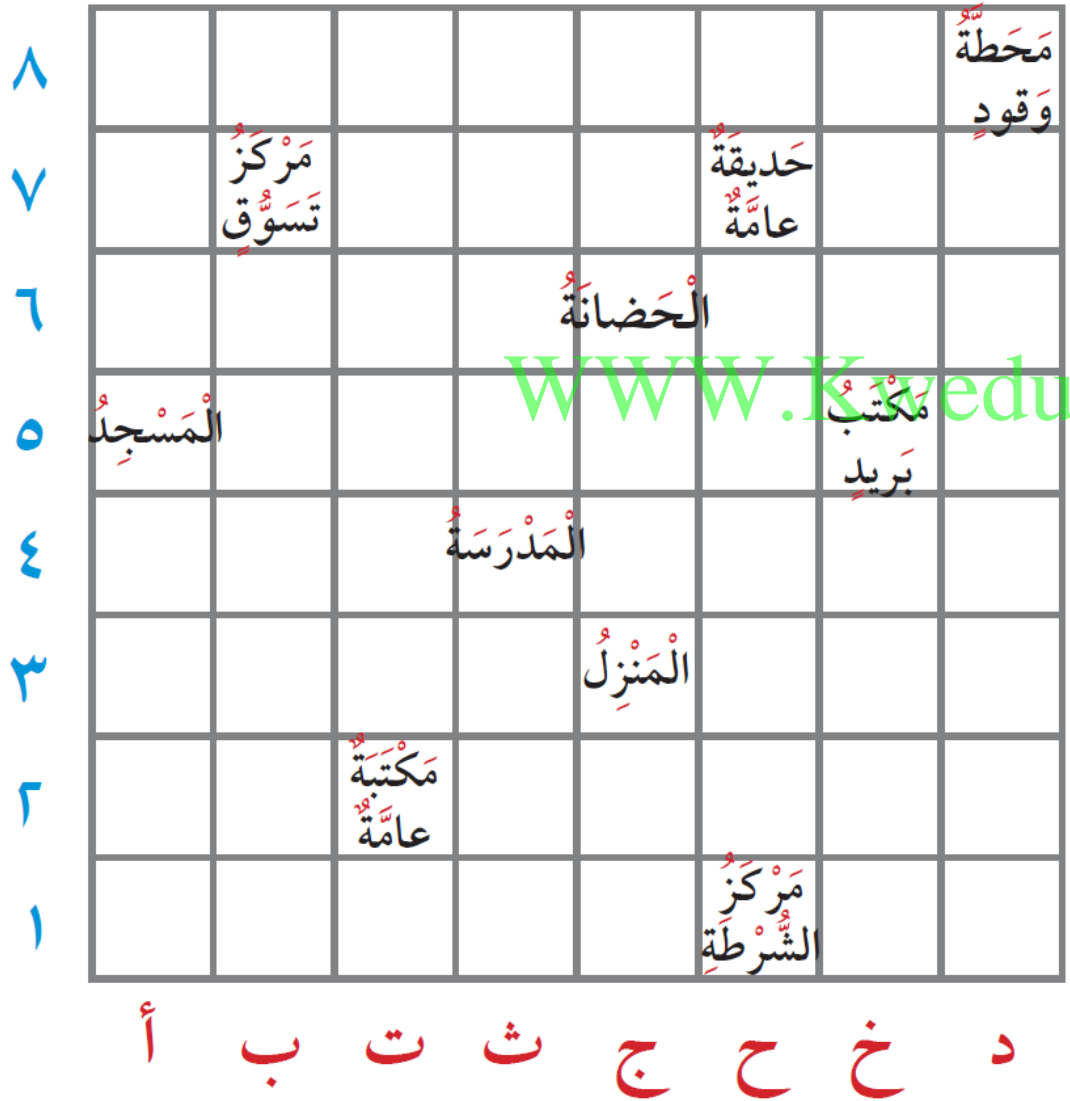

WWW.KweduFiles.Com

المنزل

المسجد

مركز

سم ما يحدده كل موقع

٨								مَحَطَّةُ وَقودٍ
٧		مَرْكَزُ تَسَوُّقٍ				حَديقَةٌ عامَّةٌ		
٦					الْحَضانَةُ			
٥	الْمَسْجِدُ						مَكْتَبُ بَريدٍ	
٤				الْمَدْرَسَةُ				
٣					الْمَنْزِلُ			
٢			مَكْتَبَةٌ عامَّةٌ					
١						مَرْكَزُ الشُّرْطَةِ		
	أ	ب	ت	ث	ج	ح	خ	د

خ٥

ج٦

د٨

WWW.KweduFiles.Com

	أ	ب	ت	ث	ج	ح	خ	د
٨								مَحَطَّةُ وَقودٍ
٧		مَرْكَزُ تَسَوُّقٍ				حَديقَةُ عامَّةٌ		
٦					الْحَضانَةُ			
٥	الْمَسْجِدُ						مَكْتَبُ بَريدٍ	
٤				الْمَدْرَسَةُ				
٣					الْمَنْزِلُ			
٢			مَكْتَبَةٌ عامَّةٌ					
١						مَرْكَزُ الشُّرْطَةِ		

WWW.KweduFiles.Com

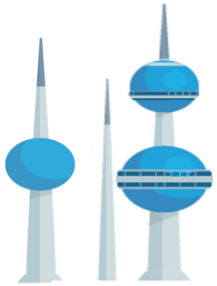

قال مشعل إن الموقع ح٧

يحدد موقع مركز الشرطة

WWW.KweduFiles.Com

على الخريطة . هل توافقه

الرأي ؟ لماذا ؟

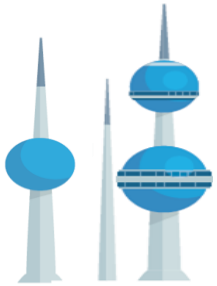

إذا علمت أن الموقع خ٢ يحدد

مكان السوق المركزي ، فظلل

WWW.KweduFiles.Com

ذلك على الخريطة .

• استخدام البيانات: الأزواج المرتبة

WWW.KweduFiles.Com

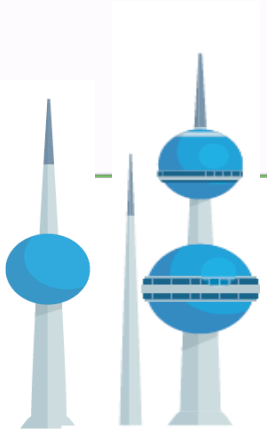

بند(١٣-١٣)

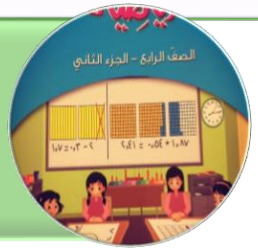

استخدم شبكة الإحداثيات لتسمية الزوج المرتب

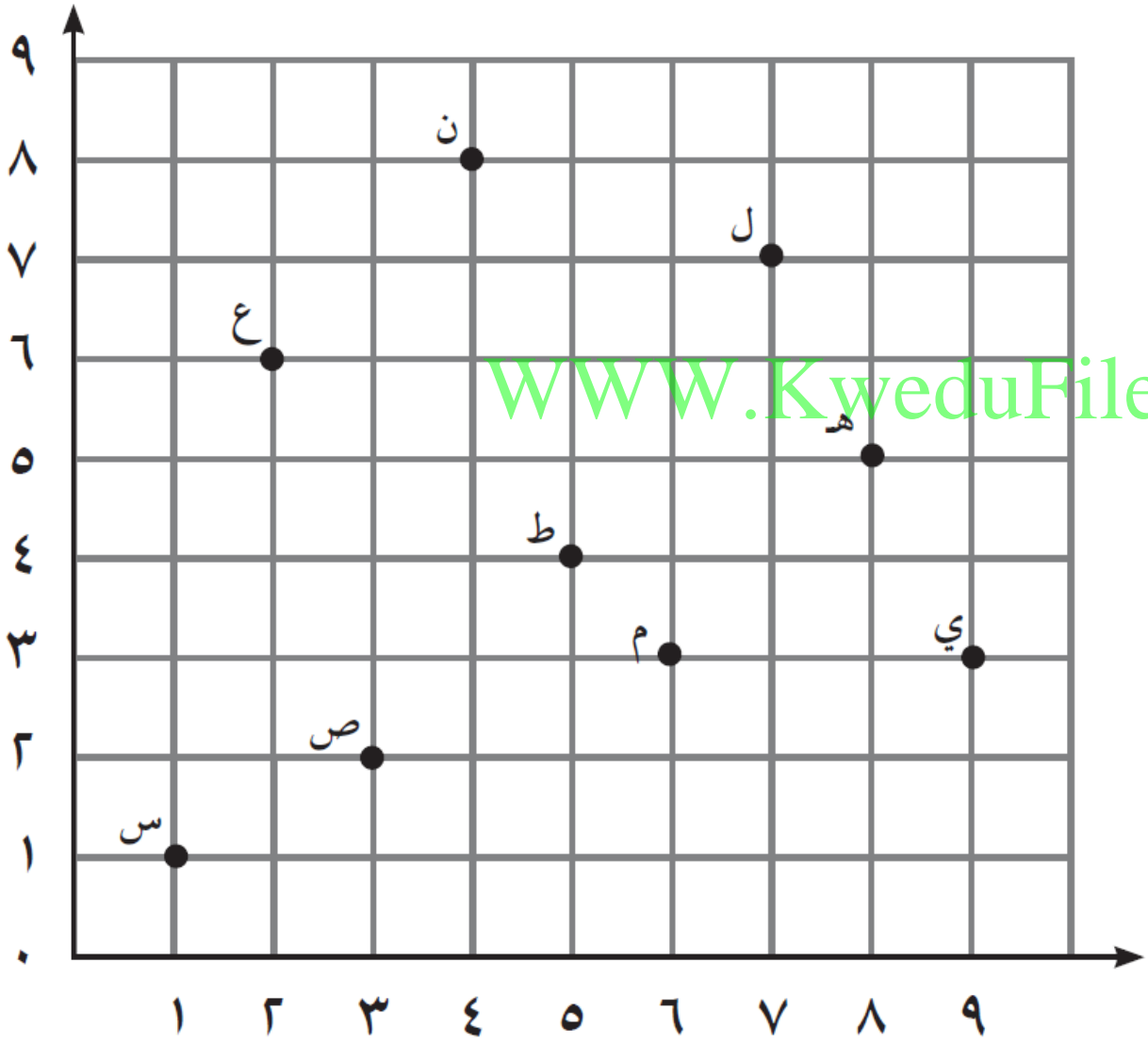

WWW.KweduFiles.Com

هـ

ص

ن

ى

سم النقطة مستخدماً شبكة الأحداثيات

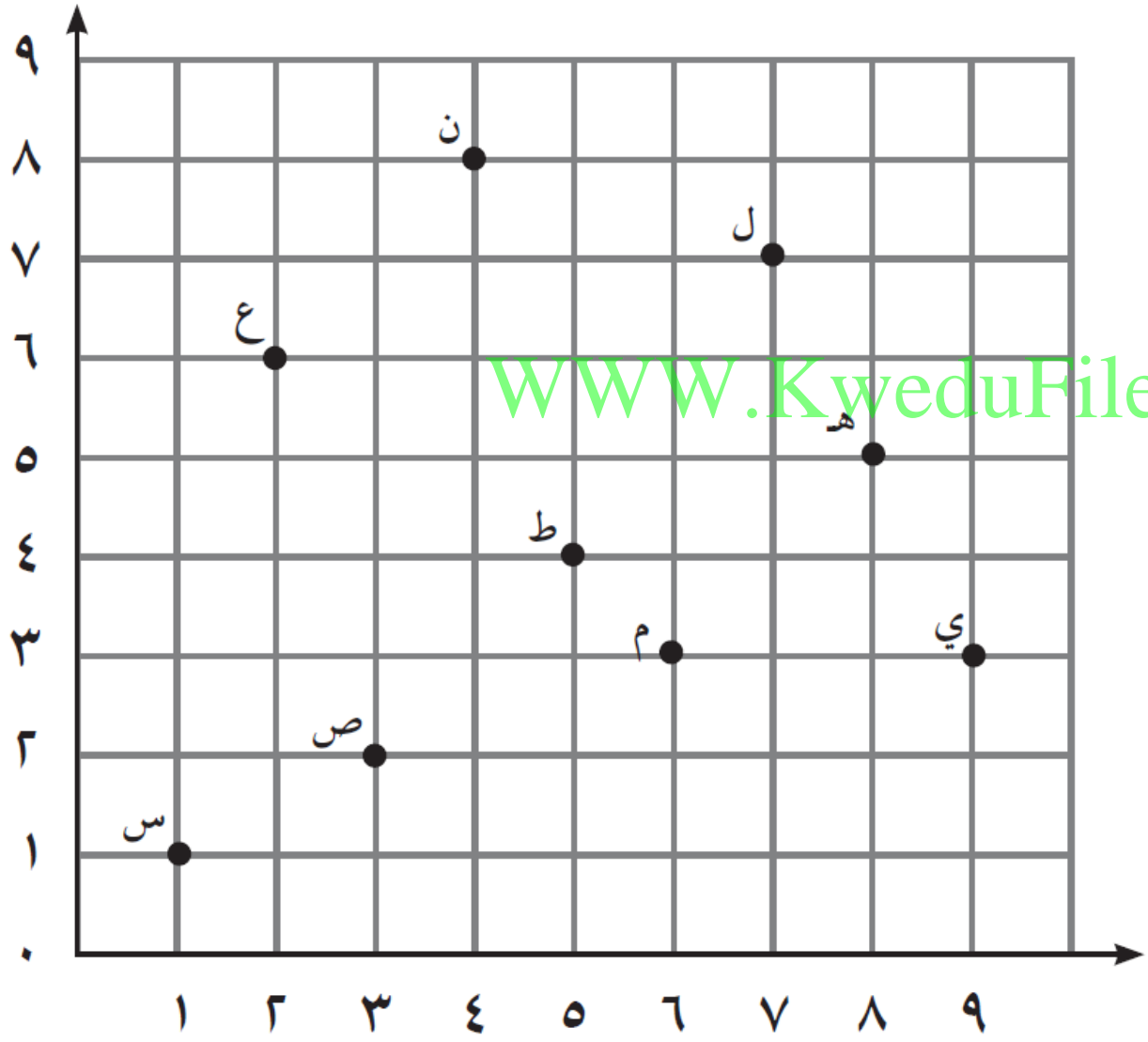

WWW.KweduFiles.Com

(٧،٧)

(٦،٢)

(٤،٥)

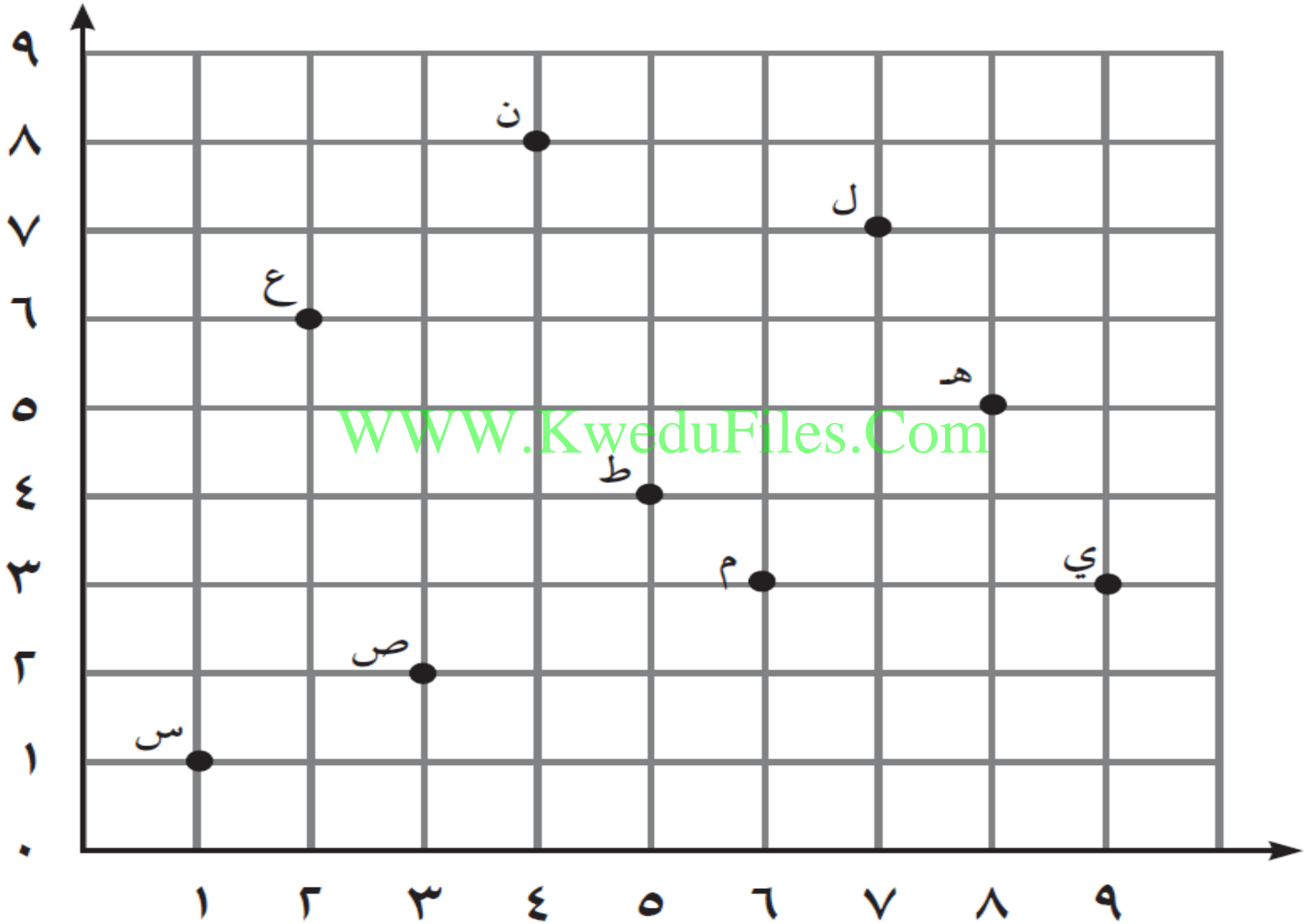

WWW.KweduFiles.Com

يقول ناصر : (٩، ٣) هو الزوج المرتب للنقطة ي ، فما الخطأ الذي ارتكبه ناصر ؟ فسر إجابتك .

WWW.KweduFiles.Com

مثل النقطة ق (٧، ٢)

على شبكة الإحداثيات

WWW.KweduFiles.Com

لنفترض أنك حددت نقطة على

شبكة الإحداثيات بتقدمك من

WWW.KweduFiles.Com

الصفر إلى ٤ نحو الأعلى . ما

الزوج المرتب لتلك النقطة ؟

• استخدام البيانات: التمثيل البياني بالخطوط

www.KweduFiles.Com

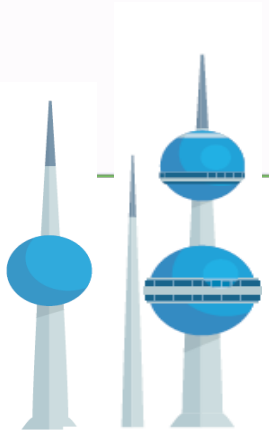

بند (١٣-١٤)

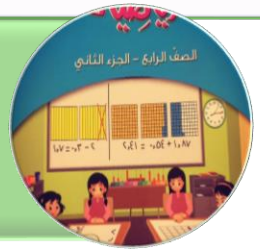

استخدم التمثيل البياني المجاور للإجابة عما يأتي :

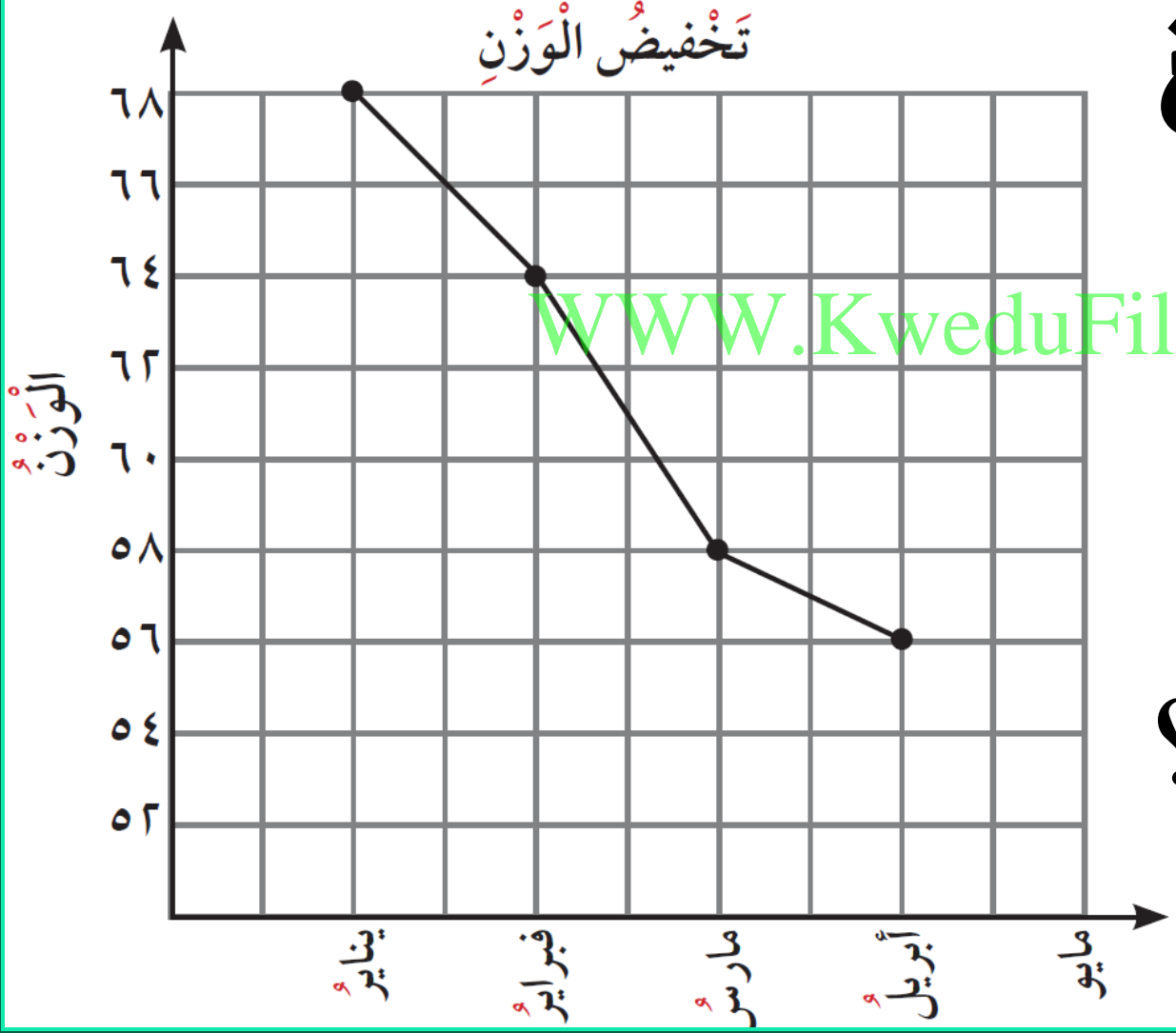

WWW.KweduFiles.Com

كم وزن سارة في شهر فبراير ؟

استخدم التمثيل البياني المجاور للإجابة عما يأتي :

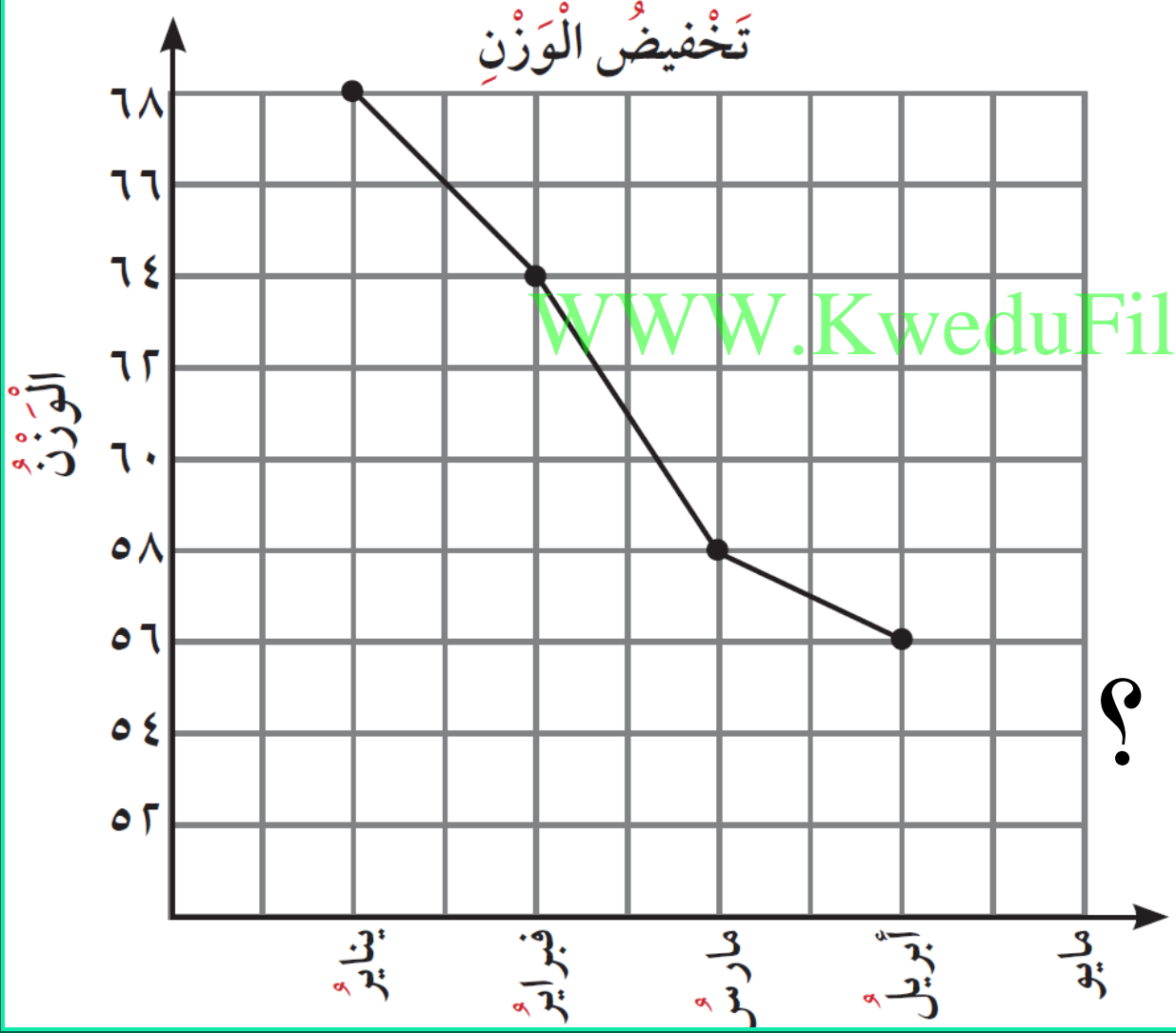

في أي شهر أصبح وزن سارة ٥٨ كجم ؟

WWW.KweduFiles.Com

استخدم التمثيل البياني المجاور للإجابة عما يأتي :

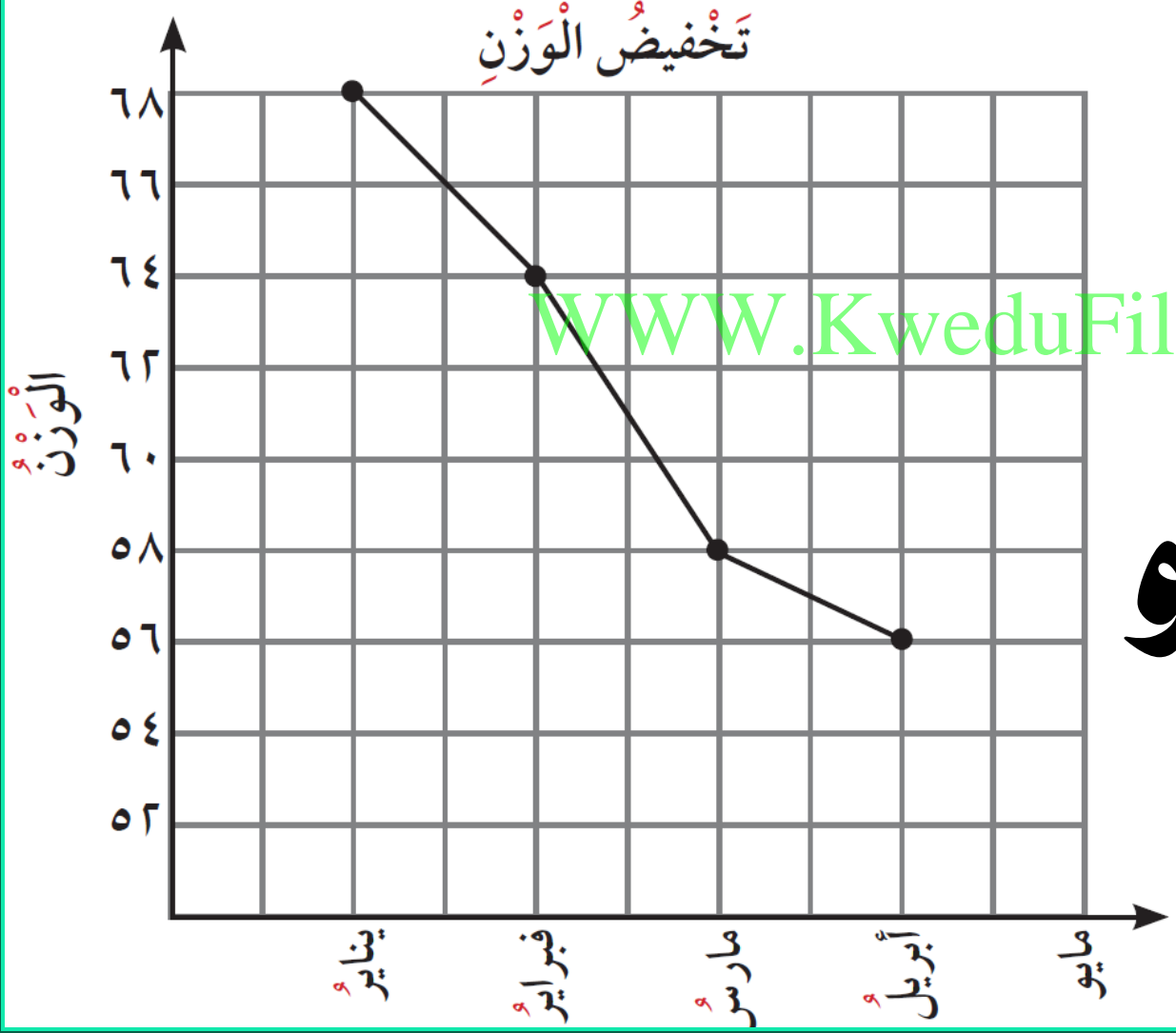

WWW.KweduFiles.Com

ما الفرق بين وزن سارة في شهري فبراير و مارس ؟

استخدم التمثيل البياني المجاور للإجابة عما يأتي :

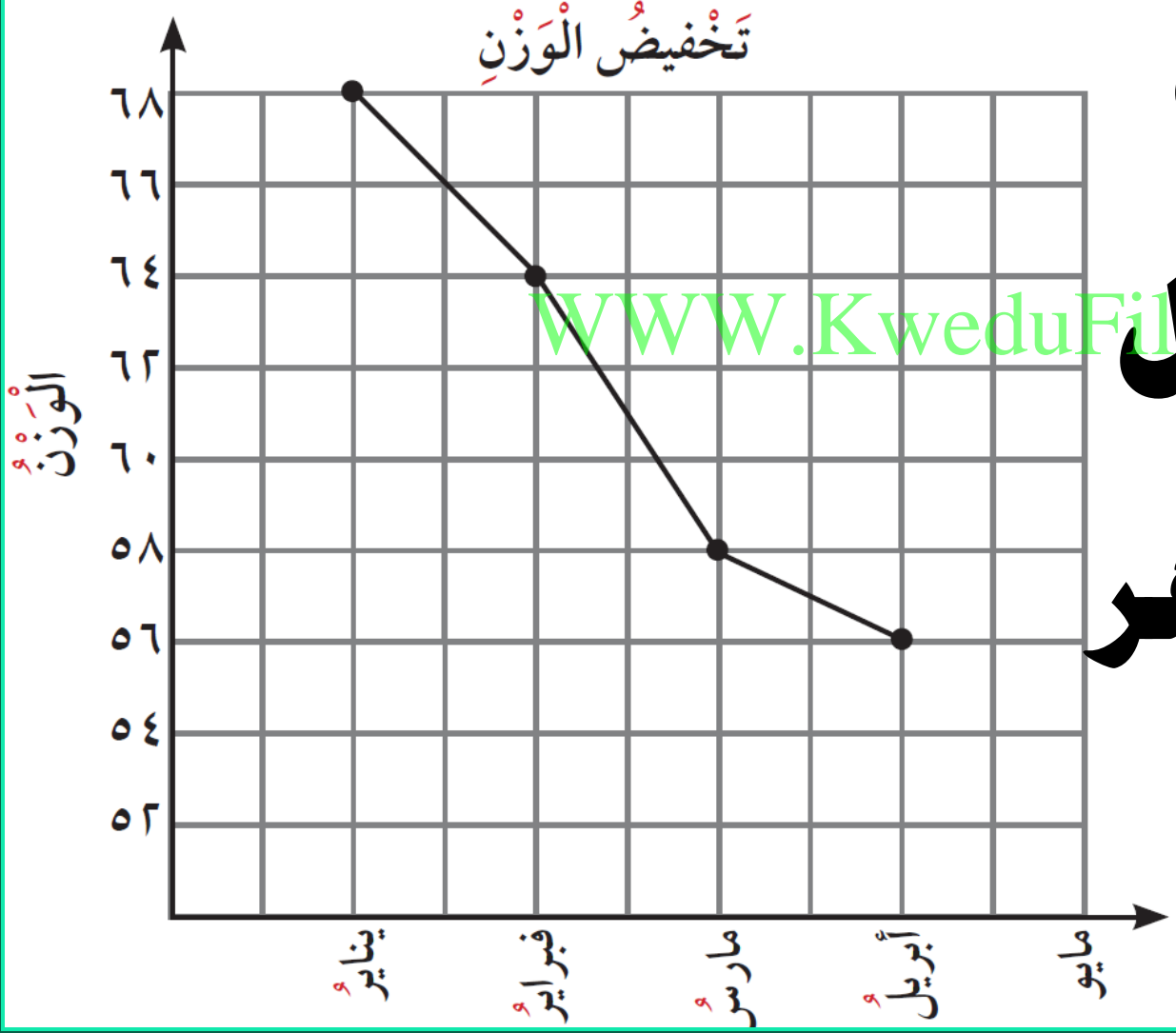

WWW.KweduFiles.Com

أكمل التمثيل البياني إذا وصل وزن سارة في شهر مايو ٥٤ كجم ؟

استخدم التمثيل البياني المجاور للإجابة عما يأتي :

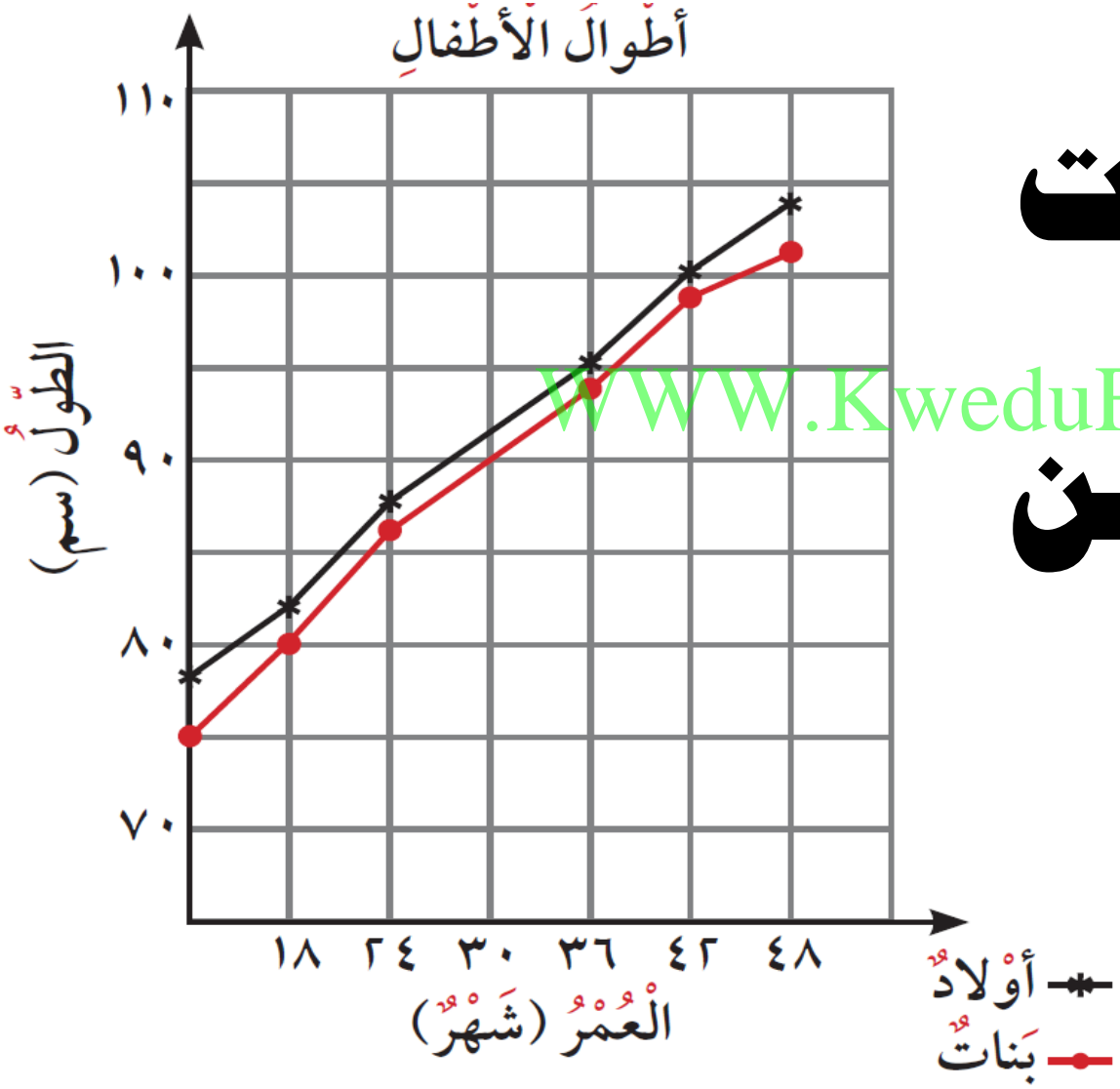

WWW.KweduFiles.Com

ما أطوال البنات اللواتي أعمارهن ١٨ شهر ؟

استخدم التمثيل البياني المجاور للإجابة عما يأتي :

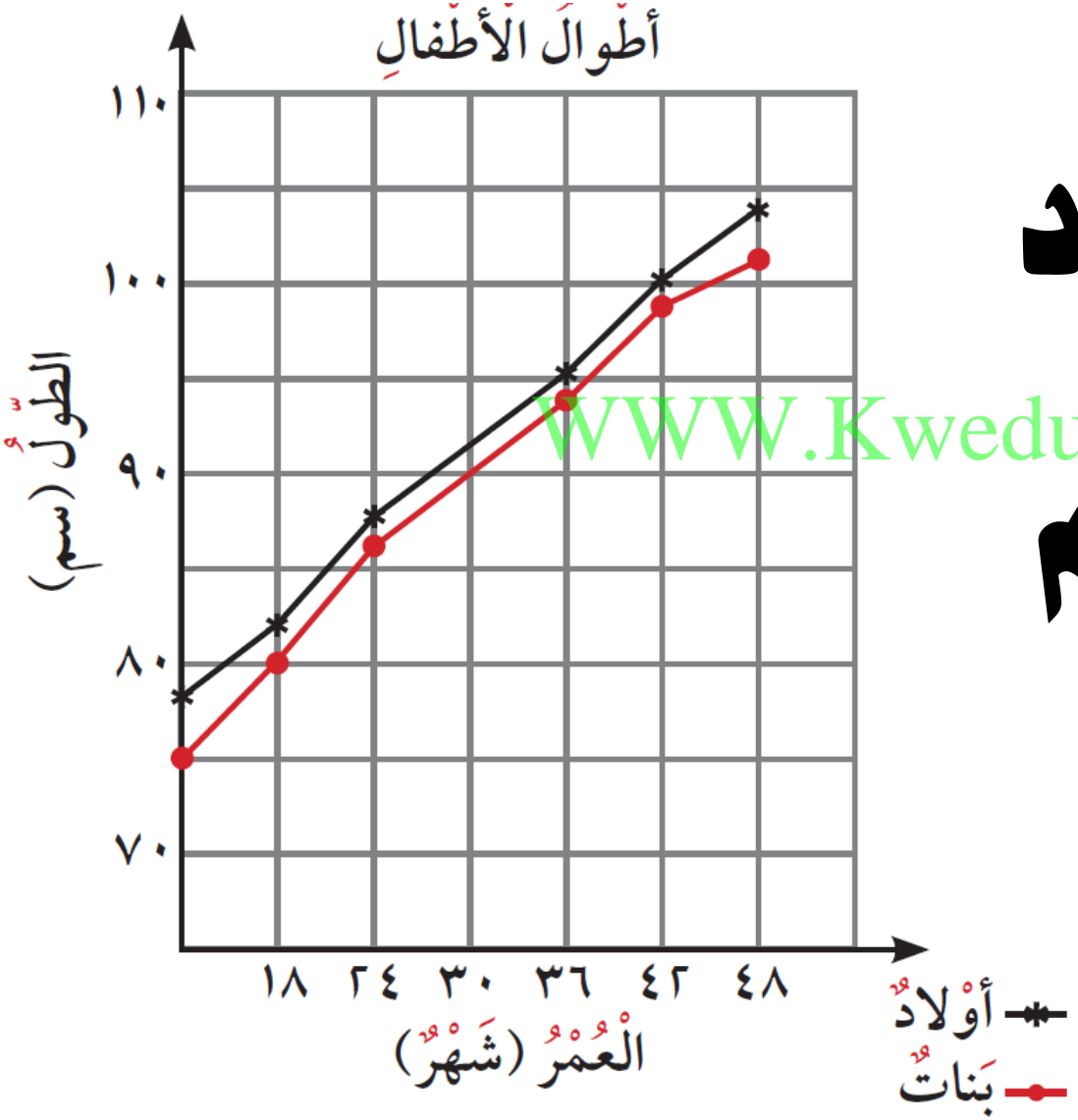

ما أطوال الأولاد الذين أعمارهم ٤٢ شهر ؟

WWW.KweduFiles.Com

استخدم التمثيل البياني المجاور للإجابة عما يأتي :

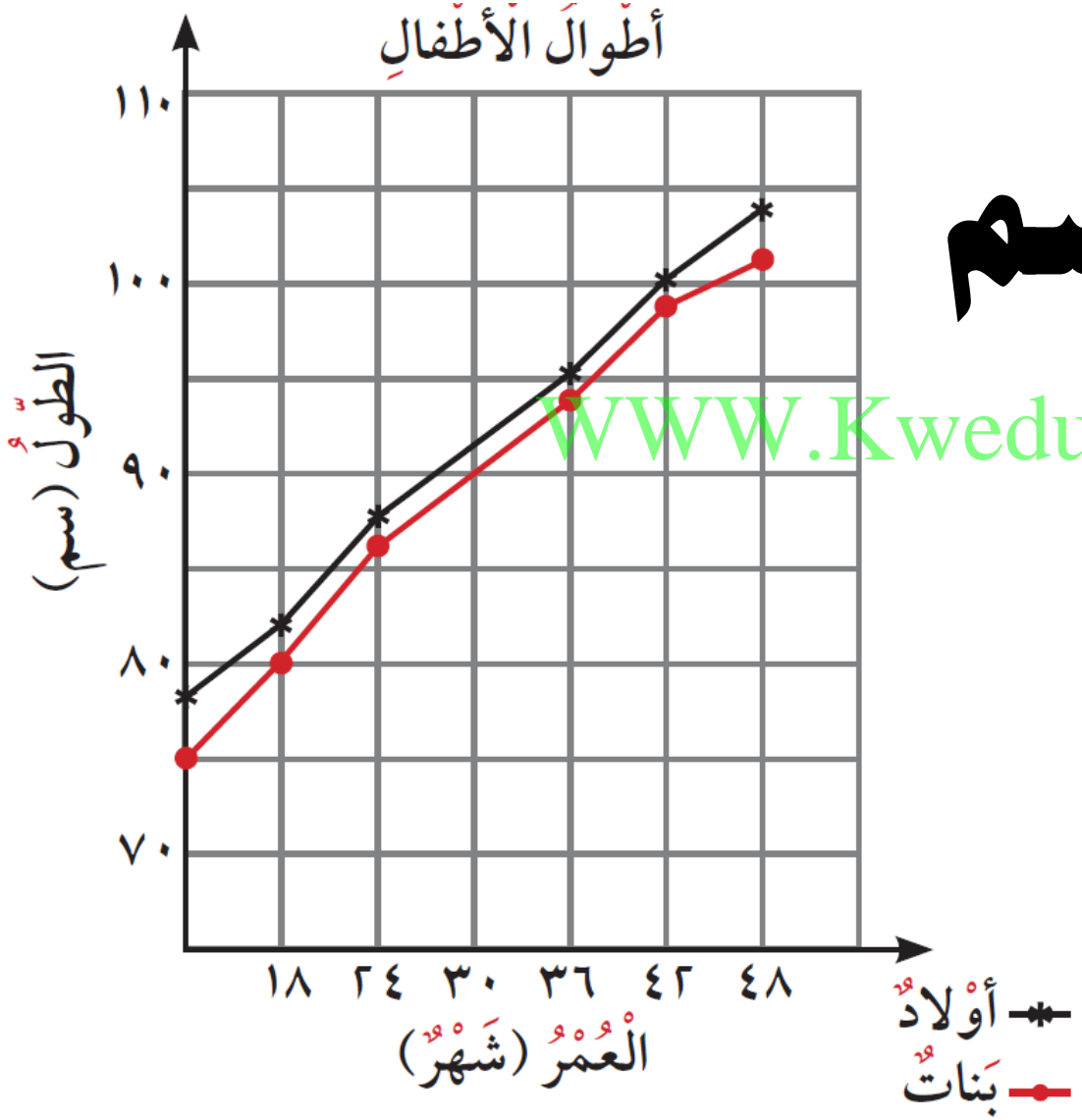

طول طلال ٩٥ سم

WWW.KweduFiles.Com

فكم عمره ؟

اكتشف الاختلاف بين الشكلين

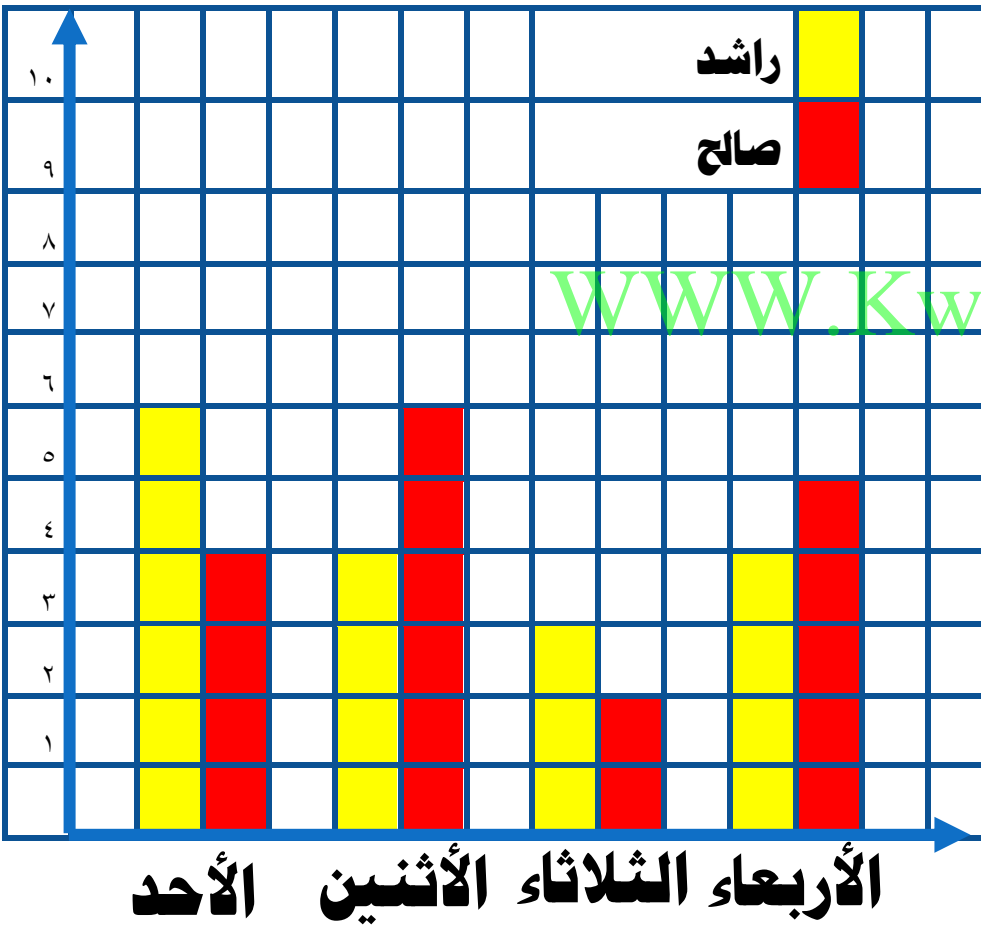

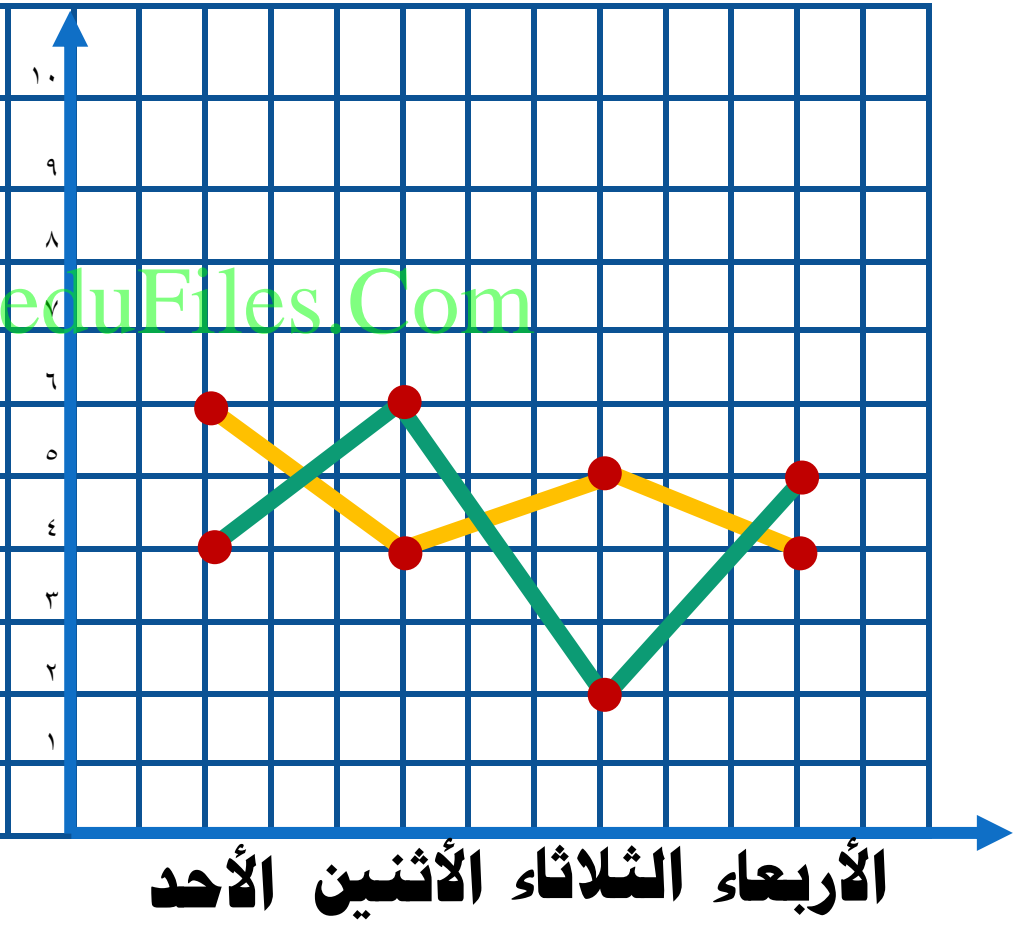

ساعات المذاكرة لراشد و صالح خلال أربعة أيام

WWW.KweduFiles.Com