تم تحميل هذا الملف من موقع المناهج الكويتية

almanahj.com/kw

موقع المناهج الكويتية

الملف وسائل ومراجعات وأوراق عمل على الوحدة العاشرة
موقع المناهج ⇦ المناهج الكويتية ⇦ الصف الثاني ⇦ رياضيات ⇦ الفصل الأول

روابط مواقع التواصل الاجتماعي بحسب الصف الثاني			
روابط مواد الصف الثاني على تلغرام			
التربية الاسلامية	اللغة العربية	اللغة الانجليزية	الرياضيات

المزيد من الملفات بحسب الصف الثاني والمادة رياضيات في الفصل الأول	
1	التقريب الى اقرب عشرة في مادة الرياضيات
2	التقريب الى اقرب عشرة في مادة الرياضيات4
3	ورقة عمل في مادة الرياضيات
4	ورقة عمل المكعبات 1في مادة الرياضقات
5	ورقة عمل مقارنة في مادة الرياضيات

وزارة التربية
الإدارة العامة لمنطقة الأحمدي التعليمية
مدرسة هدية الابتدائية بنين

• وسائل الوحدة (١٠)

موقع المناهج الكويتية
almanahj.com/kw

للصف الثاني

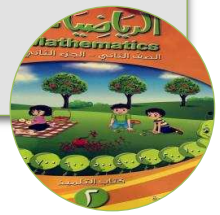

إعداد
• المعلمة : مشاعل القحطاني

إشراف
• رئيسة القسم : شيمة المطيري

• التقسيم بالتساوي(الأجزاء المتطابقة)

موقع المناهج الكويتية
almanahj.com/kw

بند(١٠-١)

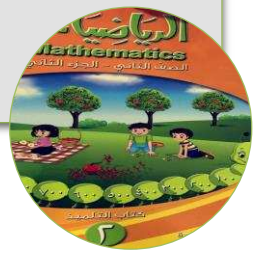

استخدم ألوانا مختلفة لتوضيح المجموعات المتساوية

مجموعتان متساويتان

موقع المناهج الكويتية
almanahj.com/kw

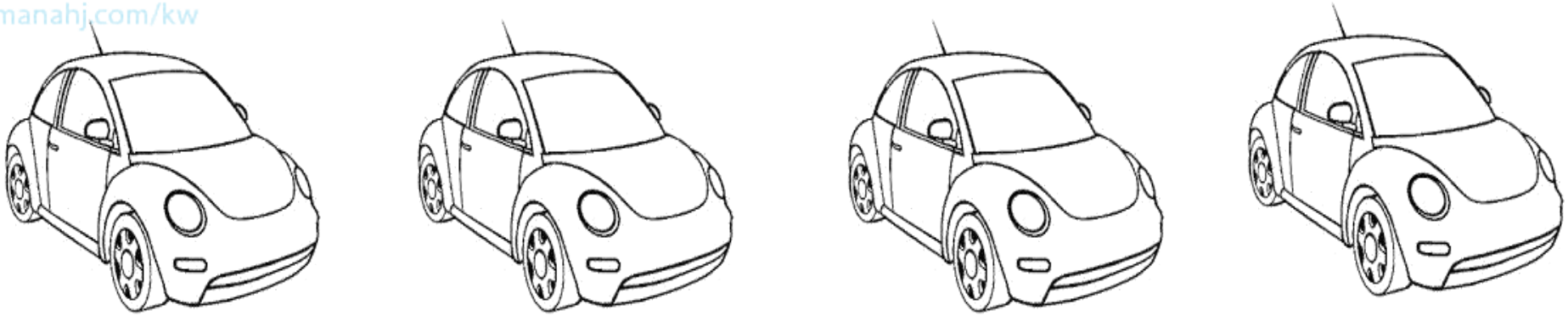

استخدم ألوانا مختلفة لتوضيح المجموعات المتساوية:

٣ مجموعات متساوية.

موقع المناهج الكويتية
almanahj.com/kw

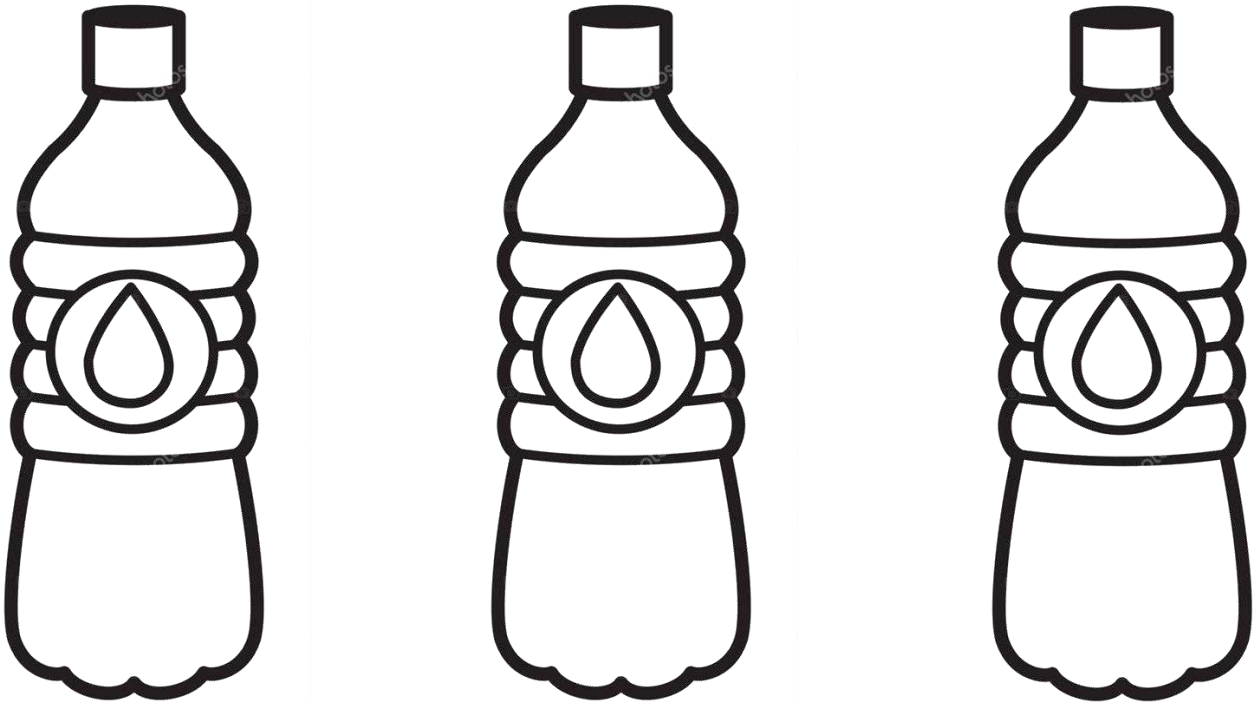

استخدم ألوانا مختلفة لتوضيح المجموعات المتساوية.

٤ مجموعات متساوية.

موقع المناهج الكويتية
almanahj.com/kw

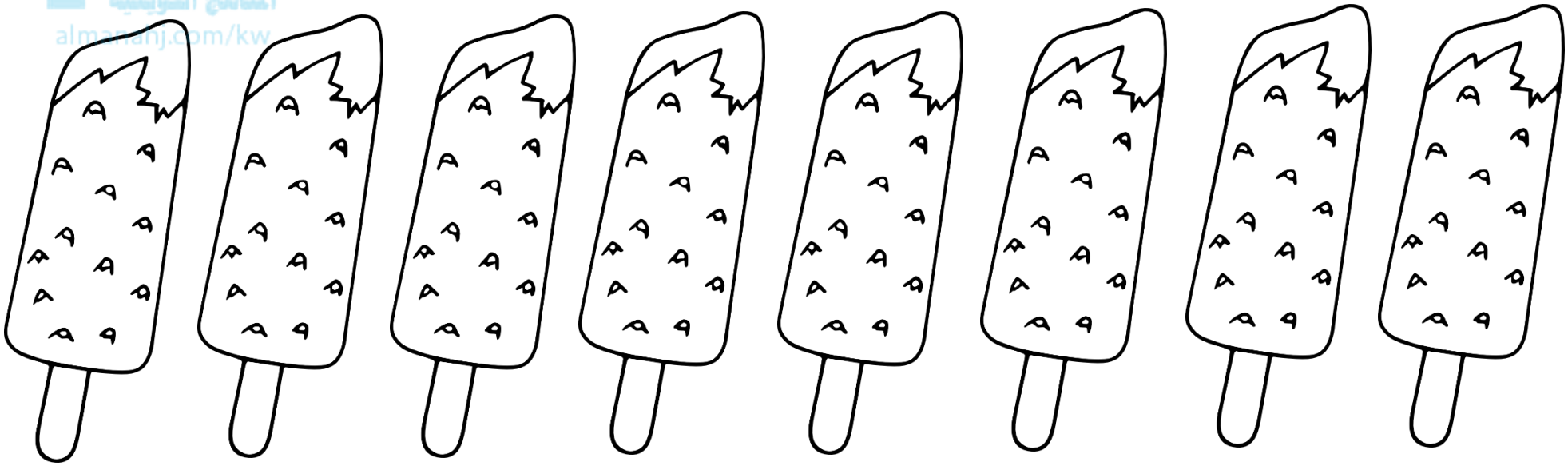

أكمل الرسم لتحصل على مجموعات متساوية.

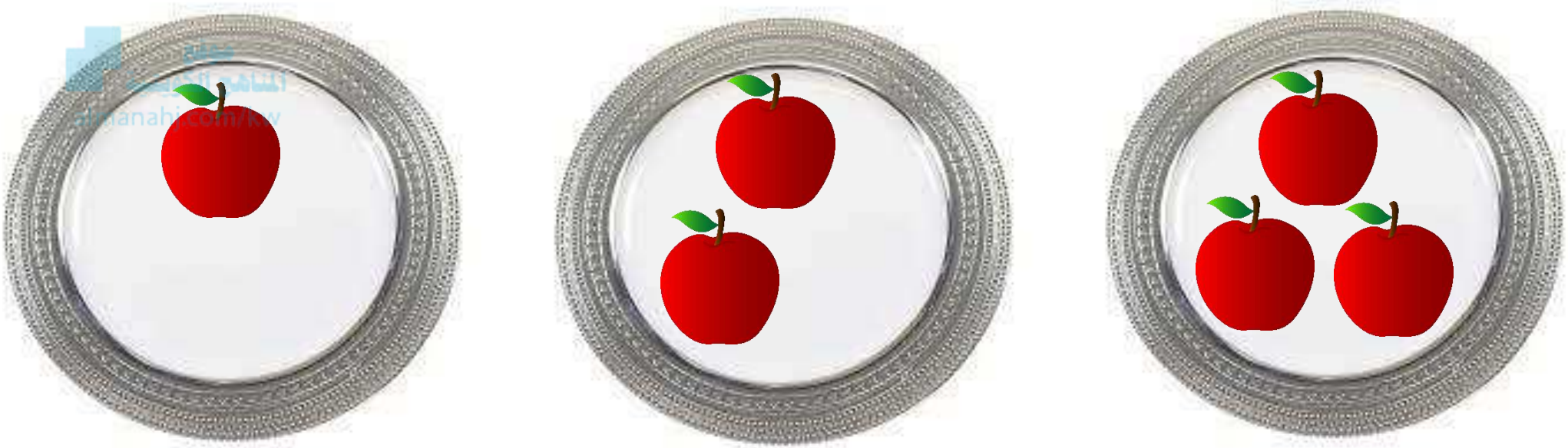

استخدم الألوان المختلفة لتوضيح الأجزاء المتطابقة

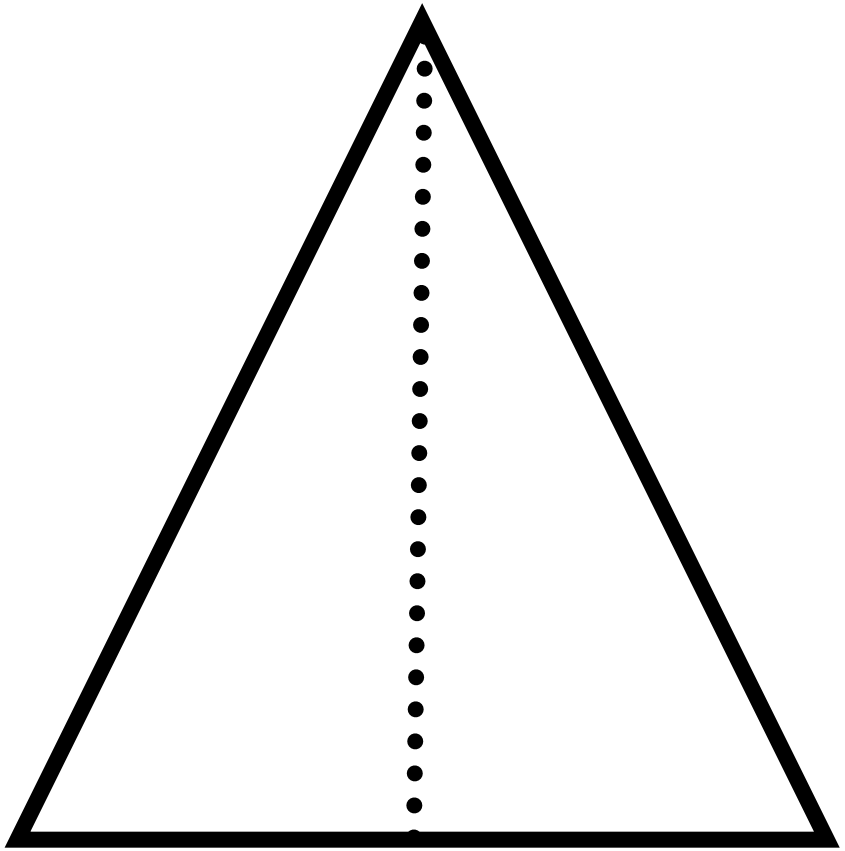

موقع
المناهج الكويتية
almanahj.com/kw

استخدم الألوان المختلفة لتوضيح الأجزاء المتطابقة

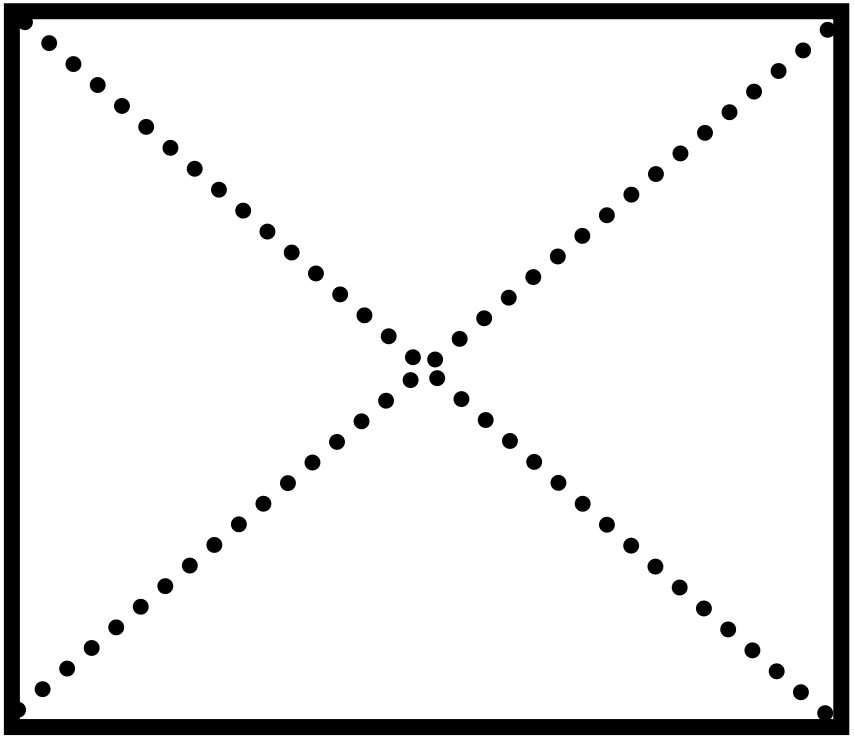

موقع
المناهج الكويتية
almanahj.com/kw

هل يمكن تجزئ الأشكال السابق إلى أجزاء متطابقة بطريقة مختلفة؟

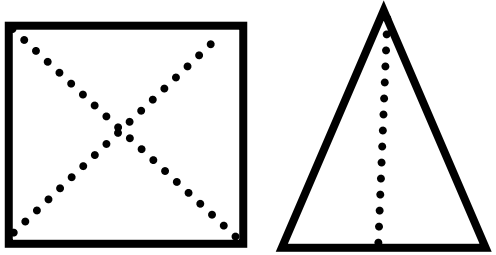

وضح ذلك بالرسم .

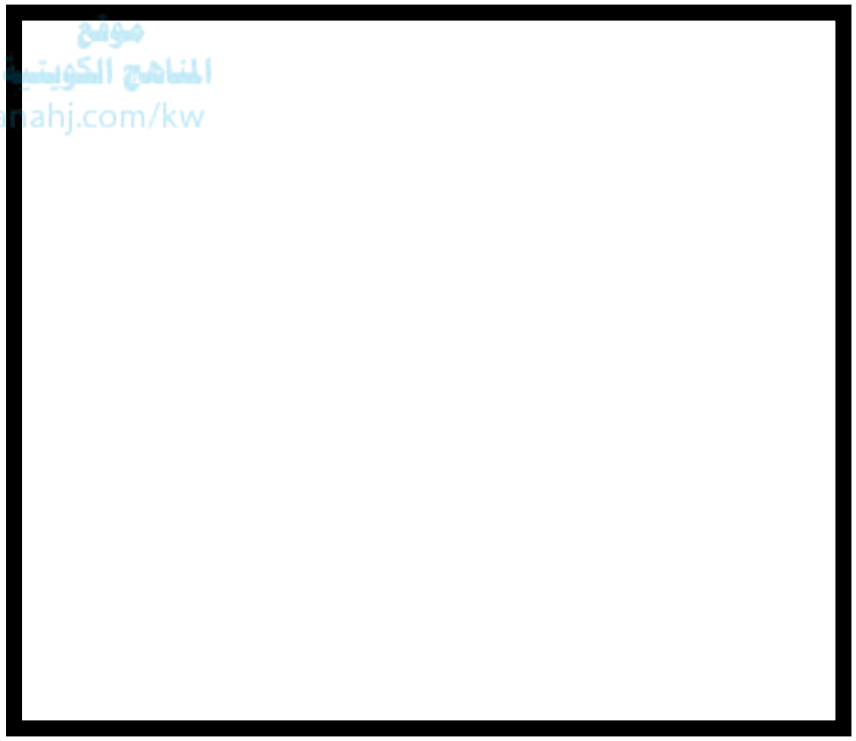

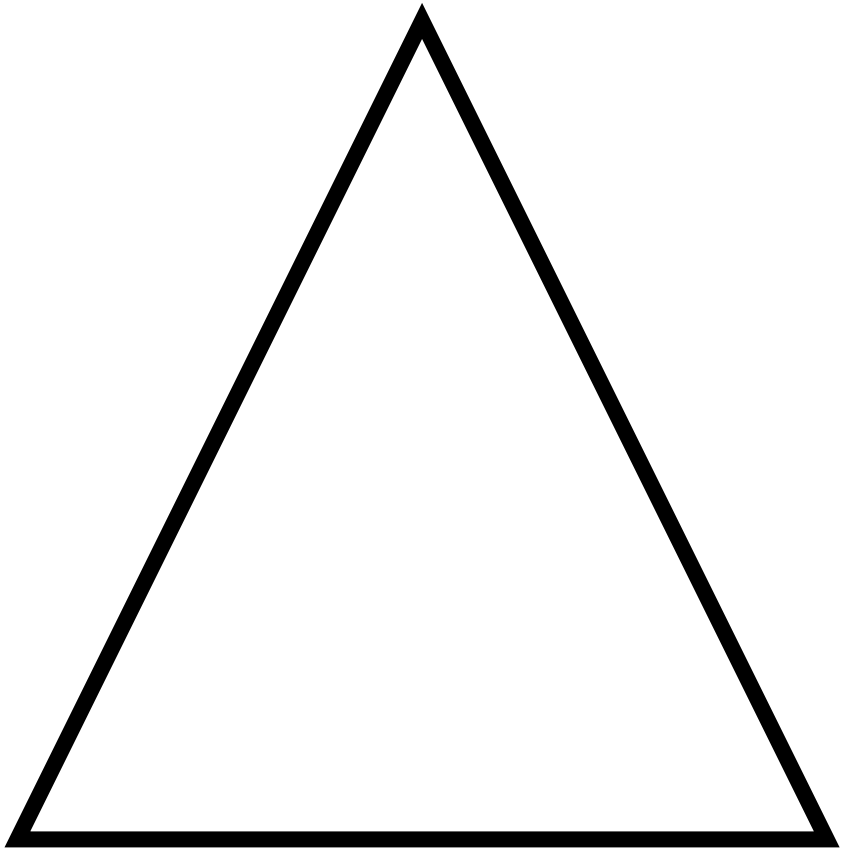

موقع المناهج الكويتية
almanahj.com/kw

•النصف

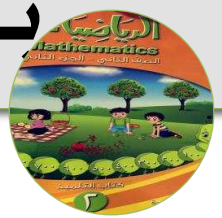

بند(١٠-٢)

موقع
المناهج الكويتية
almanahj.com/kw

حوط ما يمثل النصف

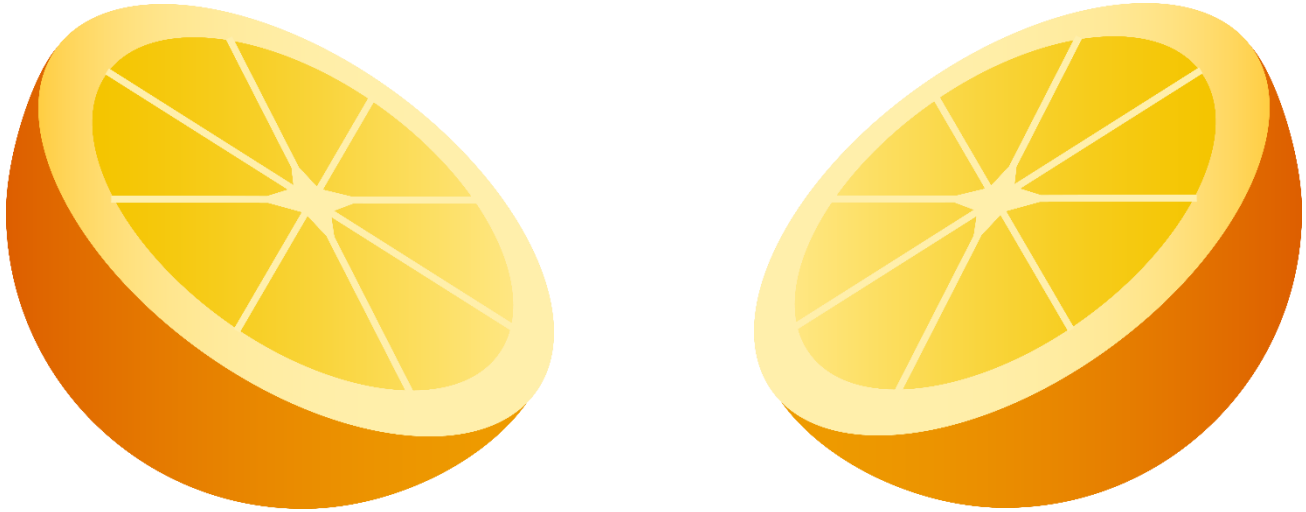

موقع
المناهج الكويتية
almanahj.com/kw

حوط ما يمثل النصف

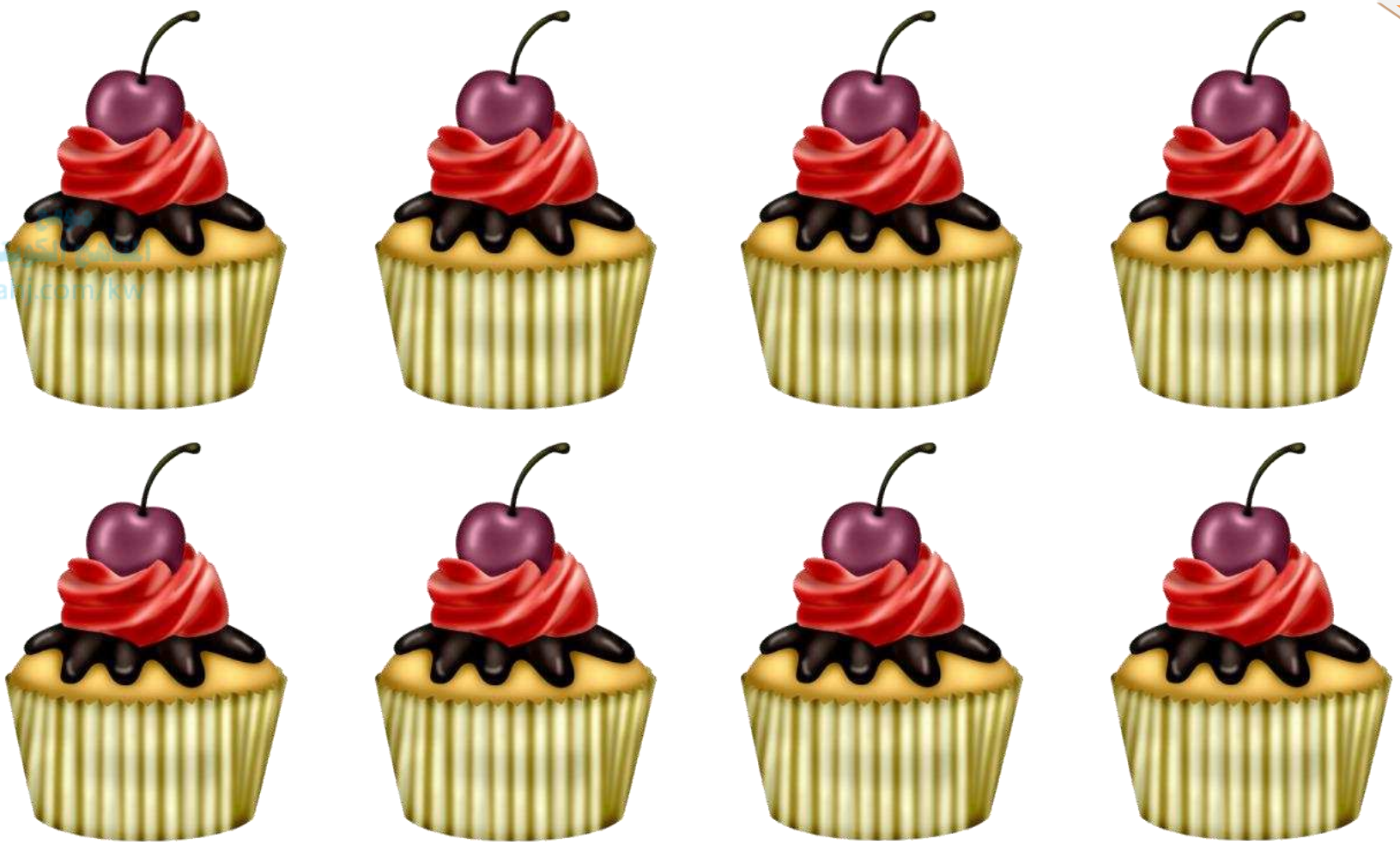

almanahj.com/kw

لون ما يمثل النصف

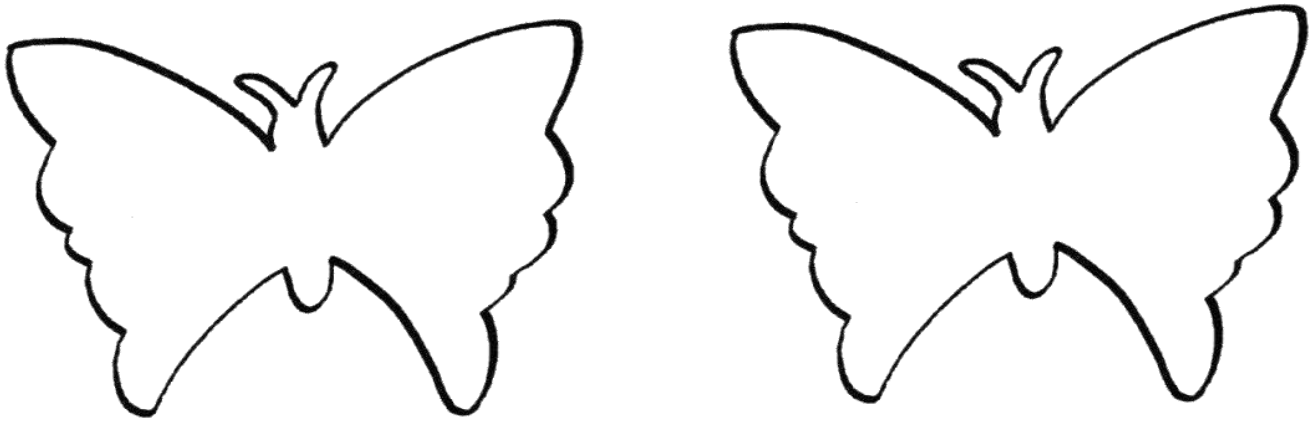

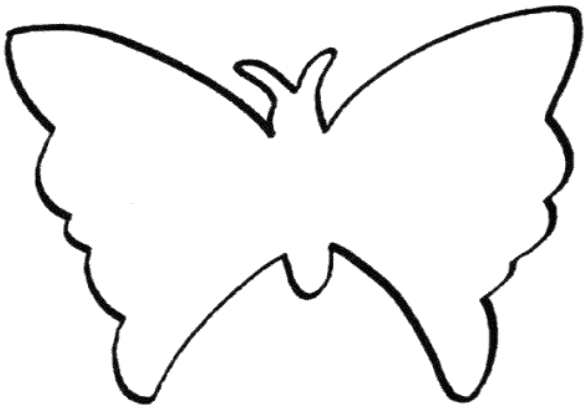

موقع المناهج الكويتية
almanahj.com/kw

لون ما يمثل النصف

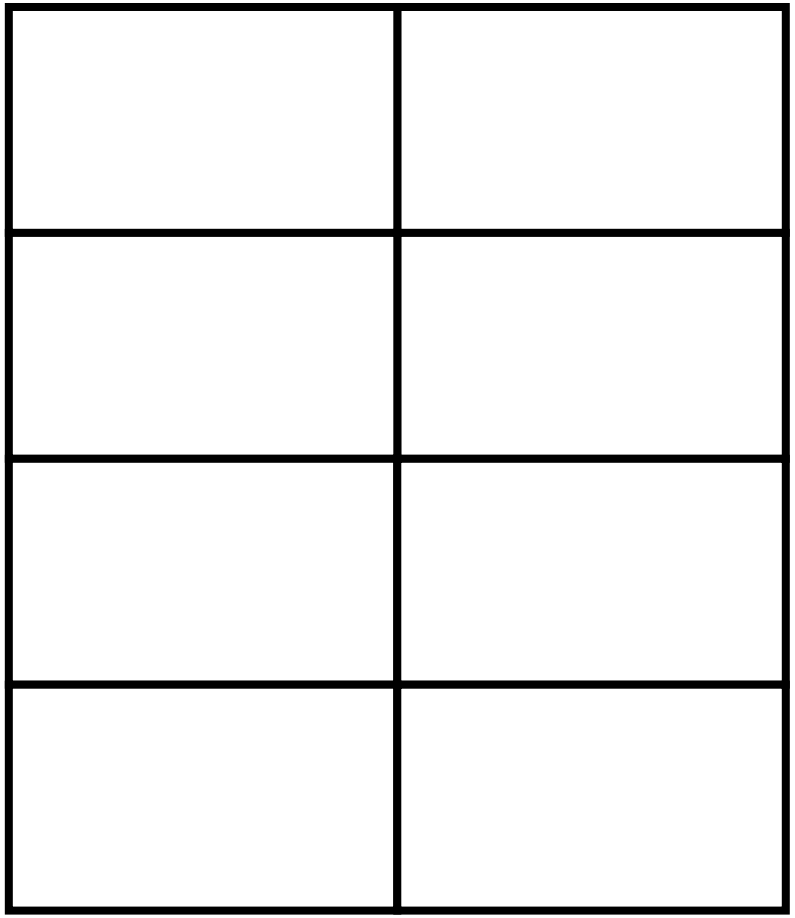

موقع
المناهج الكويتية
almanahj.com/kw

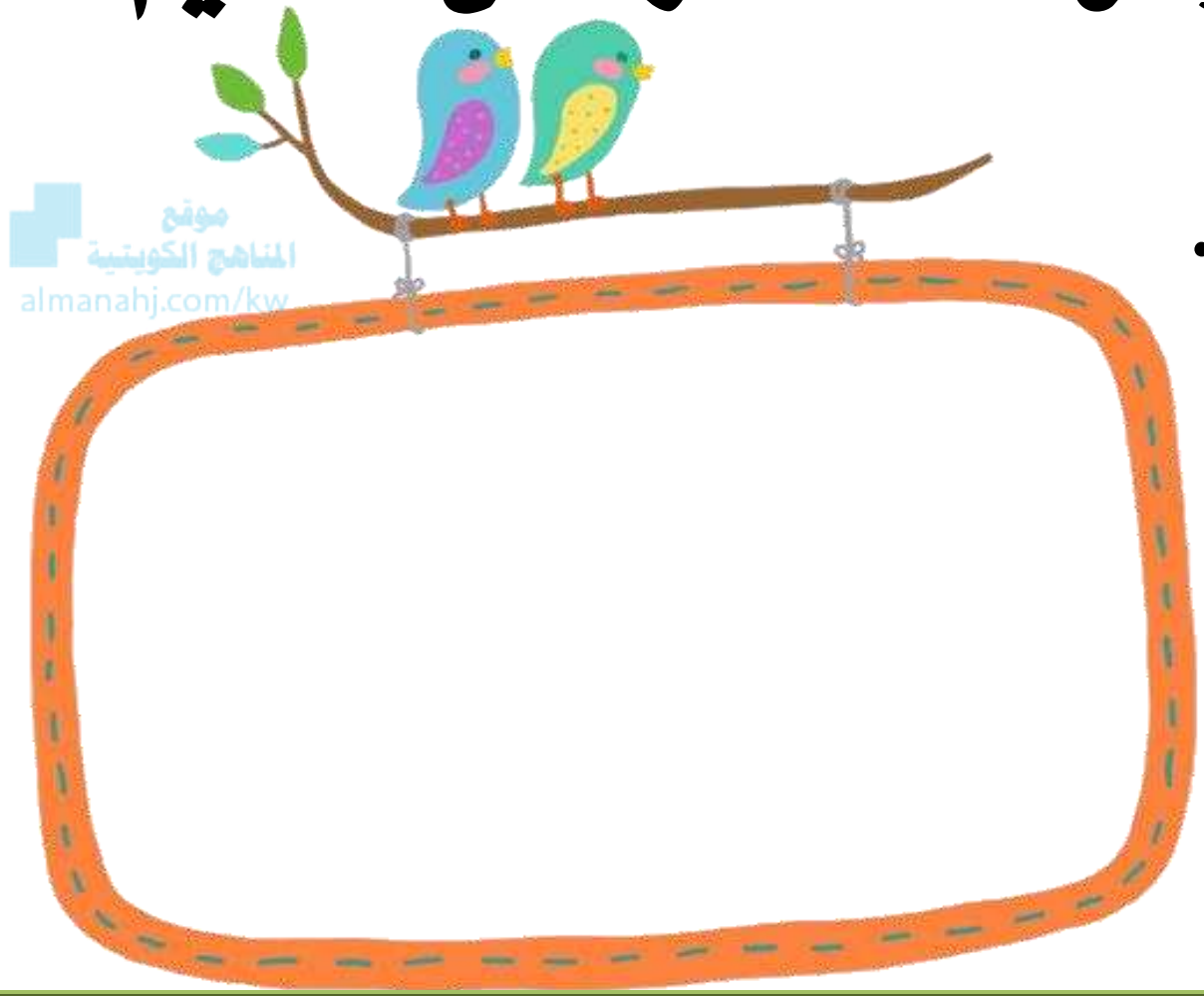

لدى سارة ٤ تريد تقسيمها بالتساوي على

صديقتيها رشا و أمل . ساعد سارة على التقسيم .

وضح إجابتك بالرسم.

موقع المناهج الكويتية
almanahj.com/kw

الثلث

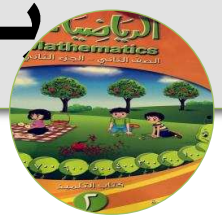

بند (١٠-٣)

موقع
المناهج الكويتية
almanahj.com/kw

حوط ما يمثل الثلث

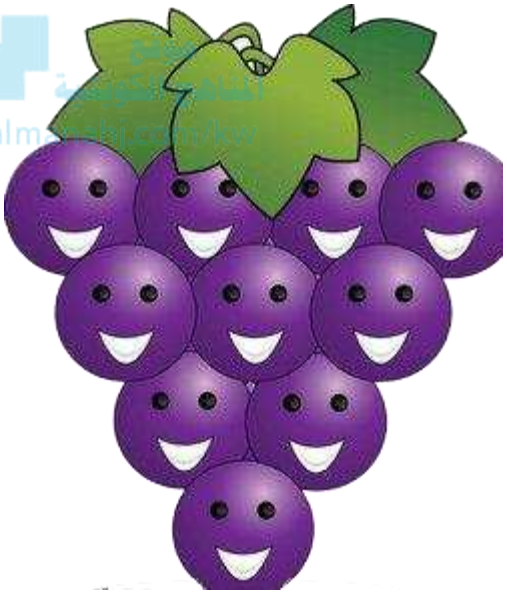

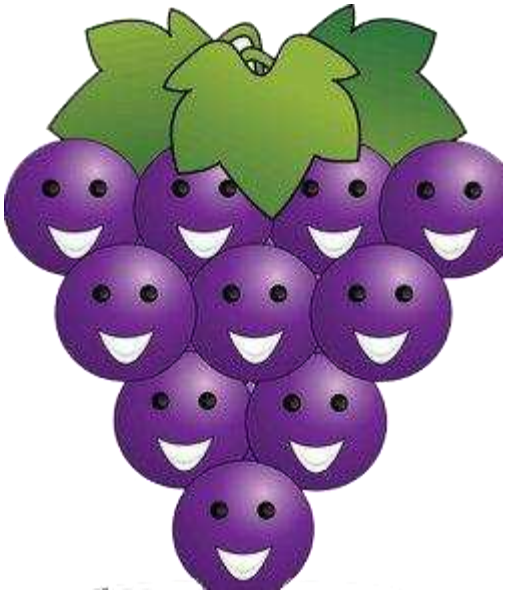

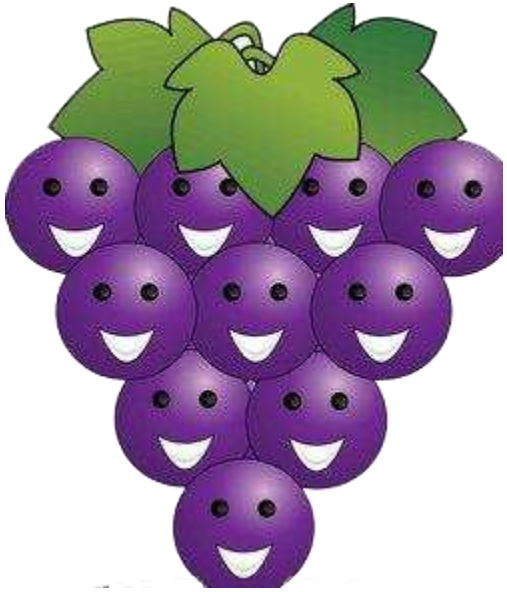

حوط ما يمثل الثلث

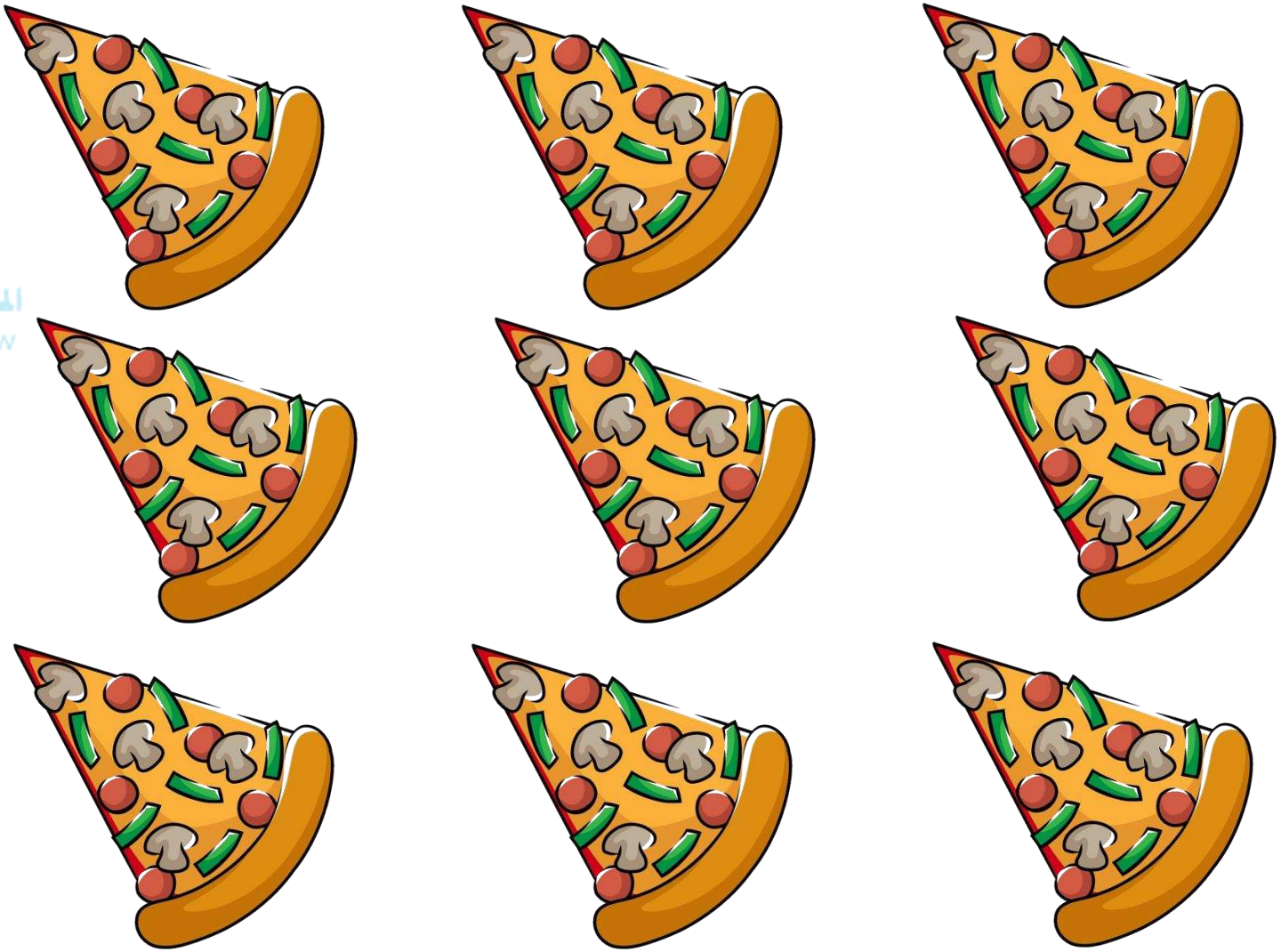

موقع
المناهج الكويتية
almanahj.com/kw

لون ما يمثل الثلث

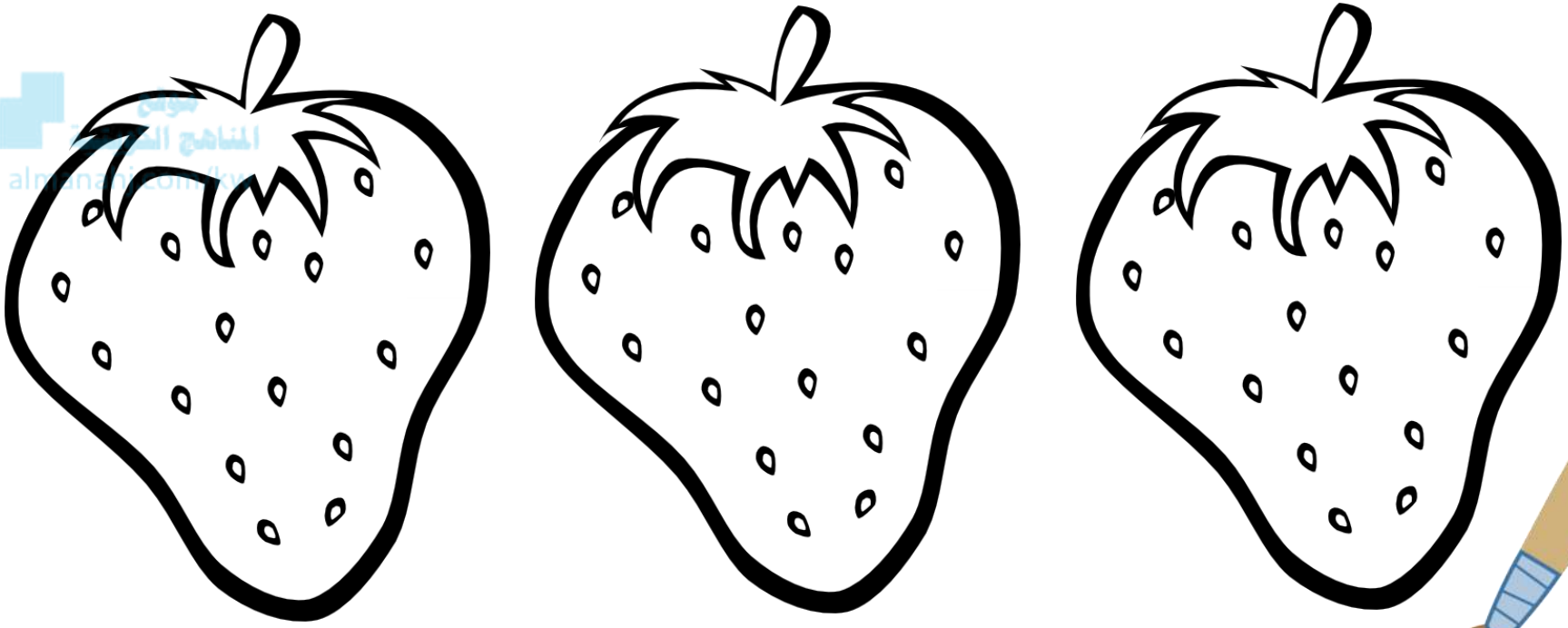

لون ما يمثل الثلث

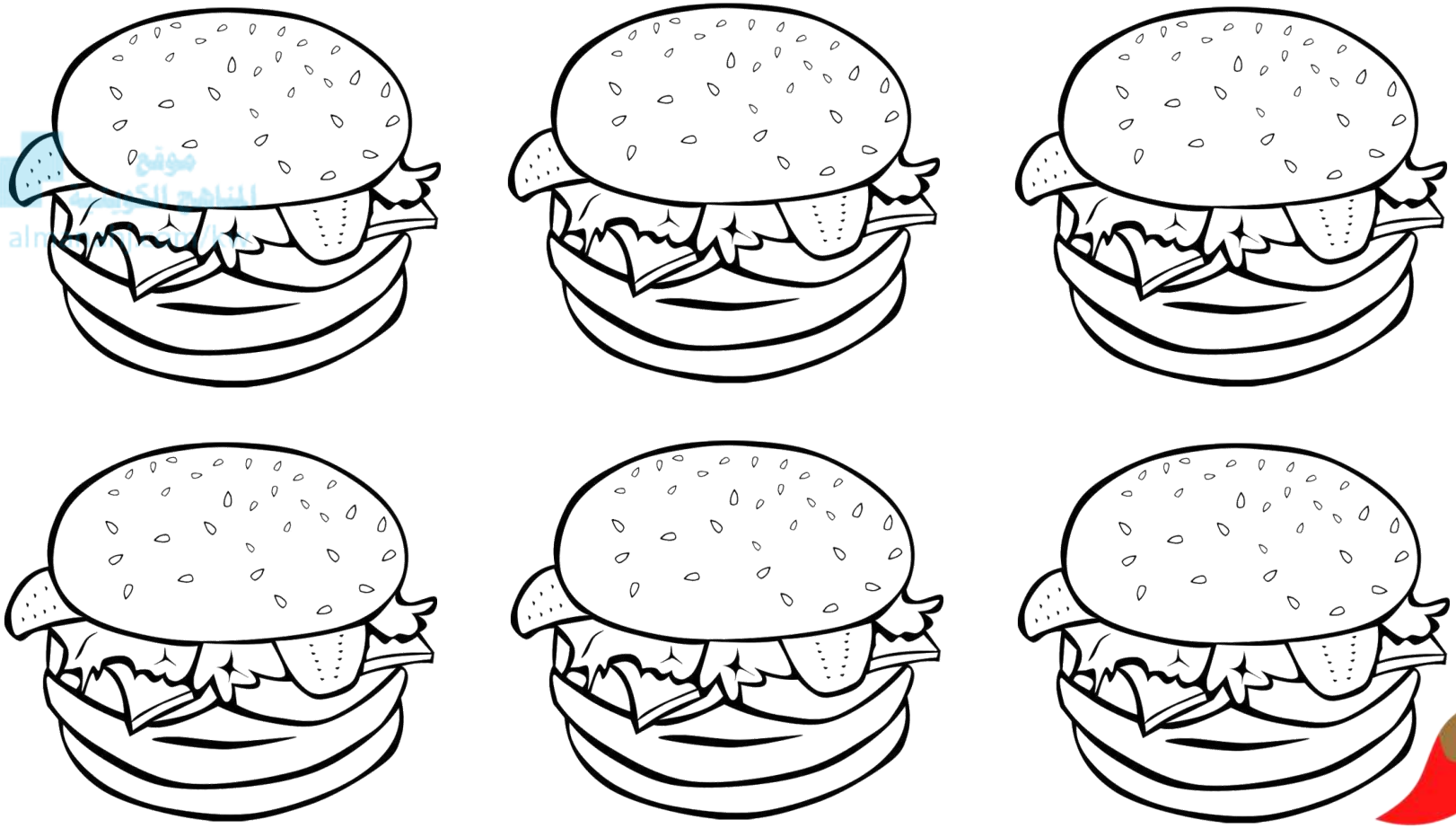

لون ما يمثل الثلث

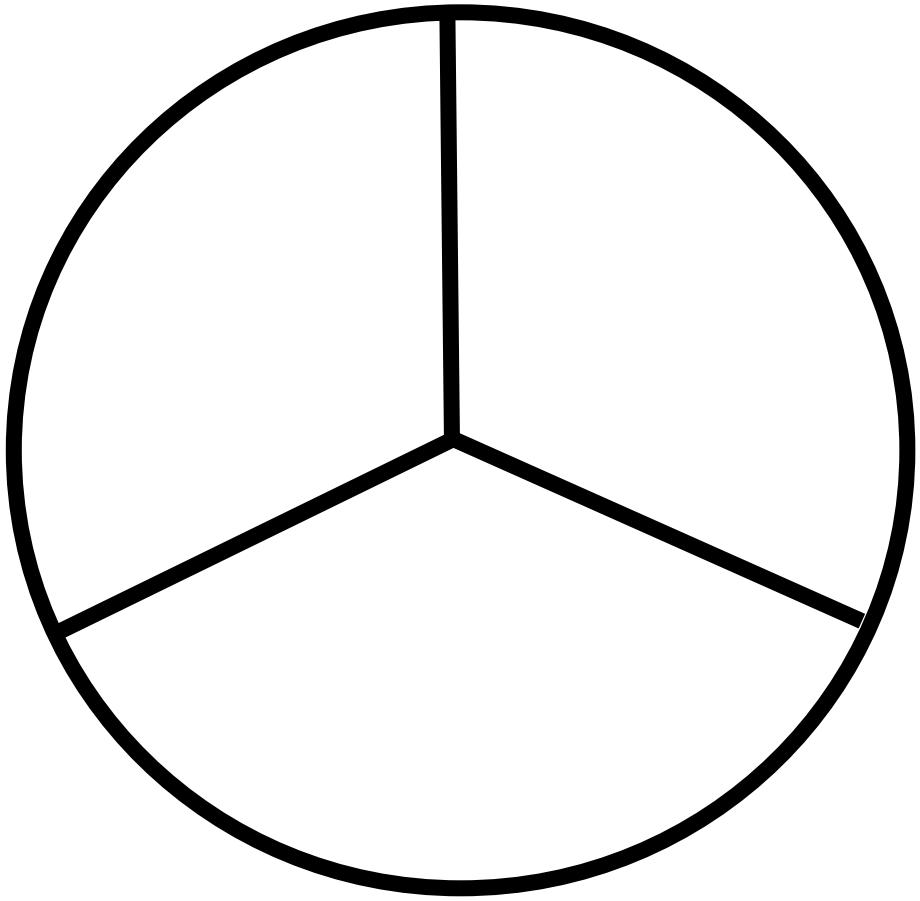

موقع
المناهج الكويتية
almanahj.com/kw

لدى محمد كعكة دائرية يريد تقسيمها بالتساوي

بين ثلاثة من أخوته . فإلى كم جزء يستطيع تقسيمها ؟ .

ساعد محمد على التقسيم . وضح إجابتك بالرسم.

موقع المناهج الكويتية
almanahj.com/kw

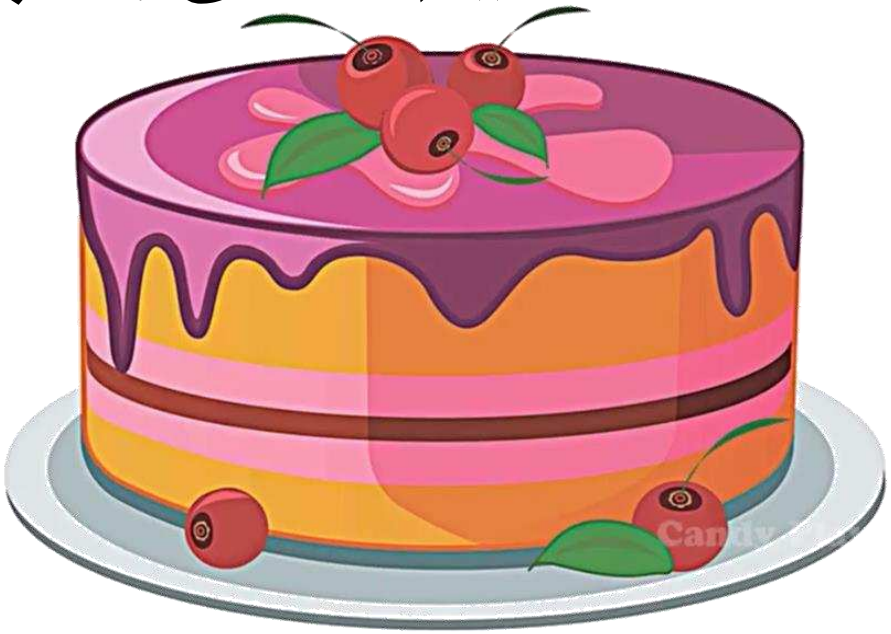

•الربع

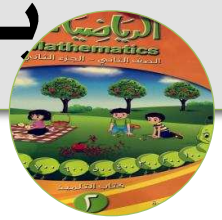

بند(١٠-٤)

موقع
المناهج الكويتية
almanahj.com/kw

حوط ما يمثل الربع

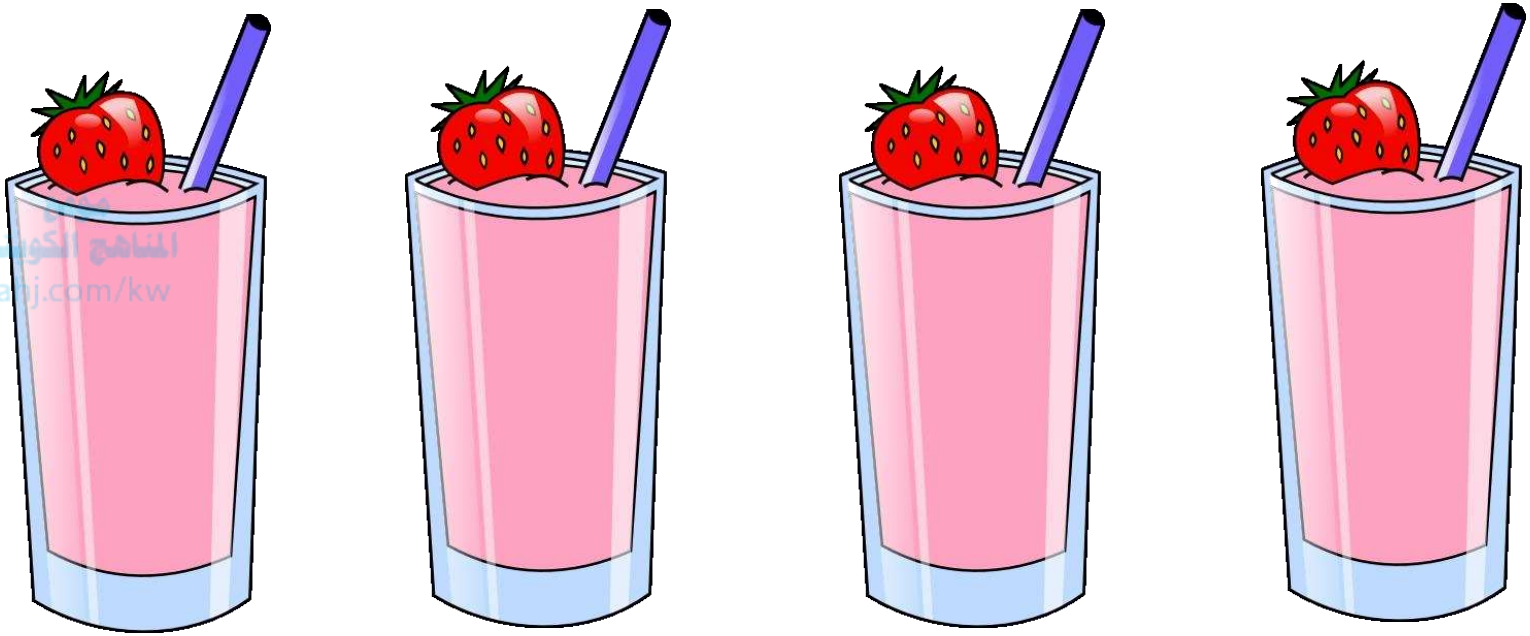

almanahj.com/kw

حوط ما يمثل الربع

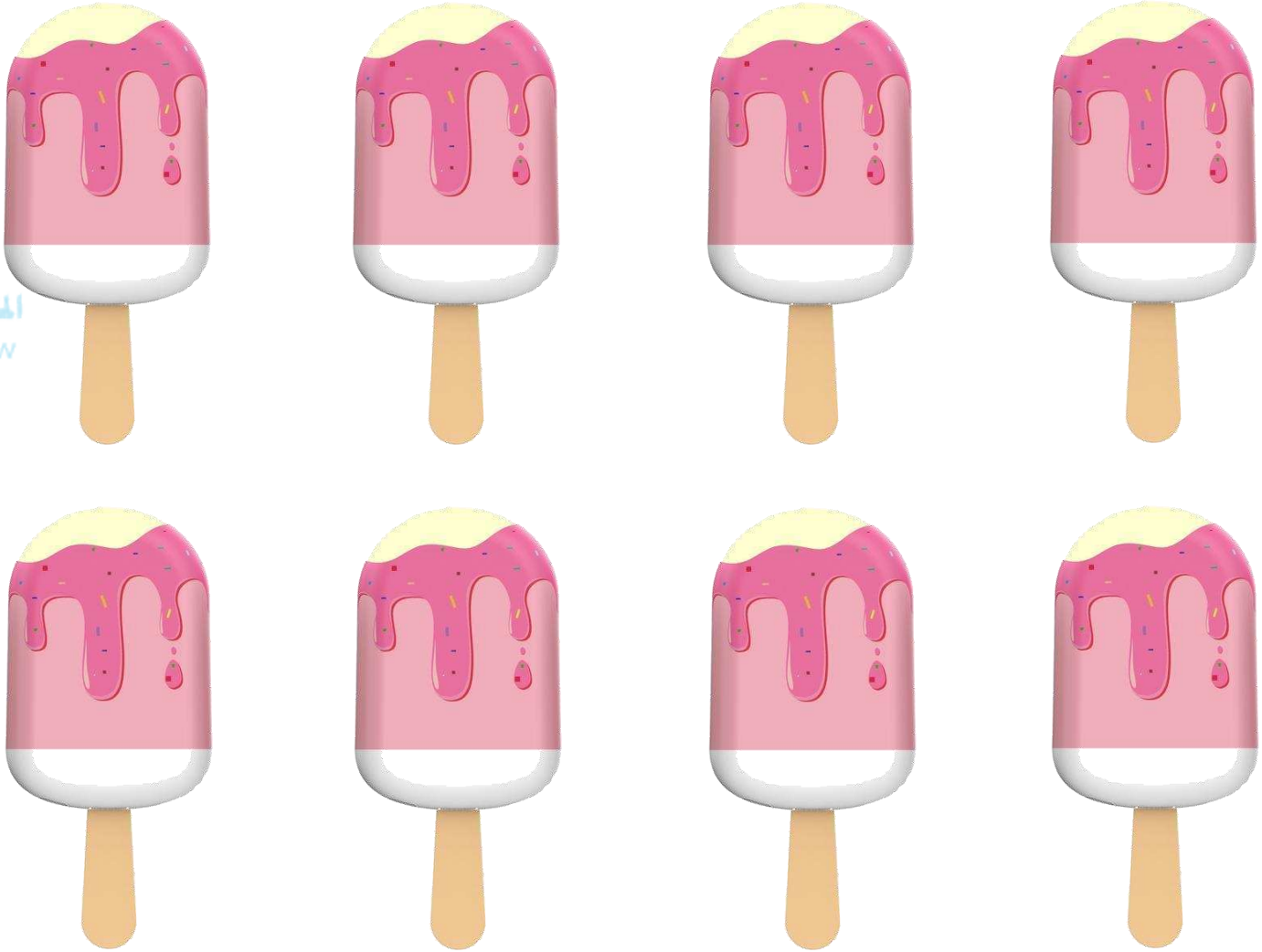

موقع
المناهج الكويتية
almanahj.com/kw

لون ما يمثل الربع

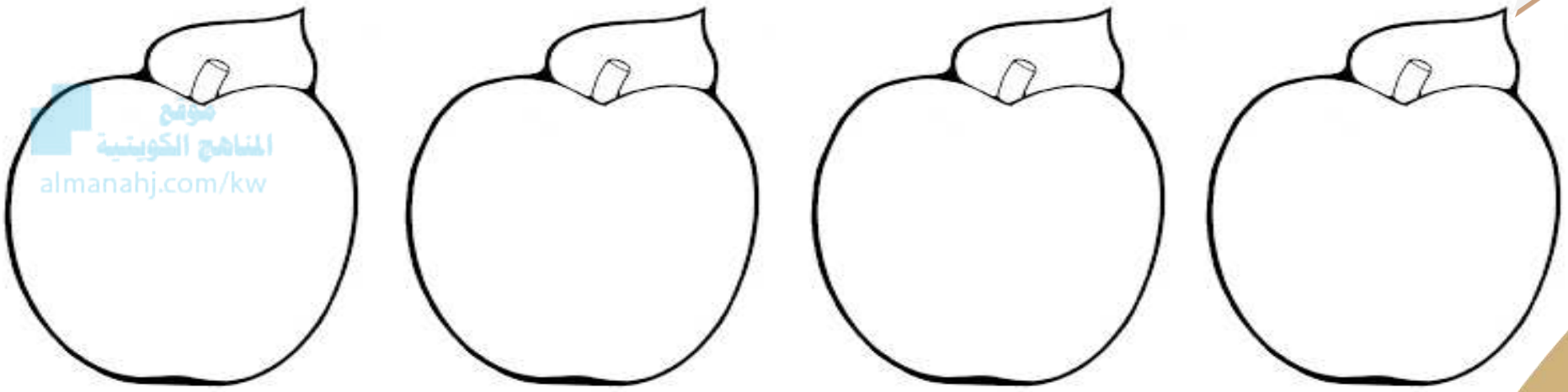

موقع
المناهج الكويتية
almanahj.com/kw

لون ما يمثل الربع

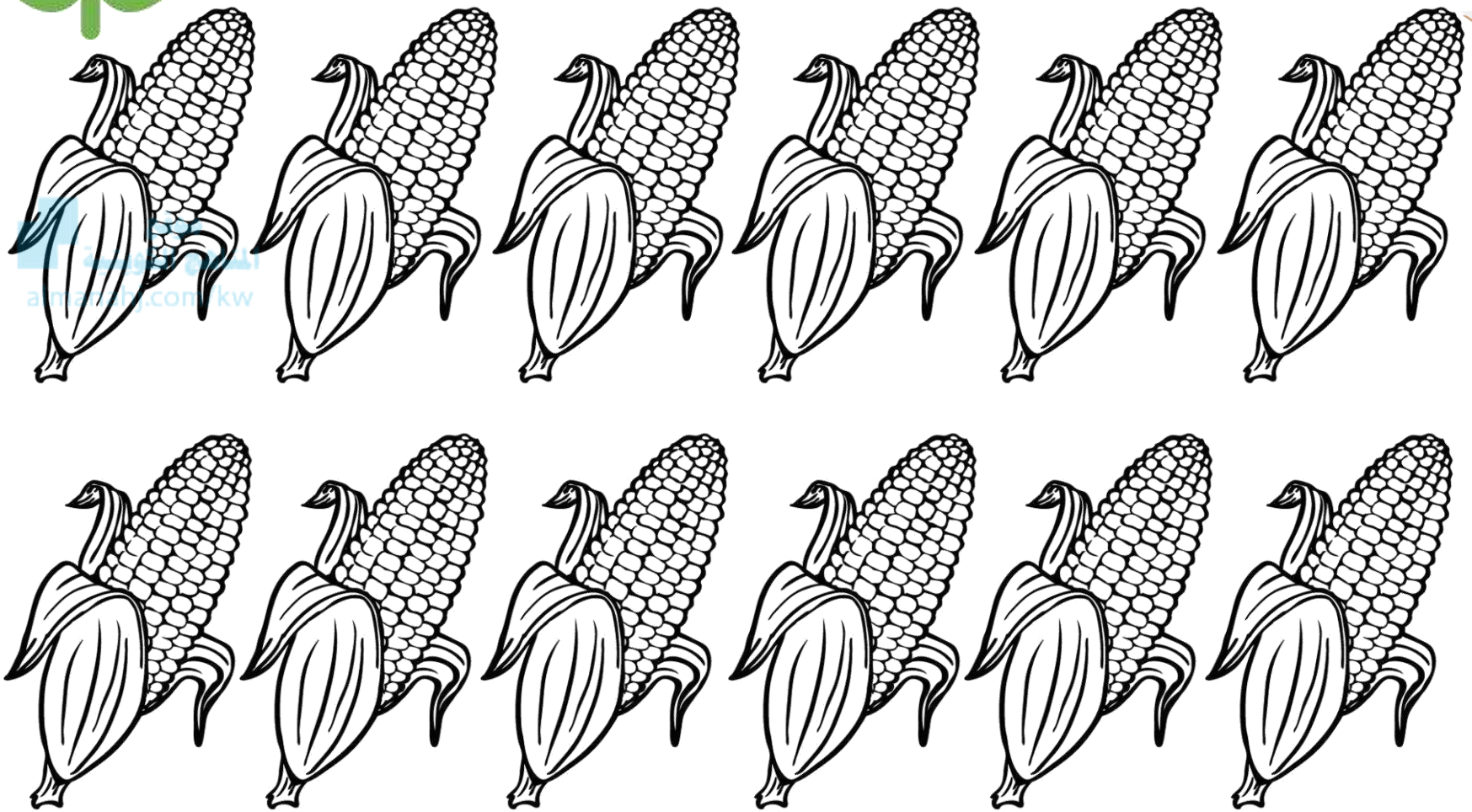

لون ما يمثل الربع

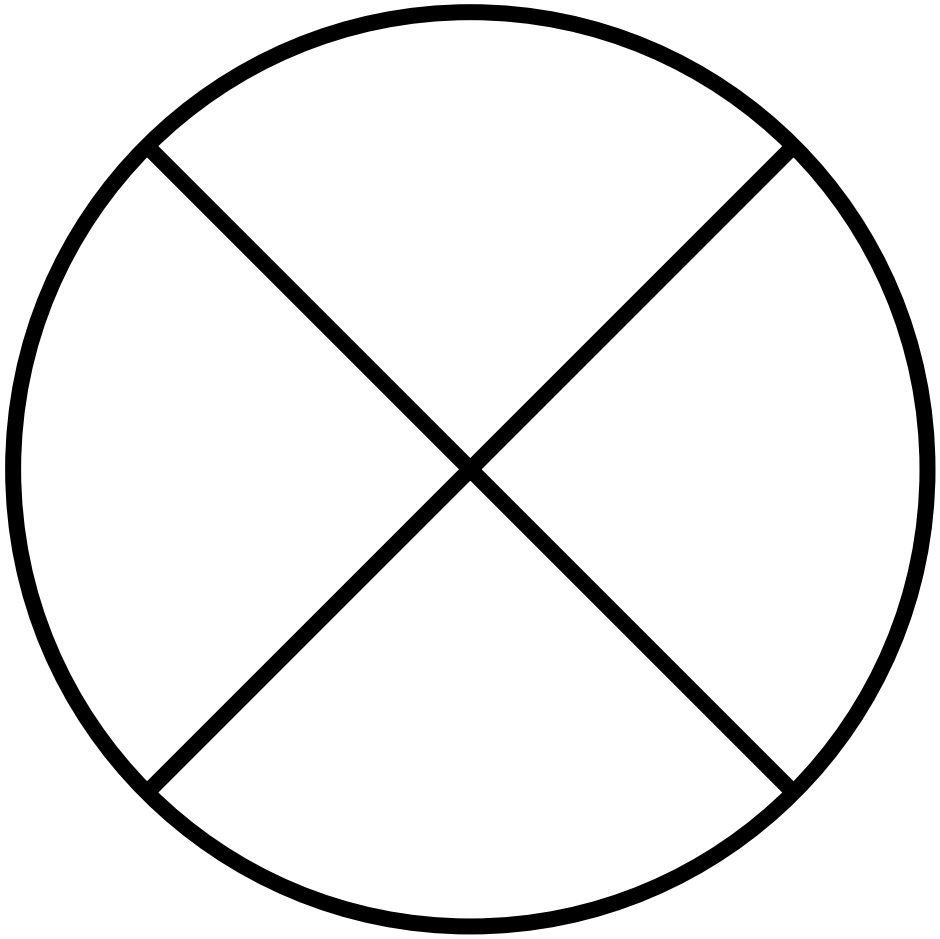

موقع
المناهج الكويتية
almanahj.com/kw

لون ما يمثل الربع

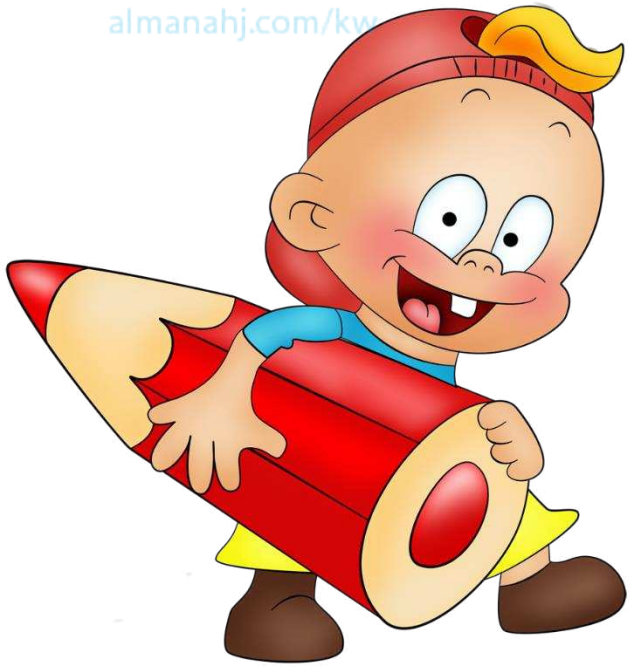

موقع
المناهج الكويتية
almanahj.com/kw

لدى مريم ٢ 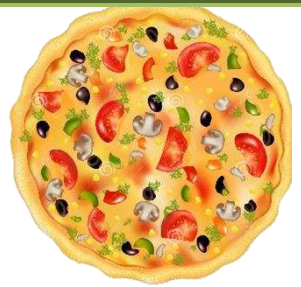 تريد تقسيمها إلى أجزاء

متساوية على ٤ من صديقاتها. إلى كم جزء تستطيع ريم أن

تقسم 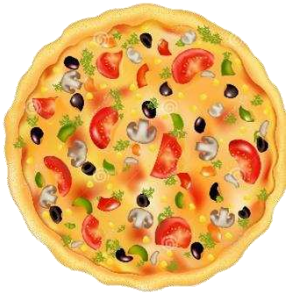 الواحدة ؟

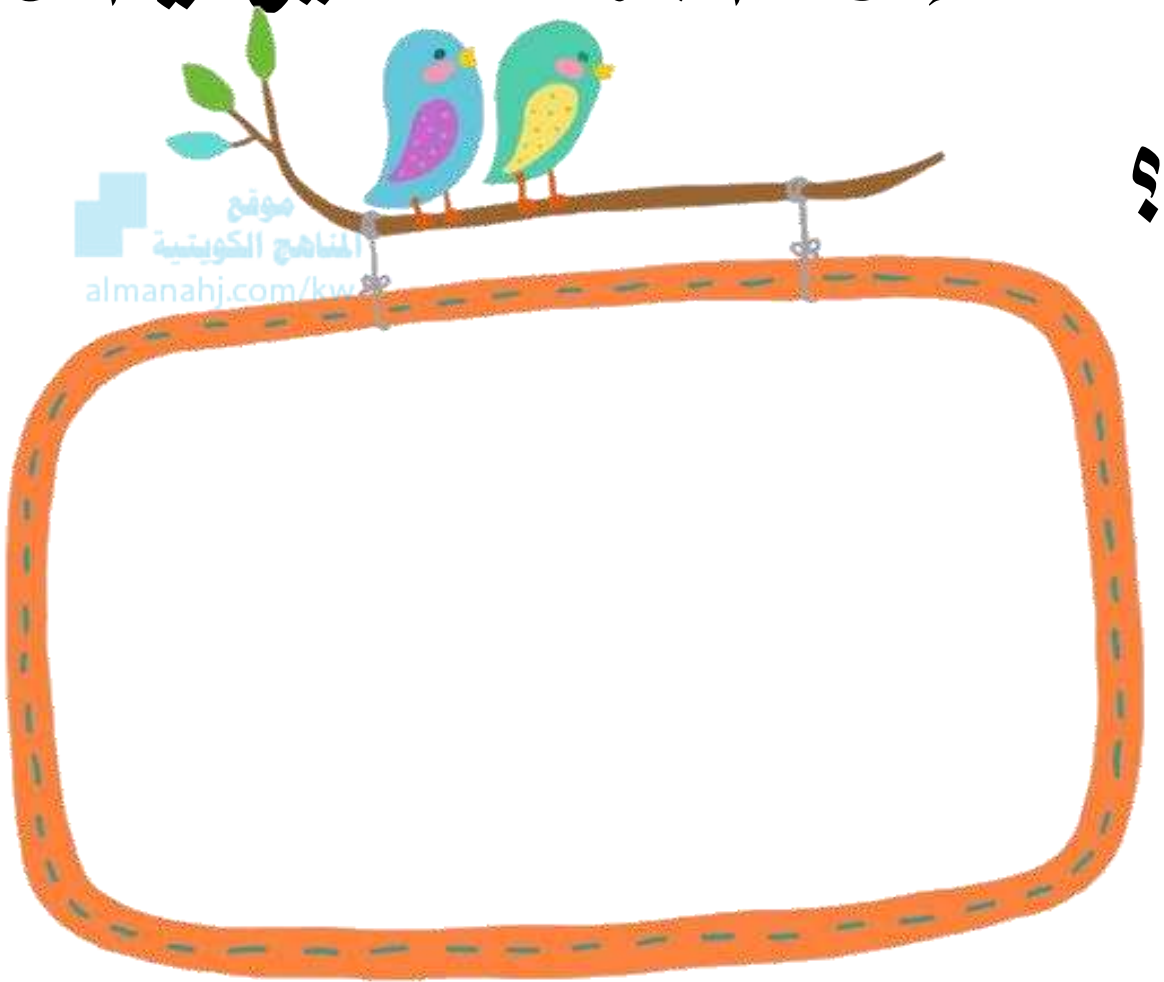

وضح إجابتك بالرسم.

موقع المناهج الكويتية
almanahj.com/kw

• مراجعة الوحدة العاشرة

بند (١٠-٥)

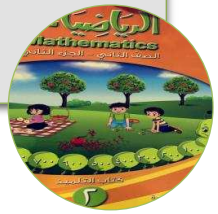

موقع
المناهج الكويتية
almanahj.com/kw

استخدم ألواناً مختلفة لتوضيح المجموعات المتساوية

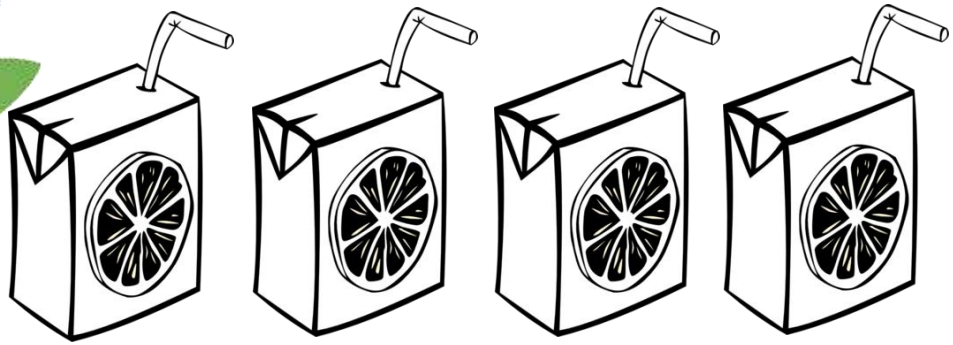

أ ٤ مجموعات متساوية.

موقع المناهج الكويتية
almanahj.com/kw

ب مجموعتان متساويتان .

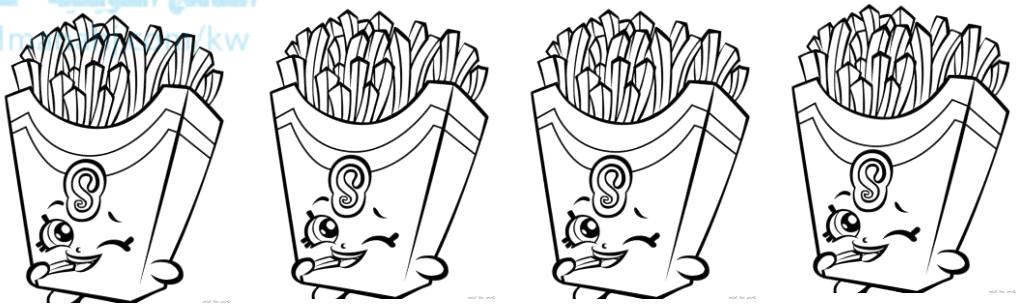

ج ٣ مجموعات متساوية.

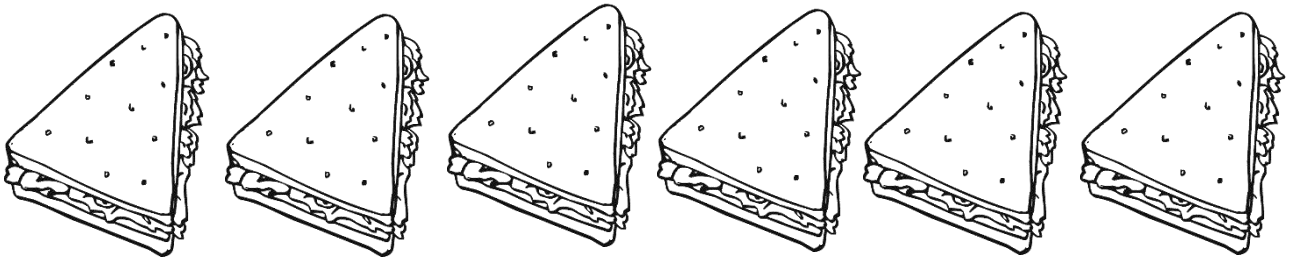

لون ثلث عدد الكمثرى

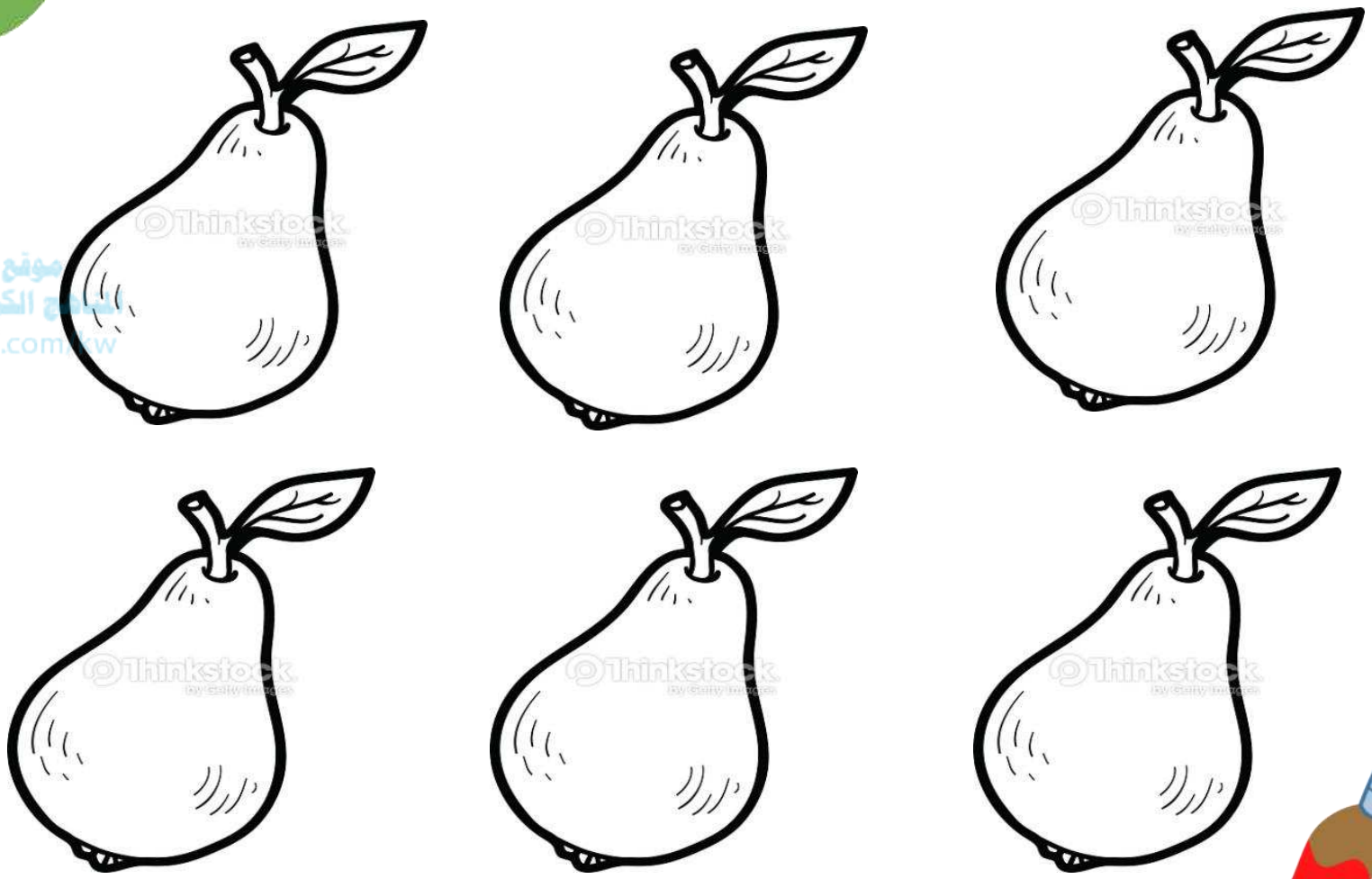

موقع المناهج الكويتية
almanahj.com/kw

حوط الشكل الذي قسم إلى جزءين متطابقين .

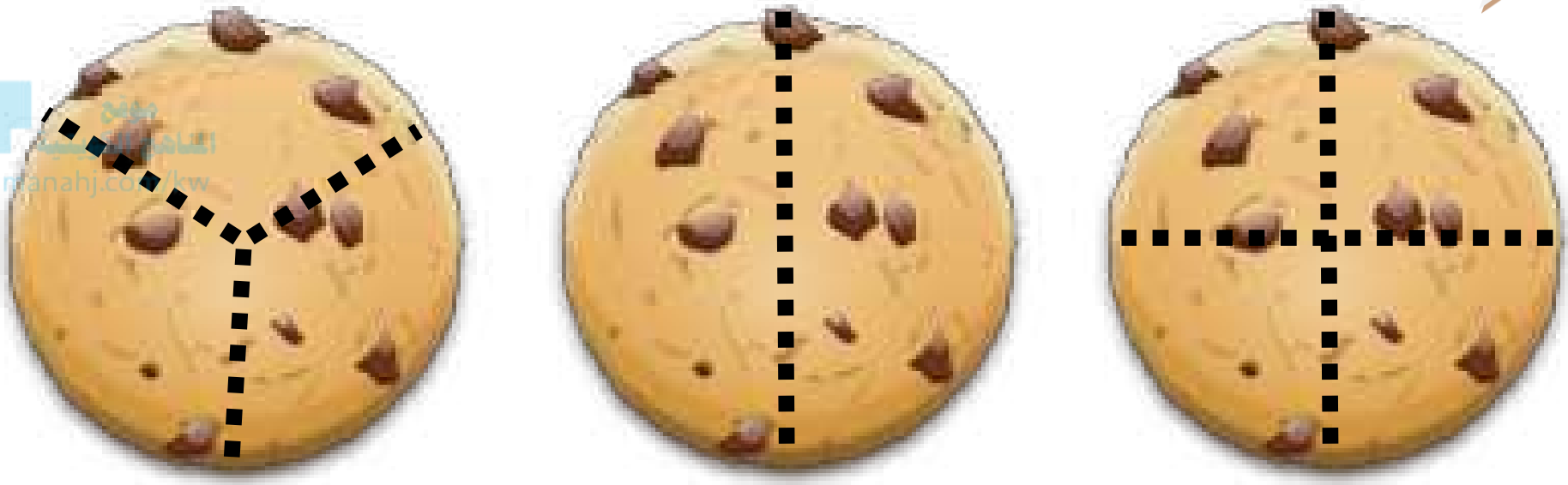

موقع المناهج الكويتية
almanahj.com/kw

حوط ما يمثل الربع

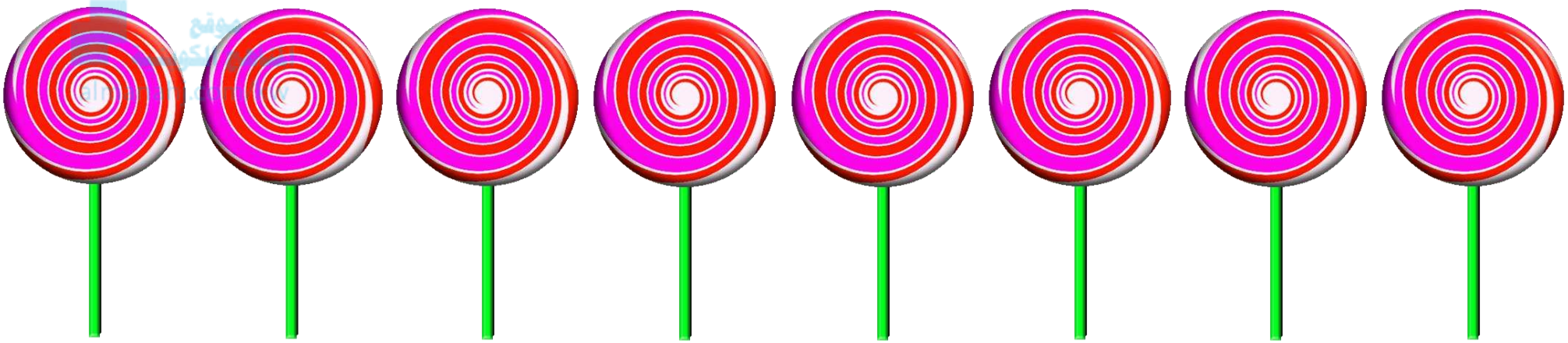

صل كل شكل بالكلمة المناسبة

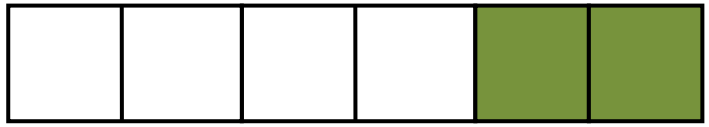

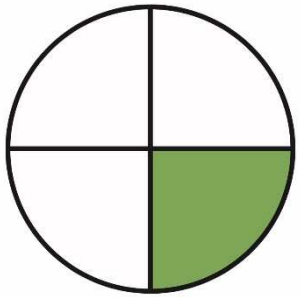

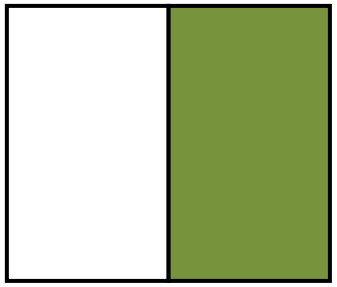

نصف

ثلث

ربع

موقع المناهج الكويتية
almanahj.com/kw

لون ما يمثل النصف

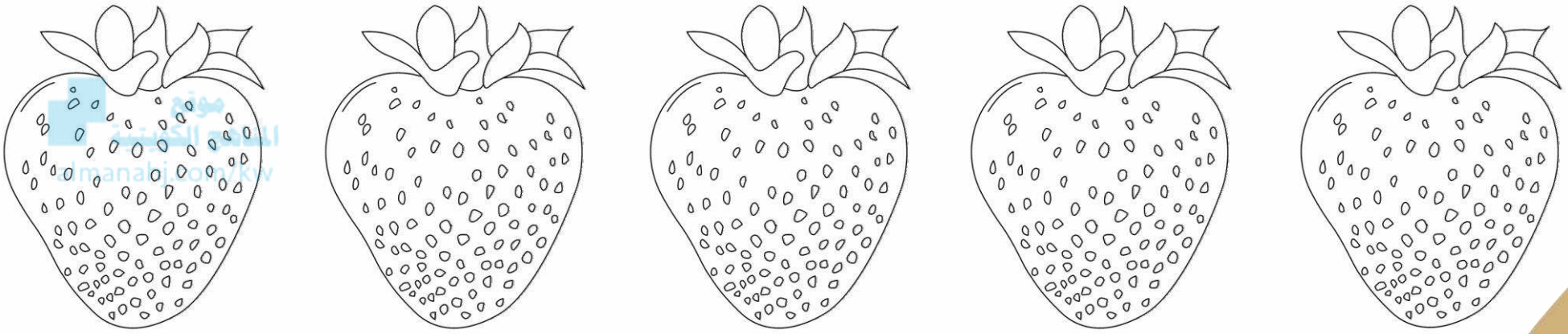

موقع المناهج الكويتية
almanahj.com/kw