تم تحميل هذا الملف من موقع المناهج الكويتية

almanahj.com/kw

موقع المناهج الكويتية

الملف نموذج إجابة منطقة الأحمدي

روابط مواقع التواصل الاجتماعي بحسب الصف السادس

روابط مواد الصف السادس على تلغرام

التربية الاسلامية	اللغة العربية	اللغة الانجليزية	الرياضيات

المزيد من الملفات بحسب الصف السادس والمادة رياضيات في الفصل الأول

1	الكفايات العامة والخاصة في مادة الرياضيات
2	العامل المشترك الأكبر في مادة الرياضيات
3	بنك اسئلة مهم في مادة الرياضيات
4	درس الأس في مادة الرياضيات
5	بند 2_6منهج كفايات في مادة الرياضيات

وزارة التربية
الادارة العامة لمنطقة الأحمدي التعليمية
التوجيه الفني لمـــــادة الرياضيـــات

(نموذج إجابة)
امتحان نهاية الفترة الدراسية الأولى
المجال الدراسي : الرياضيات

الصف السادس
زمن الامتحان : ساعتان وربع

العام الدراسي ٢٠٢١ / ٢٠٢٢ م
عدد الصفحات : (٧)

الإجابة النموذجية

١٢

أولاً : أسئلة المقال (تراعى الحلول الأخرى في جميع الأسئلة)

السؤال الأول :

(أ) أوجد ناتج ما يلي :

٤٧,٥٦ + ٣٥,٢

	٤	٧	, ٥	٦
+	٣	٥	, ٢	٠
	٨	٢	, ٧	٦
	١	١	١/٢	١ ١

إضافة الصفر ١/٢

٥

(ب) استخدم ترتيب العمليات الحسابية لإيجاد ناتج ما يلي :

(١٠ ـ ٥) × ٣ + ٤

= ٥ × ٣ + ٤ (١)

= ١٥ + ٤ (١)

= ١٩ (١)

٣

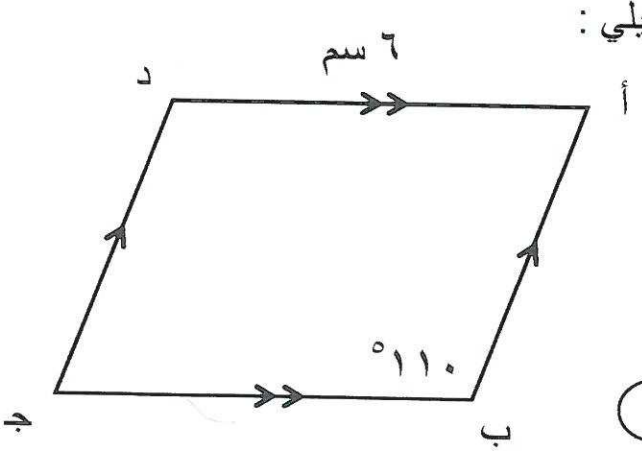

(جـ) في الشكل المقابل : أ ب جـ د مضلع . أكمل ما يلي :

١) المضلع يمثل : متوازي أضلاع (١)

٢) قياس (د̂) = ١١٠° (١)

٣) قياس (جـ̂) = ١٨٠° ـ ١١٠° = ٧٠° (١)

٤) طول $\overline{\text{ب جـ}}$ = ٦ سم (١)

٤

موقع المناهج الكويتية almanahj.com/kw
ykuwait_3
شبكة يا كويت

١٢

السؤال الثاني :

(أ) أوجد ناتج ما يلي :

١,٢ × ٦,١٣

= ٧,٣٥٦ (١)

٦١٣
× ١٢
١٢٢٦ (١)
+ ٦١٣٠ (١) + (١)
٧٣٥٦ (١)

٥

موقع المناهج الكويتية almanahj.com/kw

(ب) أوجد العامل المشترك الأكبر (ع . م . أ) للعددين ١٢ ، ١٨ .

عوامل العدد ١٢ هي ٤ ، ٣ ، ١ ، ١٢ ، ٢ ، ٦ (١ ١/٢)

عوامل العدد ١٨ هي ٦ ، ٣ ، ١ ، ١٨ ، ٢ ، ٩ (١ ١/٢)

ع . م . أ للعددين ١٢ ، ١٨ هو ٦ (١)

٤

(جـ) أكتب في الصورة العشرية ما يلي :

$٧ \frac{١ \times ٢٥}{٤ \times ٢٥} = ٧ \frac{٢٥}{١٠٠} = ٧,٢٥$

(١) (١) (١)

٣

السؤال الثالث :

١٢

(أ) أوجد الوسيط والمدى والمتوسط الحسابي لمجموعة البيانات التالية :

٣ ، ٣ ، ٤ ، ٦ ، ٩

١) الوسيط = ٤ (١)

٢) المدى = ٩ ـ ٣ = ٦ (١) + (١)

المتوسط الحسابي = $\frac{\text{مجموع القيم}}{\text{عددها}}$ = $\frac{٣+٣+٤+٦+٩}{٥}$ (½) + (½)

= $\frac{٢٥}{٥}$ = ٥ (½) + (½)

٥

موقع المناهج الكويتية almanahj.com/kw

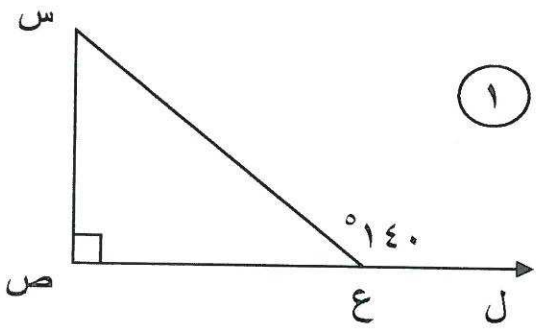

(ب) استخدم البيانات على الرسم ثم اكمل ما يلي :

١) قياس (س $\hat{ع}$ ص) = ١٨٠° ـ ١٤٠° = ٤٠° (١)

السبب : بالتجاور على مستقيم واحد (١)

٢) قياس ($\hat{س}$) = ١٨٠° ـ (٩٠° + ٤٠°) (١)

= ٥٠°

السبب : مجموع قياسات زوايا المثلث = ١٨٠° (١)

٤

(جـ) قارن بين الكسرين التاليين :

$\frac{٣}{٥}$ ، $\frac{٢}{٣}$

$\frac{٣}{٥}$ = $\frac{٩}{١٥}$ (١)

$\frac{٢}{٣}$ = $\frac{١٠}{١٥}$ (١)

$\frac{٩}{١٥}$ < $\frac{١٠}{١٥}$ (½)

بالتالي $\frac{٣}{٥}$ < $\frac{٢}{٣}$ (½)

ykuwait_3
شبكة يا كويت

٣

١٢

السؤال الرابع :

(أ) رتب الأعداد الآتية ترتيبا تنازليا :

٥,٦٨٢ ، ٥,٨٢١ ، ٥,٠٨٣ ، ٥,٦٤٩

٥,٨٢١ ، ٥,٦٨٢ ، ٥,٦٤٩ ، ٥,٠٨٣

١ ١ ١ ١

٤

(ب) أوجد ناتج قسمة ما يلي :

٢١,٥ ÷ ٥

$\frac{1}{2}$ $\frac{1}{2}$ ١ $\frac{1}{2}$ $\frac{1}{2}$

٣ و ٤ ٠

٥ | ٢ ١ و ٥

$\frac{1}{2}$ ٢ ٠ -

$\frac{1}{2}$ + $\frac{1}{2}$ ٥ ١ ٠

$\frac{1}{2}$ - ٥ ١

$\frac{1}{2}$ ٠ ٠

٥

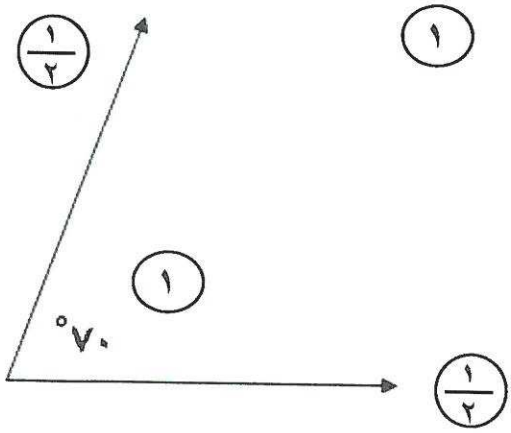

(جـ) استخدم المنقلة لترسم زاوية قياسها ٧٠° ثم صنفها .

نوع الزاوية حادة ١

٣

موقع المناهج الكويتية almanahj.com/kw

ثانياً: الأسئلة الموضوعية

في البنود (١ – ٤) عبارات ، ظلل في ورقة الإجابة (أ) إذا كانت العبارة صحيحة ، (ب) إذا كانت العبارة خطأ :

١	أفضل تقدير لناتج ضرب ٢٩ × ٢٩ هو ٩٠٠	(أ)	(ب)
٢	٠,٠٤ × ٠,٣ = ٠,١٢	(أ)	(ب)
٣	في الشكل المقابل : قياس (ع م̂ ص) = ٤٥° 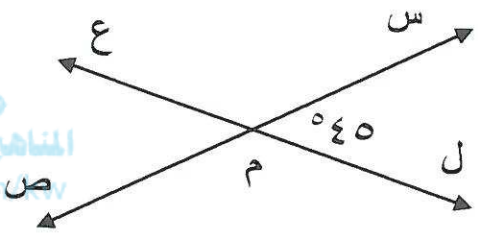	(أ)	(ب)
٤	$٣\frac{١}{٢} = \frac{٩}{٢}$	(أ)	(ب)

موقع المناهج الكويتية almanahj.com/kw

في البنود (٥ – ١٢) لكل بند أربع اختيارات واحد فقط منها صحيح ، ظلل في ورقة الإجابة الرمز الدال على الإجابة الصحيحة :

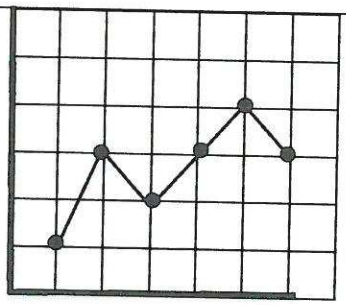

٥ أسلوب تمثيل البيانات في الشكل المجاور هو

(أ) المدرج التكراري (ب) الخطوط
(ج) المصورات (د) الأعمدة

٦ المنوال للبيانات التالية ٦ ، ٤ ، ٢ ، ٥ ، ٢ ، ٦ هو

(أ) ٤ (ب) ٢ (ج) ٦ (د) ٢ ، ٦

٧ القيمة المكانية للرقم ٨ في العدد ١٢٥ ٦٧٤ ٨٠ هي

(أ) ٨٠ مليوناً (ب) ٨ ملايين (ج) ٨ مليارات (د) ٨٠ ملياراً

٨ ٩ ـ ١,٥ =

(أ) ٠,٥ (ب) ٨,٥ (ج) ١٠,٥ (د) ٧,٥

موقع المناهج الكويتية
almanahj.com/kw

٩ إذا كان ٢,٠٦ × ن = ٢٠٦ فإن ن =

(أ) ١٠٠٠٠ (ب) ١٠٠٠ (ج) ١٠٠ (د) ١٠

١٠ ٧ ÷ ١٠٠ =

(أ) ٠,٠٠٧ (ب) ٠,٠٧ (ج) ٠,٧ (د) ٧٠٠

١١ الشكل الذي يمثل مثلث متطابق الأضلاع مما يلي هو

(أ) 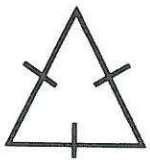

(ب) 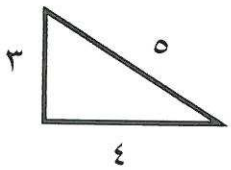

(ج) 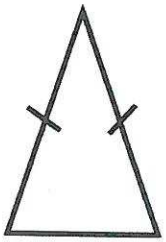

(د) 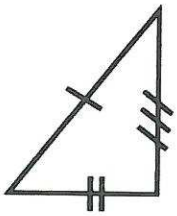

١٢ المضاعف المشترك الأصغر (م . م . أ) للعددين ٤ ، ٦ هو

(أ) ٤ (ب) ٦ (ج) ١٢ (د) ٢٤

١٢

إجابات الأسئلة الموضوعية

١	أ	ب		
٢	أ	ب		
٣	أ	ب		
٤	أ	ب		
٥	أ	ب	جـ	د
٦	أ	ب	جـ	د
٧	أ	ب	جـ	د
٨	أ	ب	جـ	د
٩	أ	ب	جـ	د
١٠	أ	ب	جـ	د
١١	أ	ب	جـ	د
١٢	أ	ب	جـ	د

موقع المناهج الكويتية
almanahj.com/kw
ykuwait_3
شبكة ياكويت

وزارة التربية
الإدارة العامة لمنطقة الأحمدي التعليمية
التوجيه الفني للتربية الإسلامية

الصف : السابع
عدد الأوراق : ٦
الدرجة : ستون
الزمن : ساعة ونصف

(نموذج الإجابة)

امتحان نهاية الفترة الدراسية الأولى لمادة التربية الإسلامية

للصف السابع للعام الدراسي ٢٠٢١/٢٠٢٢م

(اللهم لا سهل إلا ما جعلته سهلا وأنت تجعل الحزن إذا شئت سهلا)

النموذجية كويتية
موقع المناهج الكويتية
almanahj.com/kw

ملحوظة : تأكد أن عدد الأوراق (٦) مختلفة، ثم أجب عن جميع الأسئلة الأتية.

السؤال الأول : في مجال الحفظ الحديث الشريف: (١١)

أكمل كتابة الأحاديث الشريفة الآتية إلى آخرها :

أ - قال رسول الله- صل الله عليه وسلم :" من أتى كاهناً أو عرافاً فصدقه بما يقول فقد كفر بما أنزل على محمد – صلى الله عليه وسلم " ص٢٣ (٣)

ب – قال رسول الله صل الله عليه وسلم :" من أشار إلى أخيه بحديدة فإن الملائكة تلعنه حتى وإن كان أخاه لأبيه وأمه " ص١١٣ (٤)

ج- عن سعيد بن جبير عن أبي سعيد الخدري – رضي الله عنهما - قال : قال رسول الله صل الله عليه وسلم : " إذا أصبح ابن آدم فإن الأعضاء كلها تكفر اللسان فتقول : اتق الله فينا فإنما نحن بك فإن استقمت استقمنا وإن اعوججت اعوججنا " ص١٥٠ (٤)

السؤال الثاني : في مجال العقيدة : ١٠

ykuwait_3
شبكة يا كويت

أ- اختر المصطلح الصحيح مما بين القوسين للتعريفات التالية :- ٣

(الملائكة – الغيب المطلق – عالم الشهادة – الغيب النسبي)

١- (عالم الشهادة ص١٩) : كل أمر نستطيع أن نتوصل إلى مشاهدته بالوسائل الحسية .

٢- (الغيب المطلق ص٢٠) : ما استأثر بعلمه الله – تعالى – وحده مثل علم الساعة .

٣- (الملائكة ١١٥) : لا يعصون الله ما أمرهم ويفعلون ما يؤمرون .

موقع المناهج الكويتية
almanahj.com/kw

ب – أكمل الجمل الآتية بما يناسبها من خلال دراستك :- ٣

١- ادعاء الغيب له عدة صور منها -----السحر- الكهانة – قراءة الكف – التنجيم ص٢٣.

٢- الملك الموكل بالوحي هو --- جبريل --- عليه السلام . ص١١١

٣- البيت الذي يصلي فيه كل يوم سبعون ألف ملك هو -- البيت المعمور ص١١٠-- .

ج- أعد كتابة صفات الملائكة (الخَلقية والخُلُقية) في الجدول التالي :- ٤

(لا يأكلون – الحياء – الخوف من الله – الأجنحة) ص١٠٣

الصفات الخَلقية (الجسمية)	الصفات الخُلُقية (الأخلاقية)
لا يأكلون	الحياء
الأجنحة	الخوف من الله

٩

السؤال الثالث : في مجال فهم الحديث الشريف : -

أ- عن عمر بن الخطاب - رضي الله عنه قال: بينما نحن عند رسول الله – صلى الله عليه وسلم – ذات يوم إذ طلع علينا رجل شديد بياض الثياب ، وقال : يا محمد أخبرني عن الإسلام ، فقال رسول الله صلى الله عليه وسلم : " الإسلام أن تشهد أن لا إله إلا الله ، وأن محمداً رسول الله ، وتقيم الصلاة ------- قال : أخبرني عن الإيمان ، قال : أن تؤمن بالله وملائكته ..... ، قال : فأخبرني عن الإحسان ، قال: أن تعبد الله كأنك تراه فإن لم تكن تراه فإنه يراك " ص٢٧

٤

موقع المناهج الكويتية
almanahj.com/kw

- من خلال فهمك لمعاني الحديث الشريف ظلل(ص) إذا كانت العبارة صحيحة ، وظلل (خ) إذا كانت العبارة خاطئة فيما يأتي :-

١- الإيمان هو أعلى مراتب الدين . (ص) (خ) ص٢٩
٢- الصلاة من العبادات التي تندرج تحت مرتبة الإسلام . (ص) (خ) ص٢٧
٣- اشتهر راوي الحديث عمر بن الخطاب بلقب الفاروق . (ص) (خ) ص٢٨
٤- الإحسان أن تعبد الله كأنك تراه فإن لم تكن تراه فإنه يراك . (ص) (خ) ص٢٧

ب- عن عمر بن الخطاب- رضي الله عنه قال: قال رسول الله صلى الله عليه وسلم : " إنما الأعمال بالنيات ، وإنما لكل امرئ ما نوي ، فمن كانت هجرته إلى الله ورسوله ، فهجرته إلى الله ورسوله ، ومن كانت هجرته لدنيا يصيبها أو امرأة يتزوجها فهجرته إلى ما هاجر إليه " ص١١٧

١/ اختر من ألفاظ الحديث الشريف ما يناسب المعاني الآتية :-

٥

١- (--- يصيبها) يحصل عليها .
٢- (- النية) القصد والإرادة .
٣- (- الهجرة) الانتقال من بلد الشرك إلي بلد الإسلام .

٢/ أكمل ما يأتي :-
١- شروط قبول العمل الصالح الإخلاص وموافقة لما جاء به الرسول الله صلى الله وسلم ص١١٨- .
٢- من الأمور التي تعينني على الإخلاص مصاحبة --- الصالحين ص١٢٢ --- .

١٠

السؤال الرابع : في مجال السيرة :-

أ- ضع علامة (√) مقابل العبارة الصحيحة وعلامة (×) مقابل العبارة غير الصحيحة فيما يأتي :-

٣

١- اتخذ النبي - صلى الله عليه وسلم - غار ثور للتعبد قبل النبوة . ص١٢٥ (×)

٢- ثبت الرسول صلى الله عليه وسلم يوم حنين مع ستة من أصحابه. ص٤٠ (√)

٣- عرف النبي صلى الله عليه وسلم في شبابه بالصادق الأمين . ص٣٥ (√)

موقع المناهج الكويتية
almanahj.com/kw

ب- حدد صلة القرابة بين الشخصيات الآتية والرسول صلى الله عليه وسلم :-

٣

١- صفية بنت حيي- رضي الله عنها . (- زوجته ص٣٩ --)

٢- علي بن أبي طالب - رضي الله عنه. (--ابن عمه ص٣٧--)

٣- أبو طالب. (-- عمه ص ٣٧----)

٤

ج- صل بين العبارة وقائلها بوضع الرقم المناسب في الجدول الآتي :-

الرقم	العبارة	الرقم	القائل
١	" إنك لتصل الرحم وتحمل الكل ----"	٣	ورقة بن نوفل ص١٢٧
٢	" ما أنا بقارئ "	١	خديجة بنت خويلد ص٣٦
٣	" هذا الناموس الذي نزّل الله على موسى"	٢	الرسول صلى الله عليه وسلم ص١٢٥
٤	"يا رسول الله امض إلى حيث أمرك الله"	٤	المقداد بن عمرو ص٤٢

١٠

السؤال الخامس : في مجال الفقه :

٣

أ- ظلل واجبات الصلاة القولية فيما يأتي :- ص١٤٠

- التسبيح في السجود
- تكبيرة الانتقال (الله أكبر)
- قراءة الفاتحة
- سمع الله لمن حمده

موقع المناهج الكويتية
almanahj.com/kw

٣

ب- اختر المكمل الصحيح بوضع خط تحته فيما يأتي :-

١- من شروط صحة الصلاة: (الإسلام – البلوغ – ستر العورة) ص٥٦

٢- تغميض العينين في الصلاة من (الواجبات – المكروهات – السنن) ص١٣٤

٣- الدعاء لا يرد : (عند سماع الاذان – عند سماع الإقامة – بين الأذان والإقامة) . ص٤٩

ج- أعد ترتيب أركان الصلاة بكتابة الرقم بتسلسل صحيح فيما يأتي :- ص٥٨

٤

١- الركوع . (٢)

٢- التسليم . (٤)

٣- تكبيرة الإحرام . (١)

٤- السجود والاعتدال منه . (٣)

ykuwait_3
شبكة يا كويت

السؤال السادس : في مجال التهذيب :

١٠

أ – اكتب (حسد – غبطة) مقابل ما يناسبه من المواقف الآتية:- ص٧٢-٧٣

٣

١- رجل تمنى الأموال التي عند جاره أن تكون له. (حسد)

٢- امرأة تدعو أن يكون أبناؤها صالحين كأبناء أختها . (غبطة)

٣- شاب يتمنى السيارة التي عند صاحبه أن تكون له . (حسد)

موقع المناهج الكويتية almanahj.com/kw

٣

ب- ضع الحكم الشرعي بكتابة (يجوز – لا يجوز) مقابل كل موقف مما يأتي :-

١- ذكر محاسن الإنسان وهو غائب . (يجوز ص ١٥١)

٢- السعي بين الناس بالإفساد . (لا يجوز ص١٥١)

٣- السخرية من الآخرين بالفعل أو بالقول . (لا يجوز ص ١٥١)

٤

ج ١- ضع دائرة حول (أضرار آفات اللسان) فيما يأتي: - ص١٥٤

١- تغضب الرحمن ٢- تحرم صاحبها الجنة ٣- تقرب العبد من ربه.

٢-قال رسول الله صلى الله عليه وسلم :" لا يؤمن أحدكم حتى يحب لأخيه ما يحبه لنفسه "

أخرج من الحديث الشريف قيمة ، ثم حدد مظهراً سلوكياً لها .

- القيمة : ----------المحبة ---------- ص٧١
- المظهر السلوكي : --- أحب الخير لزملائي كما أحبه لنفسي (ونحو ذلك) -----

انتهت الأسئلة مع دعائنا لكم بالتوفيق والنجاح