تم تحميل هذا الملف من موقع المناهج الكويتية

almanahj.com/kw

موقع المناهج الكويتية

الملف نموذج الإجابة (خط اليد)

روابط مواقع التواصل الاجتماعي بحسب الصف العاشر

روابط مواد الصف العاشر على تلغرام

التربية الاسلامية	اللغة العربية	اللغة الانجليزية	الرياضيات

المزيد من الملفات بحسب الصف العاشر والمادة علوم في الفصل الثاني

1	مذكرة العماوي
2	مذكرة العماوي 2
3	اجابة اوراق عمل
4	اوراق عمل
5	بنك اسئلة

دولة الكويت
وزارة التربية
التوجيه الفني العام للعلوم

المادة : الأحياء
الصف : العاشر
الزمن : ساعتان

موقع المناهج الكويتية
almanahj.com/kw

امتحان نهاية الفترة الدراسية الثانية للعام الدراسي 2021 – 2022 م

ملاحظة هامة : عدد صفحات الامتحان (٥) صفحات مختلفة

المجموعة الأولى : الأسئلة الموضوعية

(السؤالين الأول والثاني)

السؤال الأول : اختر الإجابة الصحيحة علمياً لكل عبارة من العبارات التالية و ذلك بوضع علامة

Snap:nwk

(✓) أمام الإجابة الصحيحة :- **(٤ × ١ = ٤ درجات)**

٤

١- أحد الحيوانات التالية يتميز بالتماثل الشعاعي :

- ☑ شقائق النعمان
- ☐ جراد البحر
- ☐ الضفدع
- ☐ دودة الأرض

٢- أحد الحيوانات التالية يستخدم الدفع النفاث للحركة :

- ☐ المرجان
- ☐ دودة النيرس
- ☑ قنديل البحر
- ☐ الديدان الريشية

٣- جميع الخصائص التالية تتميز بها شوكيات الجلد البالغة ماعدا :

- ☐ وجود الأقدام الأنبوبية
- ☐ ليس لها طرف أمامي أو خلفي
- ☐ يغيب عنها الترنيس
- ☑ تماثل ثنائي الجانب

٤- من أهم الصفات التي تُميز كائن السهيم بأنه :

- ☑ حيوان حبلي
- ☐ له عمود فقاري
- ☐ له زعانف
- ☐ له قلب حقيقي

٤

درجة السؤال الأول

السؤال الثاني: (أ) ضع علامة (✓) أمام العبارة الصحيحة وعلامة (×) أمام العبارة غير الصحيحة لكل عبارة من العبارات التالية :-

(٤× ١ - ٤ درجات)

٤

موقع المناهج الكويتية almanahj.com/kw

م	العبـــــــــــــــــــــارة	الإجابـــة
١	يعتبر القوقع العائل الأساسي لدودة الدم البلهارسية المنسونية .	×
٢	يُعد أبوذنيبة من آكلات الأعشاب .	✓
٣	من التكيفات التي ساعدت الطيور على الطيران أن لها عضلات صدر قوية .	✓
٤	الذنب من الثدييات التي يوجد بها غدد عرقية .	×

السؤال الثاني : (ب) ادرس الأشكال التالية جيداً ثم أجب عن المطلوب :-

Snap:nwk

(٤× ٠,٥ =٢ درجة)

٢

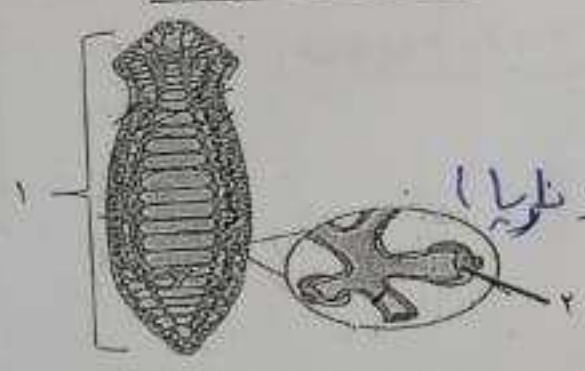

أولاً : الشكل يمثل إحدى الديدان المفلطحة .

اكتب البيانات التي تشير إليها الأرقام التالية :

١- اسم الدودة : ديدان مفلطحة (البلاناريا)

٢- خلايا اللهب

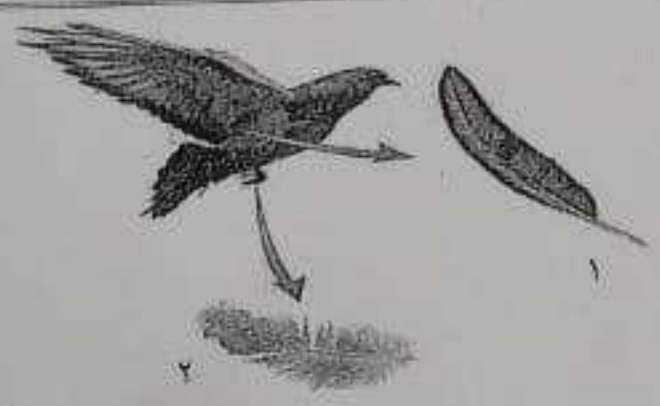

ثانياً : الشكل يمثل أنواع الريش في الطيور .

اكتب البيانات التي تشير إليها الأرقام التالية :

١- ريش محيطي

٢- ريش زغبي

٦

درجة السؤال الثاني

المجموعة الثانية : الأسئلة المقالية

(السؤال الثالث والرابع والخامس)

السؤال الثالث: (أ) علل لما يلي تعليلاً علمياً سليماً :- (٣ × ١ = ٣ درجات)

٣

موقع المناهج الكويتية almanahj.com/kw

١- تُعتبر الحيوانات كائنات حقيقية النواة .

لأنها تحتوي على نواة وعضيات غشائية ولديها غشاء نووي

٢- اللاسعات لها القدرة على اكتشاف الضوء .

لأنها تحتوي على عيون بسيطة (بقع عينية)

٣- دودة الإسكارس طُفيل خطير للإنسان .

لأنها تسبب الإصابة بسوء التغذية

Snapewk

السؤال الثالث : (ب) ما المقصود لكل مما يلي : (٣ × ١ = ٣ درجات)

٣

١- النفريدات : خلايا متخصصة ترشح السائل الموجود بالسيلوم

٢- الحبل الظهري: قضيب دعامي يمتد على طول الجسم أسفل الحبل العصبي

٣- الجرابيات أو الثدييات الكيسية :

هي حيوانات تلد صغاراً غير مكتملة النمو وتنقلها في جيب خارجي للأم

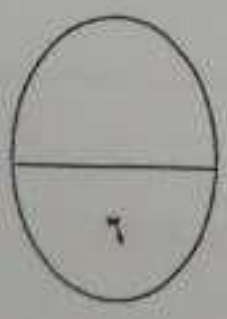

درجة السؤال الثالث

السؤال الرابع : (أ) اقرأ كل عبارة من العبارات التالية ثم أجب عن المطلوب:

(٣ × ١ - ٣ درجات)

٣

١- أطلق ارسطو اسم أمعاء الأرض على ديدان الأرض بسبب أهميتها الكبيرة للتربة ، والمطلوب : اذكر فوائد دودة الأرض للتربة ؟

أ- تهوية التربة

ب- تؤمن أنفاق لجذور النباتات

موقع المناهج الكويتية almanahj.com/kw

٢- تعتبر الاستجابة من أهم الوظائف الحيوية عند شوكيات الجلد ، والمطلوب : ماهي وظيفة الخلايا الحسية ؟

أ- تكتشف الضوء والجاذبية

ب- والمواد الكيميائية المفرزة من الفرائس

٣- الفأر – الفيل – الإنسان – خلد الماء

(تمعن في أنواع الكائنات الحية ثم اختر الكائن الحي الذي لا يتناسب مع البقية مع ذكر السبب)

الكائن الحي المختلف : خلد الماء

السبب : لأنه من الثدييات البوضة والباقي من الثدييات المشي

السؤال الرابع : (ب) اكمل بيانات الجدول التالي حسب المطلوب علمياً:

(٦ × ٠,٥ - ٣ درجات)

٣

Snap:nwk
Snap:nwk

(١)	دودة الفنريا	العلق الطبي
نوع السيلوم	كاذب	حقيقي
(٢)	الأسيديات	السهيمات
آلية التغذية	الترشيح	البلعوم
(٣)	طيور آكلة اللحوم	طيور آكلة للحبوب
شكل المنقار	مقوس ومدبب	قصير وسميك

درجة السؤال الرابع

٦

السؤال الخامس : (أ) عدد ما يلي : (٣ × ١ - ٣ درجات)

٣

موقع المناهج الكويتية almanahj.com/kw

١- طرق التغذية في الحيوانات :

أ- (~~[illegible]~~) آكلات اللحوم

ب- آكلات أعشاب

٢- وظائف الجهاز الوعائي المائي في شوكيات الجلد :

أ- التنفس

ب- الدوران

٣- خصائص الطيور :

أ- الريش

ب- عضلات صدر قوية

Snap:nwk

السؤال الخامس : (ب) ما أهمية كلا مما يلي :- (٣× ١ - ٣ درجات)

٣

١- التجويف الوعائي المعدي في اللافقاريات :

امتصاص الغذاء - تفتيت الغذاء - الهضم الخارجي

٢- الأقدام الأنبوبية في زنابق البحر :

ضبط توزيع وانتشار الطحالب والأشكال الأخرى من الأحياء البحرية

٣- الحوصلة في الطيور :

تخزين الغذاء وترطيبه - وهضمه

٦

درجة السؤال الخامس

*** انتهت الأسئلة ***