تم تحميل هذا الملف من موقع ملفات الكويت التعليمية

ملفات الكويت التعليمية

*للحصول على أوراق عمل لجميع الصفوف وجميع المواد اضغط هنا com.kwedufiles.www//:https

* للحصول على أوراق عمل لجميع مواد الصف الثاني عشر العلمي اضغط هنا

https://kwedufiles.com/14

* للحصول على جميع أوراق الصف الثاني عشر العلمي في مادة علوم ولجميع الفصول, اضغط هنا

https://kwedufiles.com/14science

* للحصول على أوراق عمل لجميع مواد الصف الثاني عشر العلمي في مادة علوم الخاصة بـ الفصل الثاني اضغط هنا

https://www.kwedufiles.com/14science2

* لتحميل كتب جميع المواد في جميع الفصول للـ الصف الثاني عشر العلمي اضغط هنا

https://www.kwedufiles.com/grade14

للحصول على جميع روابط الصفوف على تلغرام وفيسبوك من قنوات وصفحات: اضغط هنا bot_kwlinks/me.t//:https

الروابط التالية هي روابط الصف الثاني عشر العلمي على مواقع التواصل الاجتماعي

مجموعة الفيسبوك

صفحة الفيسبوك

مجموعة التلغرام

بوت التلغرام

قناة التلغرام

رياضيات على التلغرام

دولة الكويت
وزارة التربية
التوجيه الفني العام للعلوم

المادة : الأحيـــــاء
الصف : الثاني عشر
الزمن :ساعتان

نموذج اجابة امتحان نهاية الفصل الثاني التجريبي للعام الدراسي 2021/2020 م

ملاحظة هامة : عدد صفحات الامتحان (7) صفحات مختلفة

المجموعة الأولى : الأسئلة الموضوعية

(السؤال الأول و الثاني)

السؤال الأول : (أ) اختر الإجابة الصحيحة لكل من العبارات التالية وذلك بوضع علامة(✓)

أمامها :- (6×1 =6 **درجات**)

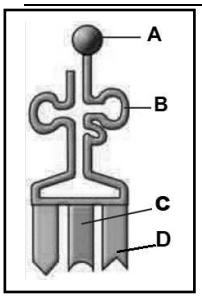

1- جزء من tRNA يمثل الحمض الأميني: **ص27**

☐ A ☐ B
☐ C ☐ D

2 – يحتوي المحفز على تتابعات محددة تسمى صندوق: **ص 35**

☐ TAAAA ☐ ATAT ☐ TAAAT ☐ TATA

3- طفرة كروموسومية تسبب الضمور العضلي النخاعي : **ص 44**

☐ النقص . ☐ التكرار . ☐ الانتقال. ☐ الانقلاب.

4- الجين المرتبط بحالة تصلب النسيج العصبي يوجد في الكروموسوم رقم : **ص 77**

☐ 9 . ☐ 10 . ☐ 21. ☐ 22.

5- يظهر الكروموسوم X المعطل على شكل : **ص 79**

☐ عصا الطبل ☐ خلية منجلية ☐ جين منظم ☐ معزز

6

6-إحدى الضطرابات الجينية في الكروموسومات الجسمية لدى الإنسان ويسببها أليل سائد :

☐ ا ☐ ☐ ☐
لمهاق الفينيل كيتونوريا الدحدحة التليف الحويصلي

نموذج الاجابة

تابع السؤال الأول : (**ب**) **ضع علامة** (√) **أمام العبارة الصحيحة و علامة** (×) **أمام العبارة غير الصحيحة في العبارات التالية** : (6× 1=6 **درجة**)

6

م	العبارة	الإجابة
1	أوضح العالم جريفث من خالل تجاربه على البكتيريا بأن المادة الوراثية هي المادة التي حولت سلالة البكتيريا(R) إلى سلالة (S) **ص 15**	
2	يحمل كل شريط من شريطي اللولب المزدوج كافة المعلومات التي يحتاج إليها لإعادة إنشاء الشريط الآخر بحسب نظام القواعد المتكاملة المزدوجة.**ص23**	
3	تشذيب الـ mRNA هي إزالة الإنترونات التي تشفر منه. **ص29**	
4	السكر الذي تتغذى عليه بكتيريا ايشريشيا كولاي هو اللاكتوز. **ص36**	
5	الإنتقال الروبرتسوني يحدث خلاله تبادل قطع كروموسوميه غير محددة الحجم بين كروموسومين غير متماثلين. **ص45**	
6	الفينيل كيتونوريا هو مرض و راثي ناتج عن أليل غير سليم سائد محمول على الكروموسوم 12 ويسبب تخلف عقلي. **ص82**	

السؤال الأول

12

السؤال الثاني : (**أ**)**اكتب في الجدول التالي الاسم أو المصطلح العلمي الدال على كل عبارة من العبارات التالية**: (6× 1=6 **درجات**)

6

م	العبارة	الاسم أو المصطلح العلمي
1	المكون الأساسي للأحماض النووية . **ص18**	
2	مجموعة من ثلاثة نيوكلوتيدات على حمض m-RNA تحدد حمضا أمينيا معينا. **ص29**	
3	بروتينات منظمة تعمل على توقيف عملية النسخ ترتبط بالصامتات. **ص36**	
4	طفرة تؤثر في نيوكليوتيد واحد. **ص48**	
5	مخطط يوضح انتقال الصفات من جيل آلخر في العائلة ويسمح بتتبع ألمراض الوراثية فيها. **ص81**	
6	مرض وراثي شائع وغالبا وما يكون مميت ينتج منه أليل متنح موجود على الكروموسوم 7. **ص88**	

نموذج الإجابة

4

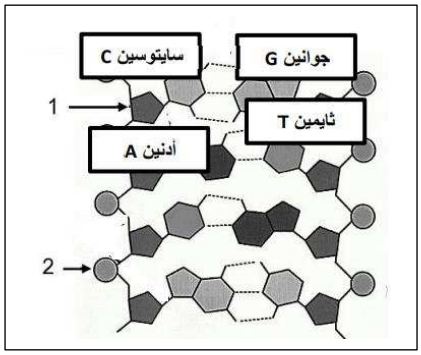

تابع السؤال الثاني(ب) ادرس الأشكال التالية ثم أكمل المطلوب: (4×1=4 **درجة**)

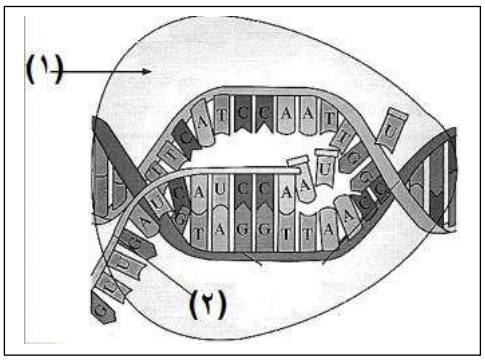

أولا : الشكل المقابل يمثل الحمض النووي الرايبوزي منقوص الأكسجين DNA: ص 20

أكتب البيانات التي تشير إليها الأرقام التالية :

1- يمثل .....½

2- يمثل .....½

ثانيا : الشكل المقابل يمثل عملية نسخ الحمض النووي الرايبوزي منقوص الأكسجين DNA: ص 28

أكتب البيانات التي تشير إليها الأرقام التالية :

1- يمثل .....½

2- يمثل شريط .....½

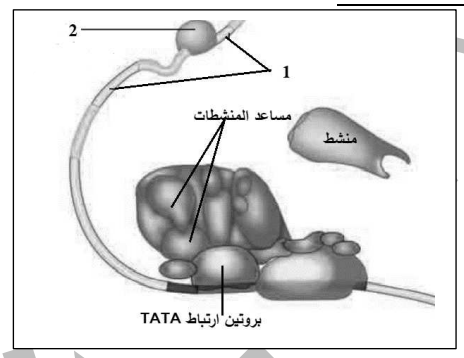

ثالثا: الشكل المقابل يمثل ضبط التعبير الجيني في حقيقيات النواة: ص 41

- أكتب البيانات التي تشير إليها الأرقام التالية :

1- .....½

2- .....½

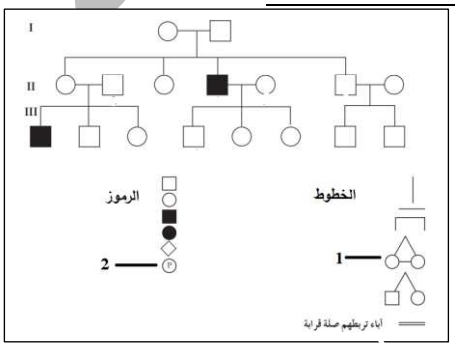

رابعا: الشكل المقابل يمثل سجل نسب لإحدى الصفات الوراثية ومفاتيحه: ص 82

- أكتب البيانات التي تشير إليها الأرقام التالية :

1- الخط رقم 1 يدل على_.....½

2- الرمز رقم 2 يرمز لـ_.....½

10

درجة السؤال الثاني

4

أجب عن **جميع** أسئلة هذه المجموعة **(من السؤال الثالث إلى السؤال السادس)**

السؤال الثالث:-(أ) علل لما يلي تعليلا علمياً سليما : **(4× 1= 4درجات)**

1-ليس هناك أي حمض أميني يشفر الكودونUAA ص 30

.....

2- اختلاف طريقة ضبط التعبير الجيني بين أوليات وحقيقيات النواة .ص 36

3-طفرة الإنقلاب تسبب ضررا أقل من طفرتي النقص أو الزيادة ص45

.....

4- ظهور عمى الألوان لدى الذكور بنسبة أعلى مقارنة مع الإناث. ص85ج2

.....

.....

3

السؤال الثالث (ب) ما أهمية كل مما يلي :(3×1=3 درجات)

1-أنزيم هيليكيز اللولب المزدوج :..... ص 23

2- سجل النسب :..... ص 81

3-التشخيص قبل الولادة: ص95

7

درجة السؤال الثالث

نموذج الإجابة

السؤال الرابع : **قارن بين كل مما يلي طبقاً لأوجه المقارنة بالجدول التالي**:(7×1=7 **درجات**)

وجه المقارنة: ص23	**حمض DNA الدائري**	**حمض DNA الخيطي**
1- آلية التضاعف:		
وجه المقارنة: ص40	**المنشطات**	**الكابحات**
2- الأهمية:		
وجه المقارنة: ص54	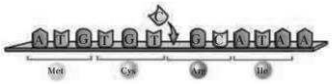	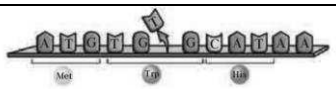
3- نوع الطفرة:		
وجه المقارنة: ص48	**متلازمة تيرنر**	**متلازمة داون**
4- عدد الكروموسومات :		
وجه المقارنة: ص78	**الإناث**	**الذكور**
5-معادلة العدد الكلي لكروموسومات الإنسان		
وجه المقارنة: ص83-85	**مرض الهيموفيليا**	**مرض هانتنجتون**
6-نوع الأليل المسبب للمرض		
وجه المقارنة: ص86-87	**مرض الكساح**	**مرض فرط إشعار صوان الأذن**
7-مرض مرتبط بالكروموسوم...		

درجة السؤال الرابع

7

نموذج الإجابة

السؤال الخامس ما المقصود علميا بكل مما يلي :- (7×1= 7) **درجات**

1- حمض DNA :.....ص18

2- قانون شارجاف:

.....ص19

3- أشواك التضاعف: ص24

4- رابطة ببتيدية : ص31

5- الطفرات الكروموسومية العددية : ص46

6- الجينوم البشري: ص77

7- عمى الألوان :.....ص85

7 **درجة السؤال الخامس**

نموذج الإجابة

السؤال السادس :

4

(أ) اقرأ كل عبارة من العبارات التالية ثم اجب عن المطلوب: (4×1= 4 **درجات**)

1- حقن جريفث في تجاربه الفئران بالبكتيريا بسلالة ملساء S وسلالة خشنة R في أربع تجارب منفصلة لتحديد نوع المادة الوراثية ، ولاحظ تأثير ذلك(في ضوء العبارة السابقة اكتب نتائج تجارب جريفث الأربعة في الجدول التالي) :

رقم التجربة	وصف التجربة	النتيجة ص16
1	حقن الفأر بالبكتيريا الملساءS	½ .....
2	حقن فأر آخر بالبكتيريا الخشنةR	½ .....
3	حقن فأر ببكتيريا من السلالة S ميتة	½.....
4	حقن فأر بخليط من السلالة S ميتة و R حية	½ .....

2 - عملية بناء المركبات البروتينية تختلف من وقت لآخر ، وكذلك من كائن حي لآخر تختلف هذه المركبات من حيث الطول (في ضوء هذه العبارة أجب عما يلي):ص22

ما هي وحدة بناء تلك المركبات البروتينية ؟ ..... ¼

ما اسم الرابطة الموجودة بين الأحماض الأمينية ببعضها في البروتين؟ .....¼

لماذا تختلف البروتينات وتتنوع رغم أن عدد ألحماض ألمينية محدود؟

.....½.

3–مصطلح الشفرة الوراثية نطلقه على (شفره جينية ثلاثية) في ضوء هذه العبارة أجب عن الأسئلة التالية : ص29

ما المقصود بالشفرة الوراثية؟ ..... . ¼

- أذكر سبب وجود واحده من الشفرات التالية, UGA, UAA UAG في نهاية الحمض النووي mRNA ؟

.....½.

(ب) مسألة وراثية : (3 **درجات**) **ص 85**

تزوج رجل مصاب بعمى الألوان من امرأة سليمة حاملة للخلل وضح التركيب الجيني للزوجين ووضح التركيب الجيني والظاهري للأبناء ونسبة الإصابة الناتجة عن هذا الزواج من عدمها.

7

انتهت الأسئلة

نموذج الاجابة