وزارة التربية
الإدارة العامة لمنطقة الأحمدي التعليمية
مدرسة هدية الابتدائية بنين

• وسائل الوحدة (١٢)

WWW.KweduFiles.Com

للصف الأول

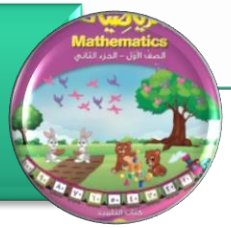

إعداد
• المعلمة : حميدة الشمري

إشراف
• رئيسة القسم : شيمة المطيري

• أشكال ثلاثية الأبعاد
(المكعب - الكرة)

WWW.KweduFiles.Com

بند(١٢-١)

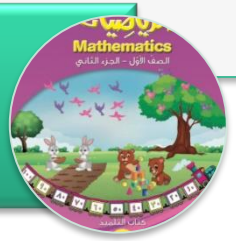

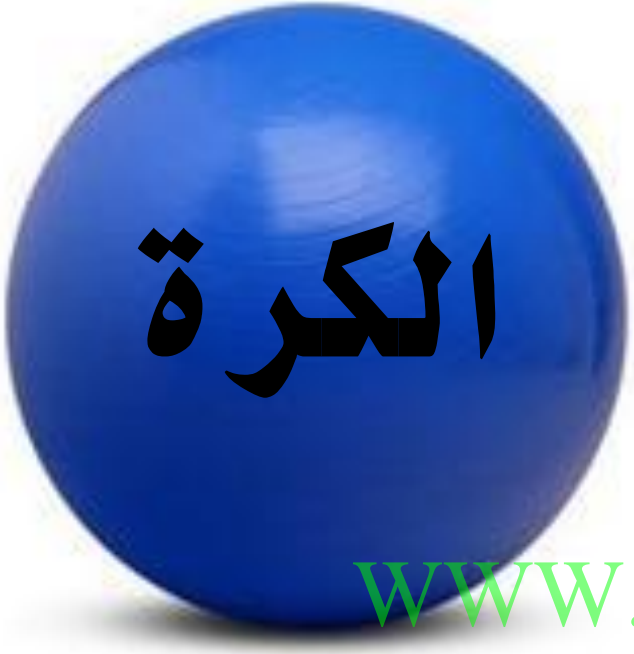

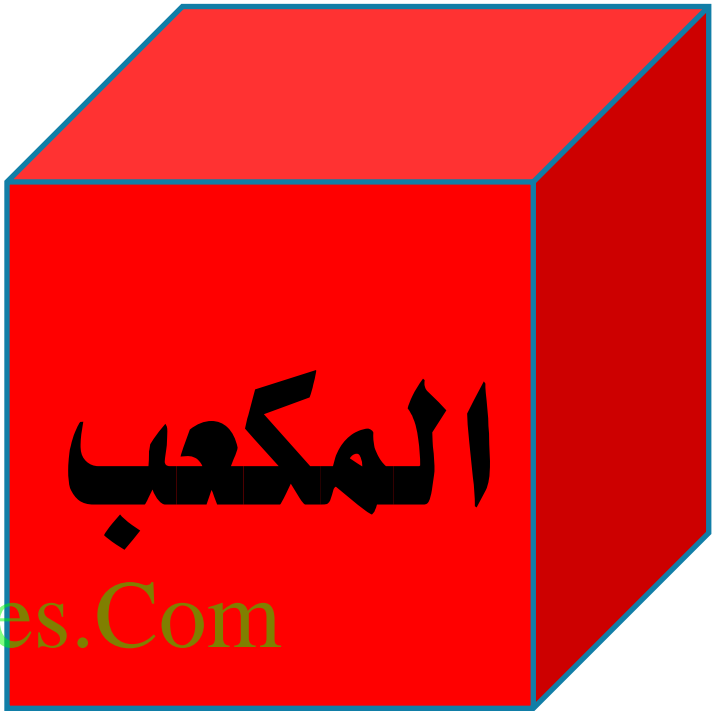

WWW.KweduFiles.Com

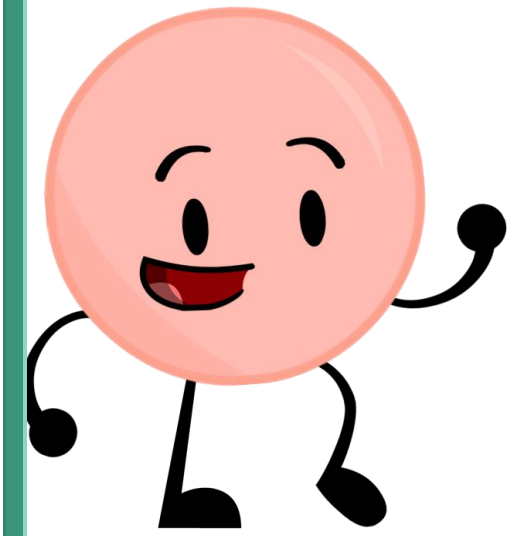

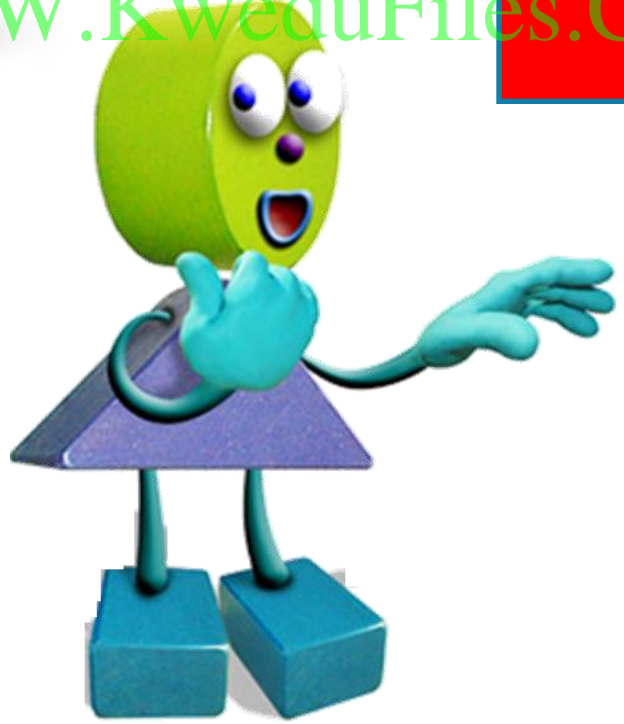

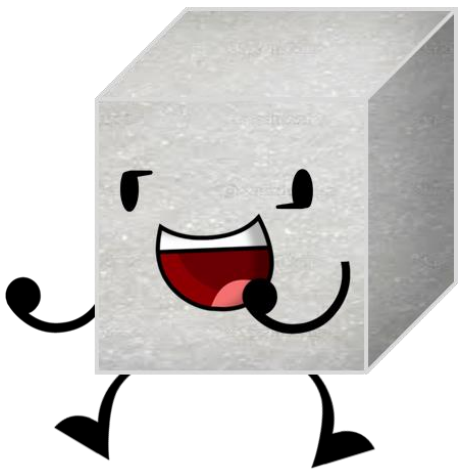

لون الشئ الذي يشبه كل مجسم موضح باللون نفسه

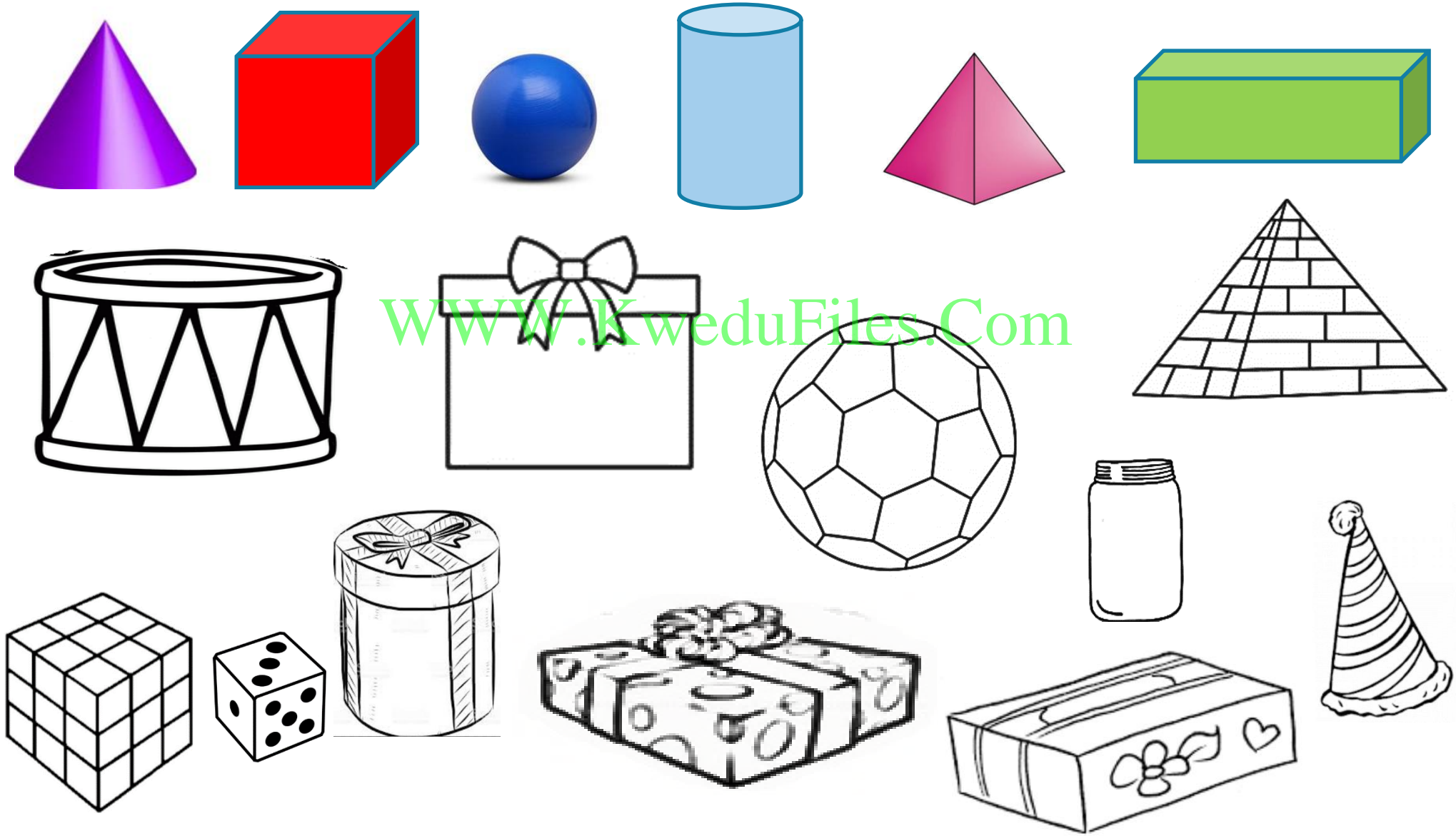

WWW.KweduFiles.Com

صـــــل

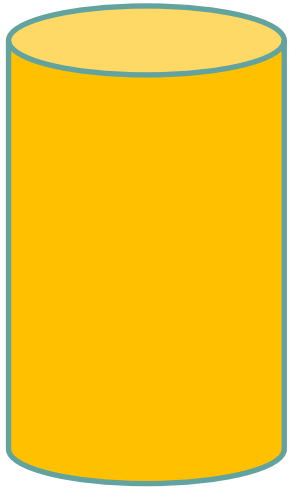

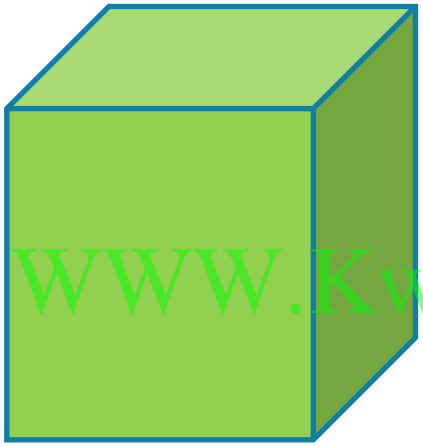

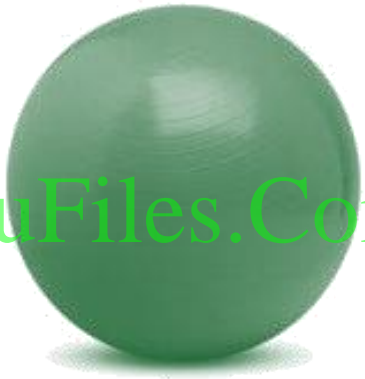

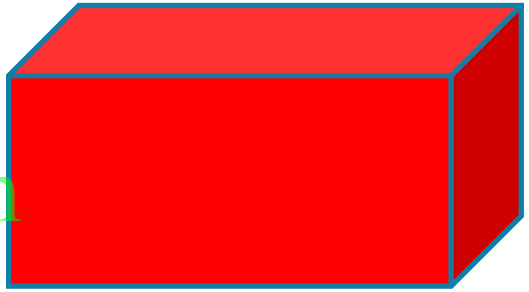

WWW.KweduFiles.Com

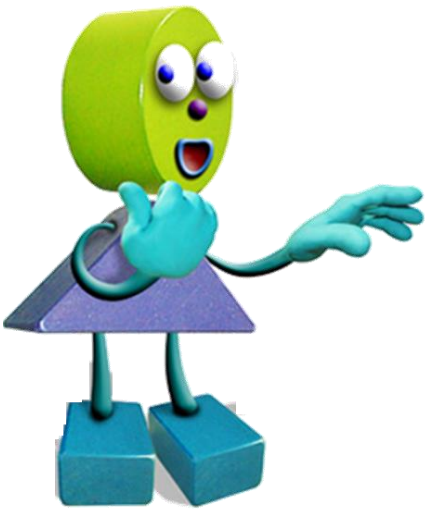

كرة

مكعب

حوط ما يشبه المجسم.

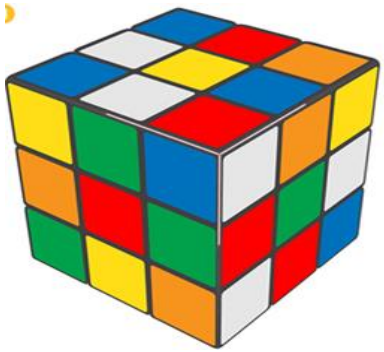

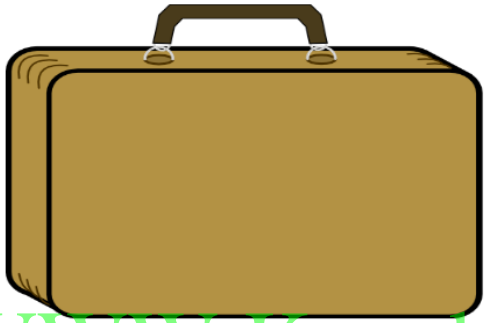

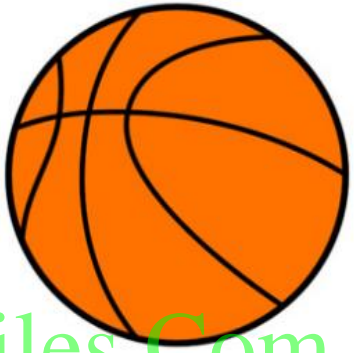

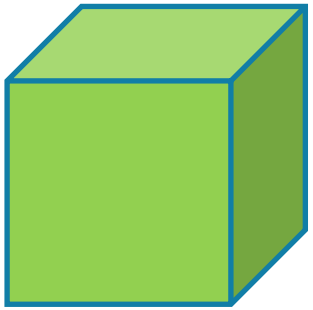

WWW.KweduFiles.Com

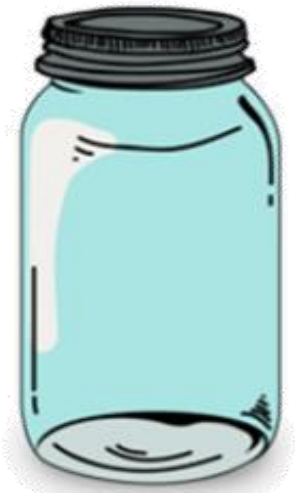

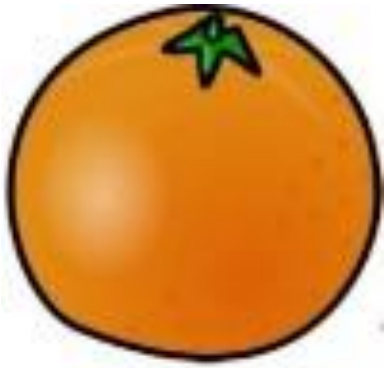

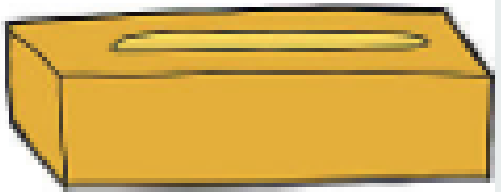

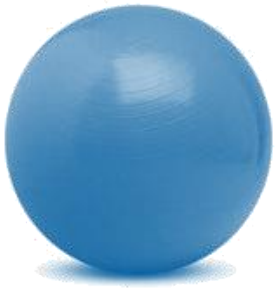

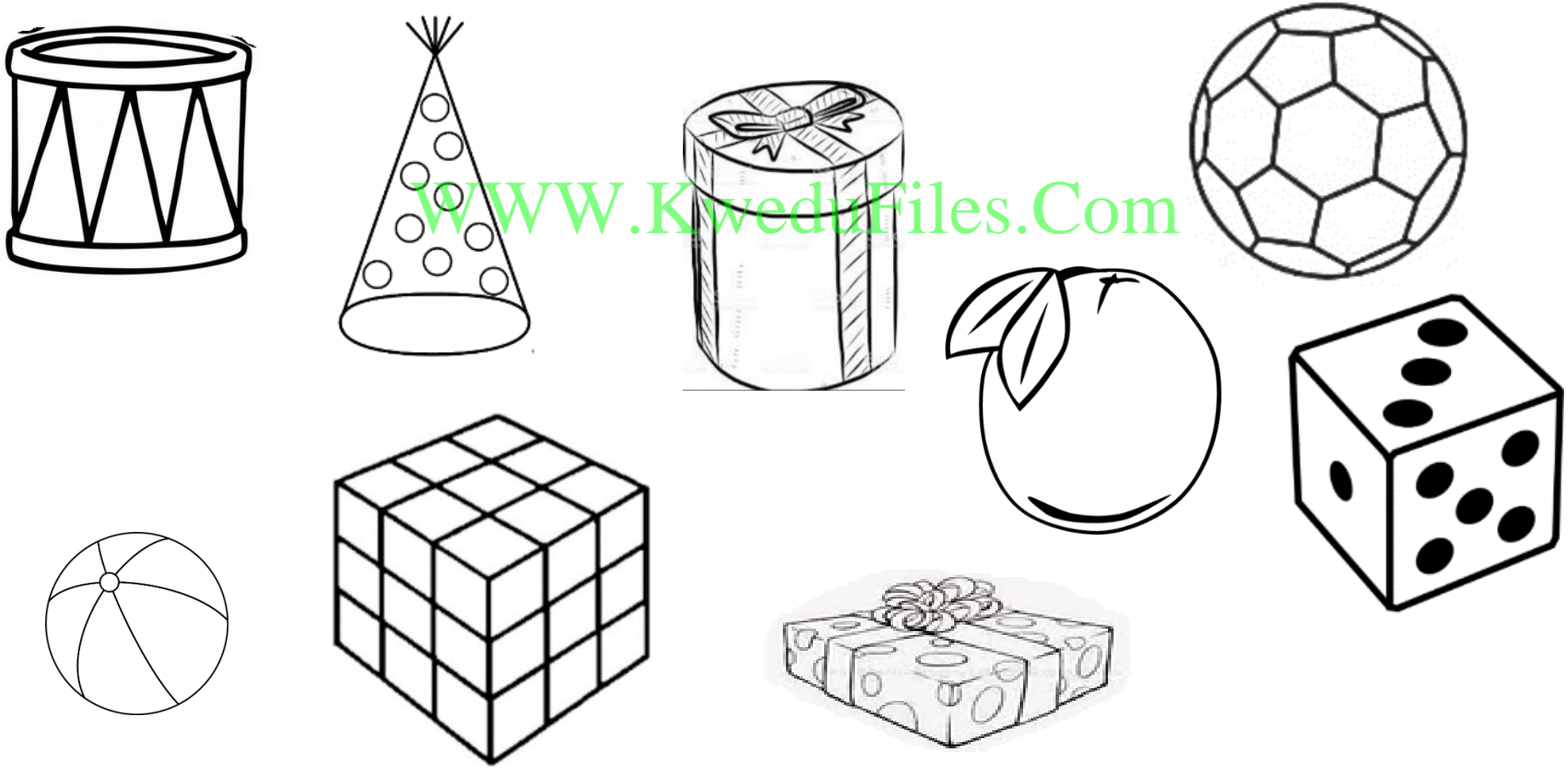

لون الشيء ذا شكل المكعب باللون

ولون الشيء ذا شكل الكرة باللون

WWW.KweduFiles.Com

لون الشيء ذا شكل المكعب باللون

ولون الشيء ذا شكل الكرة باللون

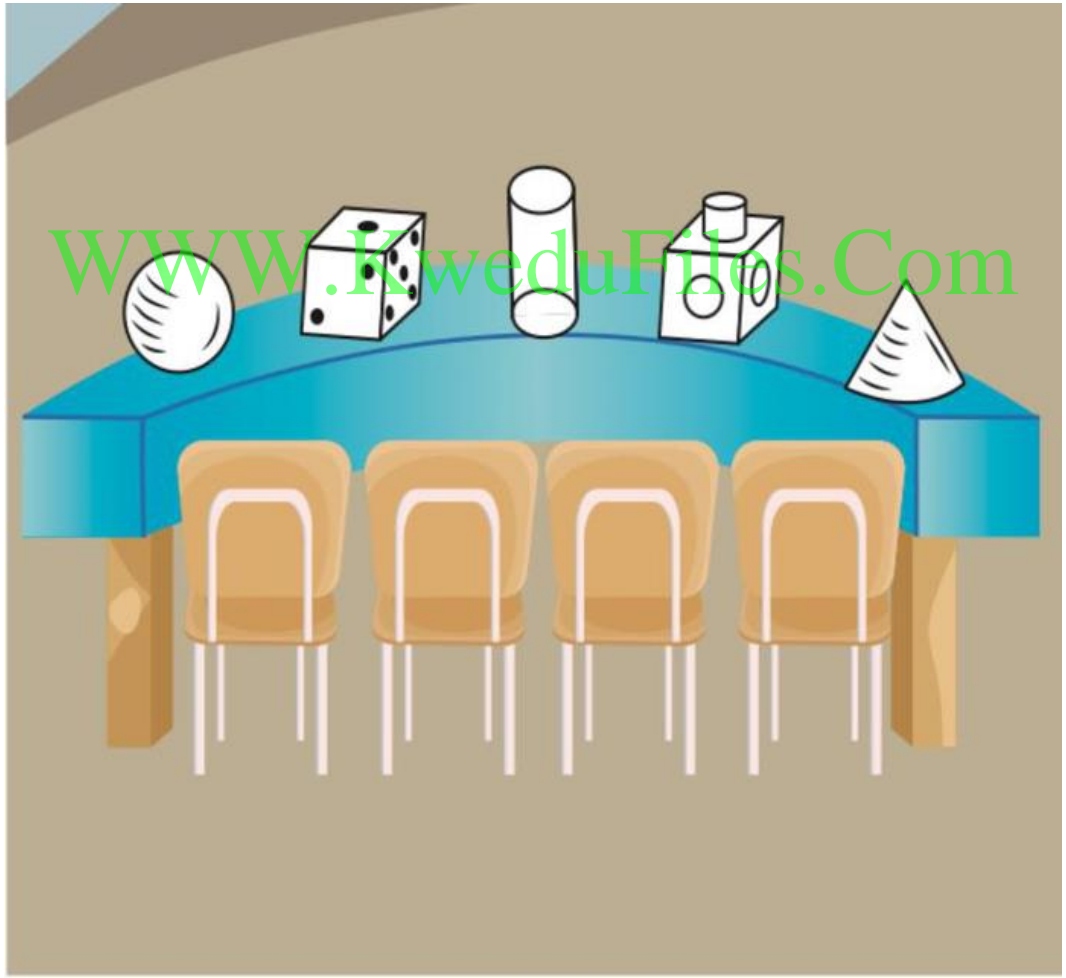

WWW.KweduFiles.Com

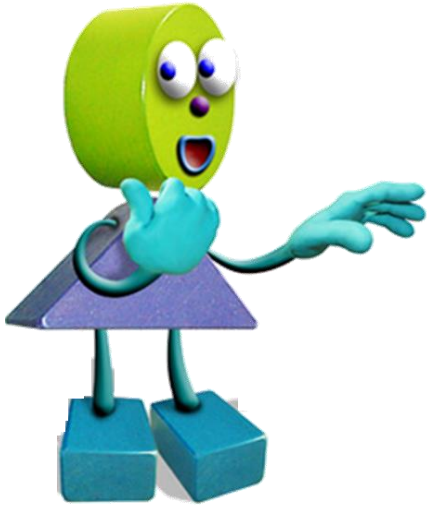

• تصنيف المجسمات

WWW.KweduFiles.Com

بند (١٢-٢)

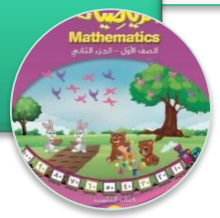

حوط المجسم الذي لاينتمي إلي المجموعة ،ثم اذكرالسبب.

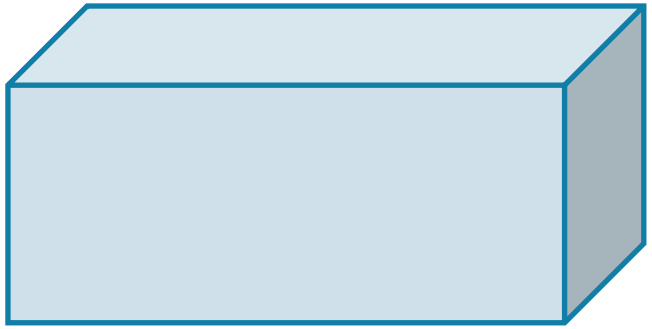

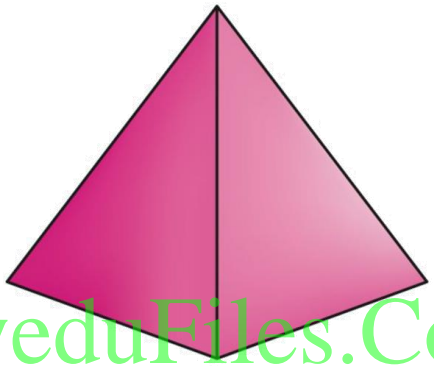

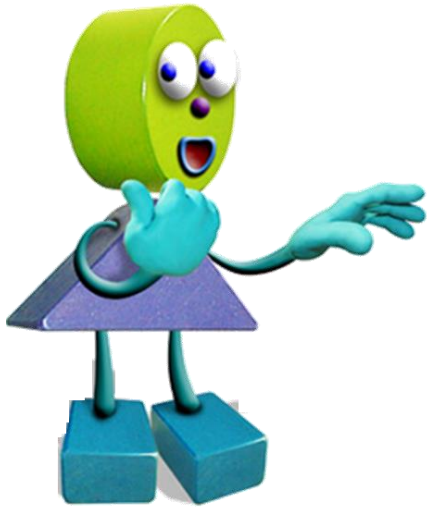

WWW.KweduFiles.Com

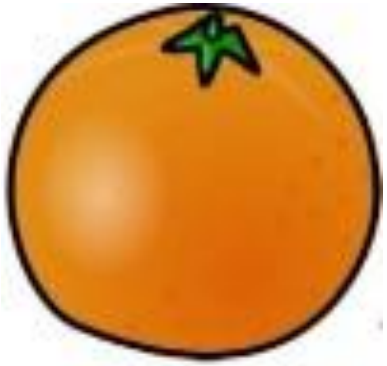

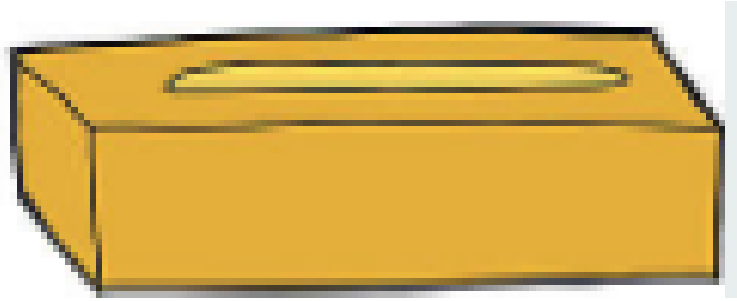

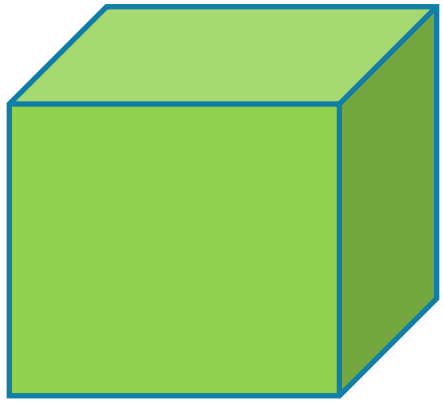

حوط المكعبات الزرقاء.

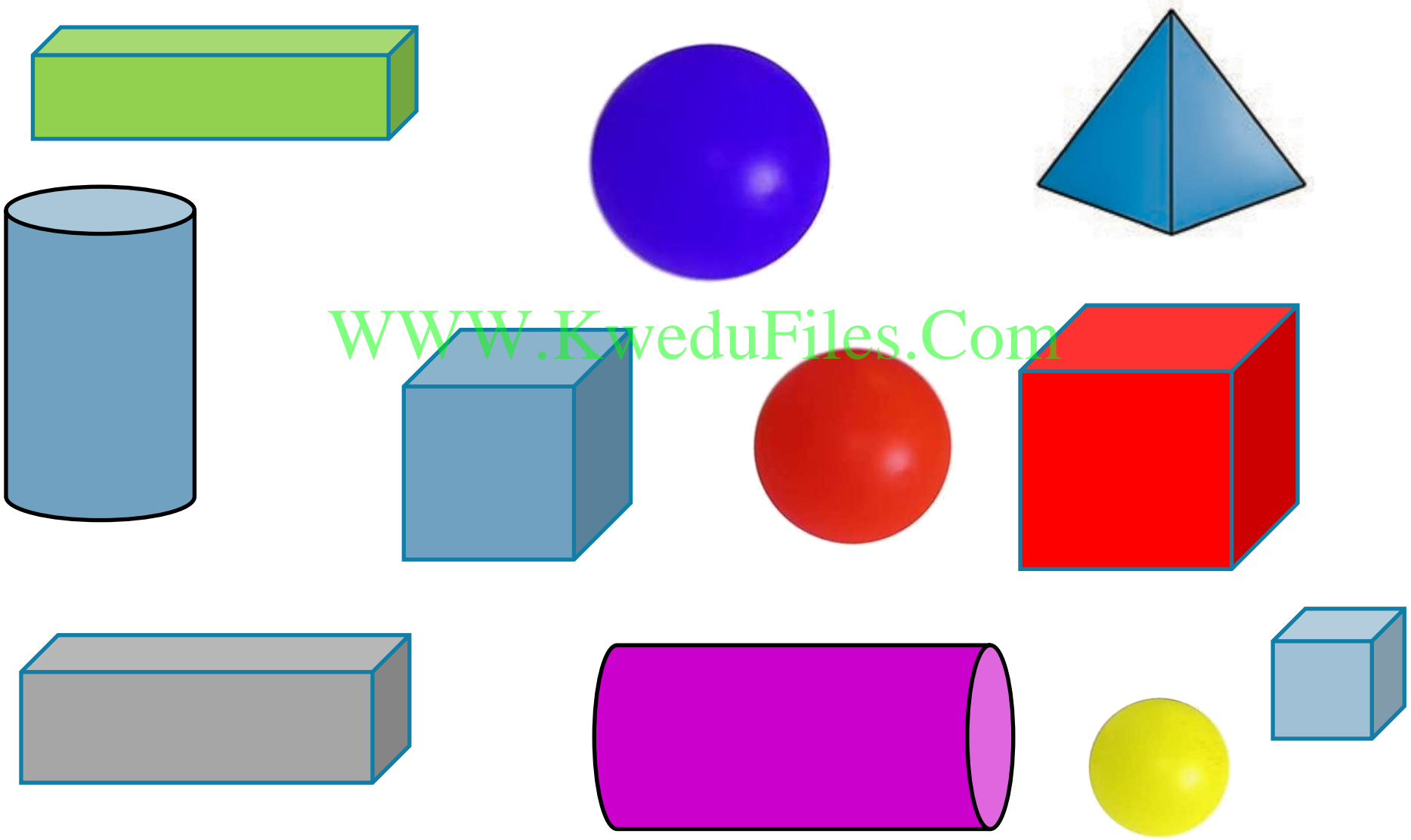

WWW.KweduFiles.Com

حوط الكرة الصفراء خارج الصندوق.

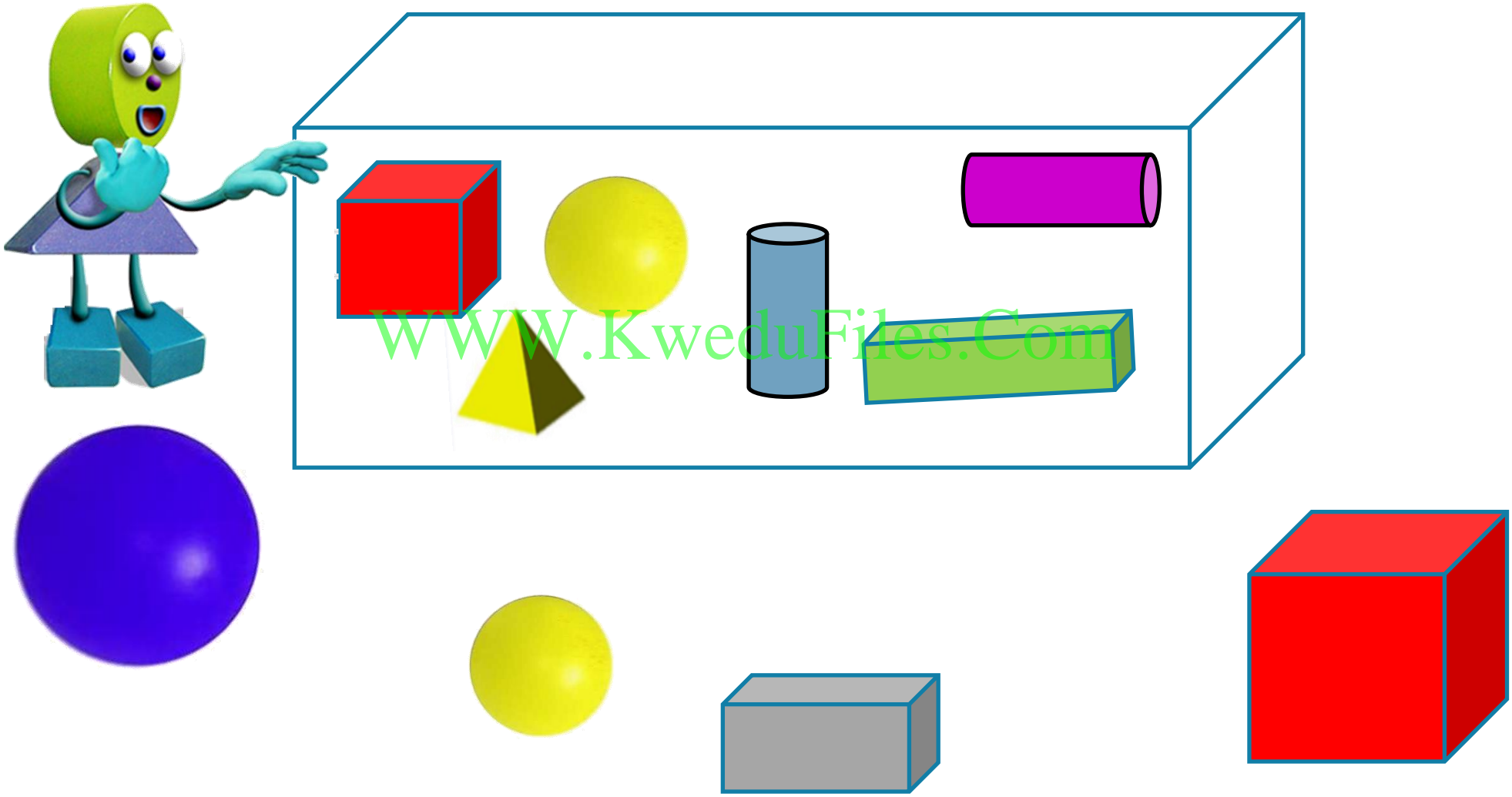

WWW.KweduFiles.Com

لون المجسم الذي يعبر عن الجملة الموضحة فيما يلي :

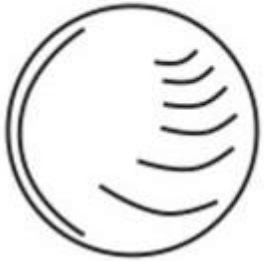

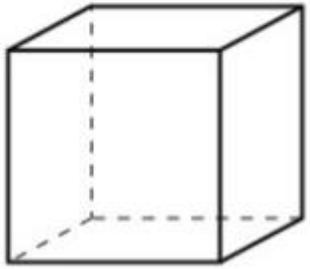

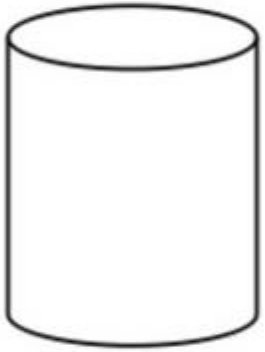

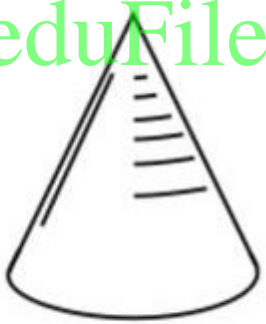

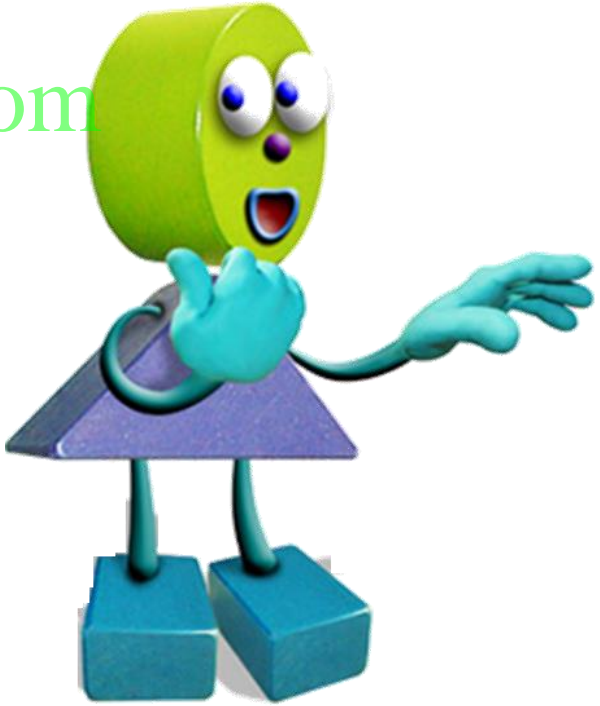

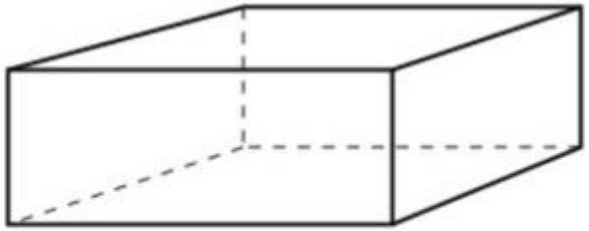

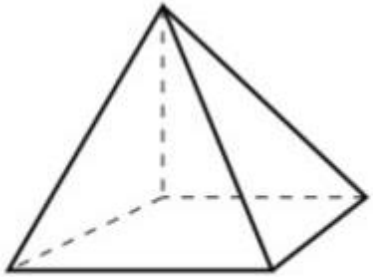

لدي ٦ أوجه فقط

WWW.KweduFiles.Com

لون ا لمجسم الذي يعبر عن ا لجملة الموضحة فيما يلي :

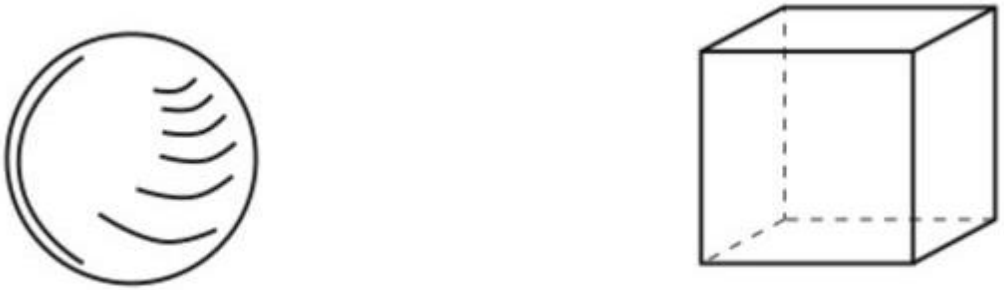

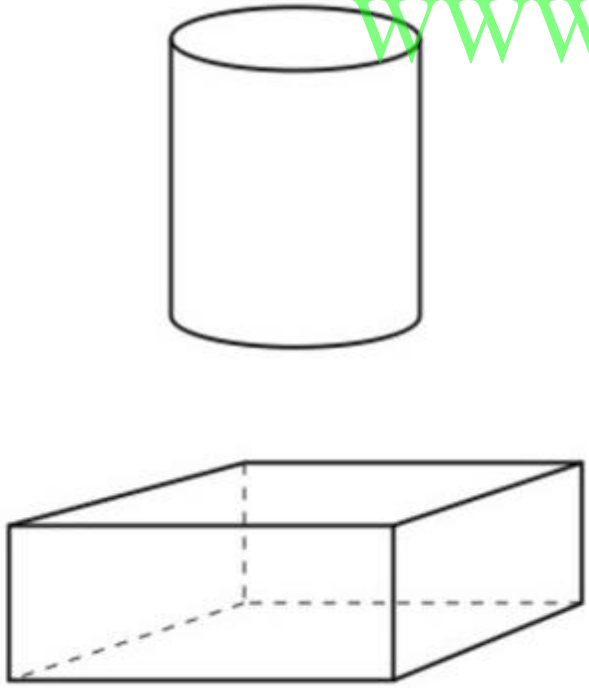

ليس لدي وجه

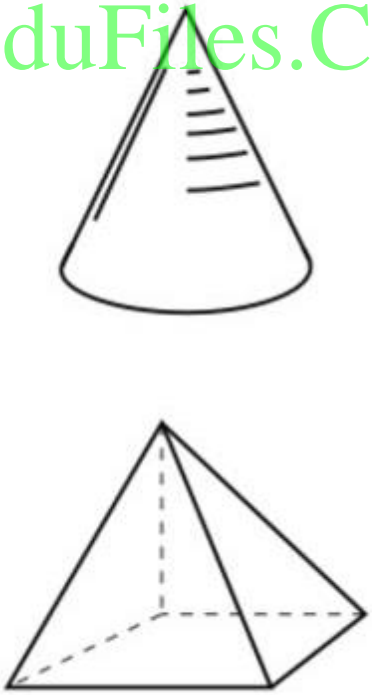

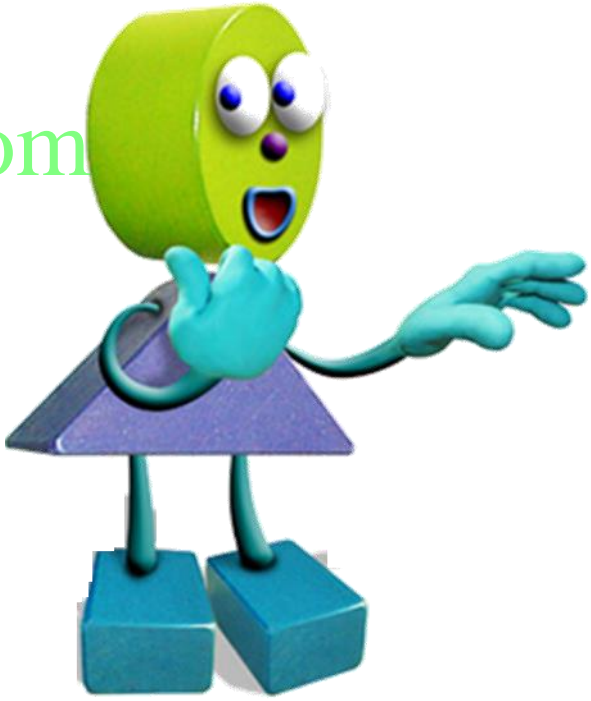

WWW.KweduFiles.Com

• تمييز الأشكال.

WWW.KweduFiles.Com

بند(١٢-٣)

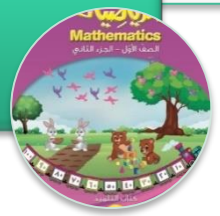

لون الشكل لتحصل على المنطقة الملونة من ا لمجسم

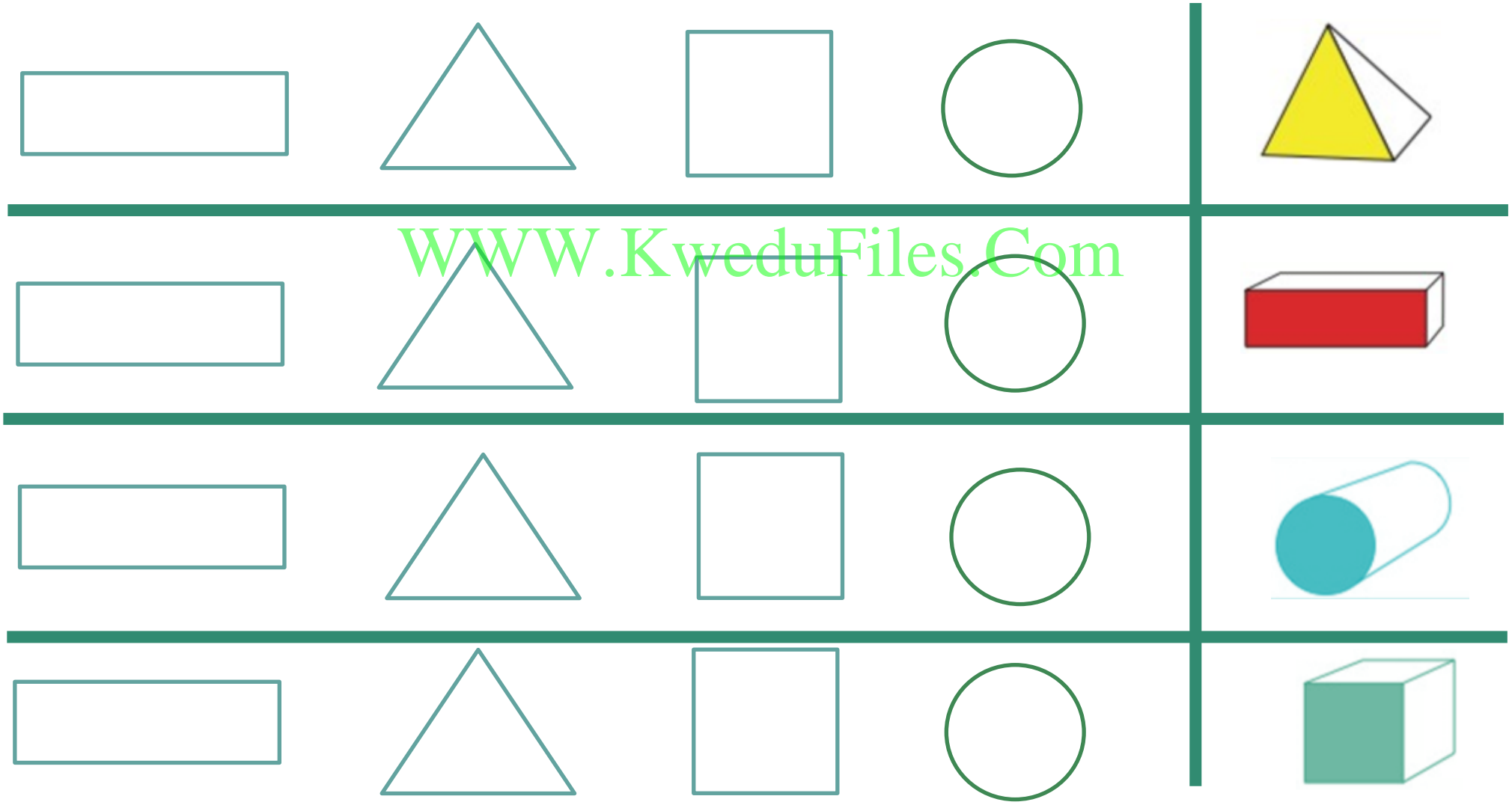

WWW.KweduFiles.Com

ارسم. استخدم الشبكة.

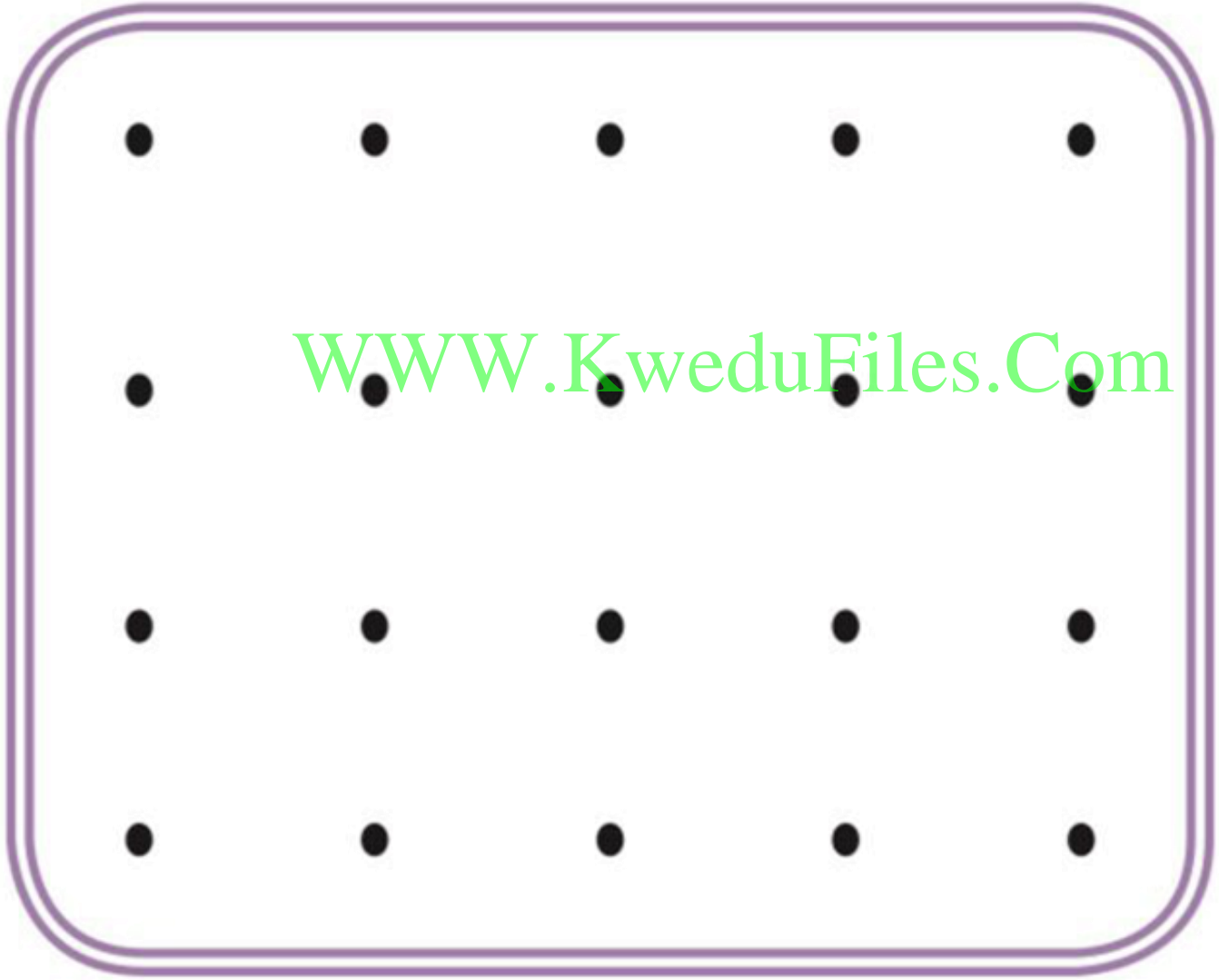

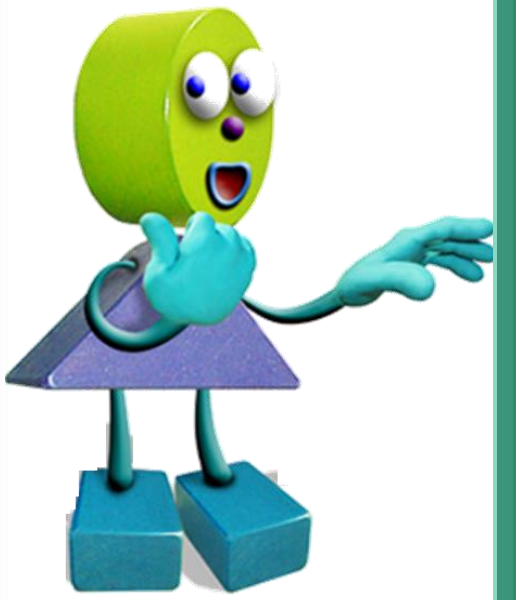

مربع

WWW.KweduFiles.Com

ارسم. استخدم الشبكة.

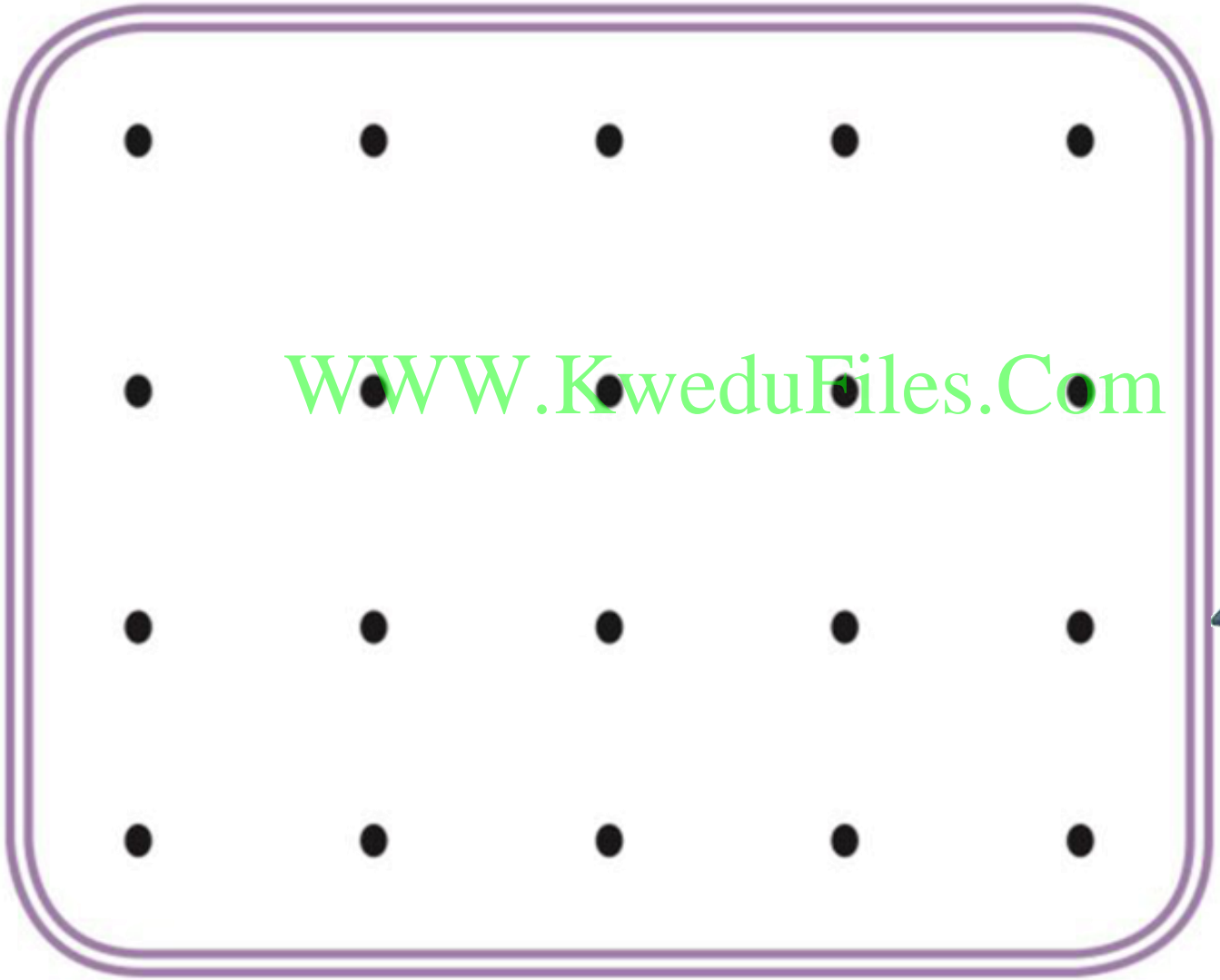

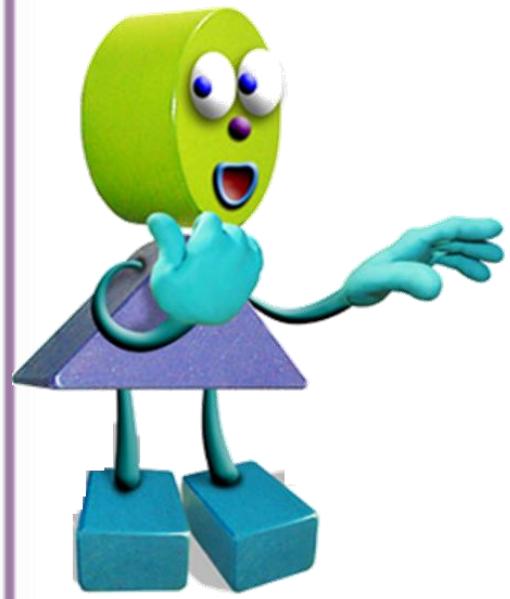

مستطيل

WWW.KweduFiles.Com

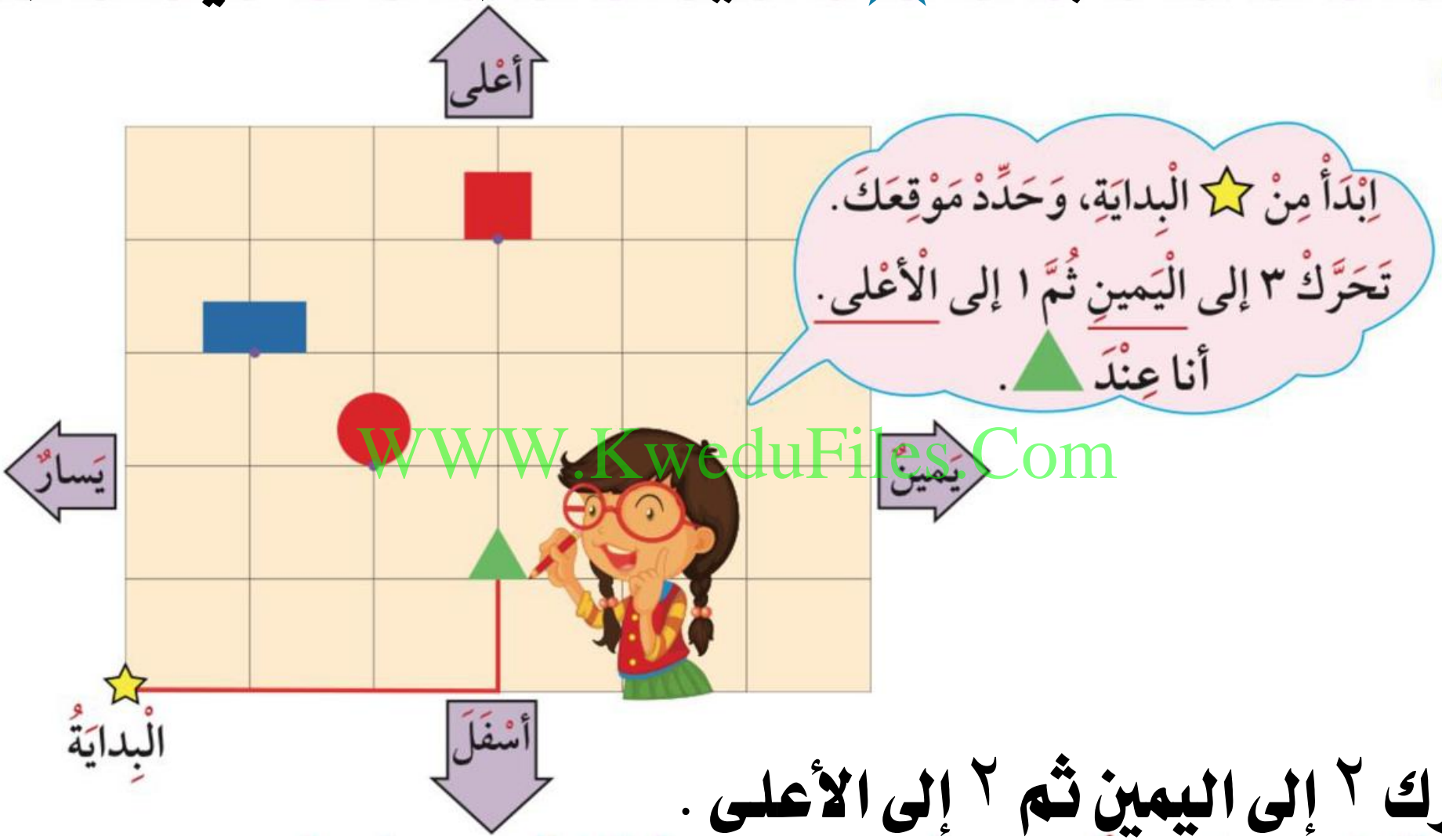

استخدم الشبكة ، ابدأ من ☆ البداية ، و ارسم الشكل الذي وصلت إليه

WWW.KweduFiles.Com

تحرك ٢ إلى اليمين ثم ٢ إلى الأعلى .

أنت عند _____ .

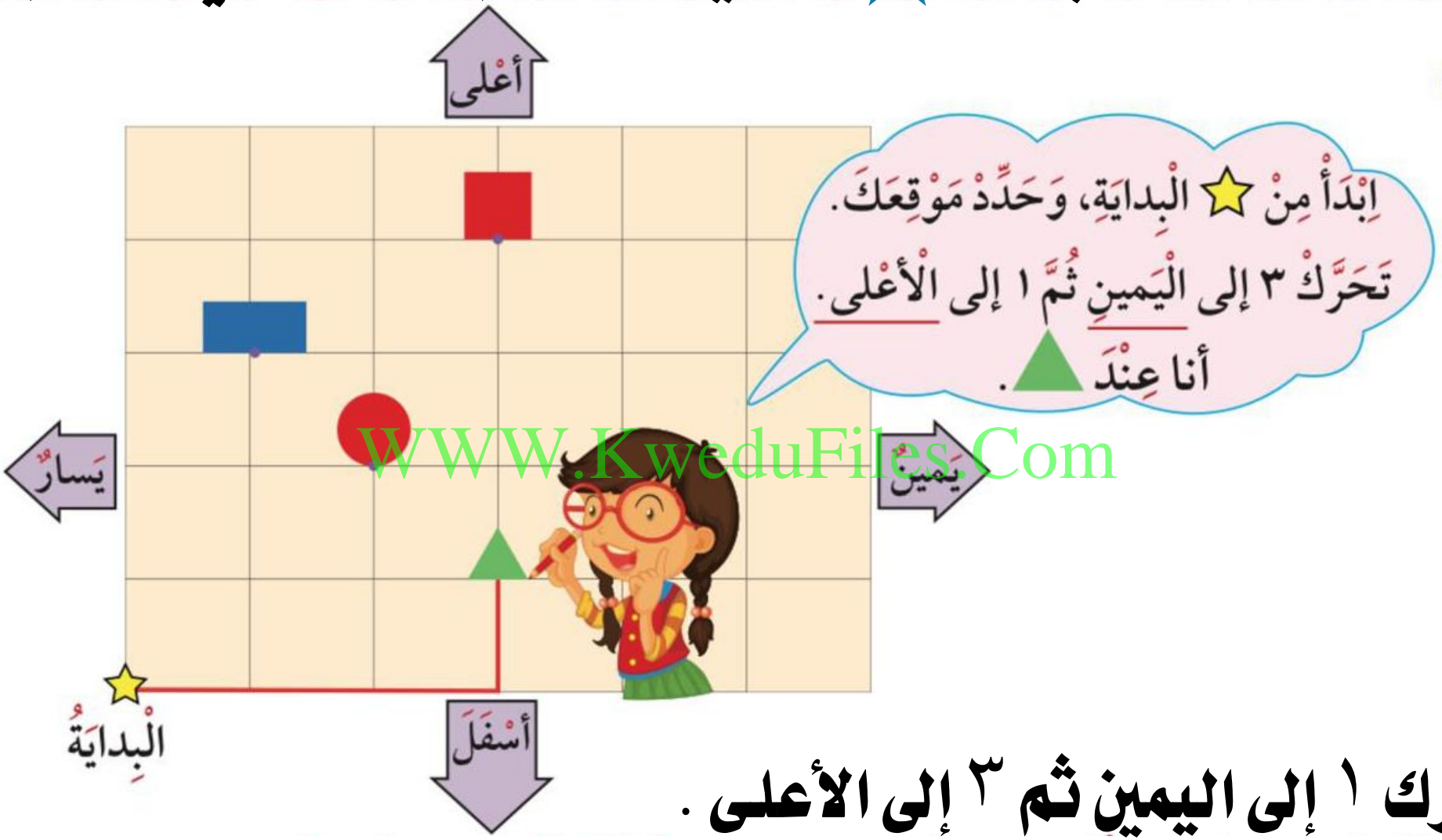

استخدم الشبكة ، ابدأ من ☆ البداية ، و ارسم الشكل الذي وصلت إليه

WWW.KweduFiles.Com

تحرك ١ إلى اليمين ثم ٣ إلى الأعلى .

أنت عند _____ .

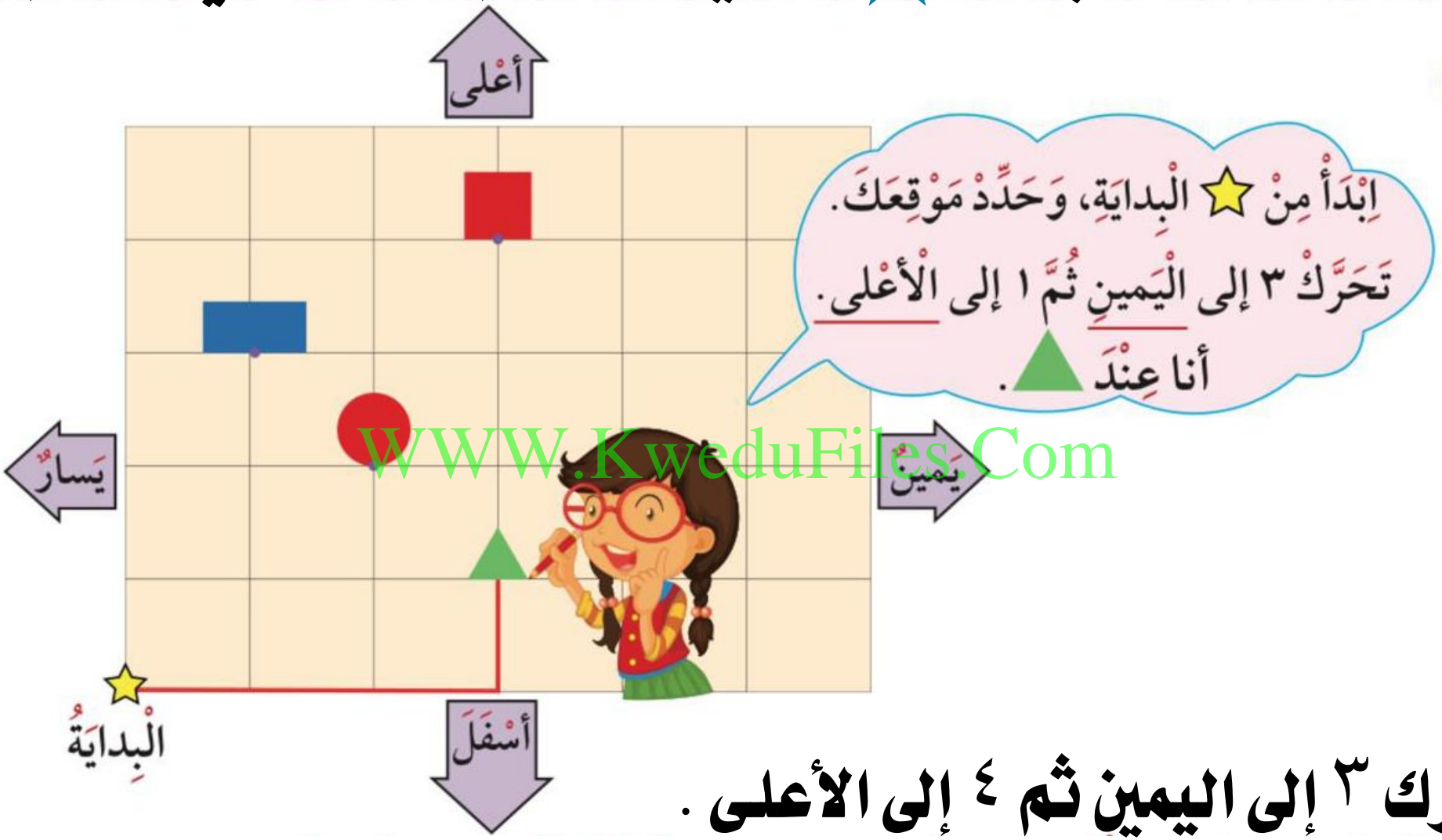

استخدم الشبكة ، ابدأ من ☆ البداية ، و ارسم الشكل الذي وصلت إليه

WWW.KweduFiles.Com

تحرك ٣ إلى اليمين ثم ٤ إلى الأعلى .

أنت عند _____ .

• خواص الأشكال.

WWW.KweduFiles.Com

بند(١٢-٤)

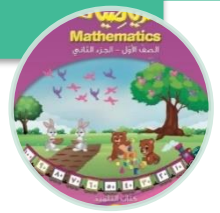

استخدم لوضع دائرة حول الرأس،

و لتحديد الضلع. أكمل.

عدد الرؤوس _____

عدد الأضلاع _____

WWW.KweduFiles.Com

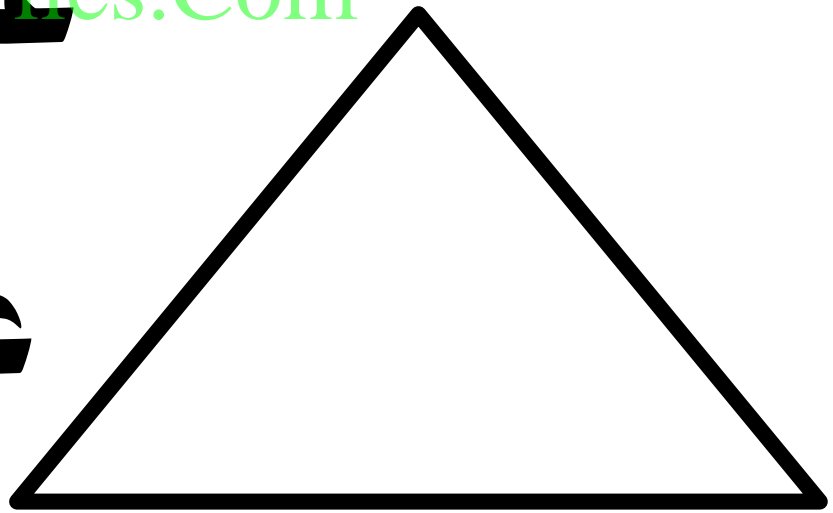

استخدم لوضع دائرة حول الرأس،

و لتحديد الضلع. أكمل.

عدد الرؤوس _____

عدد الأضلاع _____

WWW.KweduFiles.Com

استخدم لوضع دائرة حول الرأس،

و لتحديد الضلع. أكمل.

عدد الرؤوس _____

عدد الأضلاع _____

WWW.KweduFiles.Com

استخدم لوضع دائرة حول الرأس،

و لتحديد الضلع. أكمل.

عدد الرؤوس _____

عدد الأضلاع _____

WWW.KweduFiles.Com

لون وتعلم.

استخدم 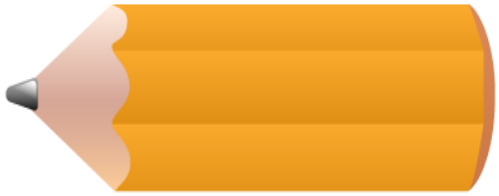 لتلوين الدوائر.

استخدم 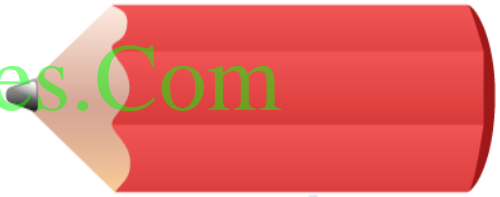 لتلوين المثلثات .

استخدم 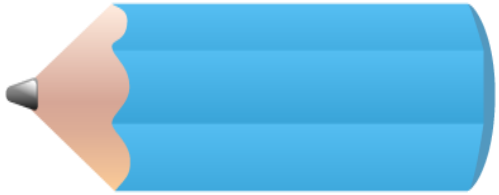 لتلوين المستطيلات .

استخدم 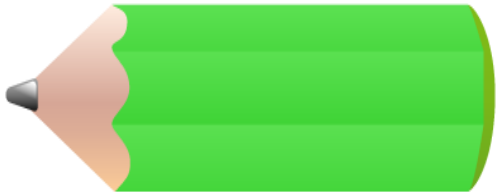 لتلوين المربعات .

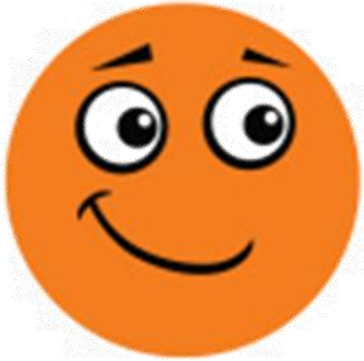

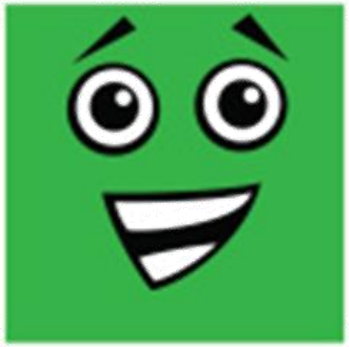

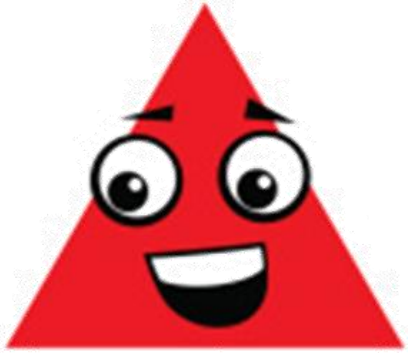

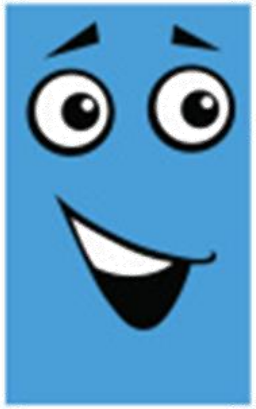

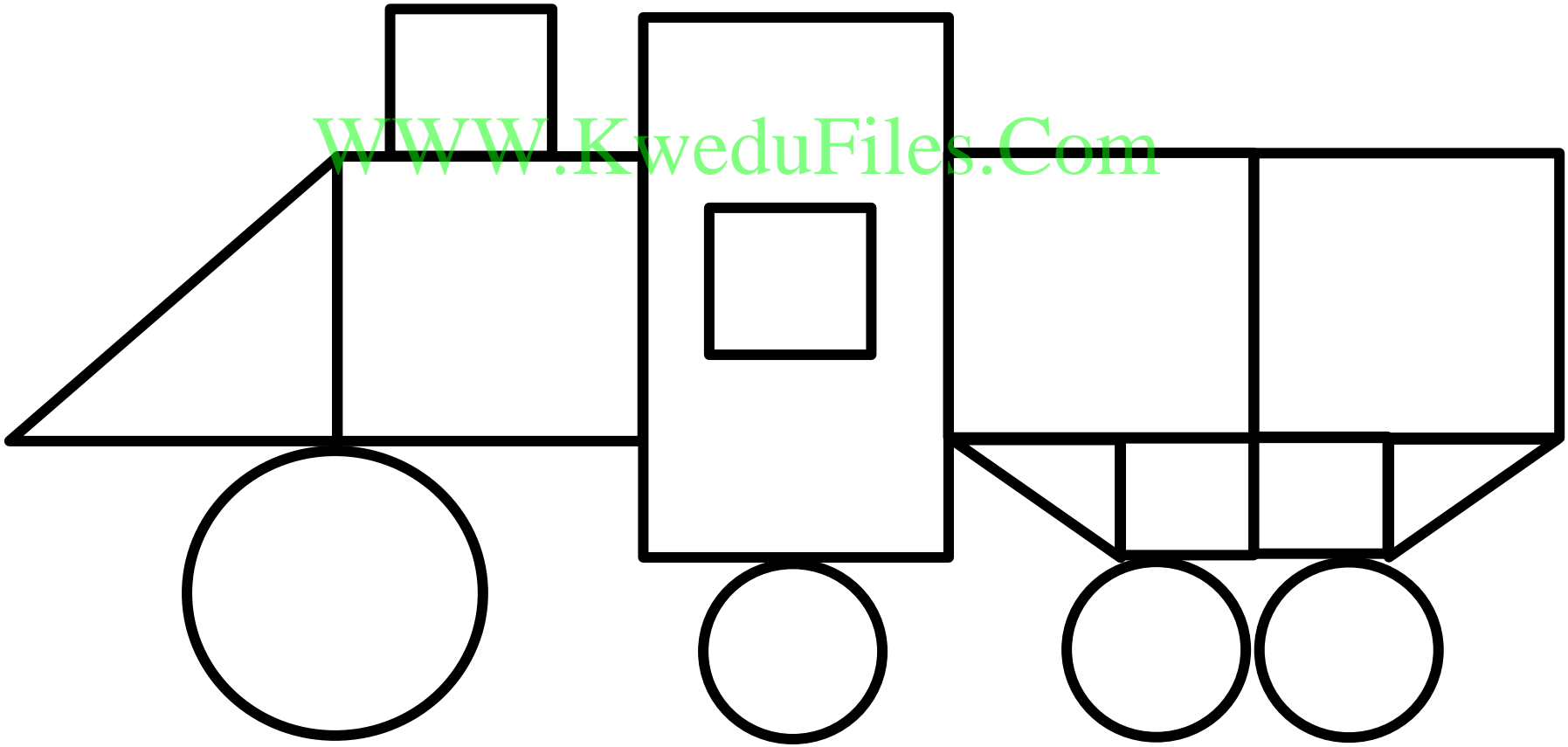

WWW.KweduFiles.Com

WWW.KweduFiles.Com

• مراجعة الوحدة الثانية عشرة.

WWW.KweduFiles.Com

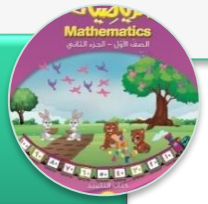

بند(١٢-٥)

حوط ما يشبه المجسم.

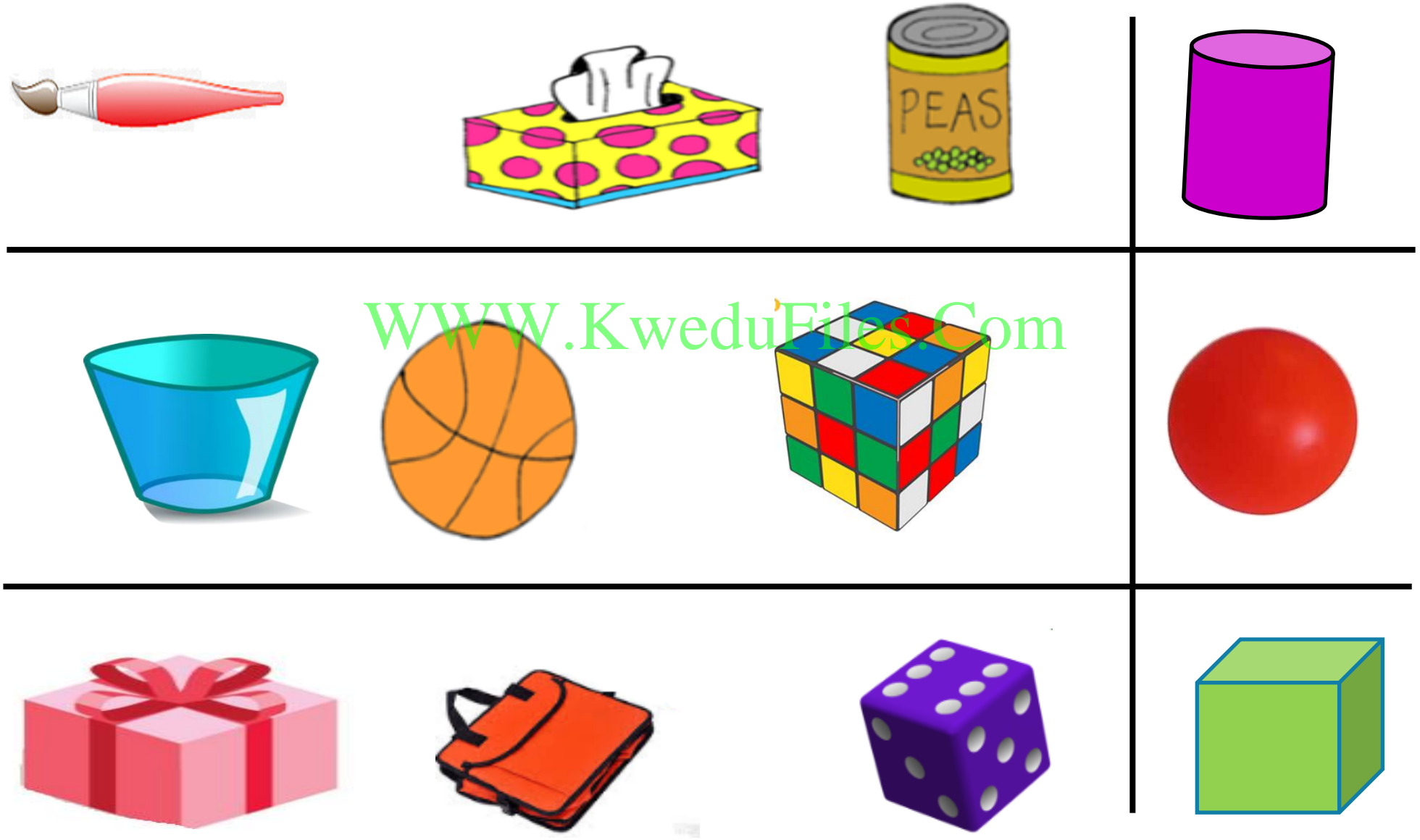

WWW.KweduFiles.Com

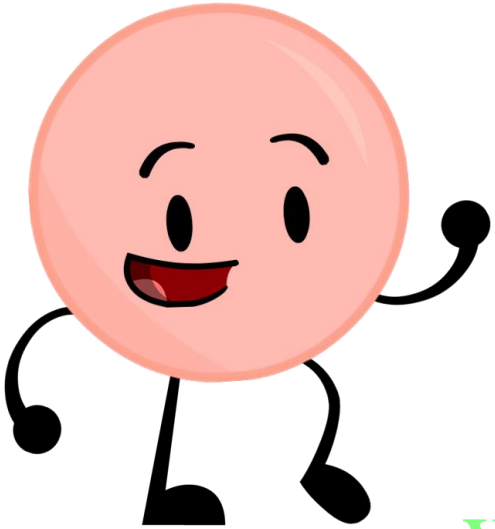

ضع √ للإجابة الصحيحة

عدد أوجه الكرة :

WWW.KweduFiles.Com

٦ ١ ٠

ضع √ للإجابة الصحيحة

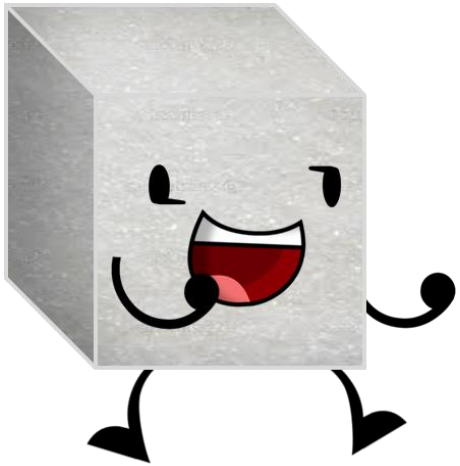

عدد أوجه المكعب :

WWW.KweduFiles.Com

٤ ٦ ٢

ضع √ للإجابة الصحيحة

عدد رؤوسي ٠ ، وعدد أضلاعي ٠

فمن أنا :

WWW.KweduFiles.Com

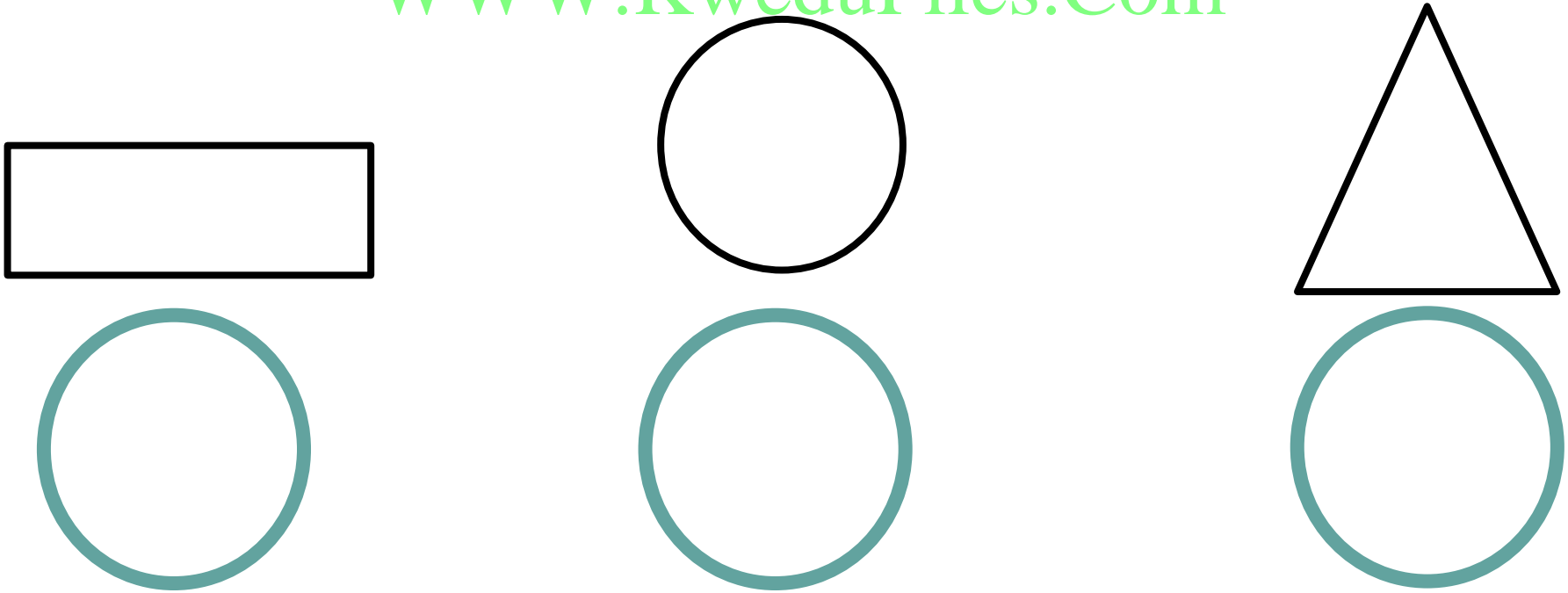

ضع √ للإجابة الصحيحة

عدد رؤوسي ٤ ، وعدد أضلاعي ٤

فمن أنا :

WWW.KweduFiles.Com

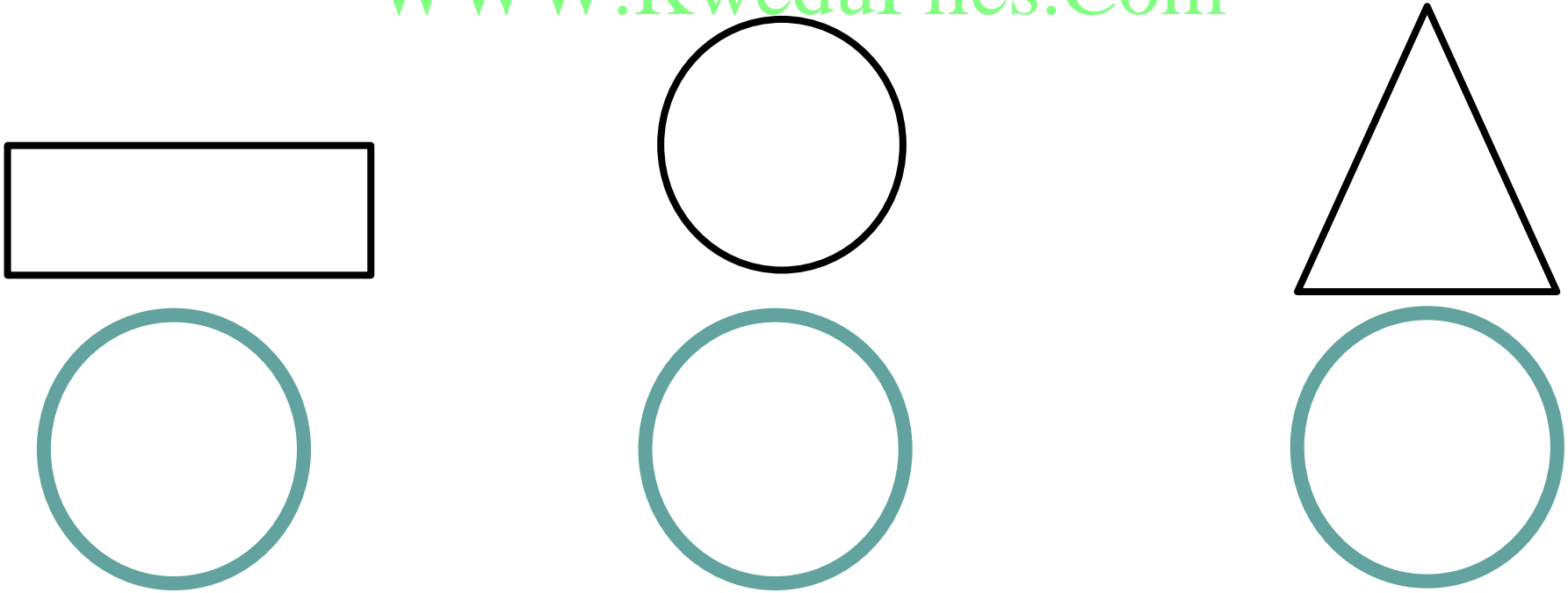

ارسم الشكل الذي وصلت إليه.

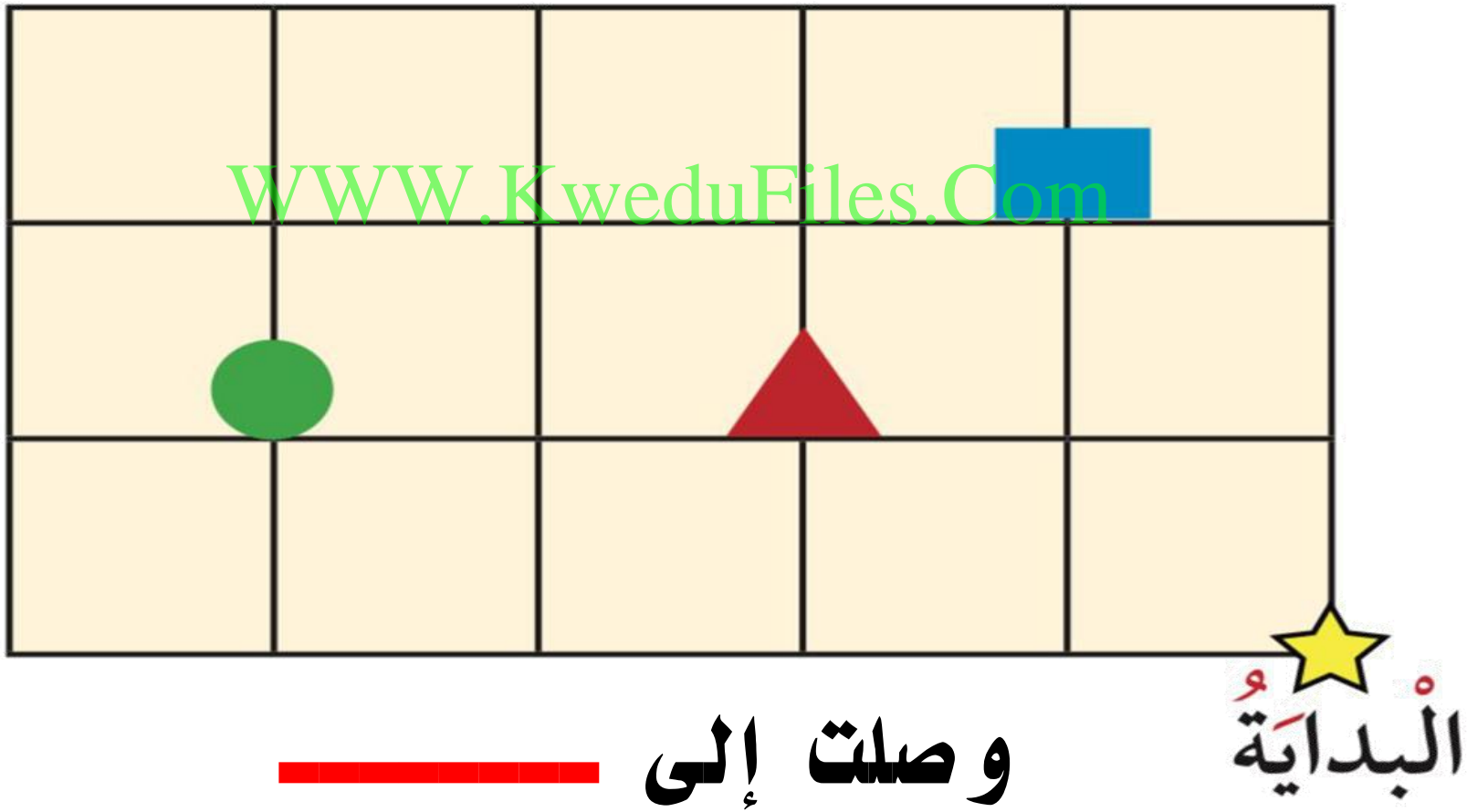

أ) اذهب ٢ يساراً ، ١ إلى الأعلى.

WWW.KweduFiles.Com

وصلت إلى _____

ارسم الشكل الذي وصلت إليه.

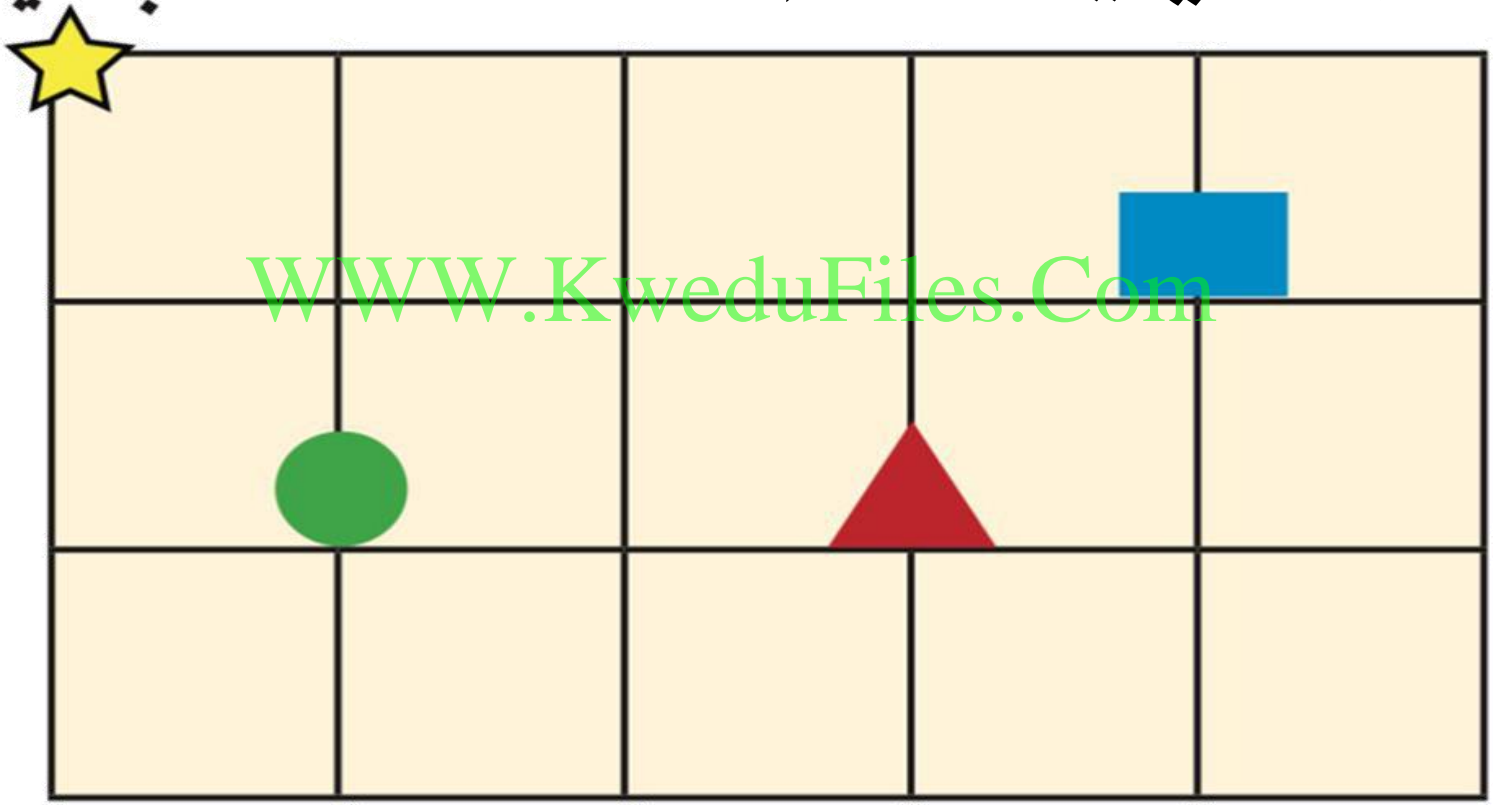

ب) اذهب ٤ يميناً ، ١ إلى الأسفل . الْبدايةُ

WWW.KweduFiles.Com

وصلت إلى _____

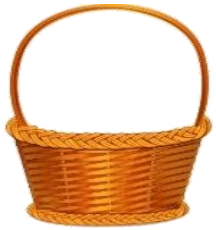

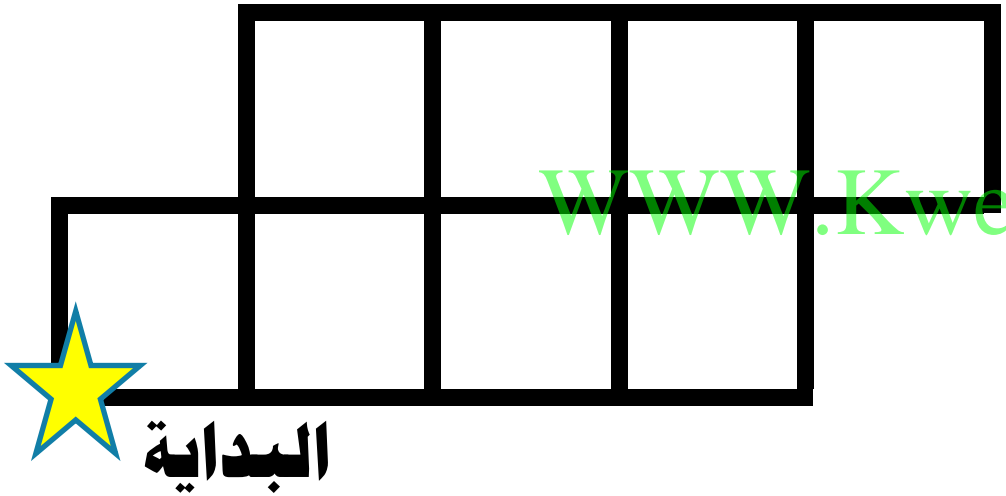

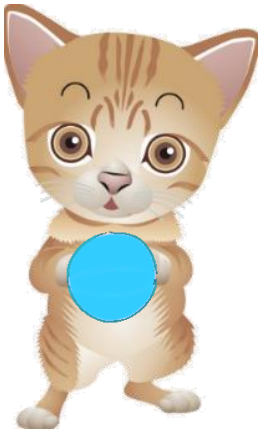

أ)ساعد القط ليضع الكرة داخل السلة، بكتابة الكلمات (يمينا ، يسارا ،الأعلى ،أسفل) في المكان المناسب.

WWW.KweduFiles.Com

اذهب ٤ _____ ثم

اذهب ٢ إلى _____ ثم

اذهب ١ _____ وصلت إلي السلة.

ب)هل هناك طريقة أخري يصل بها القط إلى السلة ؟

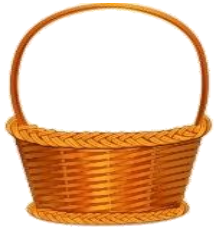

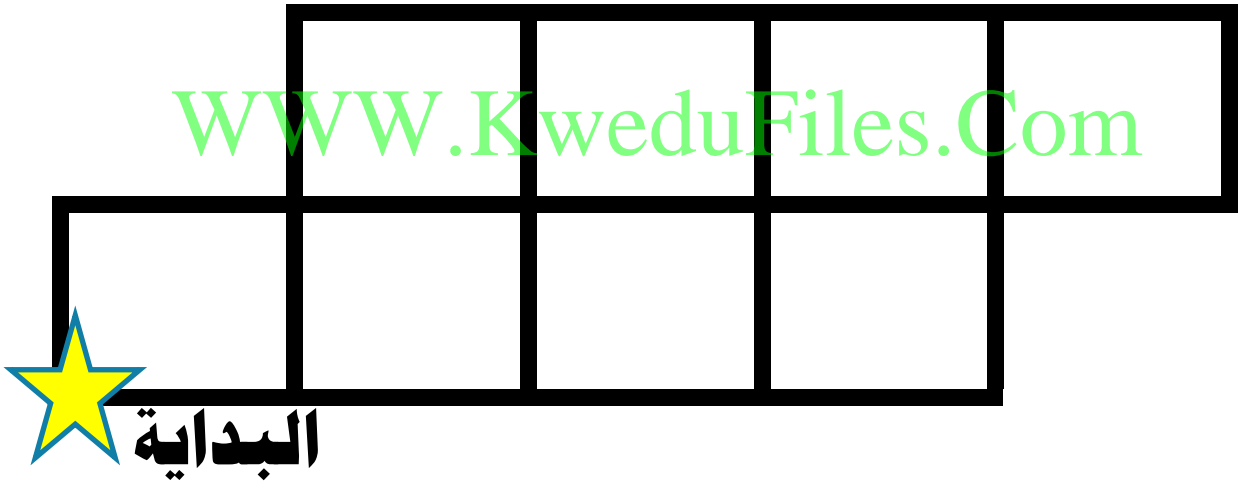

WWW.KweduFiles.Com

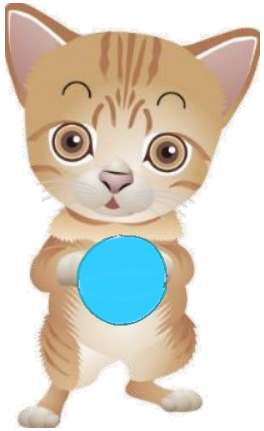