وزارة التربية
الإدارة العامة لمنطقة الأحمدي التعليمية
مدرسة هدية الابتدائية بنين

هدية
نحو الإبداع و التميز

• الوحدة (٤)

للصف الأول

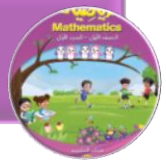

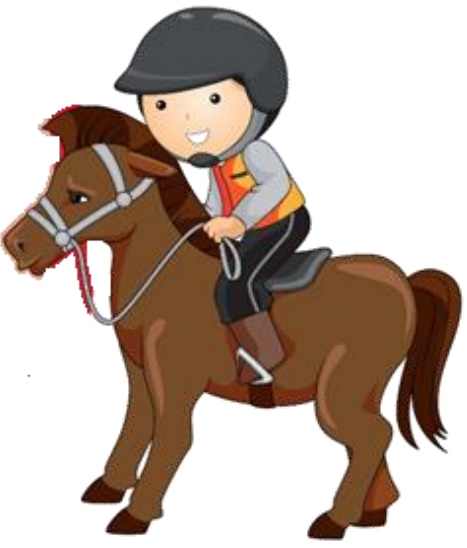

إعداد المعلمة
• أ. صفاء ناجي

إشراف رئيسة القسم
• أ. شيمه المطيري

• الجمع بالعدد ١

بند (٤-١)

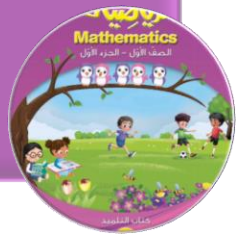

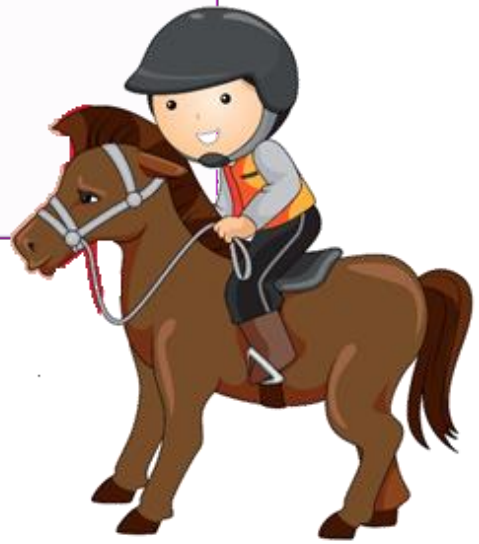

أكمل

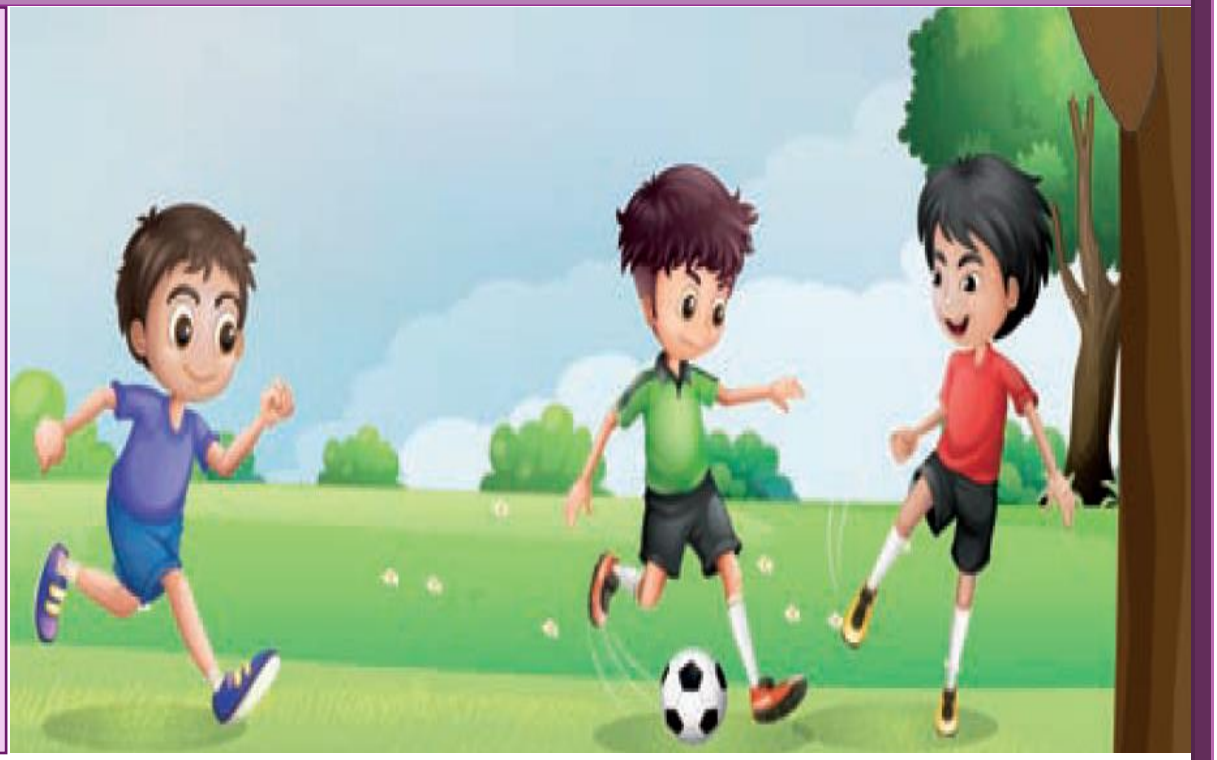

و يكونان

أكمل

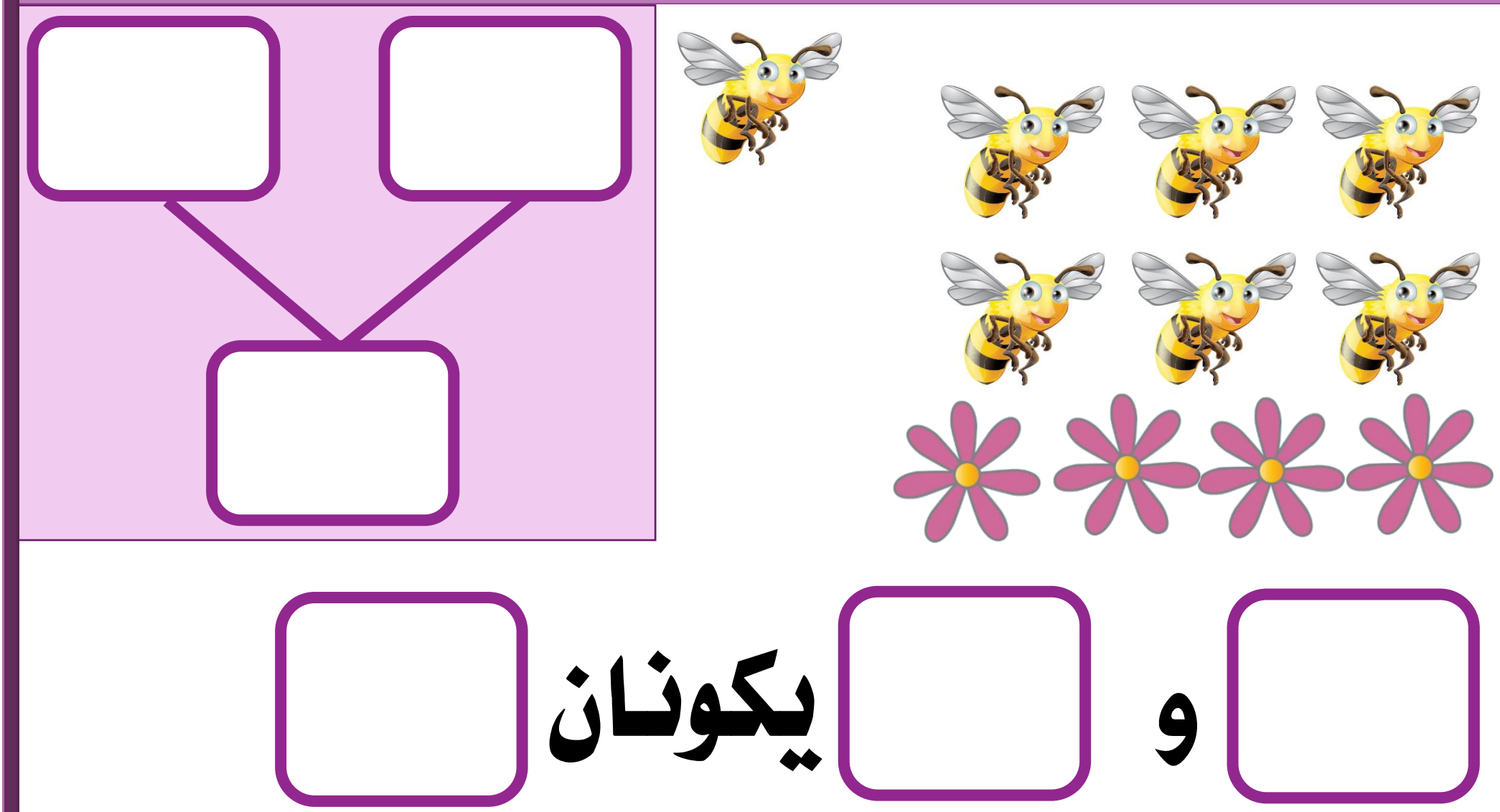

ارسم ▢ لتمثيل العدد ثم اكتب عدد الكل

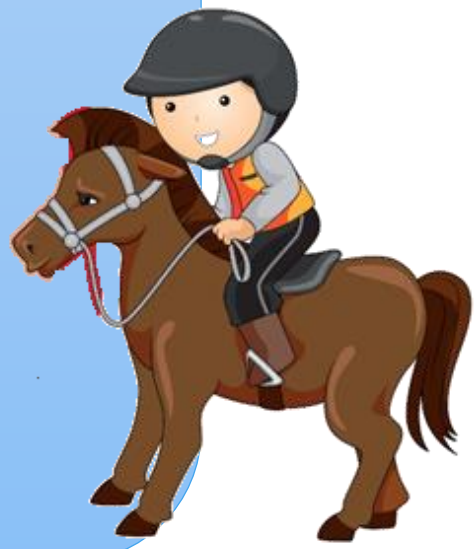

٢ و ١ يكونان ــــ

ارسم لتمثيل العدد ثم اكتب عدد الكل

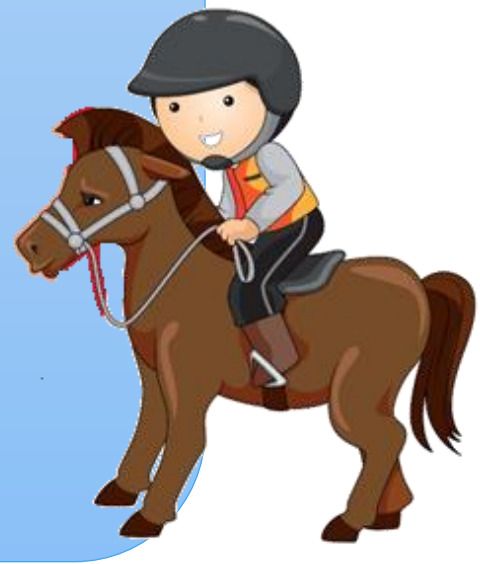

٥ و ١ يكونان ــــ

أوجد الناتج

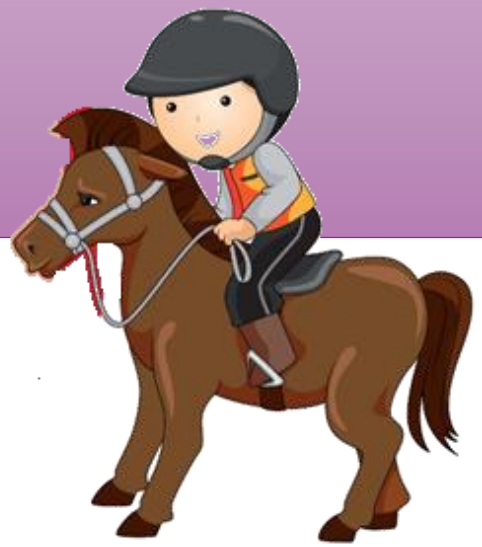

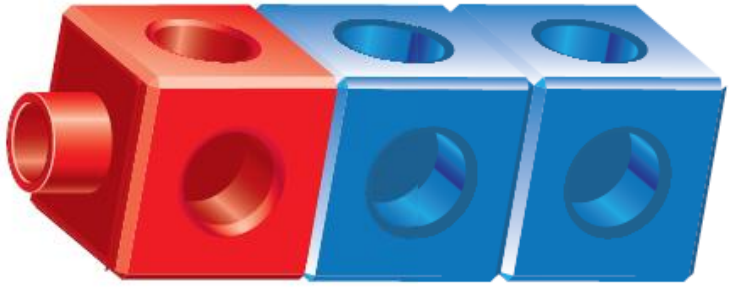

___ + ___ = ___

أوجد الناتج

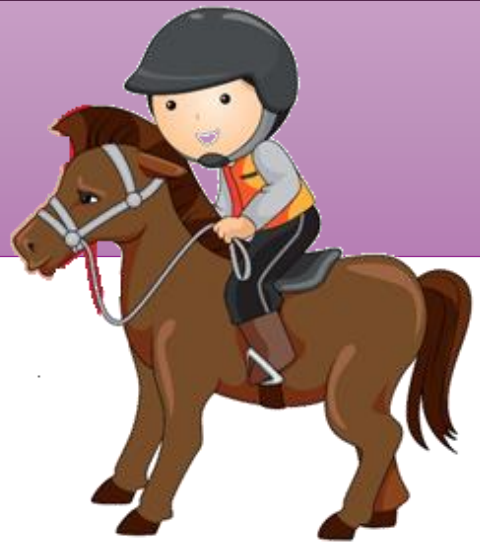

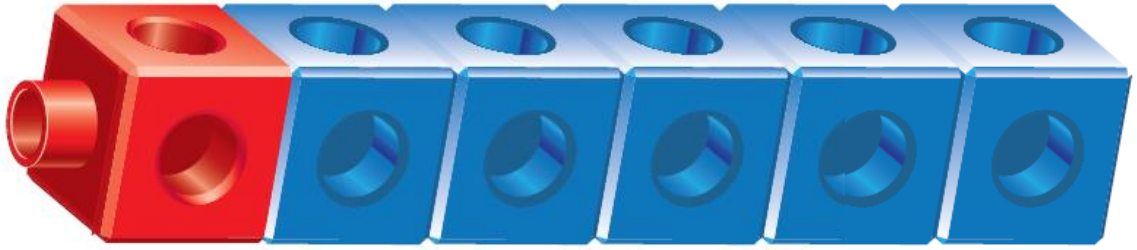

___ + ___ = ___

استخدم خط الأعداد . اجمع

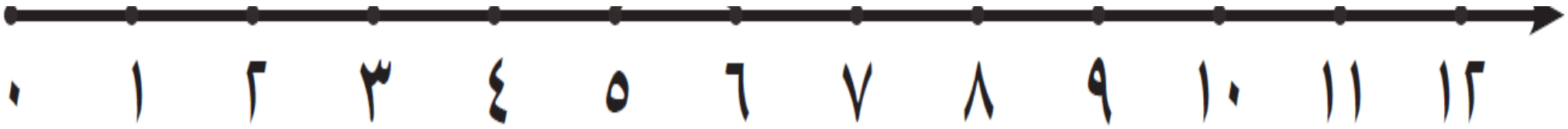

٩ + ١ = ____

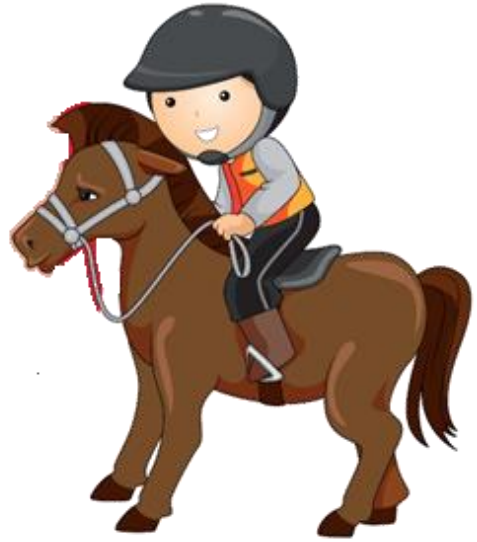

استخدم خط الأعداد . اجمع

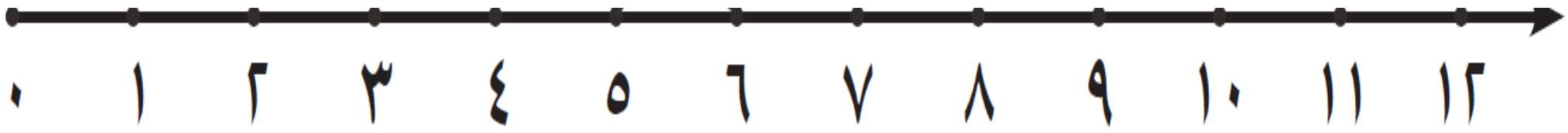

١١ + ١ = ــــــــ

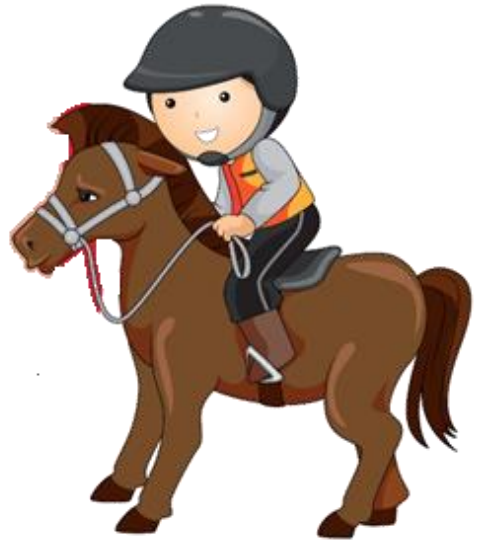

• طرح العدد ١

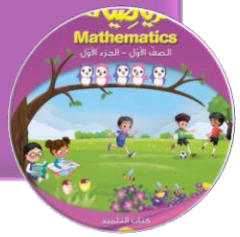

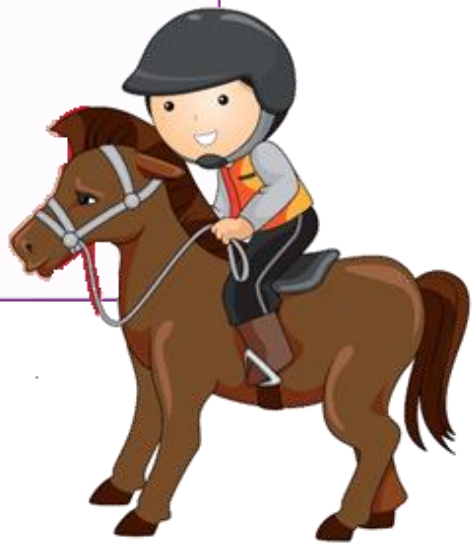

بند (٤-٢)

أكمل

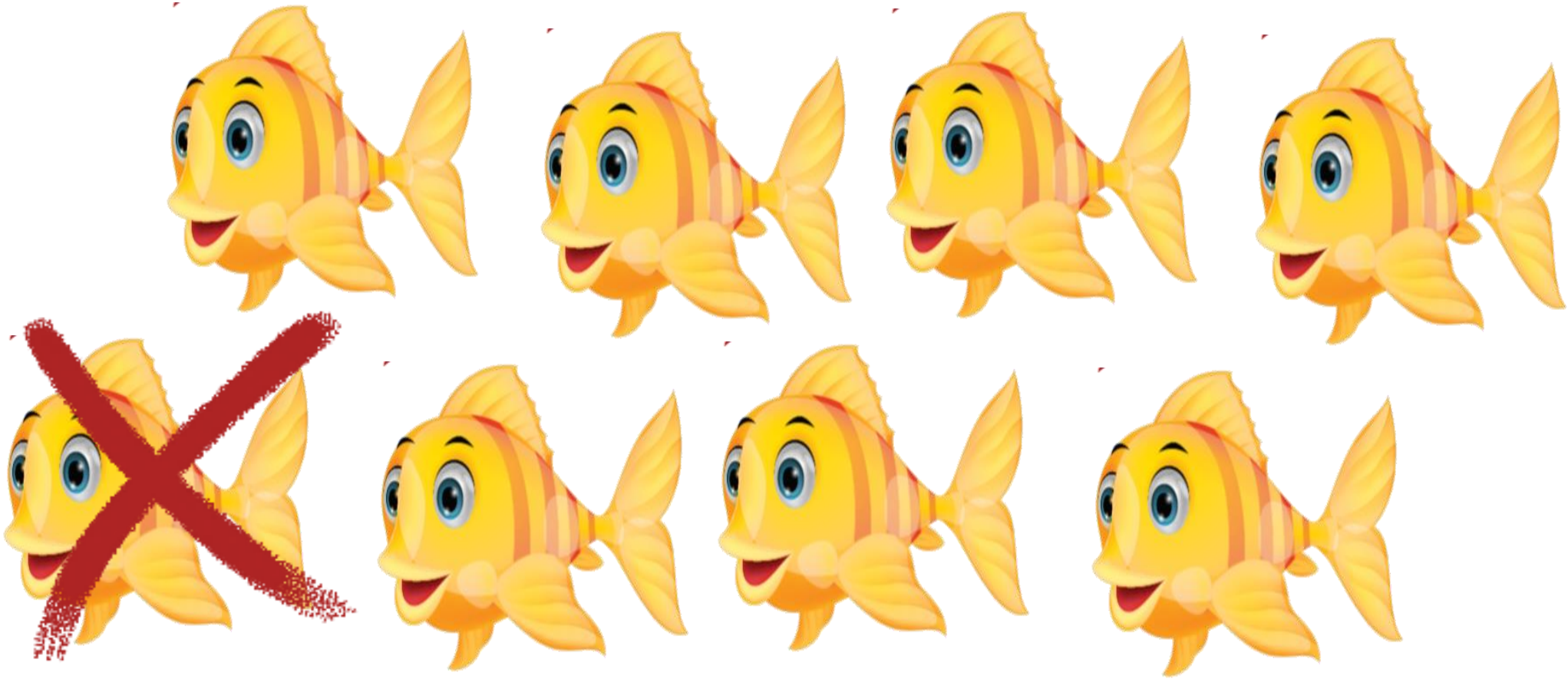

عبارة الطرح ___ - ___ = ___

أكمل

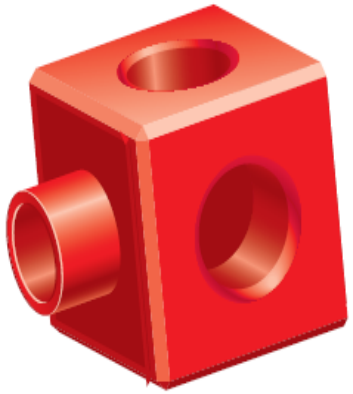

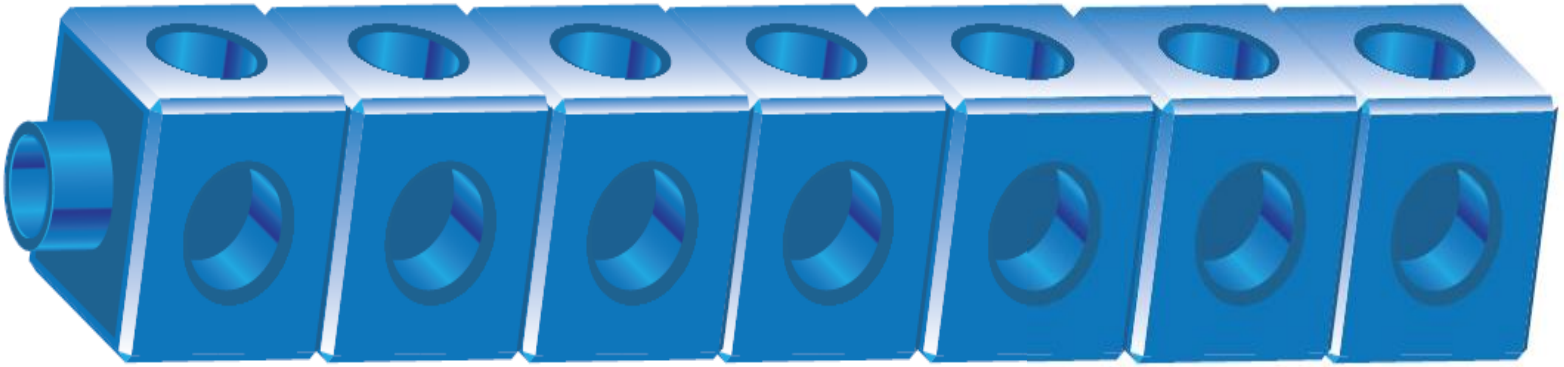

_____ = _____ - _____

اشطب لتطرح

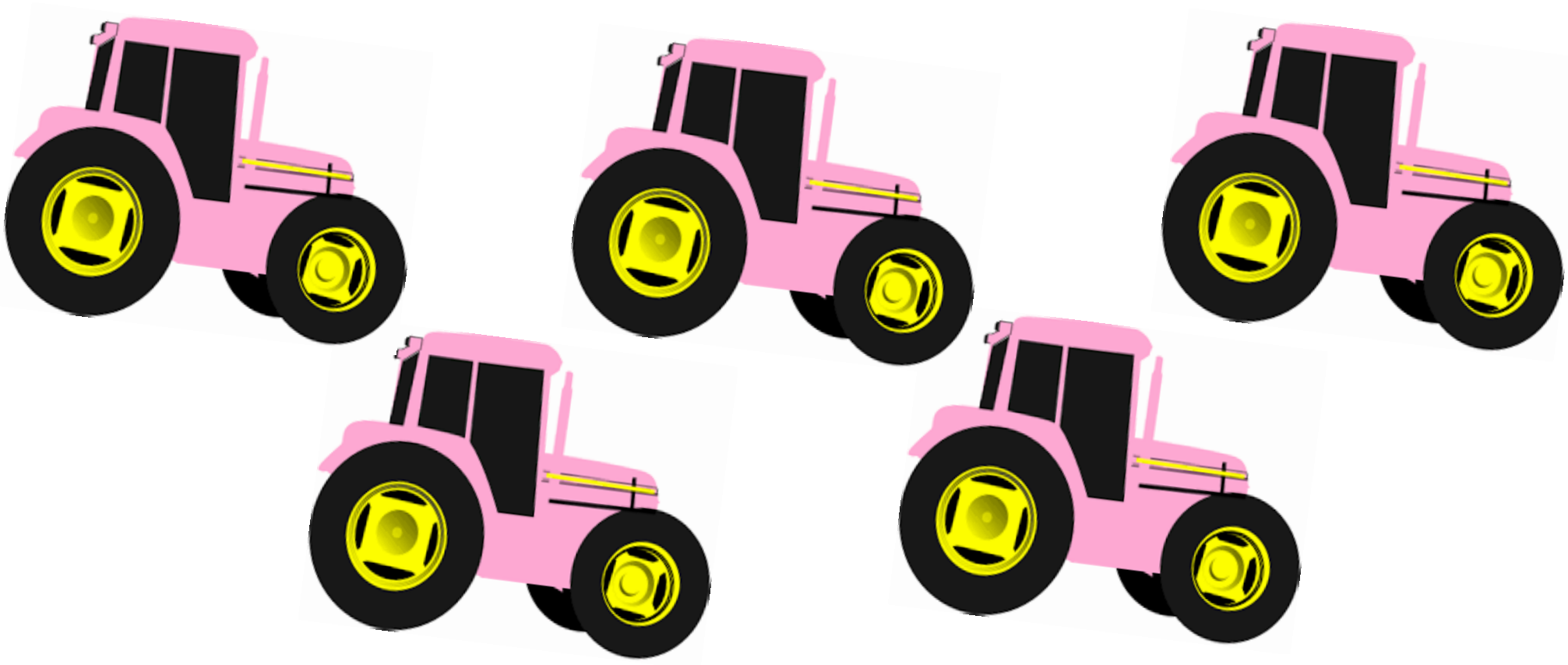

٥ - ١ = ___

أكمل

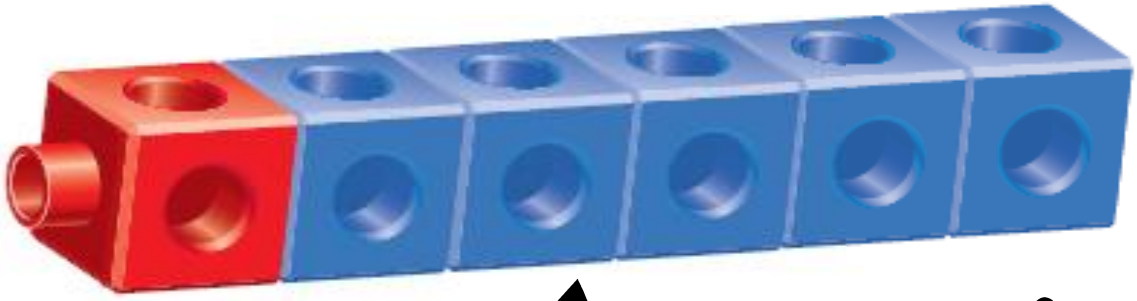

٥ + ١ = ___

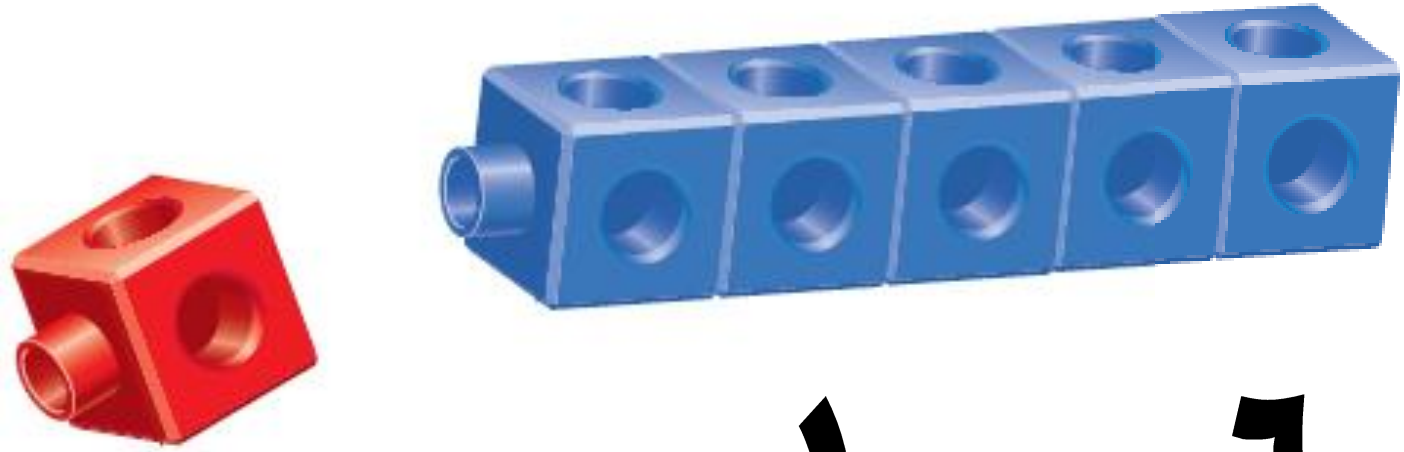

٦ – ١ = ___

أكمل

٩ + ١ = ___

١٠ - ١ = ___

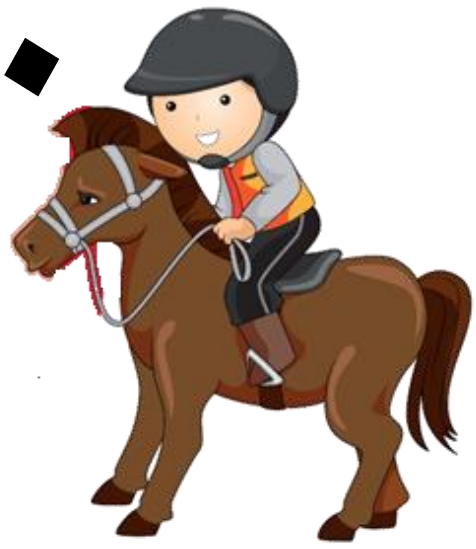

استخدم خط الأعداد لتطرح

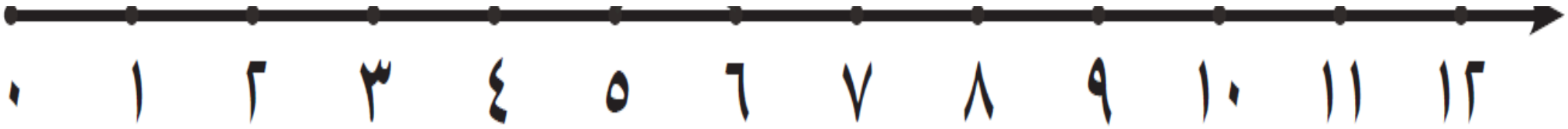

٩ - ١ = ____

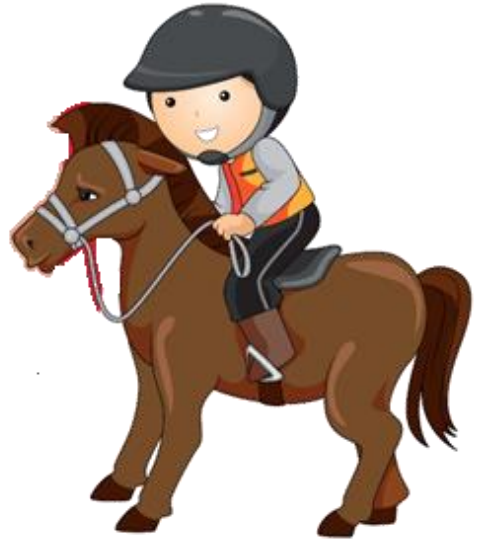

استخدم خط الأعداد لتطرح

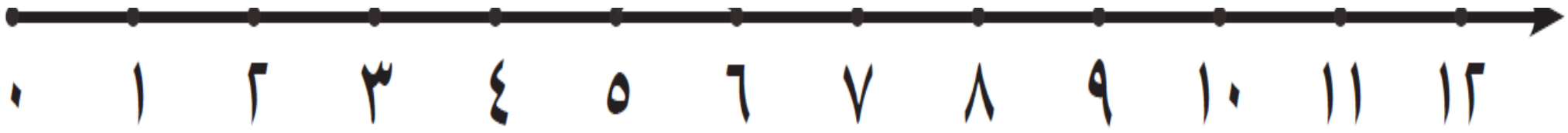

١١ - ١ = ____

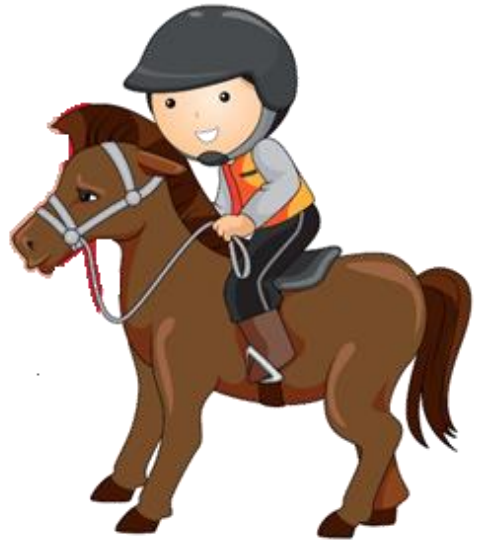

• الجمع بالعدد ٢

بند (٤-٣)

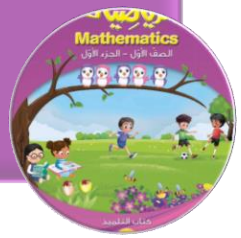

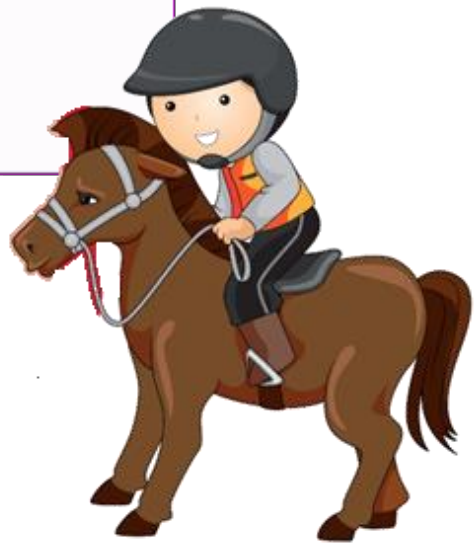

أكمل

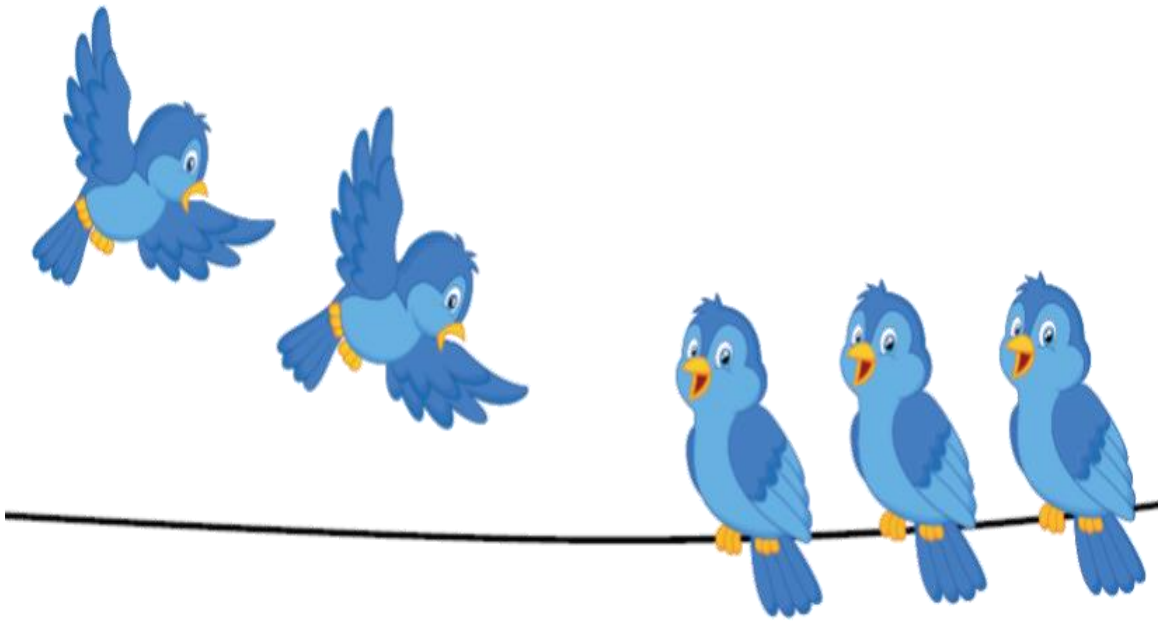

و يكونان

ارسم ▢ لتمثيل العدد ثم اكتب عدد الكل

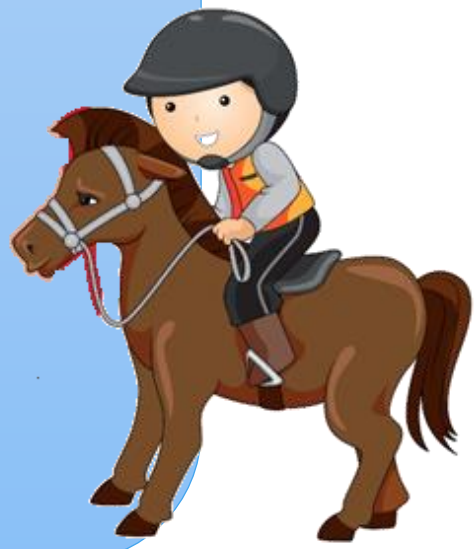

٥ و ٢ يكونان ــــــ

أكمل

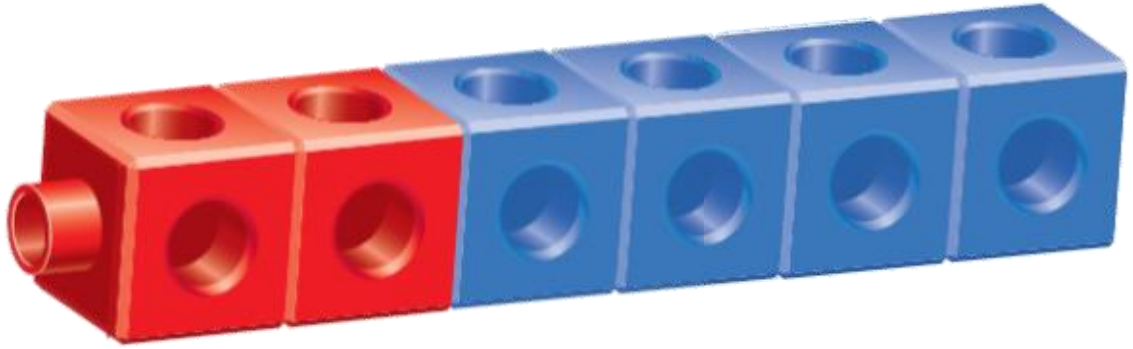

___ = ___ + ___

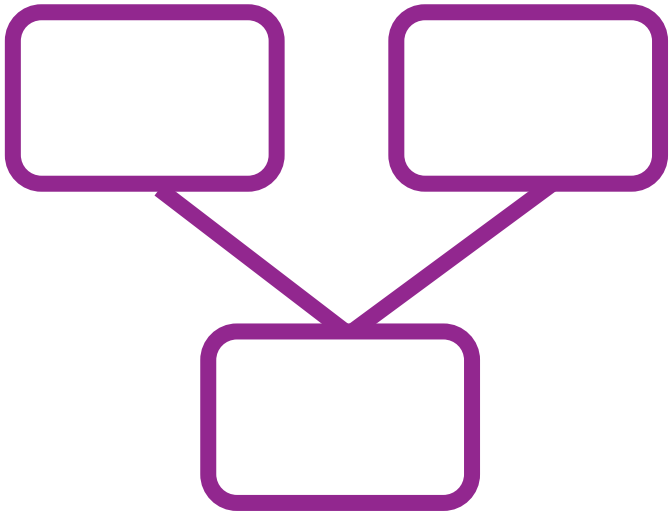

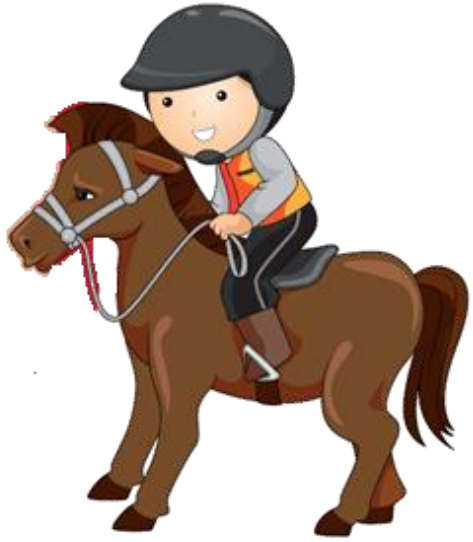

استخدم خط الأعداد لتجمع

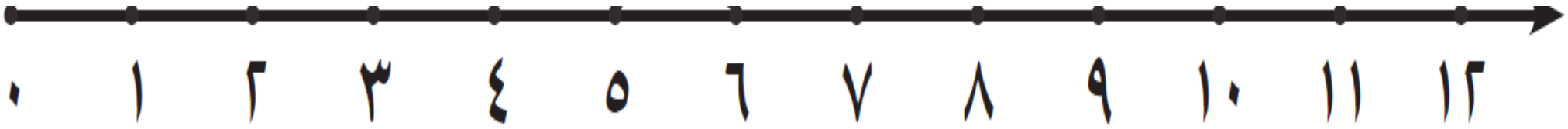

٦ + ٢ = ــــــــ

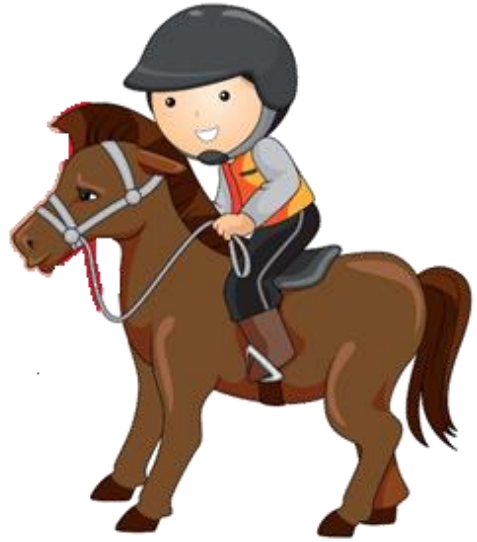

استخدم خط الأعداد لتجمع

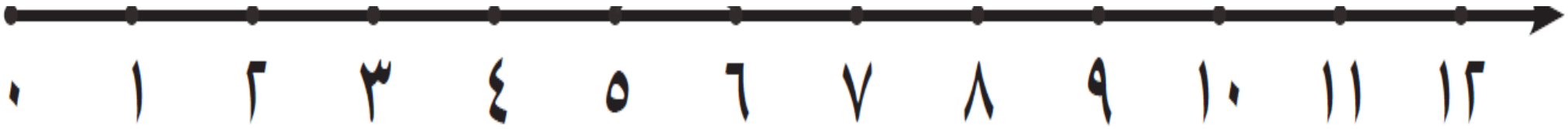

٩ + ٢ = ــــــــ

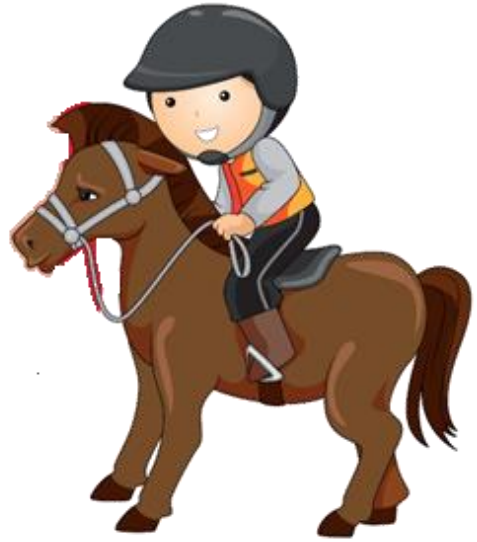

• طرح العدد ٢

بند (٤-٤)

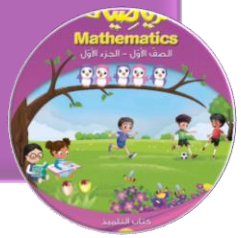

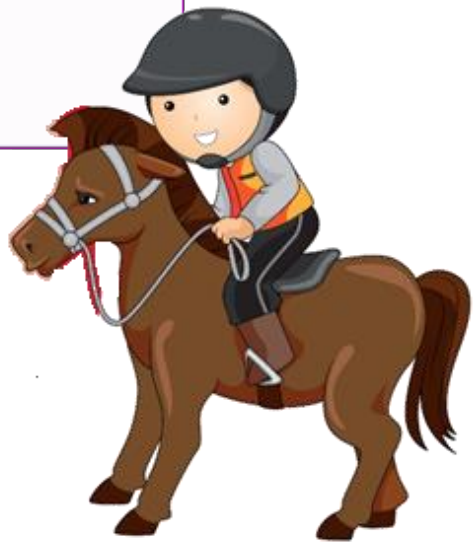

أكمل

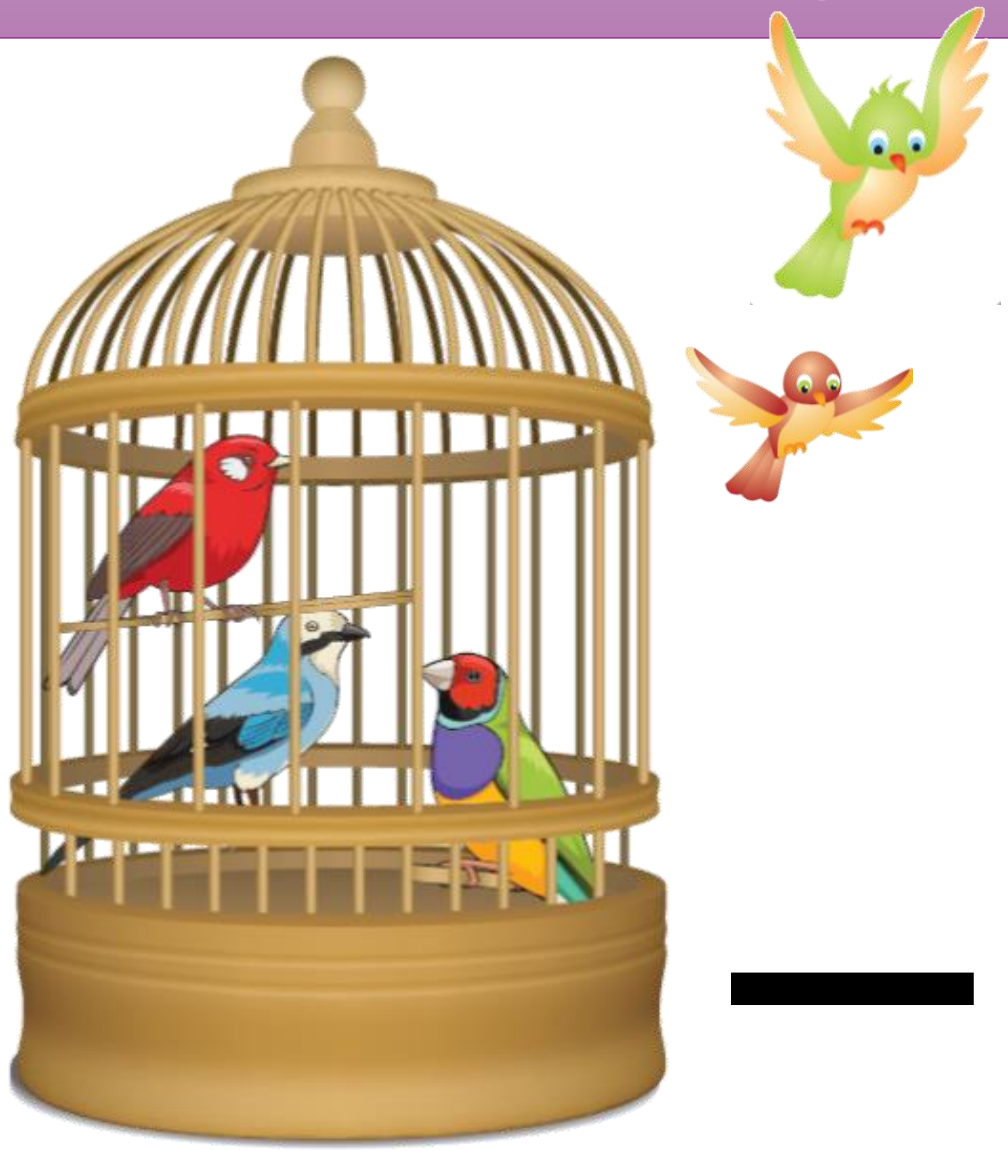

_____ = _____ - _____

أكمل

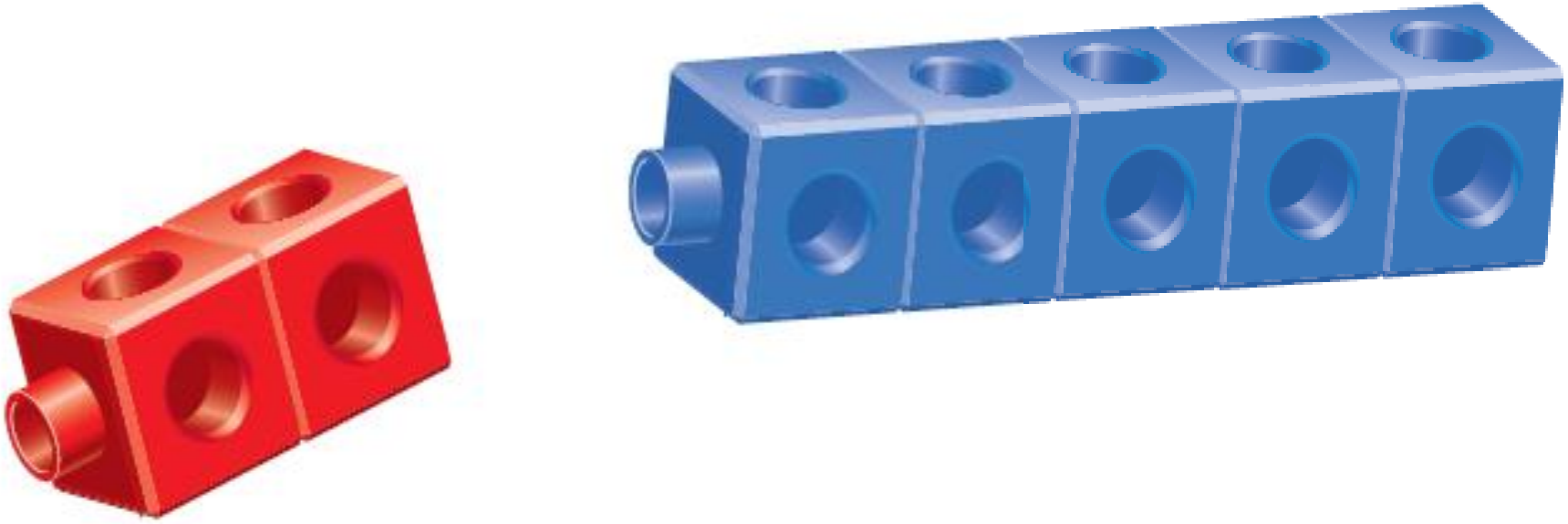

_____ = _____ - _____

اشطب لتطرح

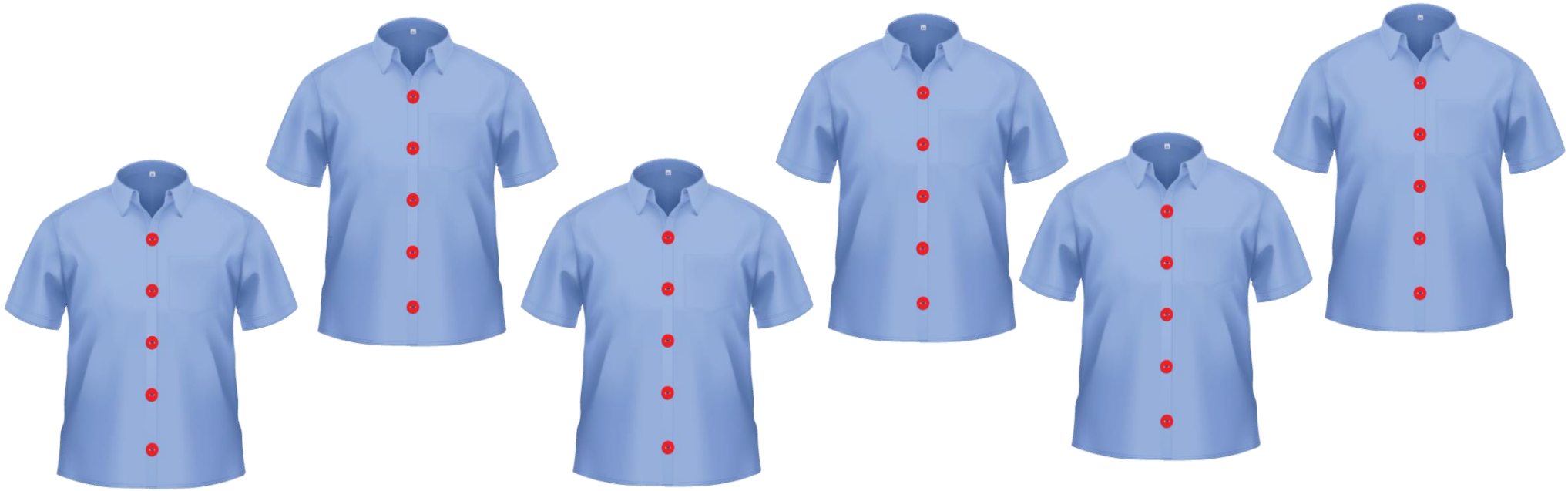

٦ - ٢ = ____

أكمل

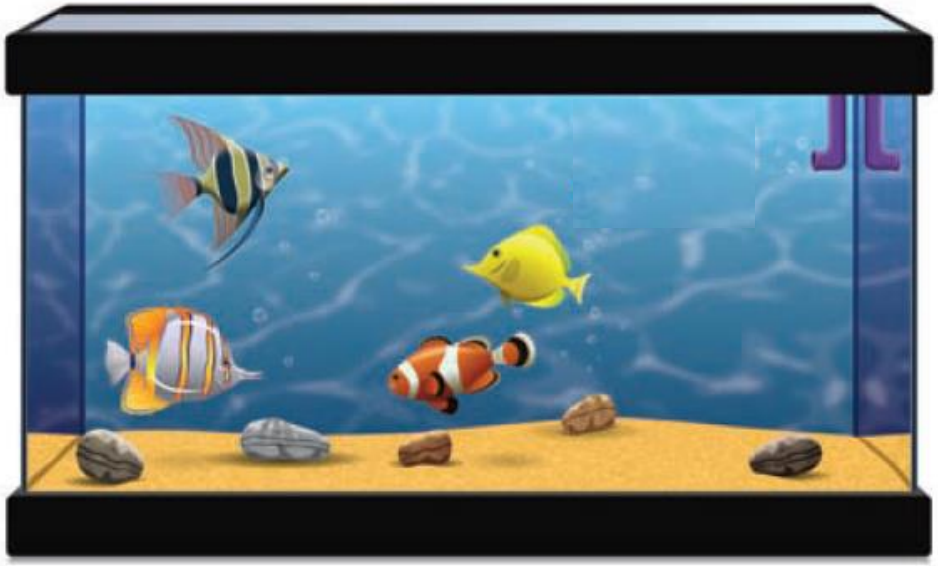

٢ + ٢ = ___

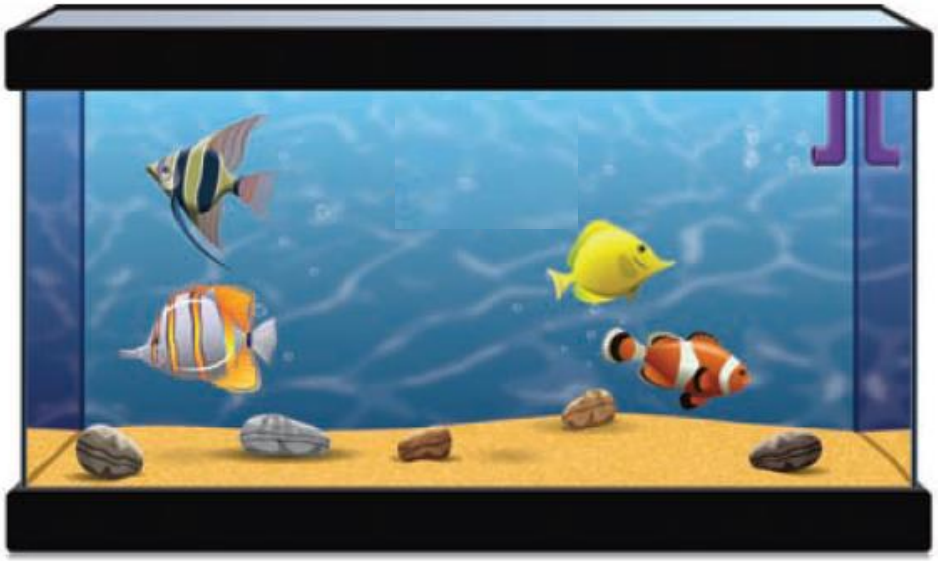

٤ – ٢ = ___

أكمل

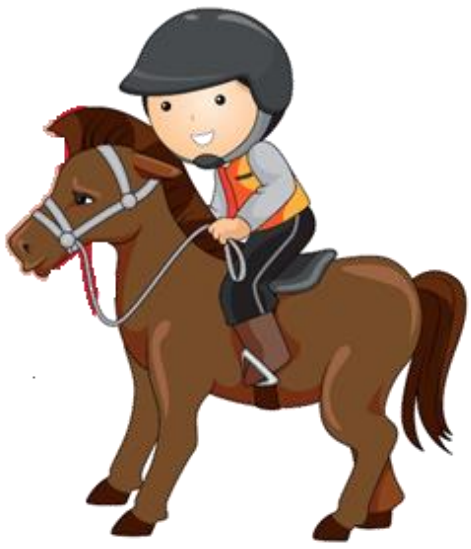

٦ + ٢ = ــــــ

٨ – ٢ = ــــــ

استخدم خط الأعداد لتطرح

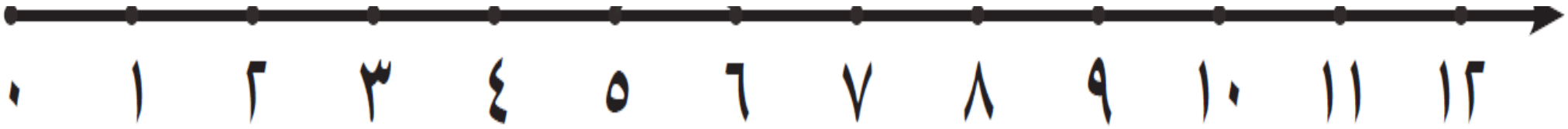

٩ − ٢ = ــــــــ

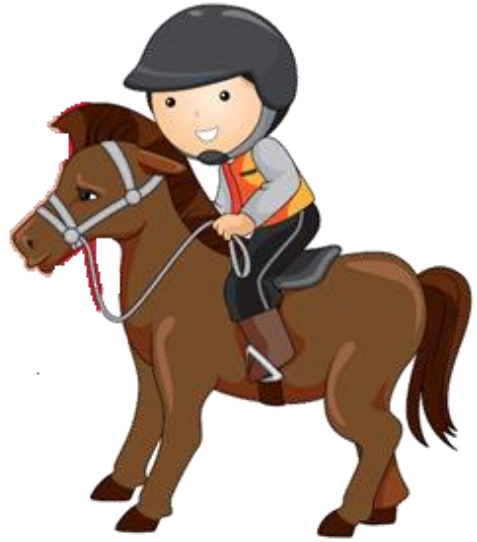

استخدم خط الأعداد لتطرح

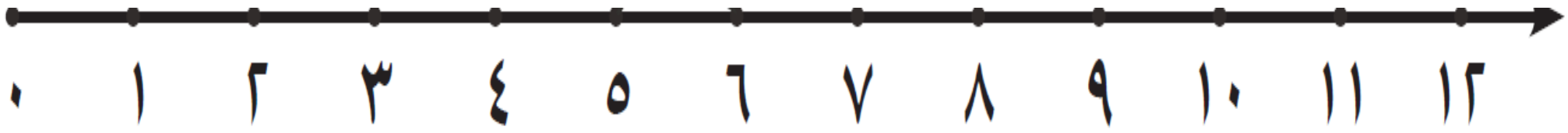

١٢ − ٢ = ــــــــ

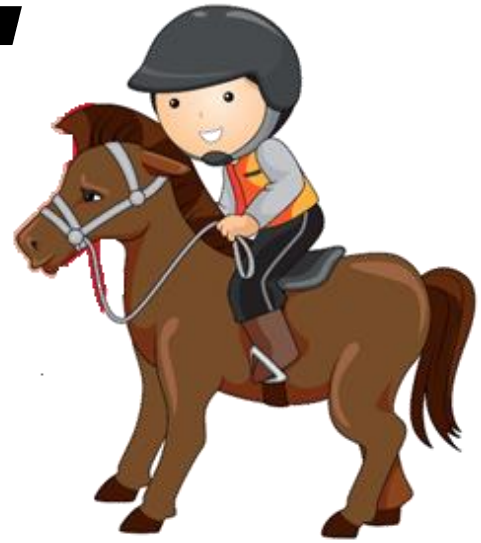

• الجمع بالعدد ٣

بند (٤-٥)

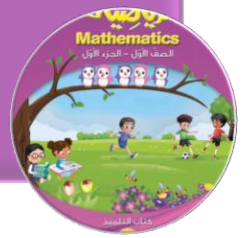

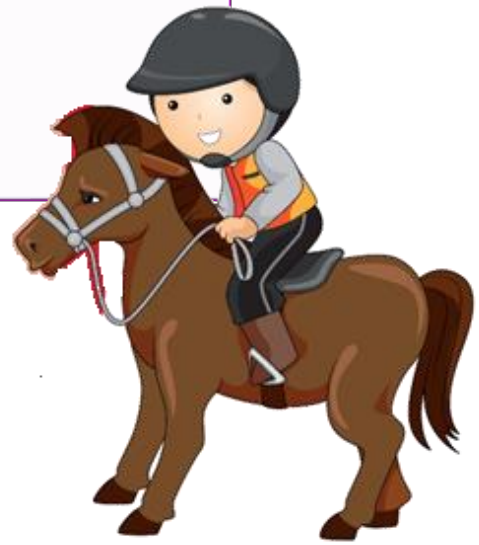

أكمل

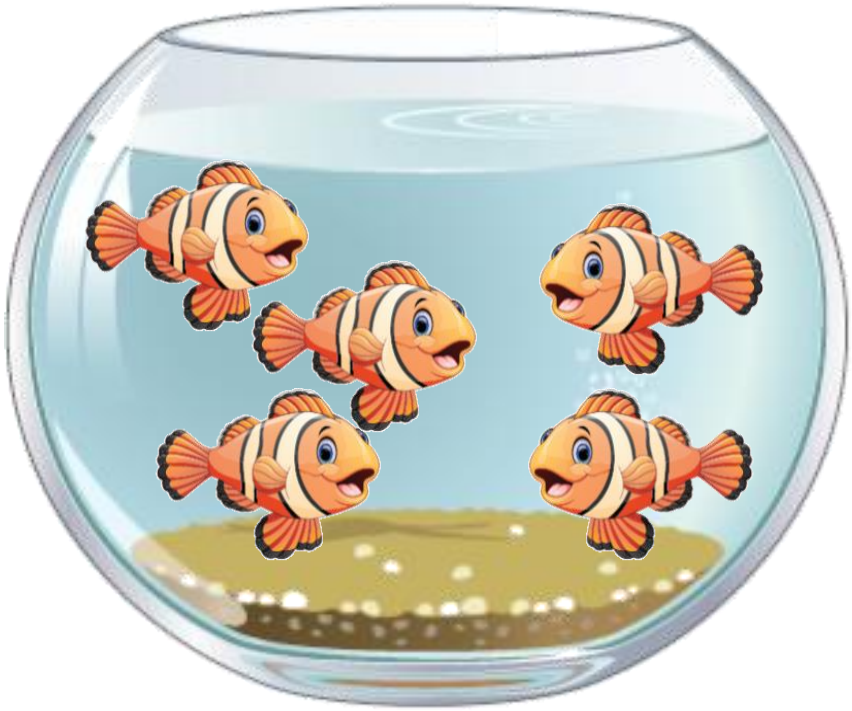

و يكونان

ارسم ▢ لتمثيل العدد ثم اكتب عدد الكل

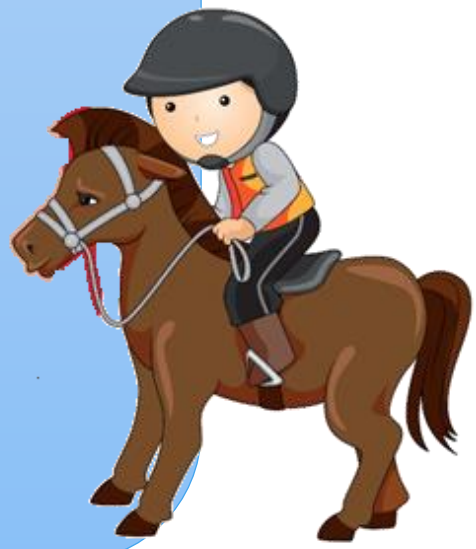

٤ و ٣ يكونان ــــــ

أكمل

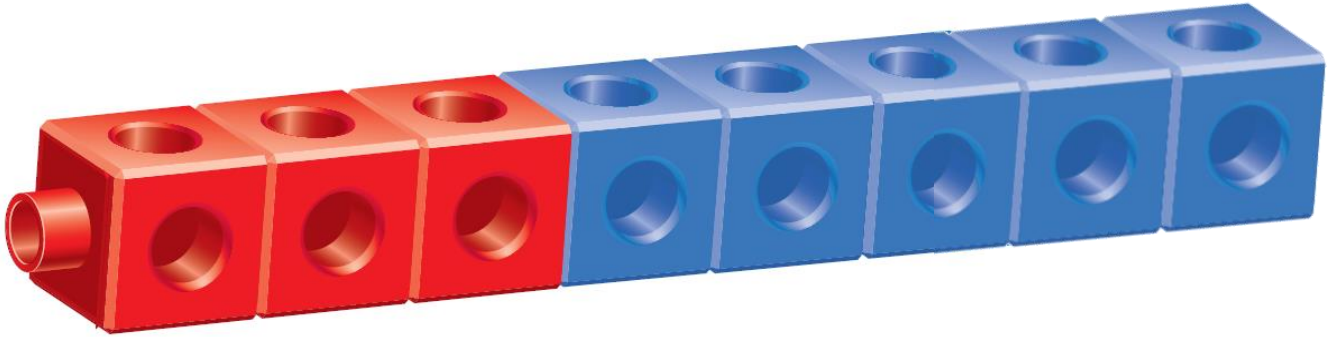

___ = ___ + ___

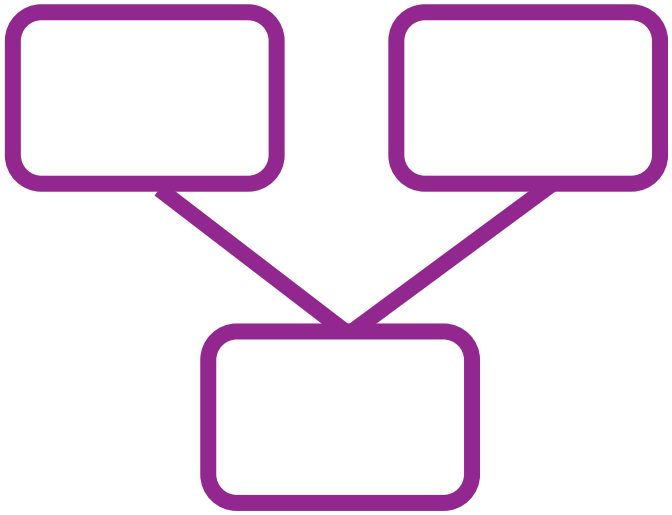

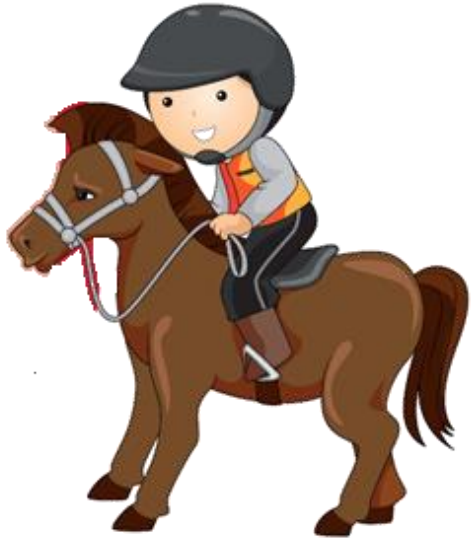

استخدم خط الأعداد لتجمع

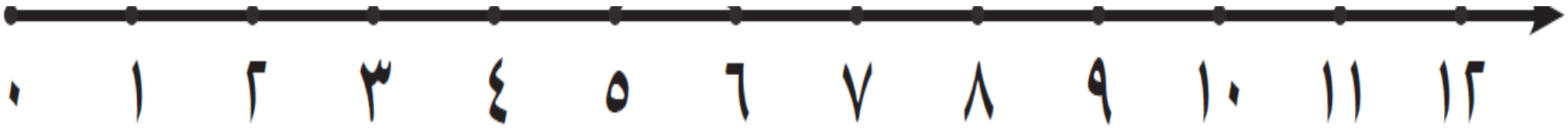

٧ + ٣ = ــــــــ

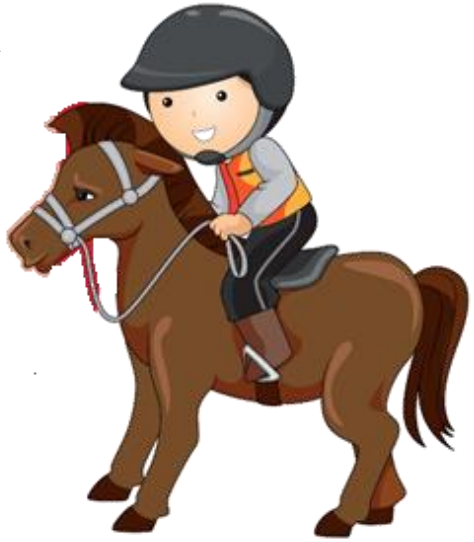

استخدم خط الأعداد لتجمع

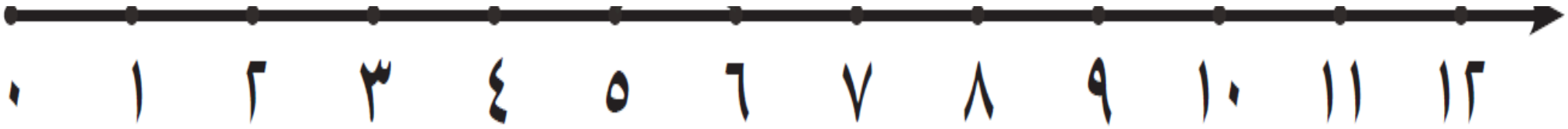

٩ + ٣ = ____

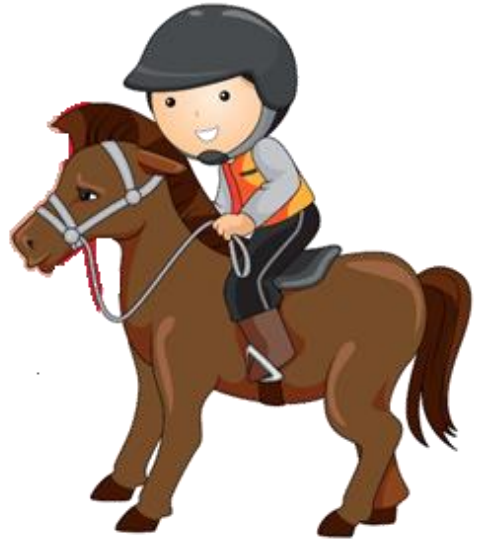

• طرح العدد ٣

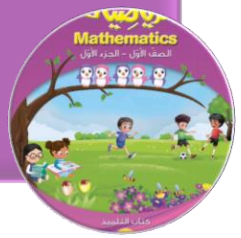

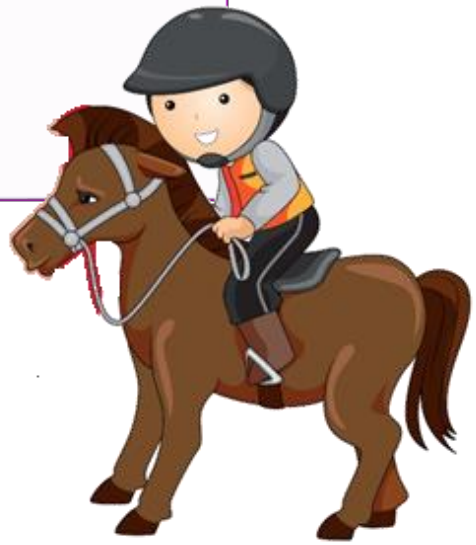

بند (٤-٦)

أكمل

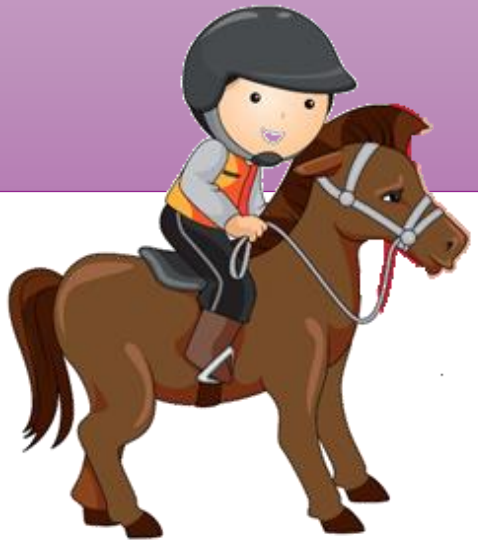

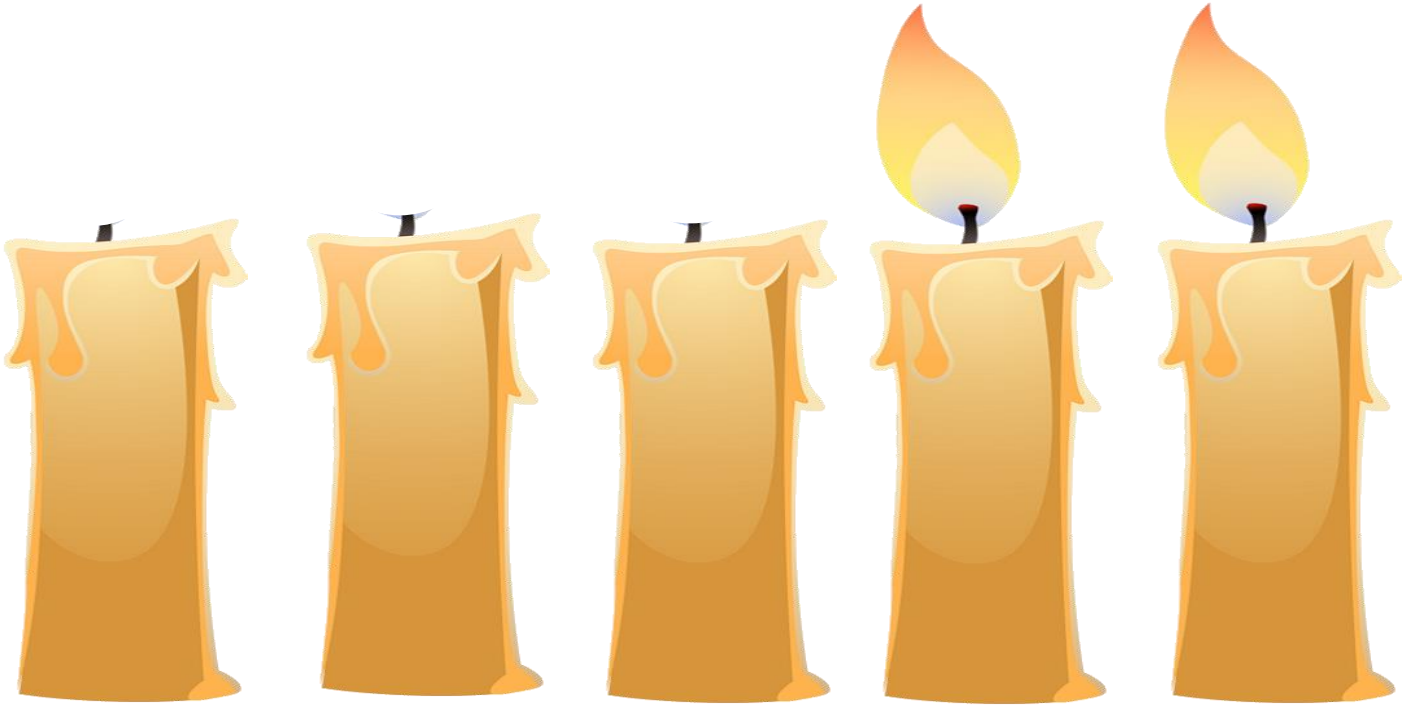

_____ = _____ - _____

أكمل

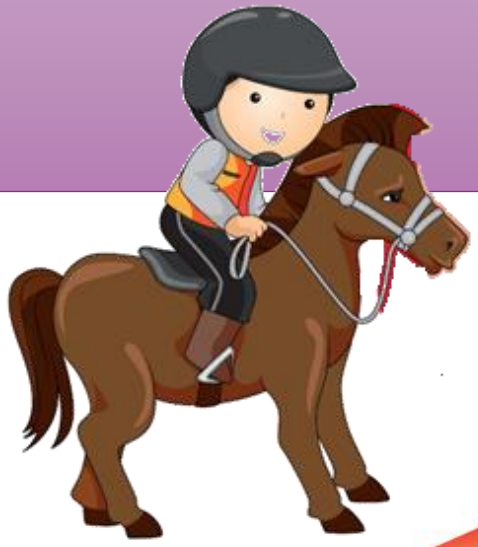

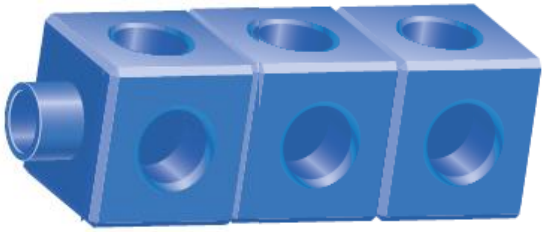

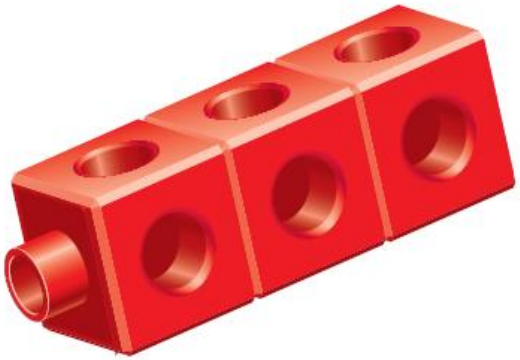

_____ = _____ - _____

اشطب لتطرح

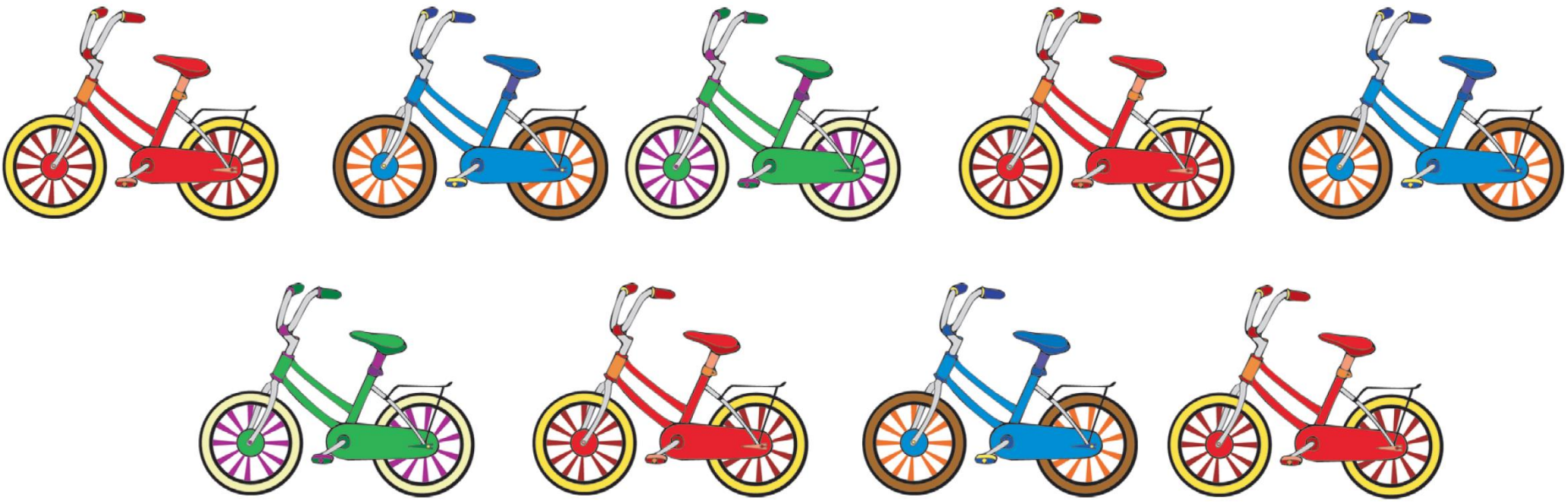

٩ - ٣ = ____

أكمل

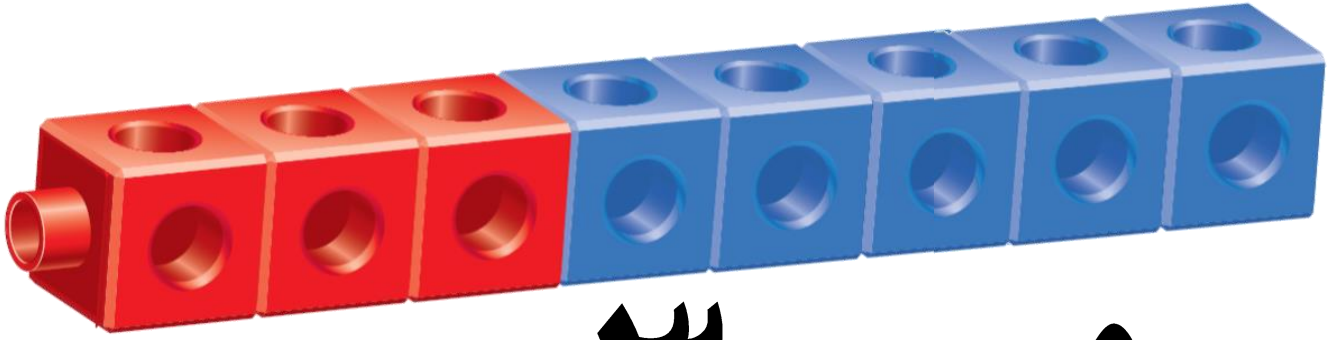

٥ + ٣ = ___

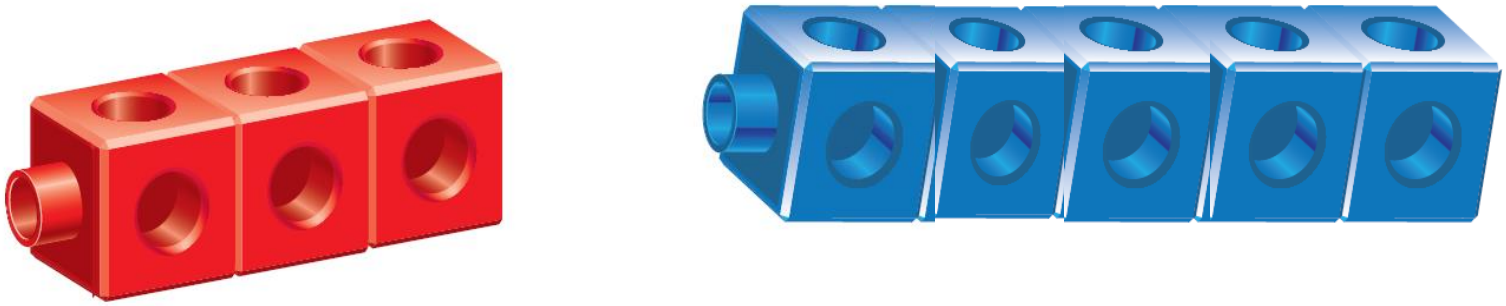

٨ - ٣ = ___

أكمل

٧ + ٣ = ___

١٠ - ٣ = ___

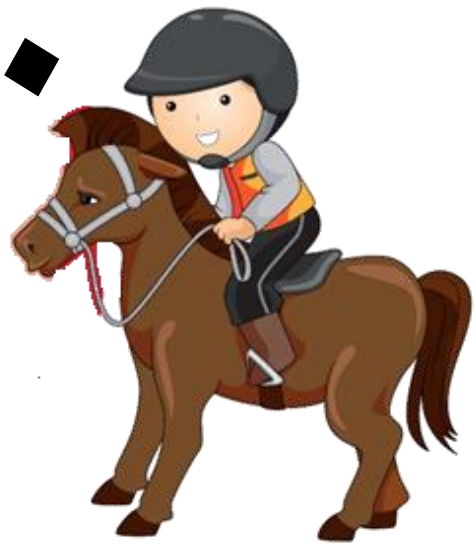

استخدم خط الأعداد لتطرح

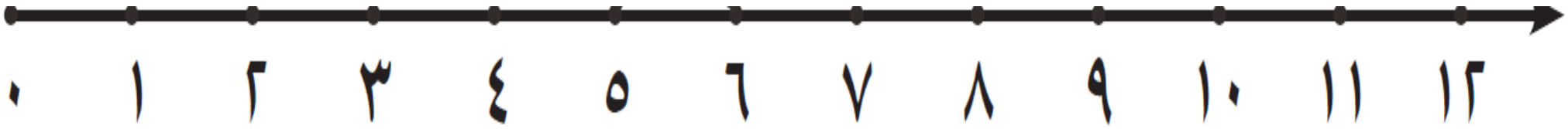

٨ − ٣ = ــــــــ

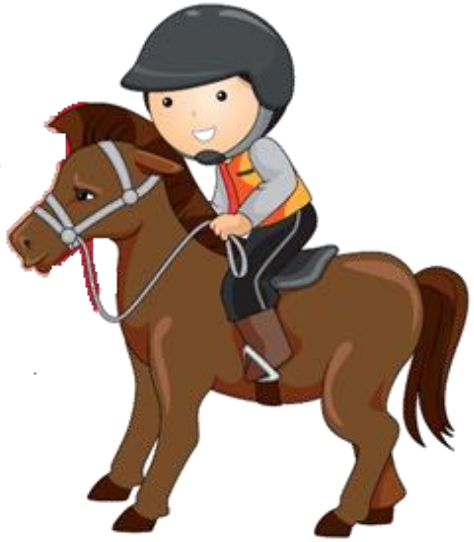

استخدم خط الأعداد لتطرح

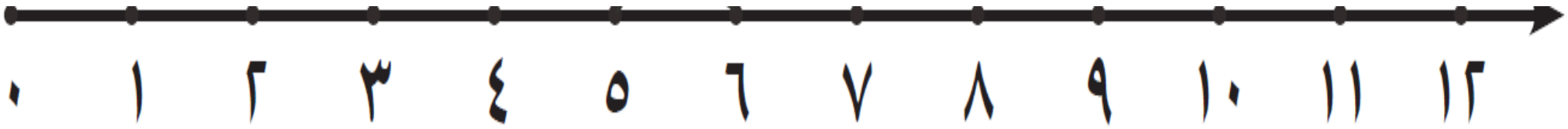

١١ - ٣ = ____

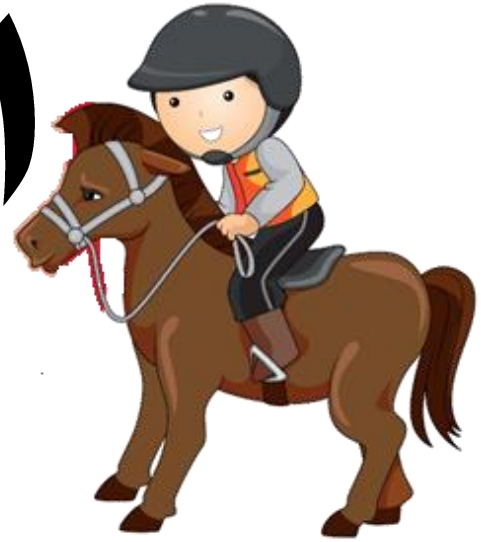

• جمع/طرح بالأعداد ١، ٢، ٣

بند (٤-٧)

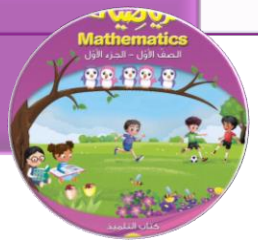

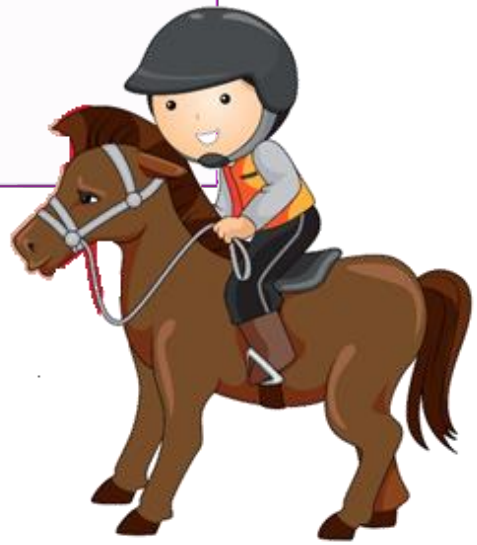

صل عبارة الطرح بما يناسبها من عبارة الجمع ذات الصلة

٧ – ٣ = ٤	٤ + ٢ = ٦
١٠ – ١ = ٩	٤ + ٣ = ٧
٦ – ٢ = ٤	٩ + ١ = ١٠

اطرح. اكتب مسألة الجمع المساعدة

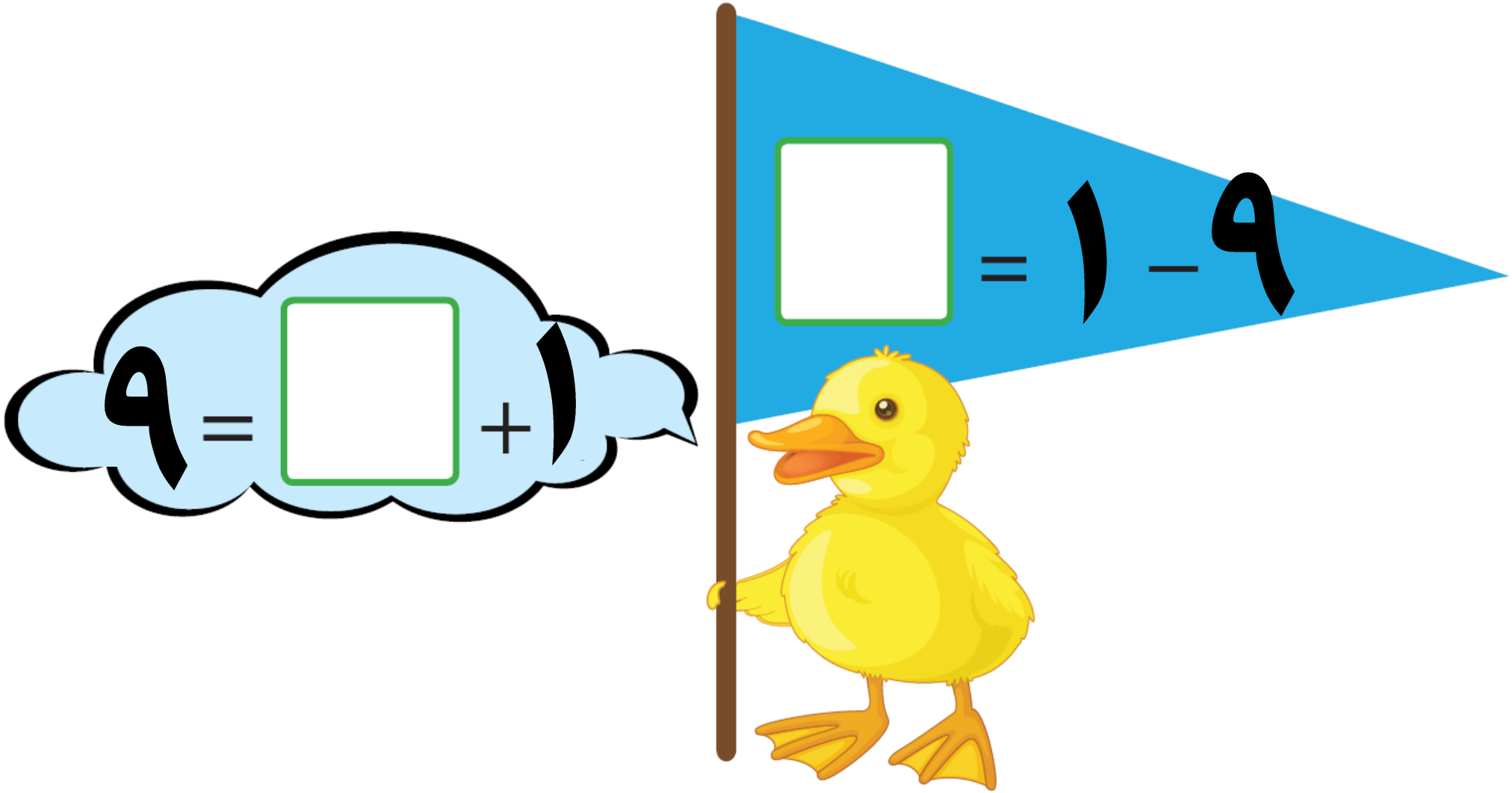

اطرح. اكتب مسألة الجمع المساعدة

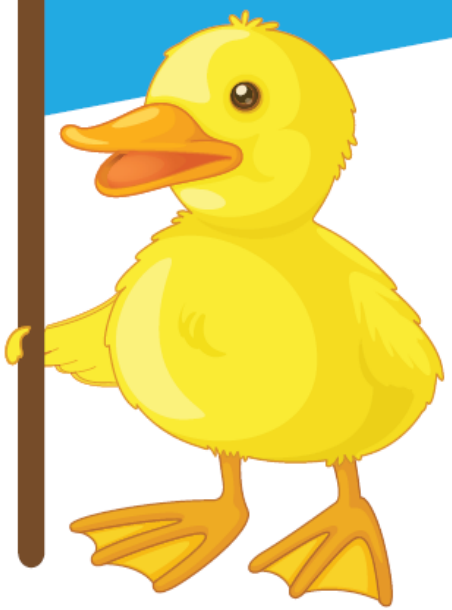

٦ − ٢ = □

٢ + □ = ٦

اطرح. اكتب مسألة الجمع المساعدة

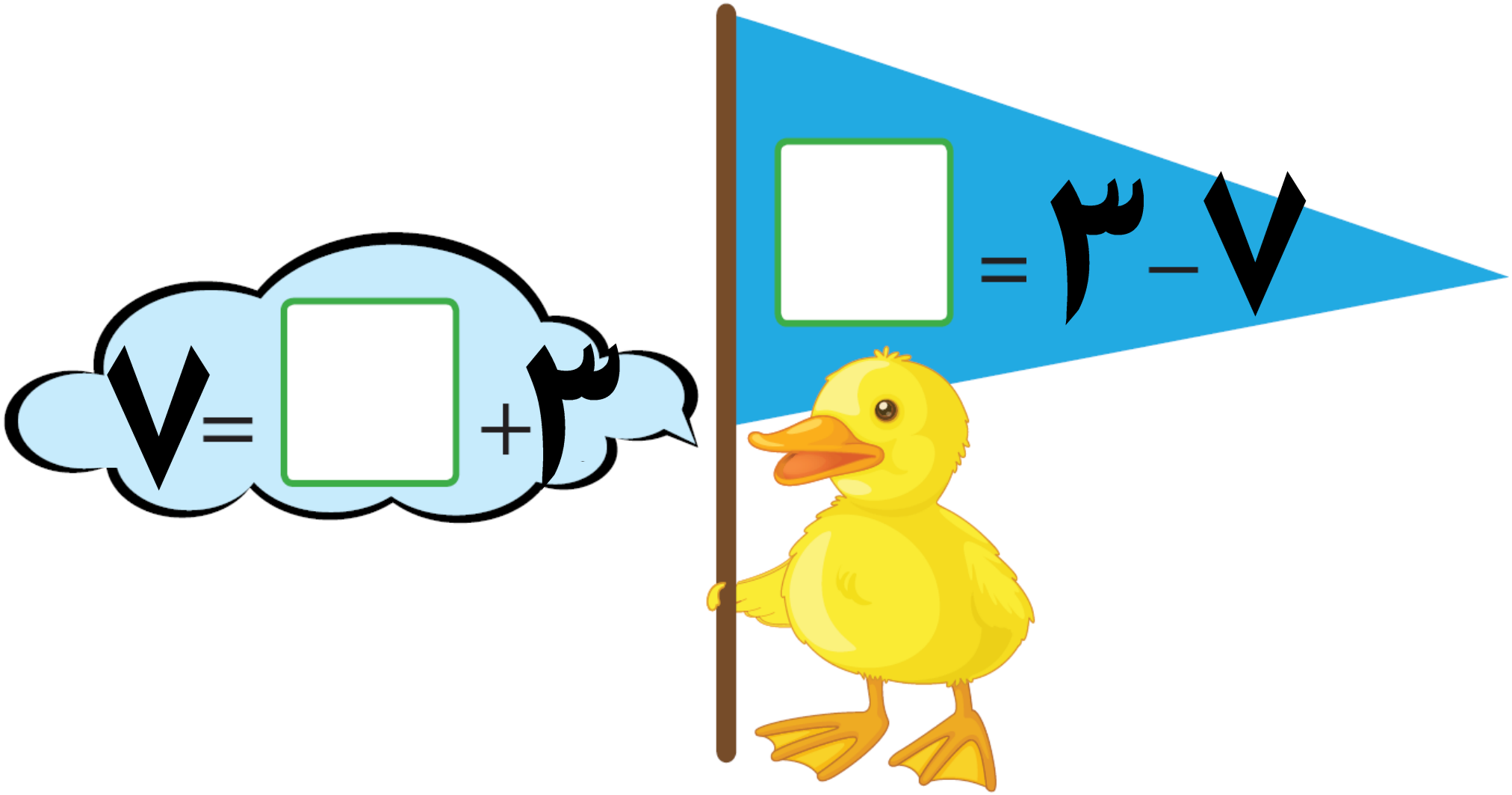

حل المسائل / رسم صورة

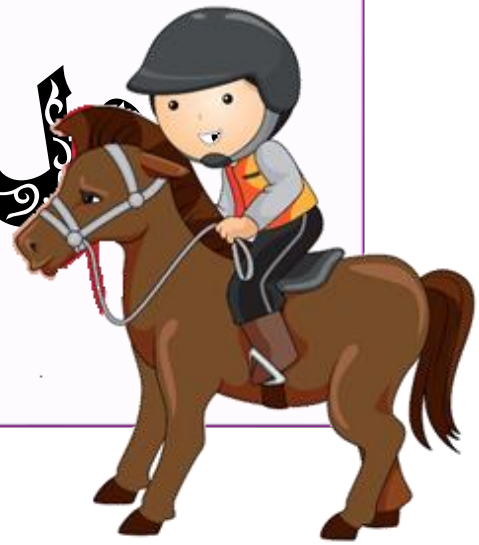

بند (٤-٨)

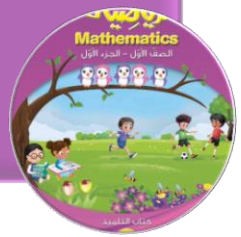

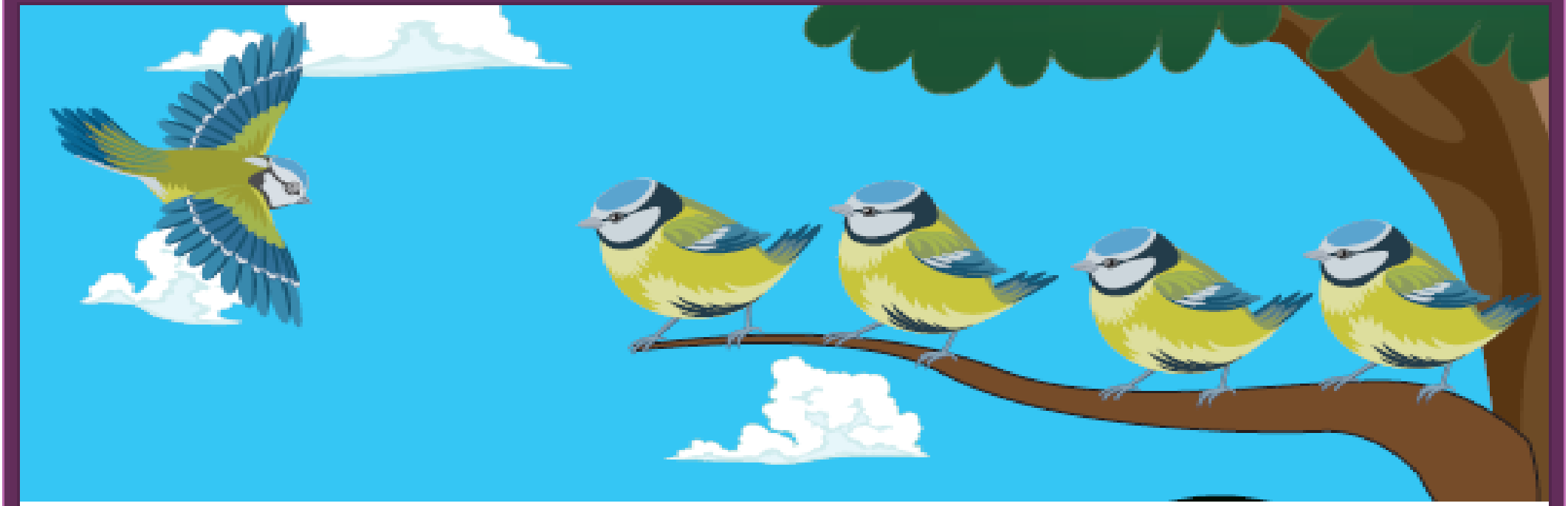

على الغصن ٤ طيور، انضم لها ١ طائر
كم أصبح عدد الطيور ؟

____ ◻ ____ = ____ طيور

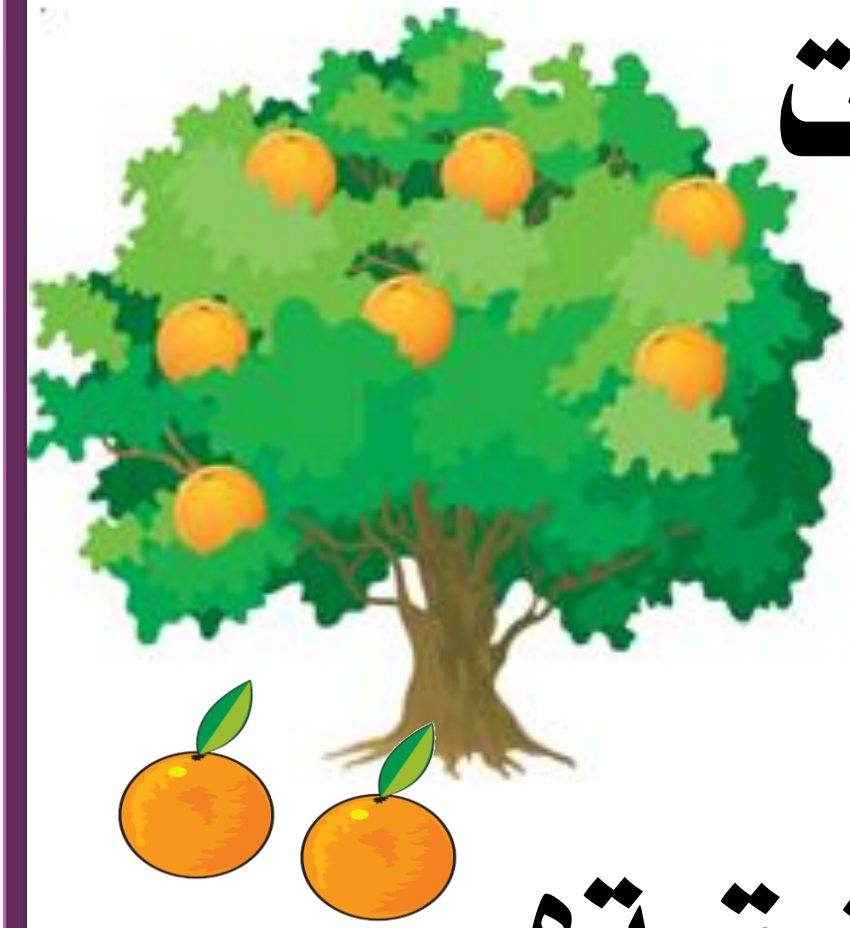

على الشجرة ٩ برتقالات

سقطت منها ٢ برتقالة

كم عدد البرتقالات المتبقية؟

ـــ ـــ ـــ = ـــ برتقالات

حوط جمع/طرح ثم حل

٦ 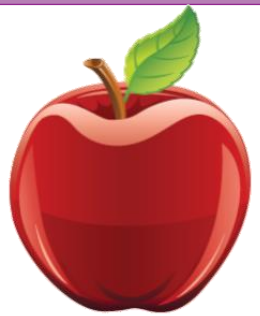 في 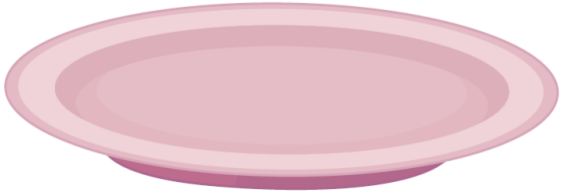

أكل خالد ١ 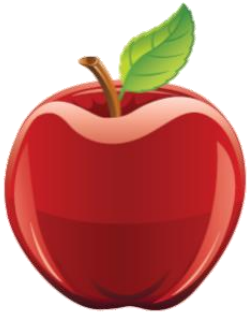

جمع طرح

كم تبقى ؟ ___ ■ ___ = ___

حوط جمع/طرح ثم حل

٩ في

٢ أضيف إلى

كم عدد كل في ؟

جمع طرح

_ _ = _

• القاعدة

بند (٤-٩)

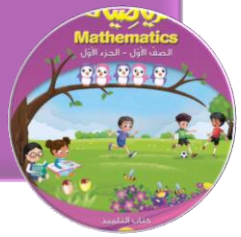

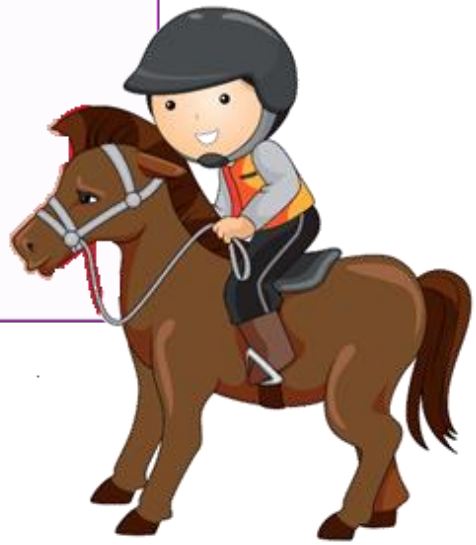

استخدم القاعدة لتجمع

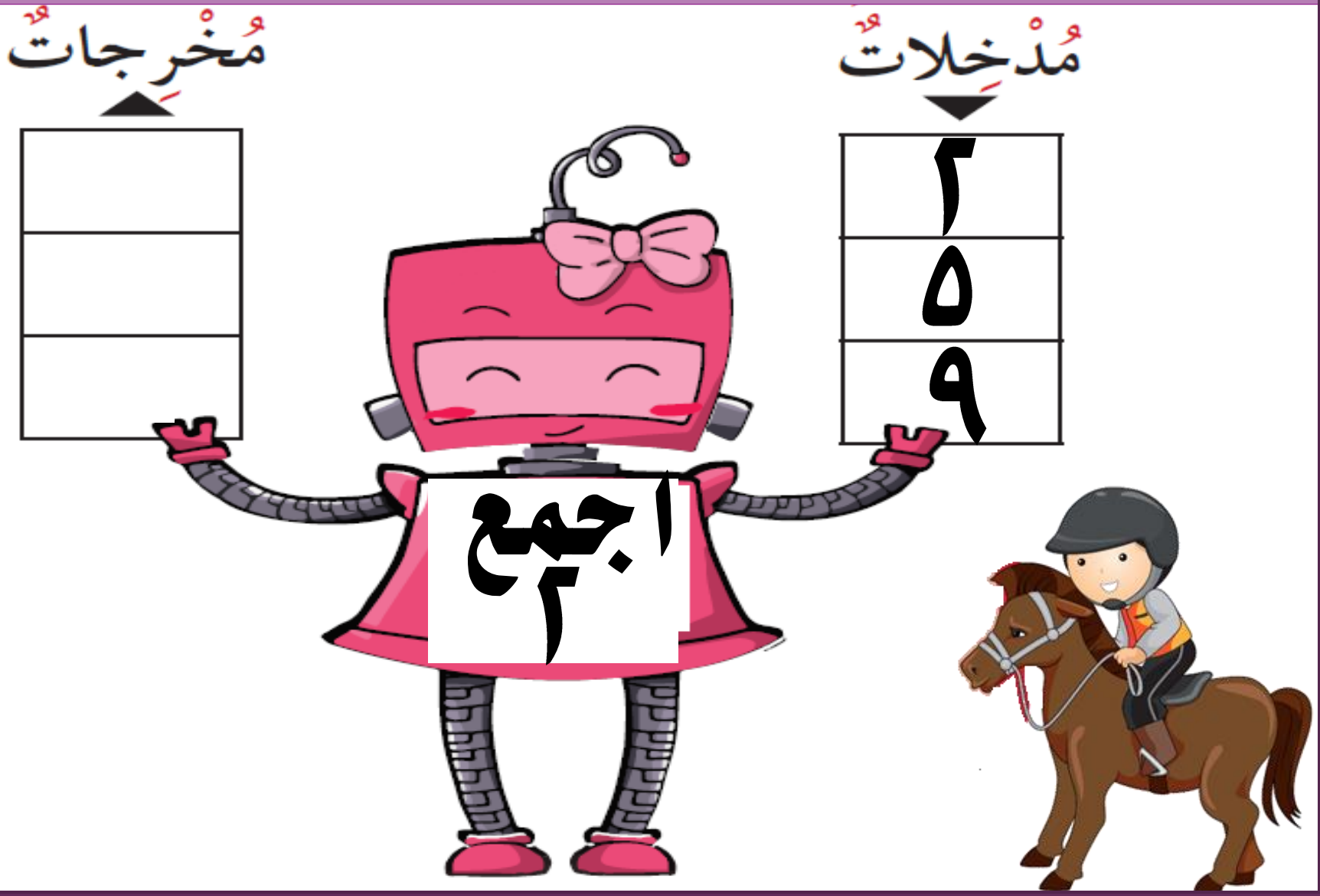

استخدم القاعدة لتجمع

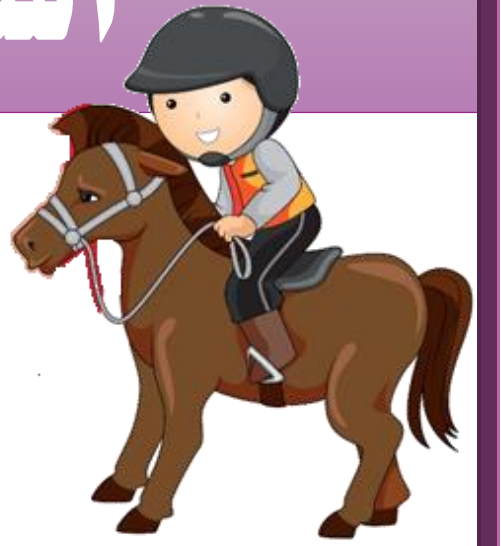

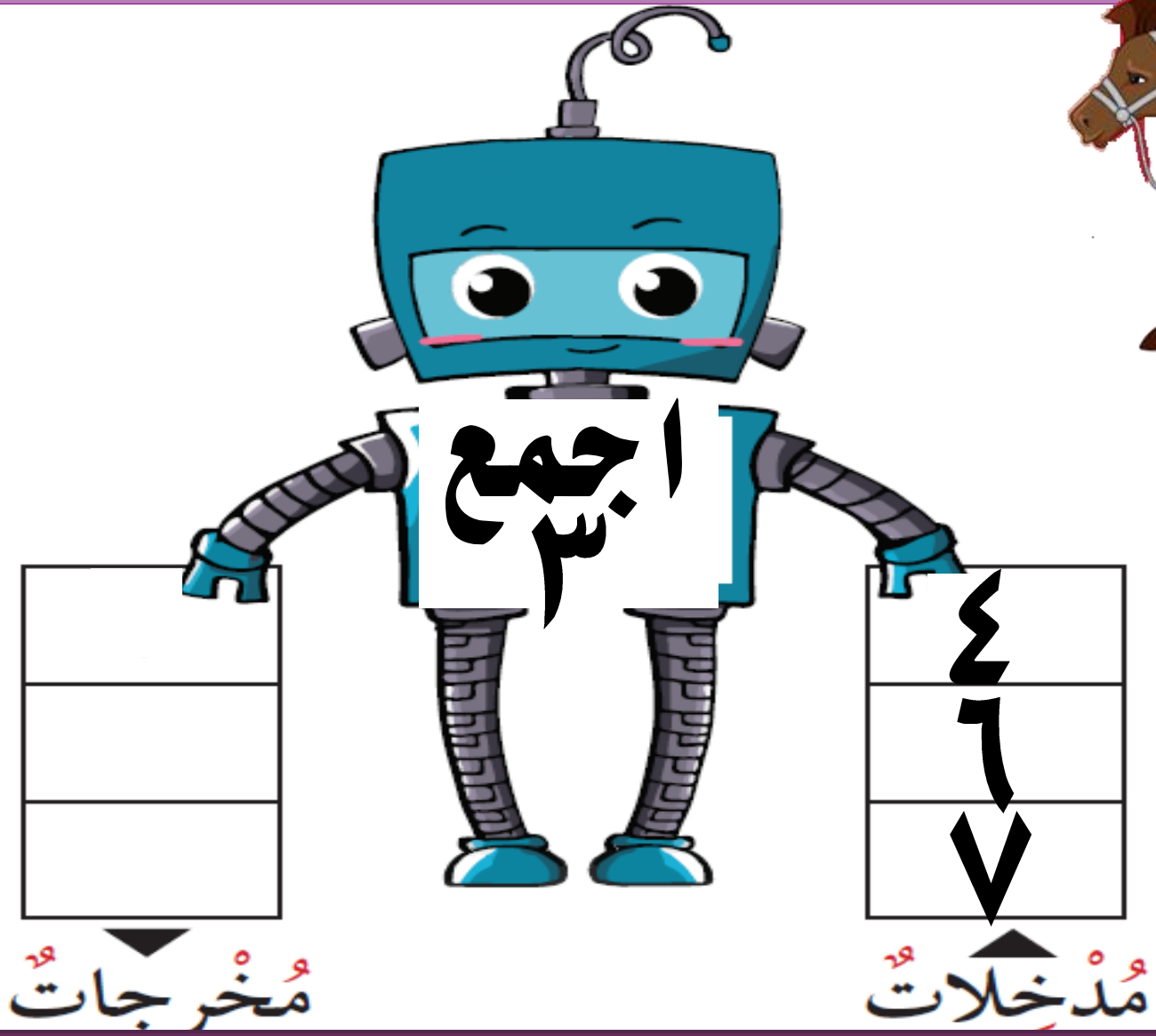

استخدم القاعدة لتطرح

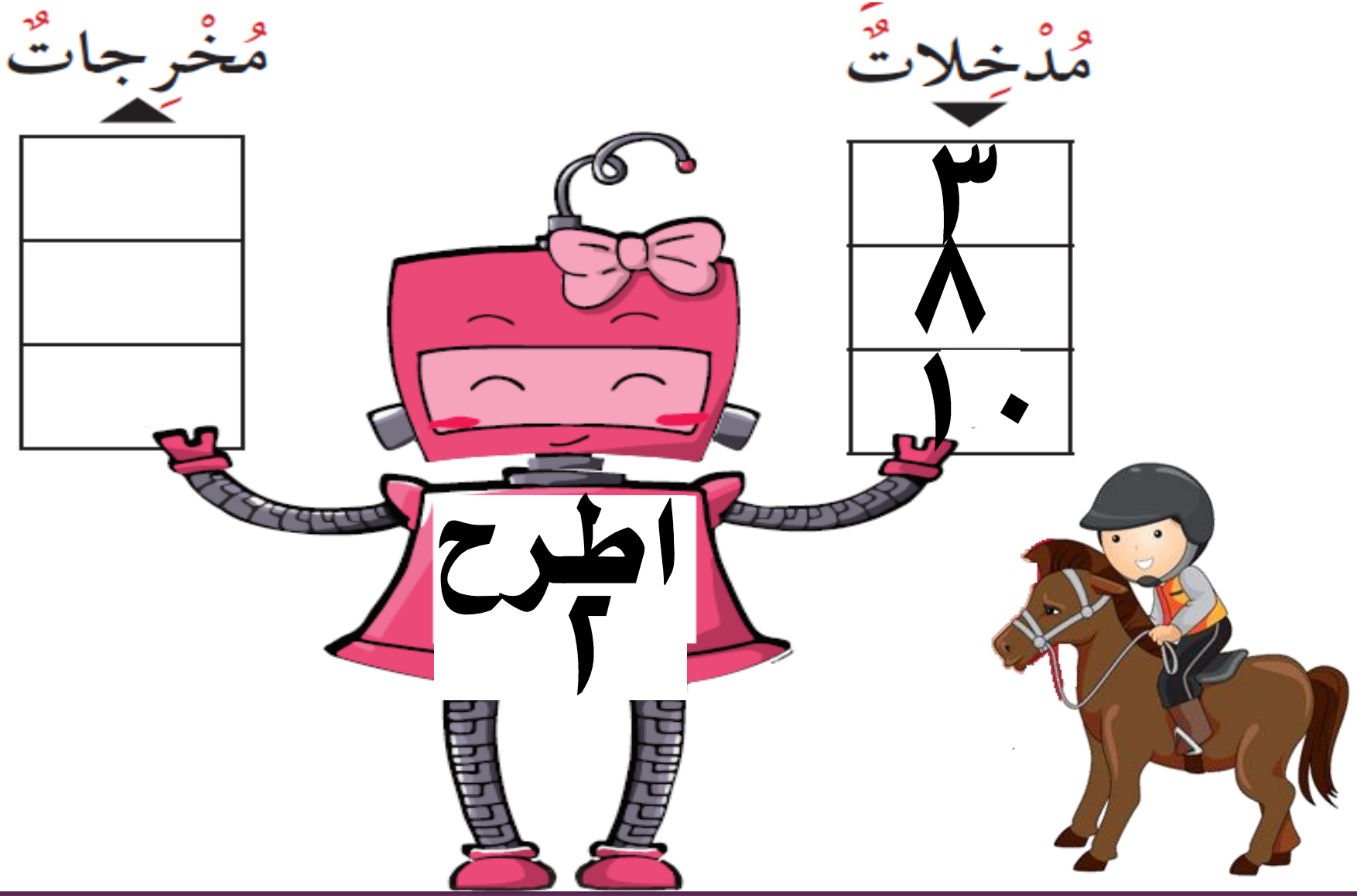

استخدم القاعدة لتطرح

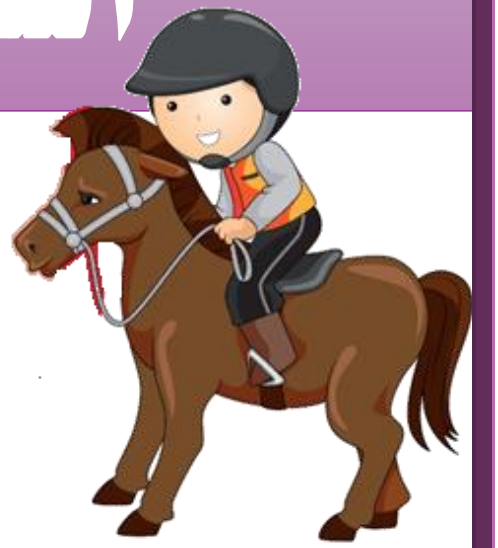

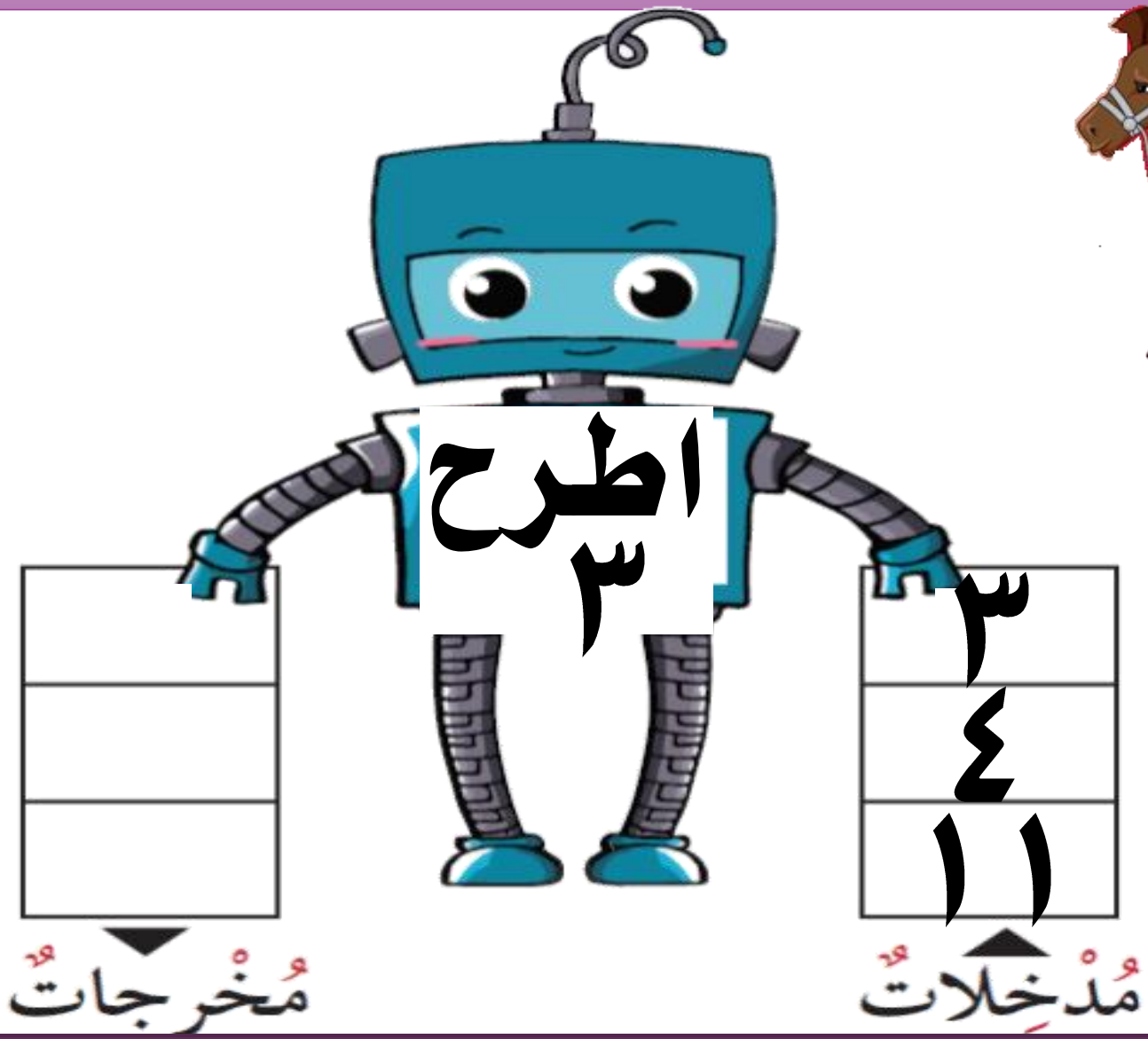

اكتب القاعدة المتبعة

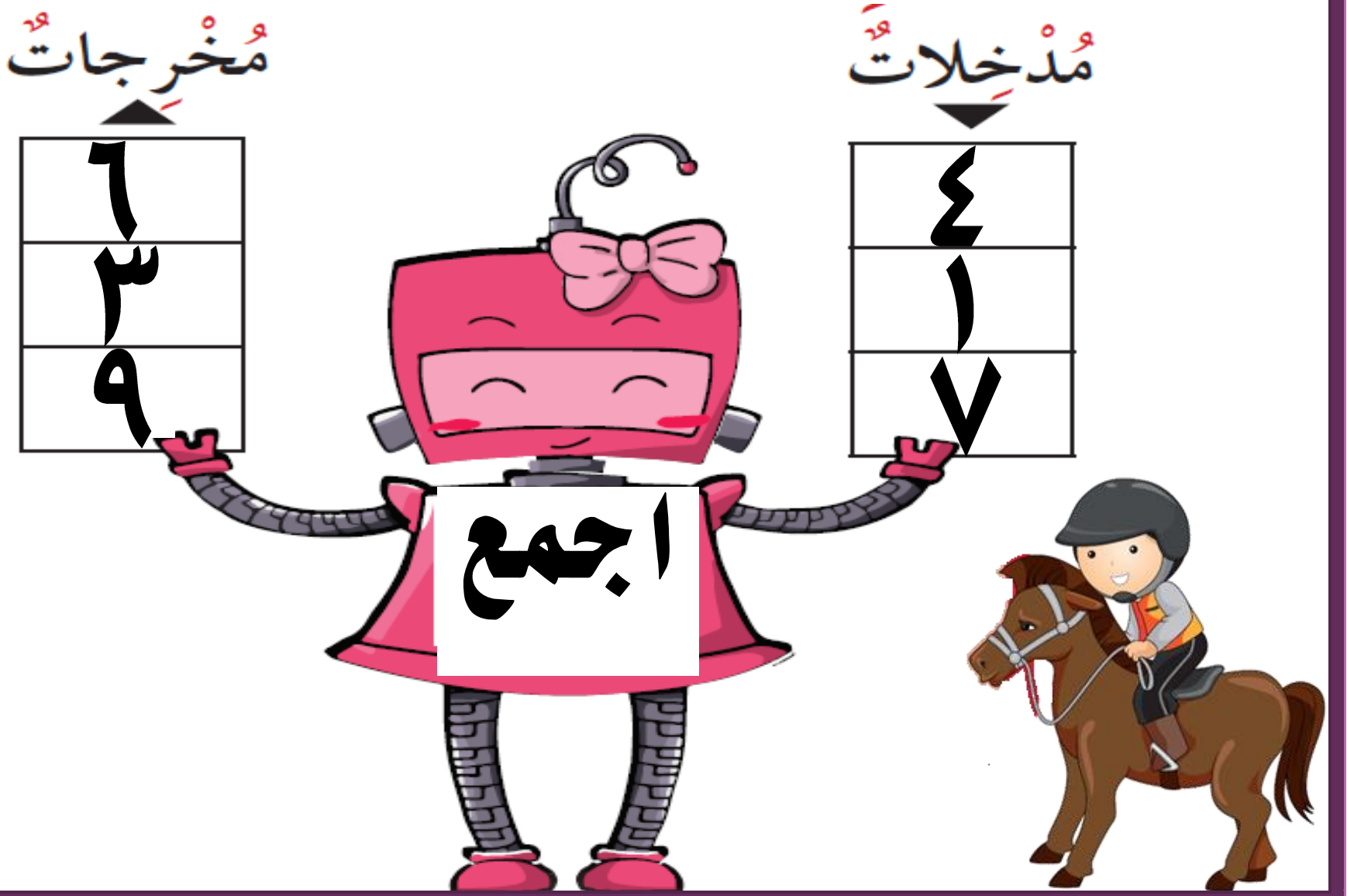

اكتب القاعدة المتبعة

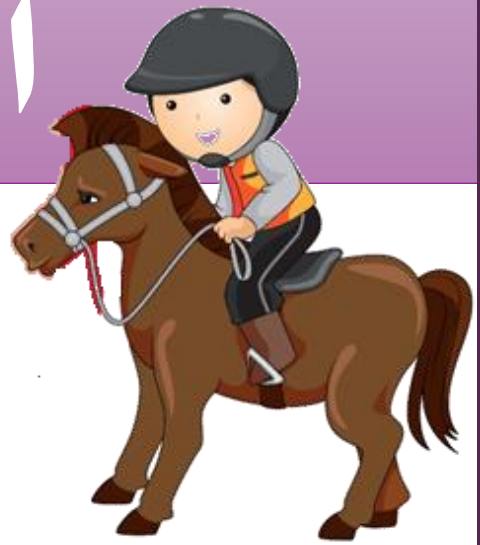

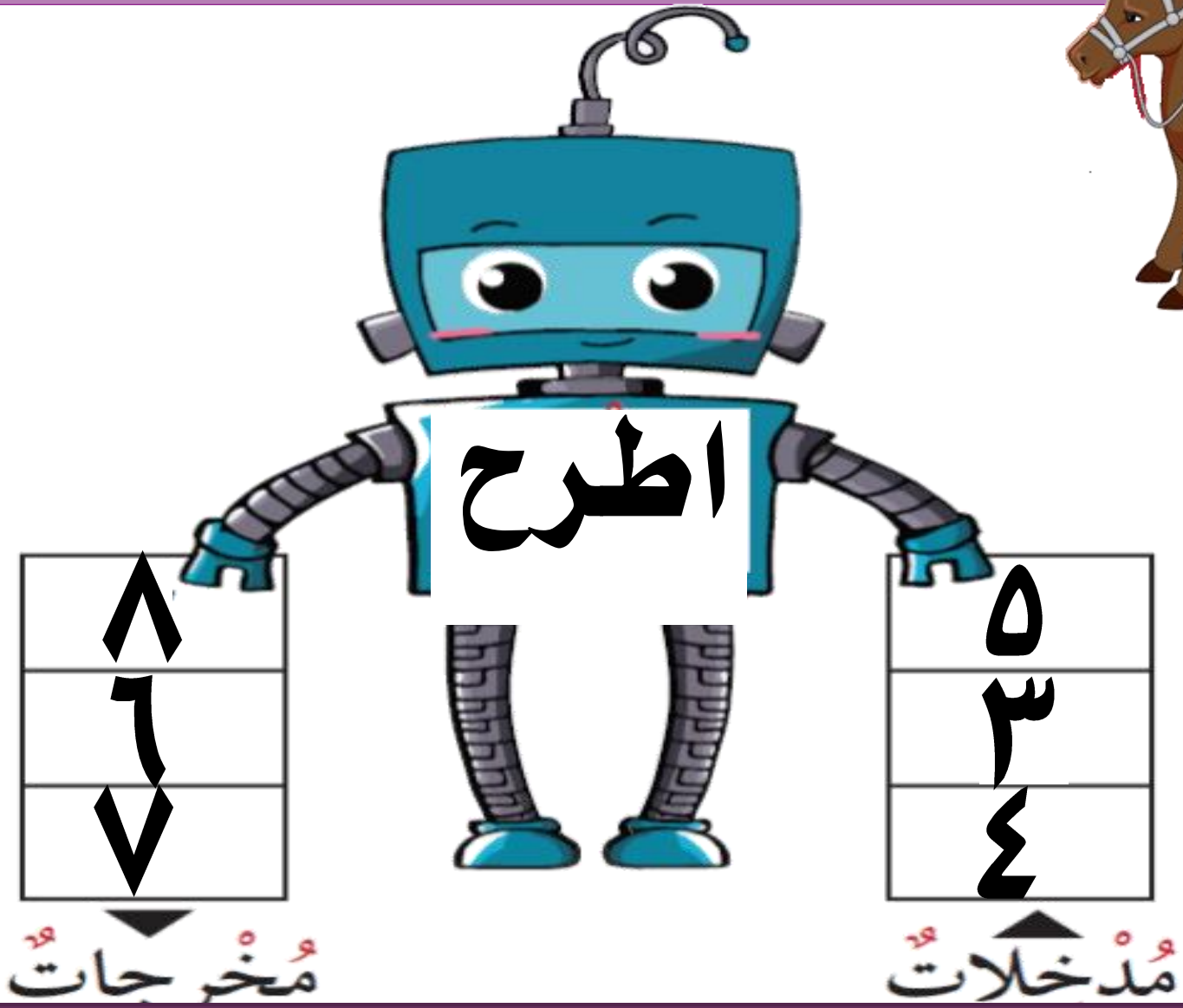

• مراجعة الوحدة الرابعة

بند (٤-١٠)

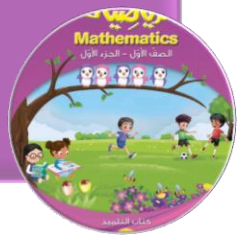

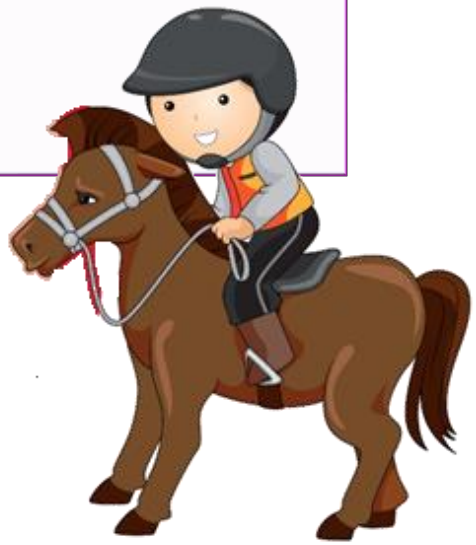

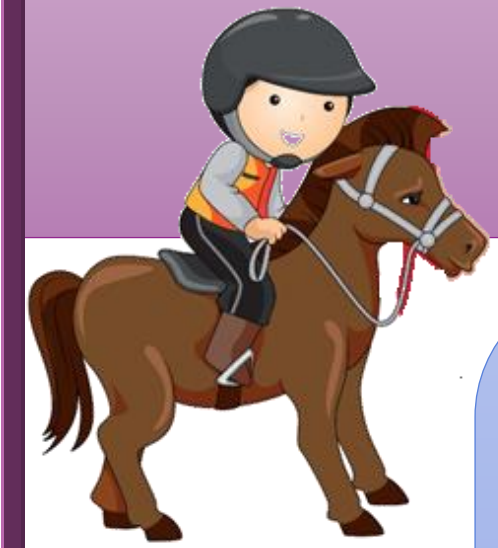

اجمع

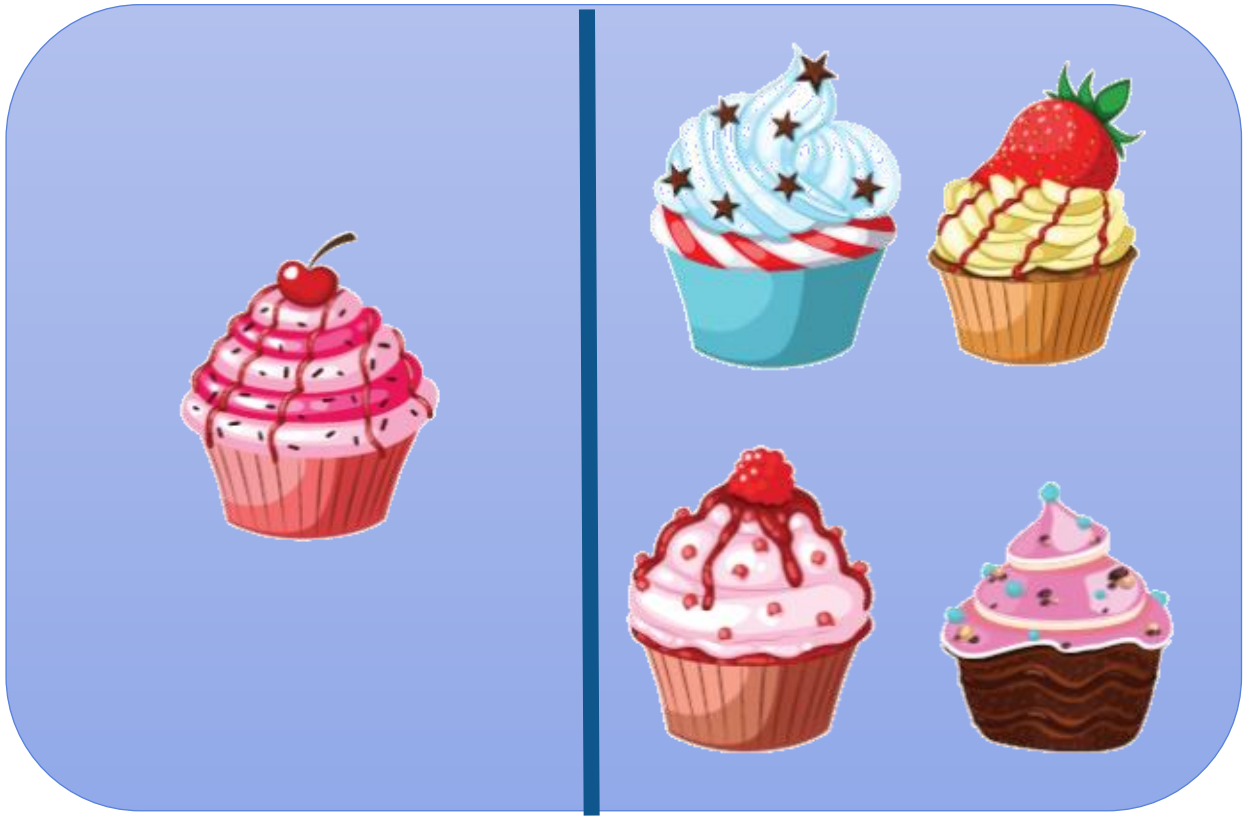

٤+١ = ____

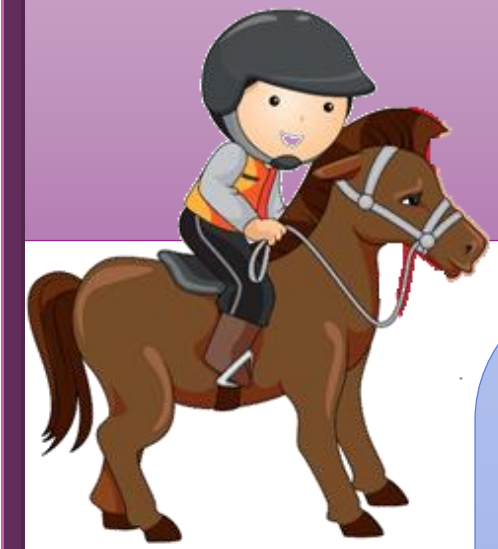

اجمع

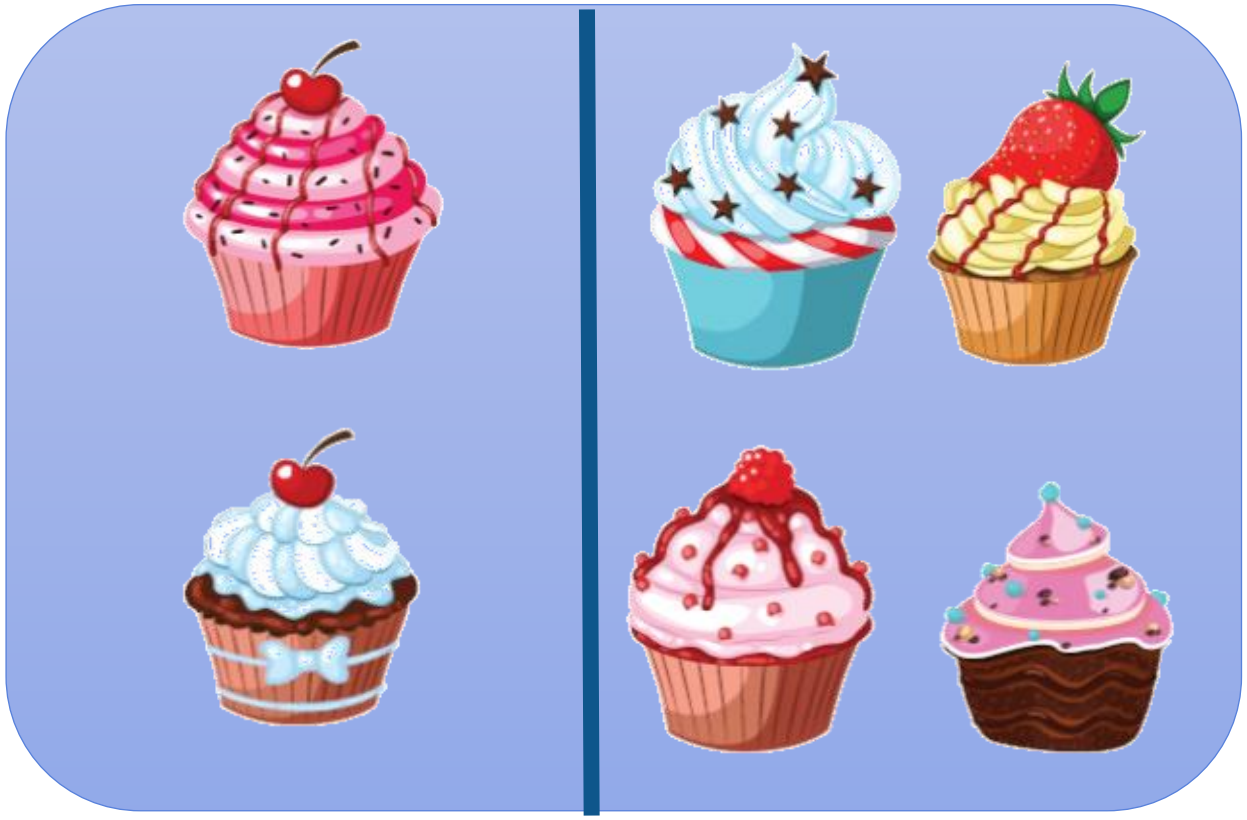

٤+٢ = _____

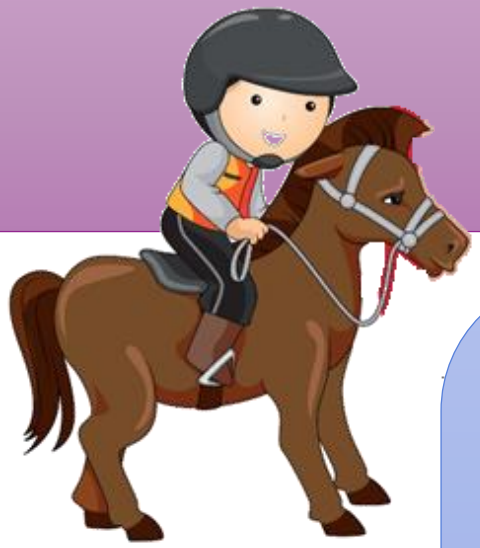

اجمع

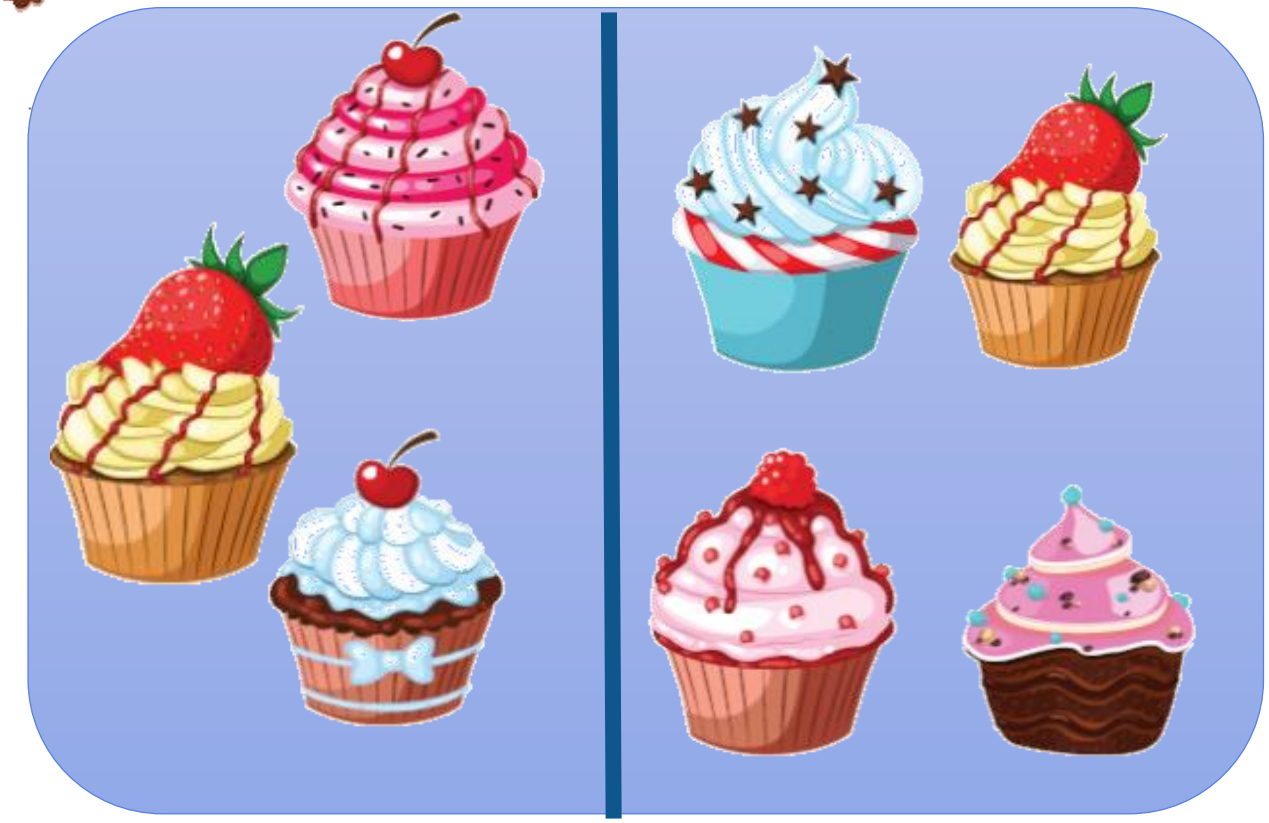

٤+٣ = _____

اشطب لتطرح

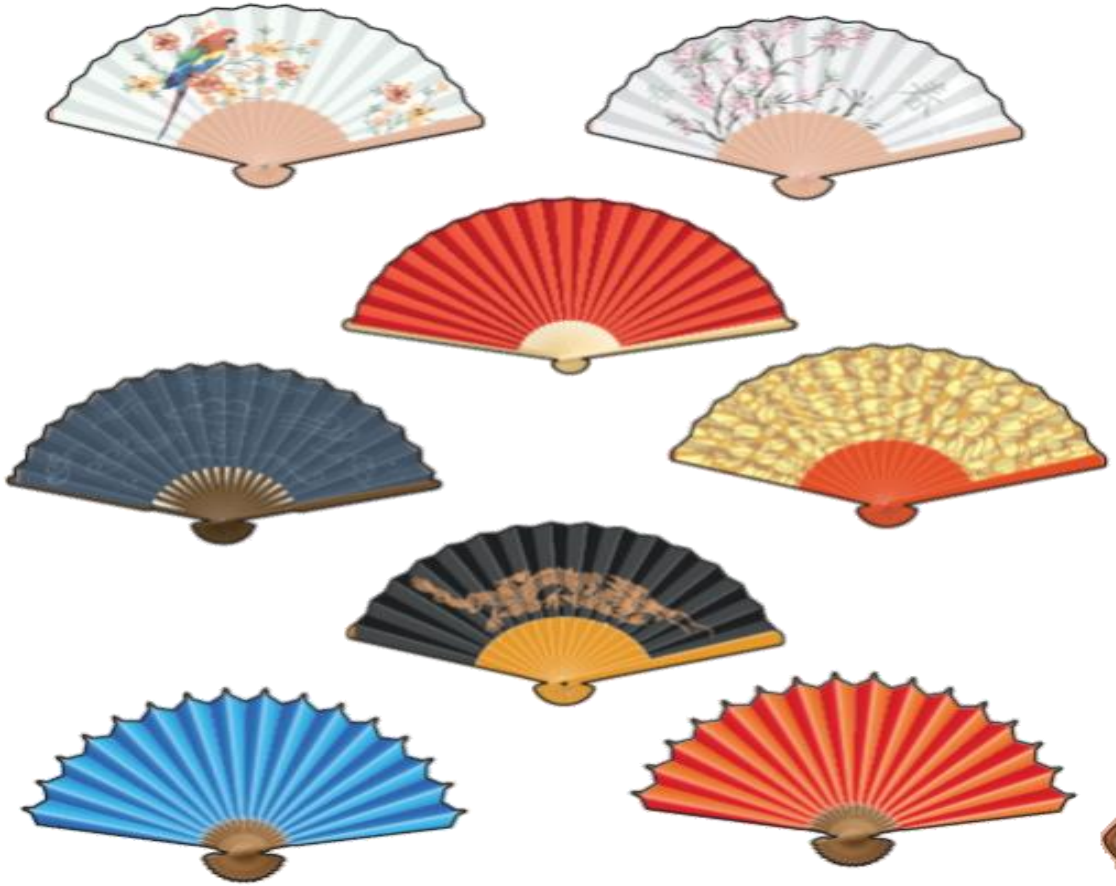

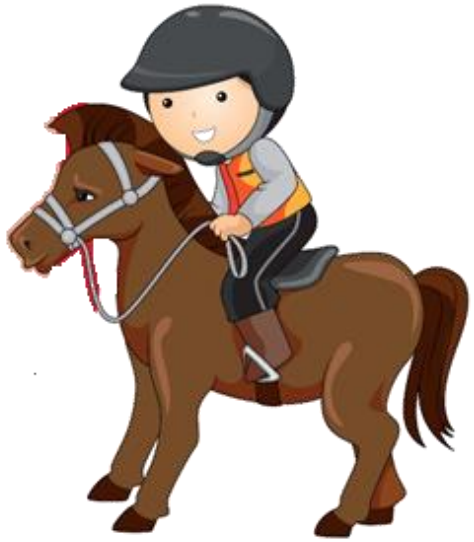

٨ - ١ = ___

اشطب لتطرح

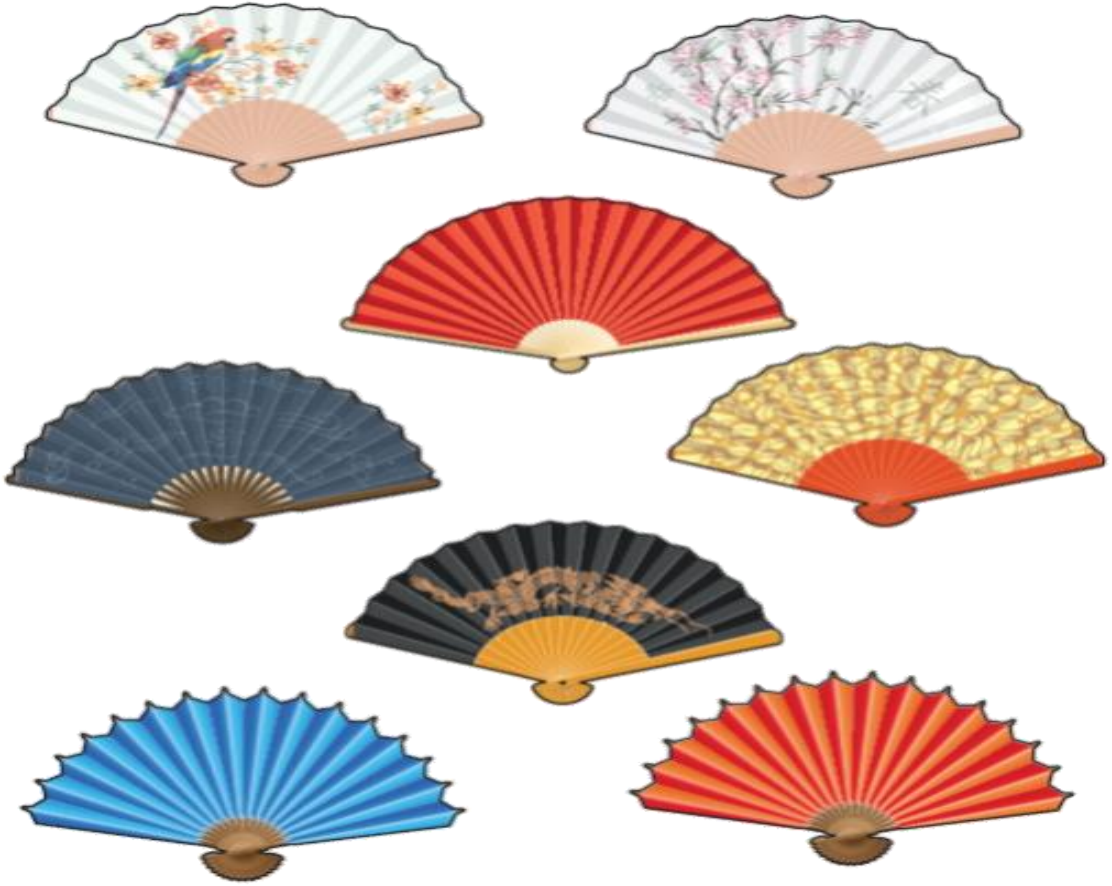

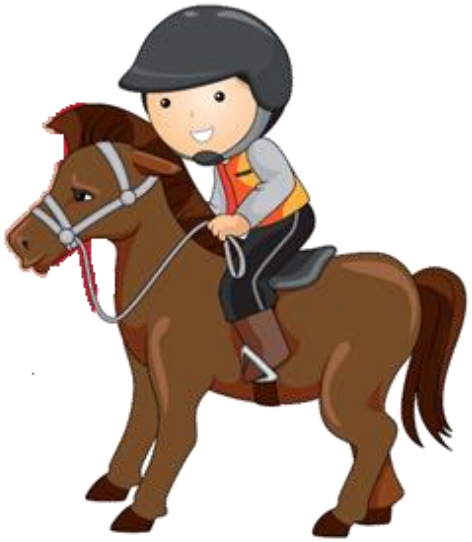

٨ – ٢ = ____

اشطب لتطرح

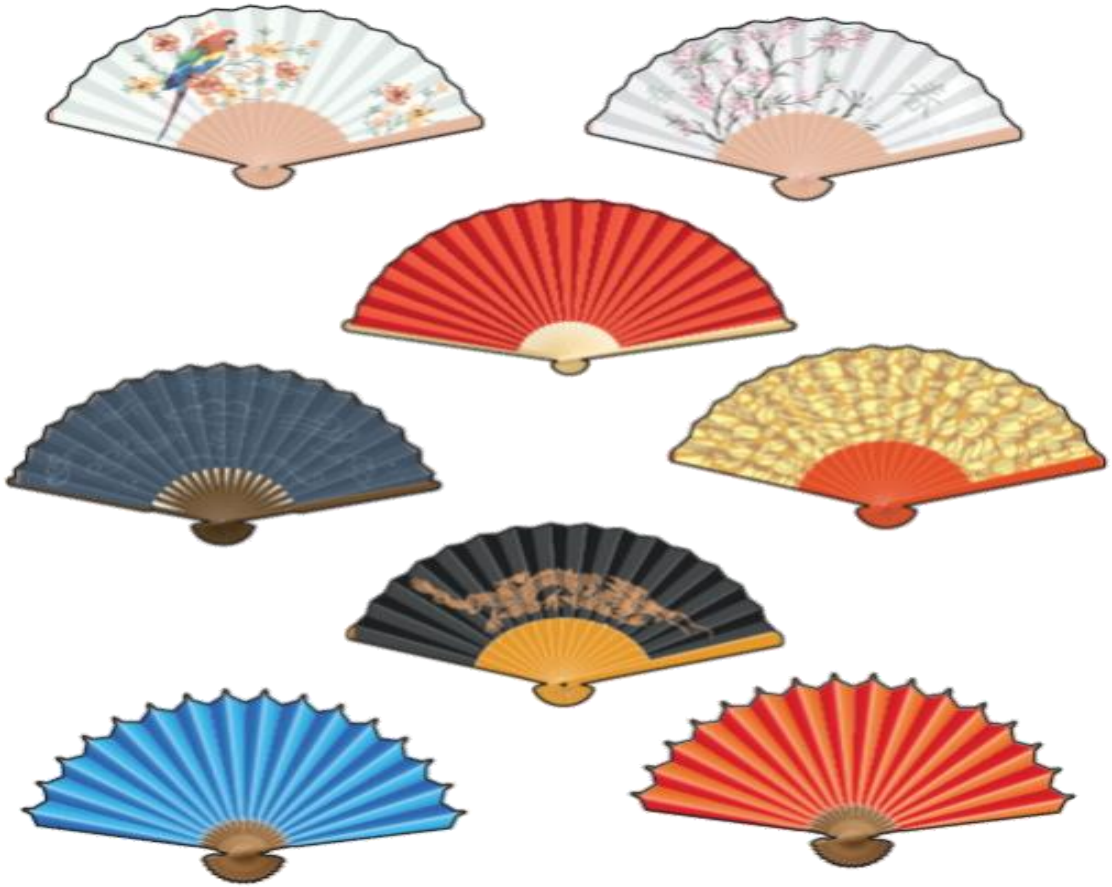

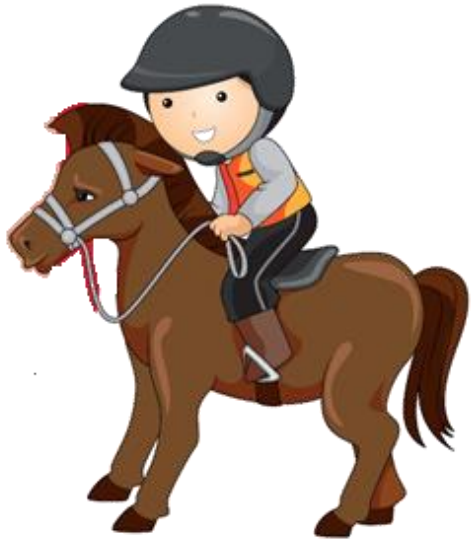

٨ - ٣ = ____

صل بالعبارة المناسبة

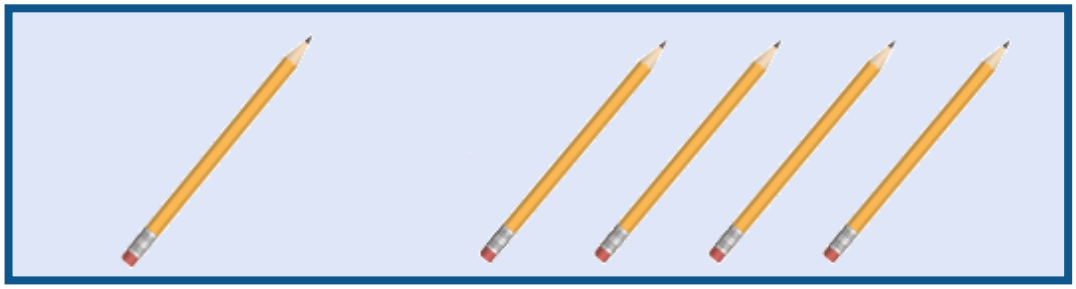

٣+٢=٥

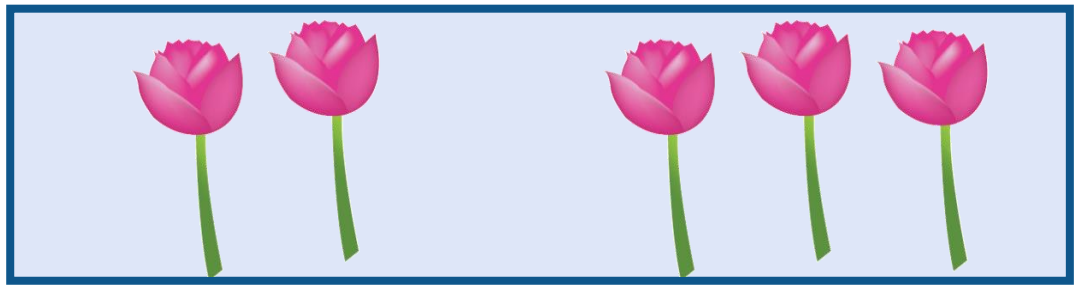

٥-١=٤

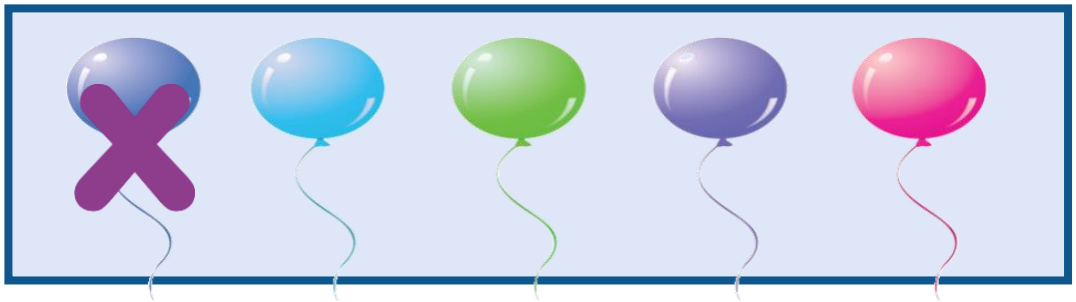

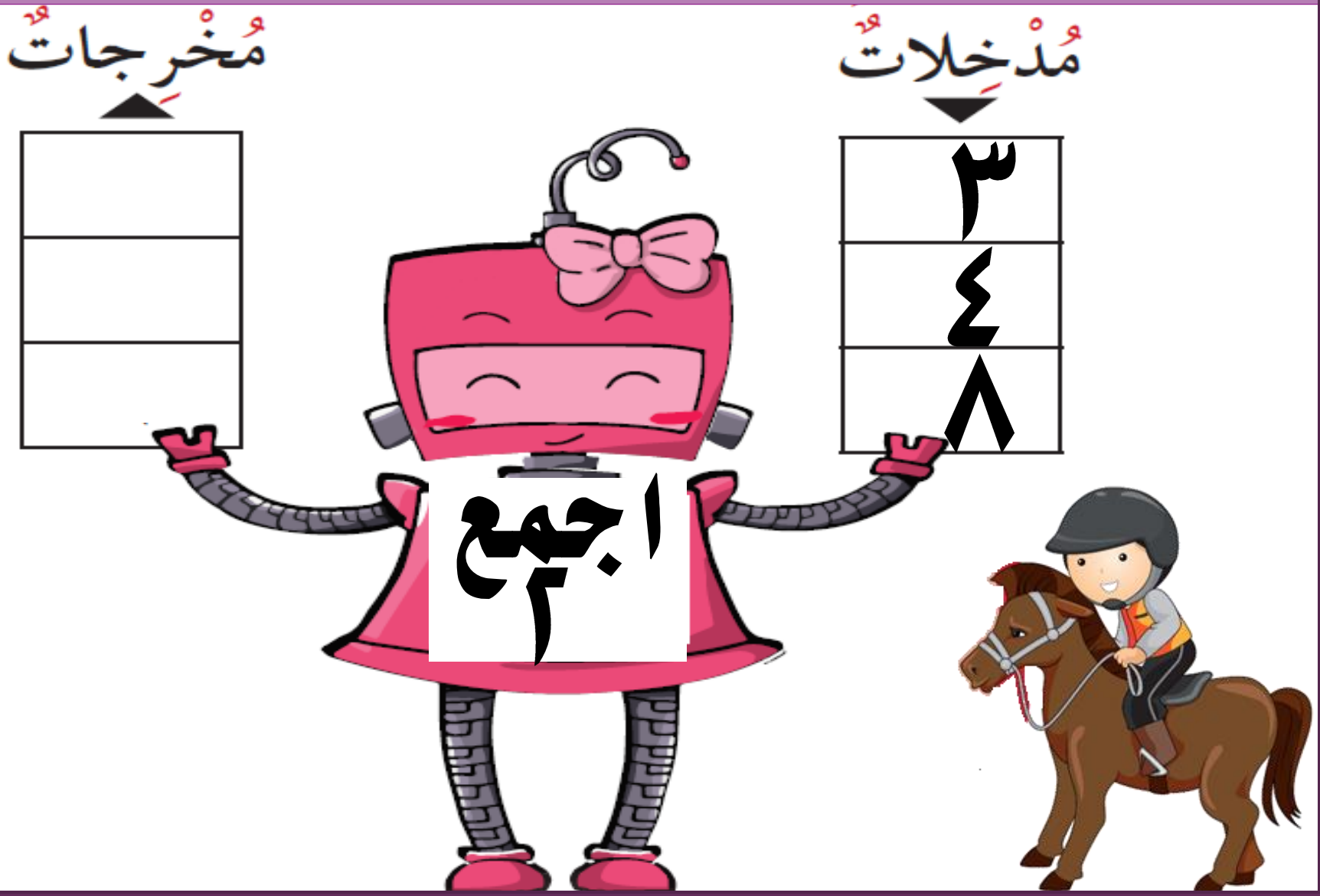

٤+١=٥

أكمل

أكمل

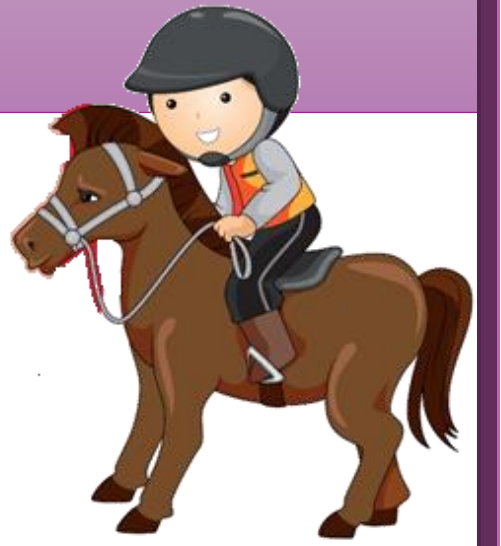

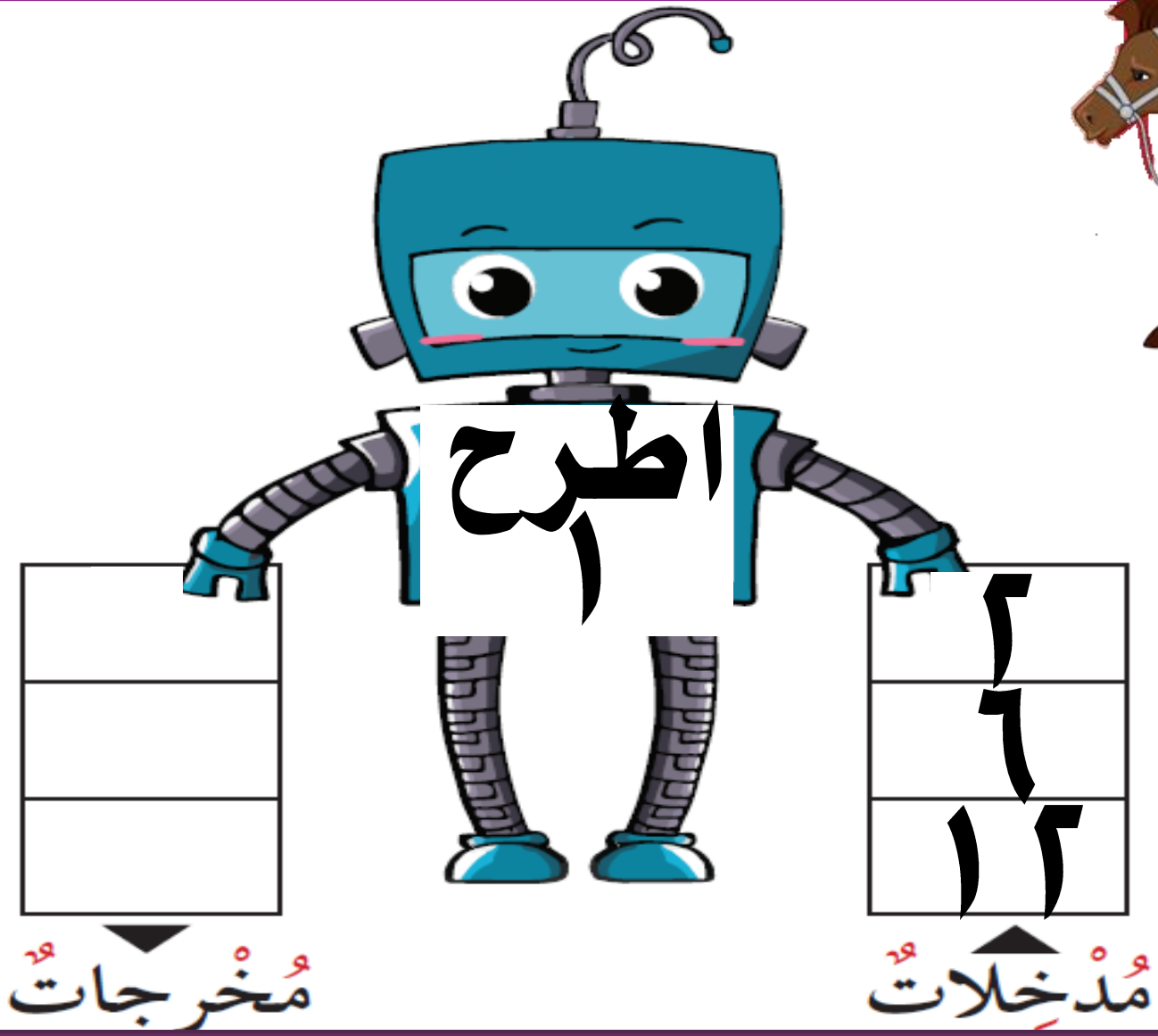

صل بالعبارة المناسبة

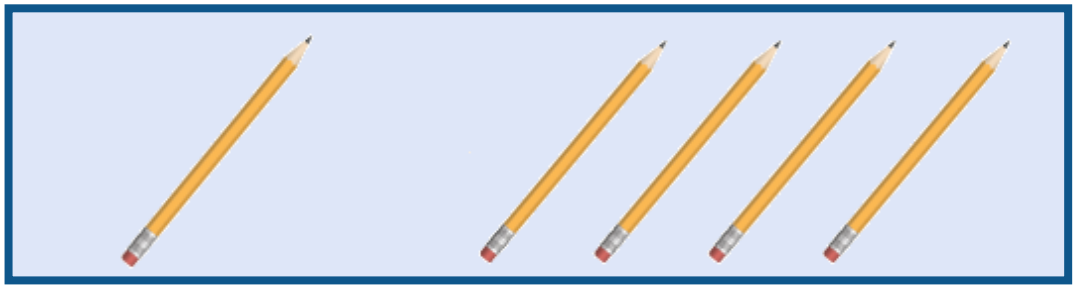

٣+٢=٥

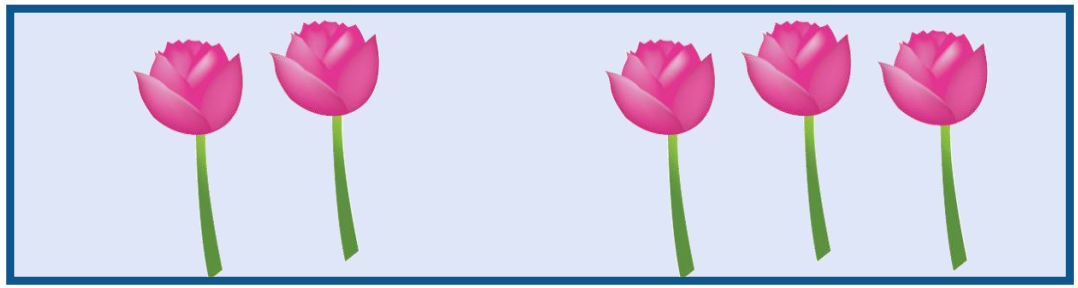

٥-١=٤

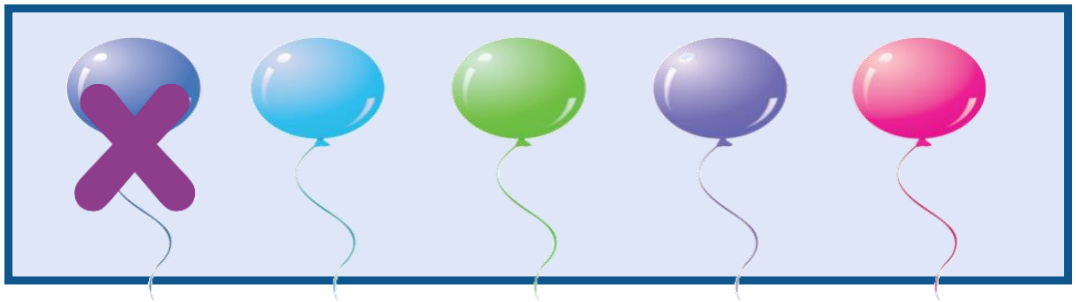

٤+١=٥

اختر الإجابة الصحيحة بوضع ✓

عدد الحشرات المتبقية

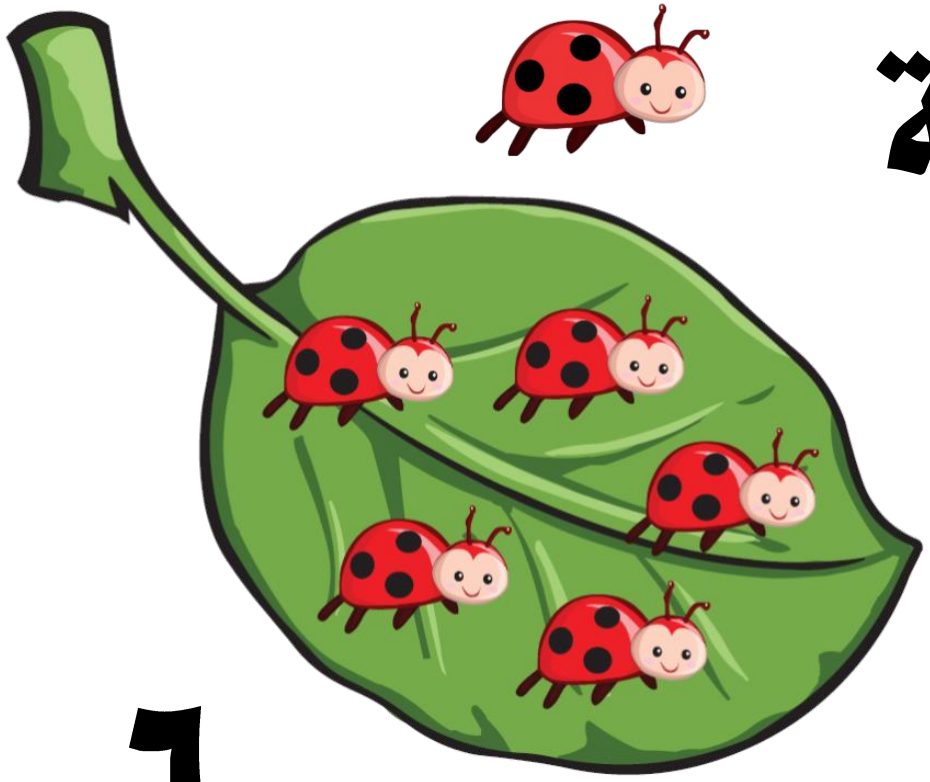

٤ ○

٥ ○

٦ ○

اختر الإجابة الصحيحة بوضع ✓

عبارة الجمع المناسبة

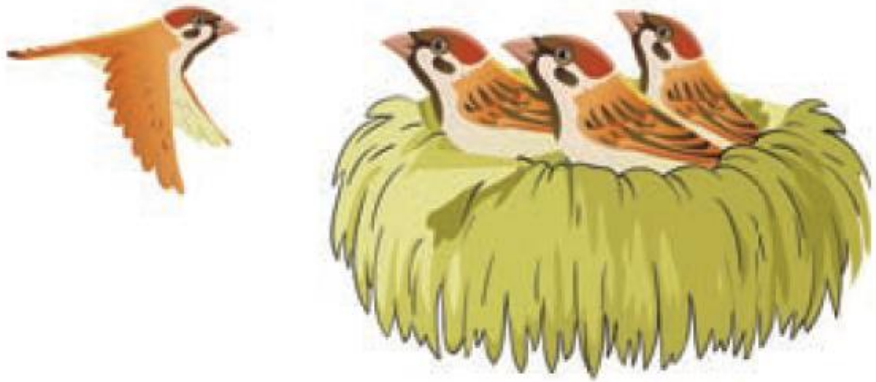

٣+٣=٦ ○

٣+٢=٥ ○

٣+١=٤ ○